なかまづくりとかず 12

◎ あわせて１０になるかず

1

日にち：　　月　　日

名まえ

・いくつでしょう。□にすうじをかきましょう。

（うすいじはなぞりましょう。）

①

10

4　6

③

10

5　□

②

10

3　7

④

10

□　2

① 例題

すらすらぷりんと

なかまづくりとかず 12 2

◎ あわせて１０になるかず

日にち：　　月　　日

名まえ

・いくつでしょう。□にすうじをかきましょう。

（うすいじはなぞりましょう。）

①

10

6　4

③

10

2　□

②

10

5　□

④

10

□　3

すらすらぷりんと

なかまづくりとかず 12

◎ あわせて１０になるかず

3

日にち：　　月　　日

名まえ

・いくつでしょう。□にすうじをかきましょう。

（うすいじはなぞりましょう。）

①

10

1　9

③

10

3　□

②

10

□　8

④

10

□　6

すらすらぷりんと

なかまづくりとかず 12

◎ あわせて１０になるかず

4

日にち：　　月　　日

名まえ

・いくつでしょう。□にすうじをかきましょう。

（うすいじはなぞりましょう。）

①

10

5　5

②

10

9　□

③

10

7　□

④

10

□　2

すらすらぷりんと

なかまづくりとかず 12

◎ あわせて１０になるかず

5

日にち：　　月　　日

名まえ

・いくつでしょう。□にすうじをかきましょう。

（うすいじはなぞりましょう。）

①

10

3　7

●●●○○○○○○○

③

10

6　□

○○○○○○○○○○

②

10

□　5

○○○○○●●●●●

④

10

□　1

○○○○○○○○○○

すらすらぷりんと

なかまづくりとかず 12

◎ あわせて１０になるかず

6

日にち：　　月　　日

名まえ

・いくつでしょう。□にすうじをかきましょう。

（うすいじはなぞりましょう。）

①

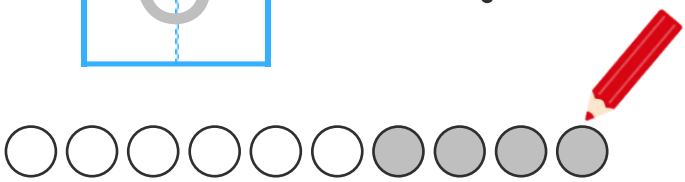

10

6　4

③

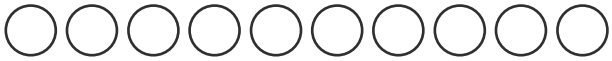

10

1　□

②

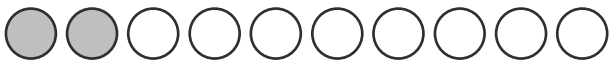

10

2　□

④

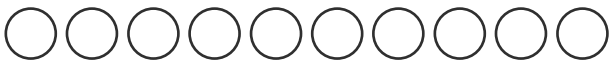

10

□　3

すらすらぷりんと

なかまづくりとかず 12

◎ あわせて１０になるかず

7

日にち：　　月　　日

名まえ

・いくつでしょう。□にすうじをかきましょう。

①

10

4　□

○○○○○○○○○○

③

10

7　□

○○○○○○○○○○

②

10

□　2

○○○○○○○○○○

④

10

□　9

○○○○○○○○○○

すらすらぷりんと

なかまづくりとかず 12

◎ あわせて１０になるかず

8

日にち：　　月　　日

名まえ

・いくつでしょう。□にすうじをかきましょう。

①

10

□　8

○○○○○○○○○○

③

10

6　□

○○○○○○○○○○

②

10

3　□

○○○○○○○○○○

④

10

□　5

○○○○○○○○○○

すらすらぷりんと

なかまづくりとかず 12

◎ あわせて１０になるかず

9

日にち：　　月　　日

名まえ

・いくつでしょう。□にすうじをかきましょう。

①

10

5　□

○○○○○○○○○○

③

10

2　□

○○○○○○○○○○

②

10

□　1

○○○○○○○○○○

④

10

□　3

○○○○○○○○○○

すらすらぷりんと

なかまづくりとかず 12

◎ あわせて１０になるかず

10

日にち：　　月　　日

名まえ

・いくつでしょう。□にすうじをかきましょう。

①

10

4　□

②

9

□　5

③

10

7　□

④

10

□　2

すらすらぷりんと

なかまづくりとかず 12

◎ あわせて１０になるかず

11

日にち：　　月　　日

名まえ

・いくつでしょう。□にすうじをかきましょう。

①

10

□　4

②

10

5　□

③

9

2　□

④

10

□　9

すらすらぷりんと

なかまづくりとかず 12

◎ あわせて１０になるかず

12

日にち：　　月　　日

名まえ

・いくつでしょう。□にすうじをかきましょう。

①

10

8　□

②

9

□　3

③

10

4　□

④

10

□　7

すらすらぷりんと

なかまづくりとかず 12

◎ あわせて１０になるかず

13

日にち：　　月　　日

名まえ

・いくつでしょう。□にすうじをかきましょう。

①

10

□　5

②

10

6　□

③

9

8　□

④

10

□　1

すらすらぷりんと

なかまづくりとかず 12

◎ あわせて１０になるかず

14

日にち：　　月　　日

名まえ

・いくつでしょう。□にすうじをかきましょう。

①

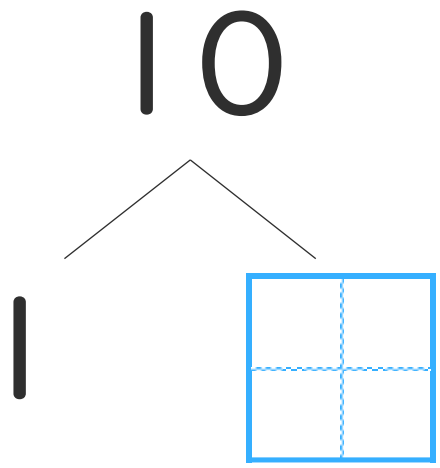

③

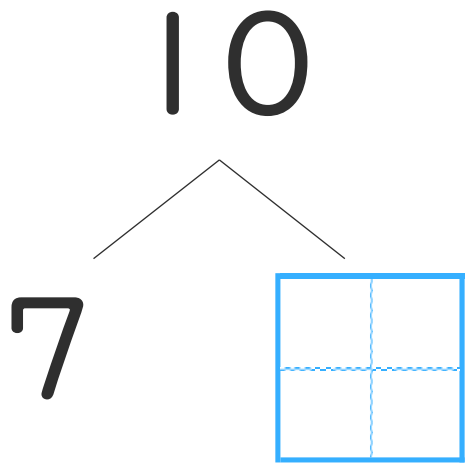

②

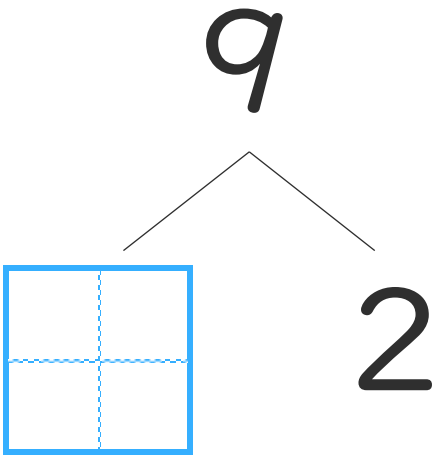

④

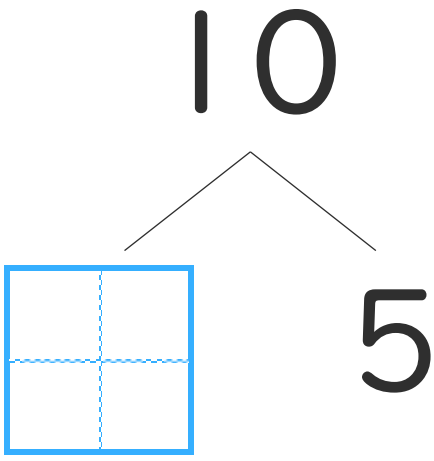

すらすらぷりんと

なかまづくりとかず 12

◎ あわせて１０になるかず

15

めざせ100てん！ てん

名まえ

・いくつでしょう。□にすうじをかきましょう。

（各25点）

①

10

5 □

②

9

□ 6

③

10

8 □

④

10

□ 9

すらすらぷりんと

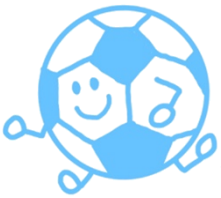

なかまづくりとかず 12

◎ あわせて１０になるかず

16

めざせ100てん！

てん

名まえ

・いくつでしょう。□にすうじをかきましょう。

（各25点）

①

10

□　7

②

10

8　□

③

9

5　□

④

10

□　4

すらすらぷりんと

なかまづくりとかず 12

◎ あわせて１０になるかず

1

日にち：　　月　　日

名まえ

・いくつでしょう。□にすうじをかきましょう。

（うすいじはなぞりましょう。）

①

10

4　6

②

10

3　7

③

10

5　5

④

10

8　2

① 例題 答え

すらすらぷりんと

なかまづくりとかず 12

◎ あわせて１０になるかず

2

日にち：　　月　　日

名まえ

・いくつでしょう。□にすうじをかきましょう。

（うすいじはなぞりましょう。）

①

10

6　4

③

10

2　8

②

10

5　5

④

10

7　3

② 確認 答え

すらすらぷりんと

なかまづくりとかず 12

◎ あわせて１０になるかず

3

日にち：　　月　　日

名まえ

・いくつでしょう。□にすうじをかきましょう。

（うすいじはなぞりましょう。）

①

10

1　9

③

10

3　7

②

10

2　8

④

10

4　6

③ 確認 答え

すらすらぷりんと

なかまづくりとかず 12

◎ あわせて１０になるかず

4

日にち：　　月　　日

名まえ

・いくつでしょう。□にすうじをかきましょう。

（うすいじはなぞりましょう。）

①

10

5　5

③

10

7　3

②

10

9　1

④

10

8　2

すらすらぷりんと

なかまづくりとかず 12

◎ あわせて１０になるかず

5

日にち：　　月　　日

名まえ

・いくつでしょう。□にすうじをかきましょう。

（うすいじはなぞりましょう。）

①

10

3　7

●●●○○○○○○○

③

10

6　4

●●●●●●○○○○

②

10

5　5

○○○○○●●●●●

④

10

9　1

○○○○○○○○○●

すらすらぷりんと

なかまづくりとかず 12

◎ あわせて１０になるかず

6

日にち：　　月　　日

名まえ

・いくつでしょう。□にすうじをかきましょう。

（うすいじはなぞりましょう。）

①

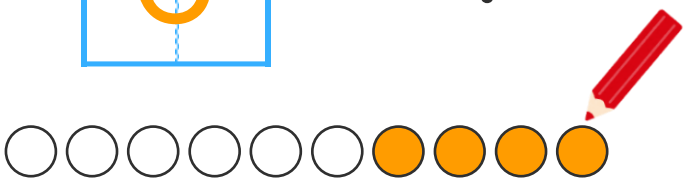

10

6　4

③

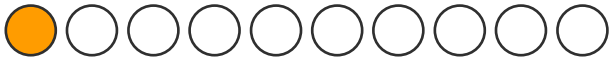

10

1　9

②

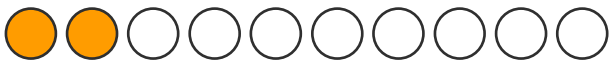

10

2　8

④

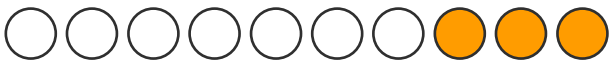

10

7　3

すらすらぷりんと

なかまづくりとかず 12

◎ あわせて１０になるかず

7

日にち：　　月　　日

名まえ

・いくつでしょう。□にすうじをかきましょう。

①

10

4　6

●●●●○○○○○○

③

10

7　3

●●●●●●●○○○

②

10

8　2

○○○○○○○○●●

④

10

1　9

○●●●●●●●●●

すらすらぷりんと

なかまづくりとかず 12

◎ あわせて１０になるかず

8

日にち：　　月　　日

名まえ

・いくつでしょう。□にすうじをかきましょう。

①

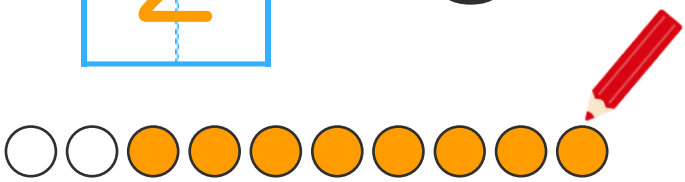

10

2　8

③

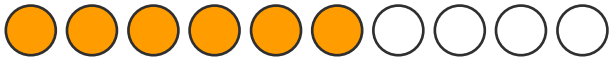

10

6　4

②

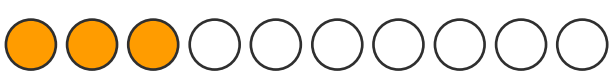

10

3　7

④

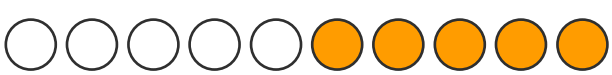

10

5　5

すらすらぷりんと

なかまづくりとかず 12

◎ あわせて１０になるかず

9

日にち：　　月　　日

名まえ

・いくつでしょう。□にすうじをかきましょう。

①

10

5　□5

●●●●●○○○○○

③

10

2　□8

●●○○○○○○○○

②

10

□9　1

○○○○○○○○○●

④

10

□7　3

○○○○○○○●●●

すらすらぷりんと

なかまづくりとかず 12

◎ あわせて１０になるかず

10

日にち：　　月　　日

名まえ

・いくつでしょう。□にすうじをかきましょう。

①

10

4　6

②

9

4　5

③

10

7　3

④

10

8　2

すらすらぷりんと

なかまづくりとかず 12

◎ あわせて１０になるかず

11

日にち：　　月　　日

名まえ

・いくつでしょう。□にすうじをかきましょう。

①

10

6　4

③

9

2　7

②

10

5　5

④

10

1　9

すらすらぷりんと

なかまづくりとかず 12

◎ あわせて１０になるかず

12

日にち：　　月　　日

名まえ

・いくつでしょう。□にすうじをかきましょう。

①

10

8　□2

②

9

□6　3

③

10

4　□6

④

10

□3　7

すらすらぷりんと

なかまづくりとかず 12

◎ あわせて１０になるかず

13

日にち：　　月　　日

名まえ

・いくつでしょう。□にすうじをかきましょう。

①

10

5　5

③

9

8　1

②

10

6　4

④

10

9　1

すらすらぷりんと

なかまづくりとかず 12

◎ あわせて１０になるかず

14

日にち：　　月　　日

名まえ

・いくつでしょう。□にすうじをかきましょう。

①

10

1　9

②

9

7　2

③

10

7　3

④

10

5　5

すらすらぷりんと

なかまづくりとかず 12

◎ あわせて１０になるかず

15

めざせ100てん！ てん

名まえ

・いくつでしょう。□にすうじをかきましょう。

（各25点）

①

10

5　□

5

③

10

8　□

2

②

9

□　6

3

④

10

□　9

1

すらすらぷりんと

なかまづくりとかず 12

16

◎ あわせて１０になるかず

めざせ100てん！

てん

名まえ

・いくつでしょう。□にすうじをかきましょう。

（各25点）

①

10

3　7

③

9

5　4

②

10

8　2

④

10

6　4

すらすらぷりんと