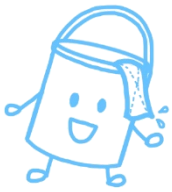

のこりは いくつ 7

◎ それぞれの かずと ちがい

1

日にち：　　月　　日

名まえ

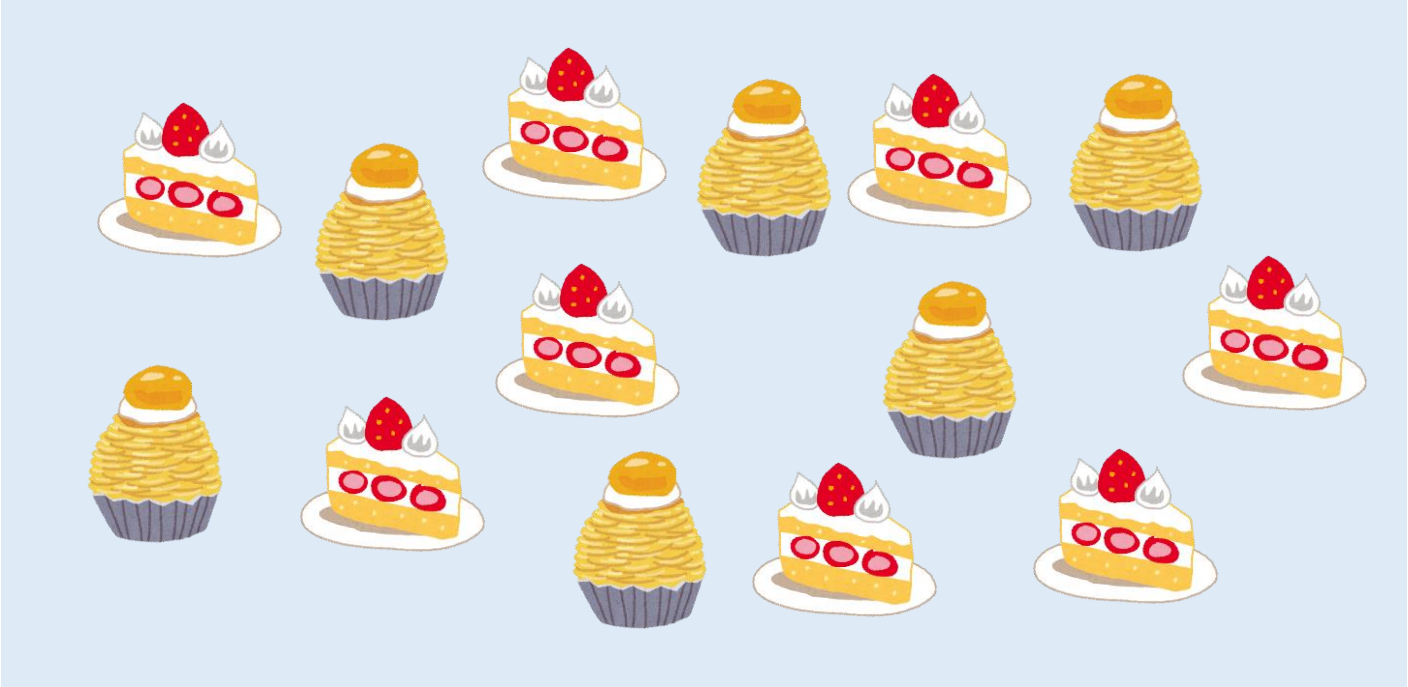

・ と の かずの ちがいは なんこですか。

（うすい じは なぞりましょう。）

① と は、それぞれ なんこ ありますか。

… 8 こ ， … 6 こ

② と の かずの ちがいは なんこですか。

しき 8 ー ＝

こたえ こ

① 例題

すらすらぷりんと

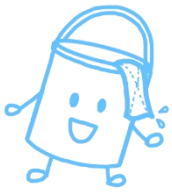

のこりは いくつ 7

◎ それぞれの かずと ちがい

2

日にち：　　月　　日

名まえ

・ 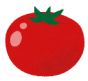 と 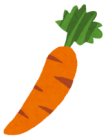 の かずの ちがいは なんこですか。

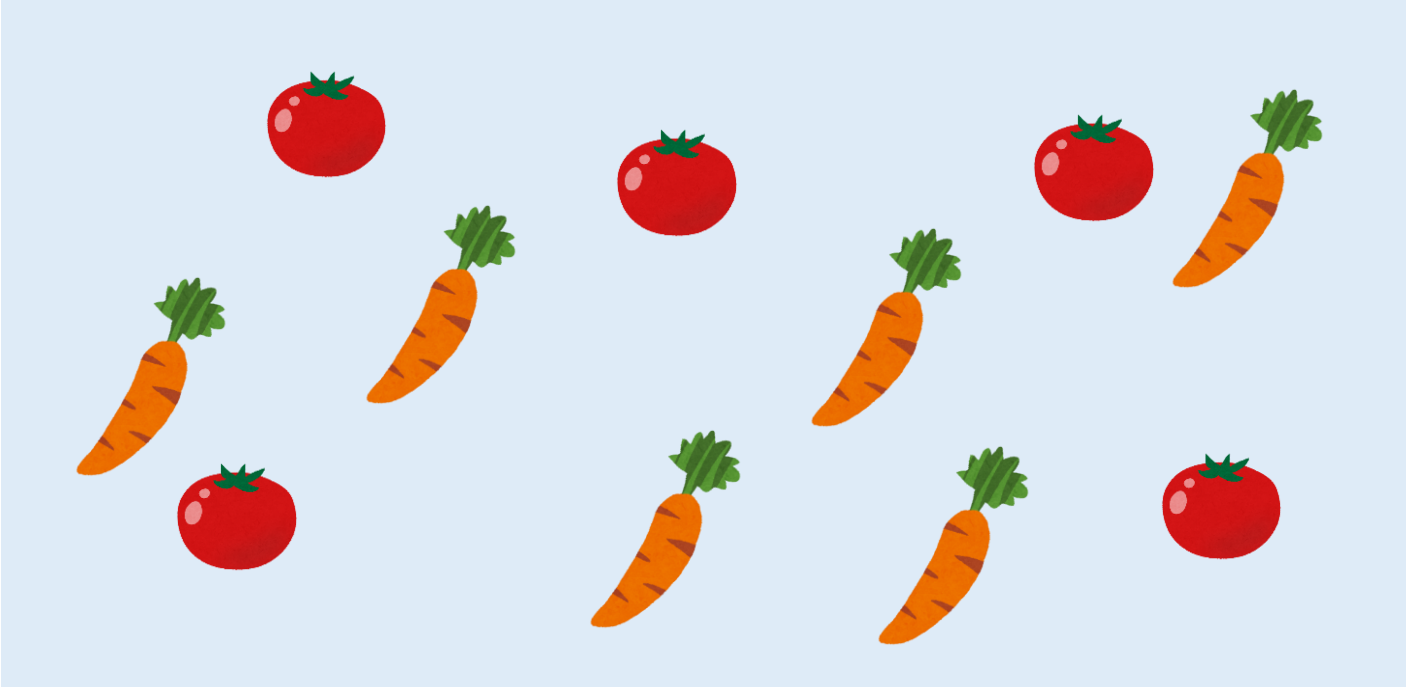

（うすい じは なぞりましょう。）

① 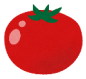 と 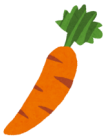 は、それぞれ なんこ ありますか。

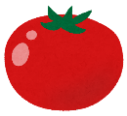 … 5 こ ， 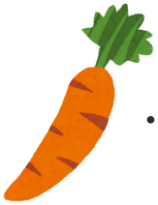 … 6 こ

② 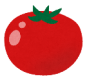 と 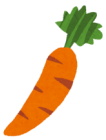 の かずの ちがいは なんこですか。

しき

6	−			＝	

こたえ　　こ

すらすらぷりんと

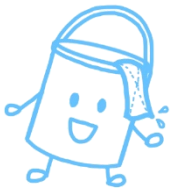

のこりは いくつ 7

◎ それぞれの かずと ちがい

3

日にち：　　月　　日

名まえ

・ 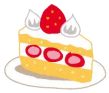 と 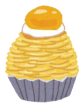 の かずの ちがいは なんこですか。

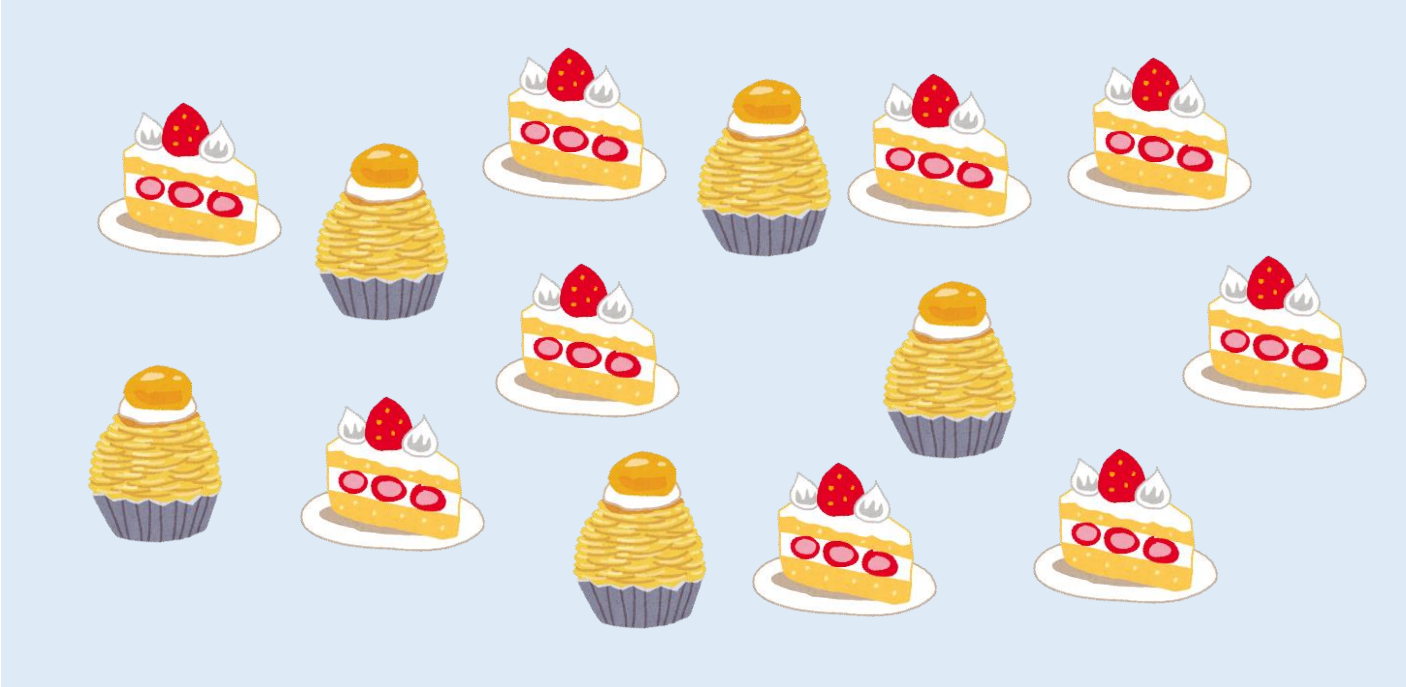

（うすい じは なぞりましょう。）

① 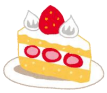 と 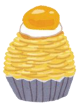 は、それぞれ なんこ ありますか。

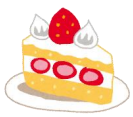 … □ こ ， 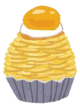 … 5 こ

② 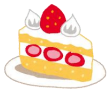 と 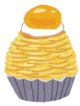 の かずの ちがいは なんこですか。

しき □ ― □ ＝ □

こたえ □ こ

すらすらぷりんと

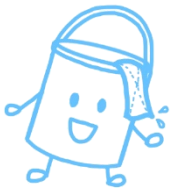

のこりは いくつ 7

◎ それぞれの かずと ちがい

4

日にち：　　月　　日

名まえ

・ と の かずの ちがいは なんこですか。

（うすい じは なぞりましょう。）

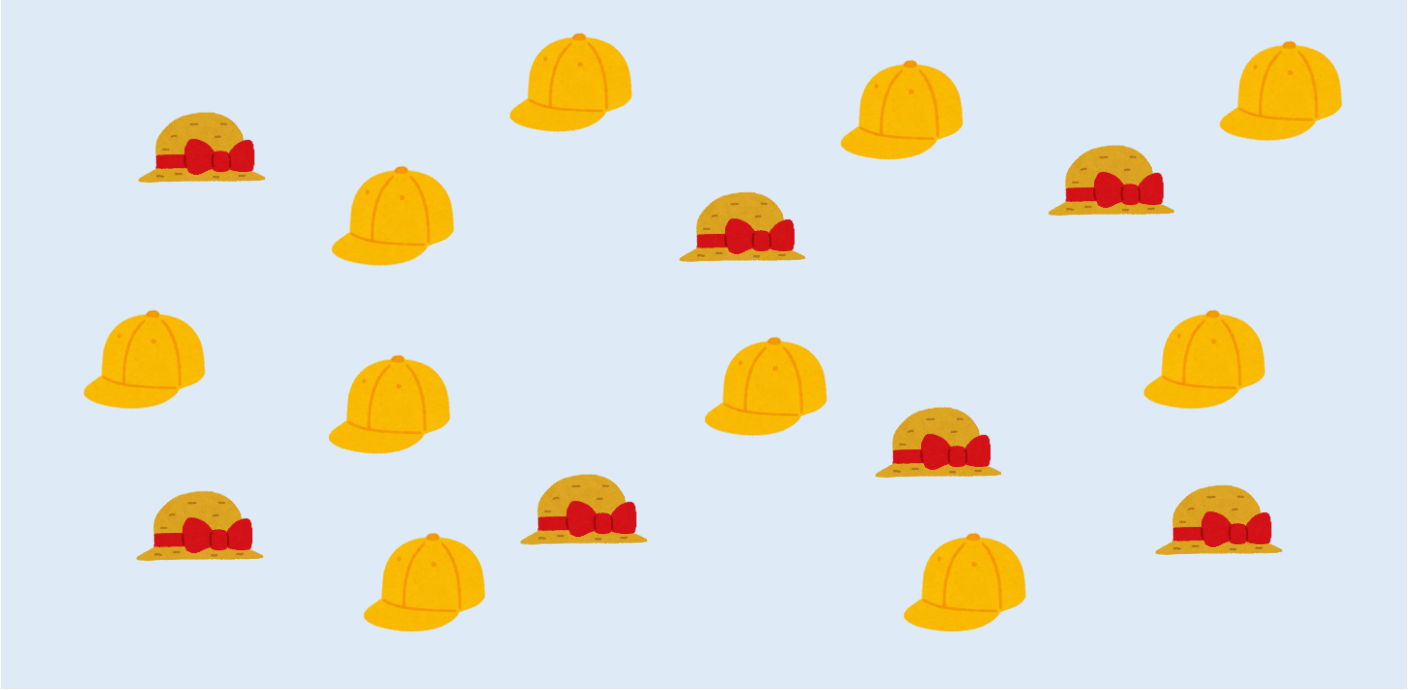

① と は、それぞれ なんこ ありますか。

… こ ， … こ

② と の かずの ちがいは なんこですか。

しき

こたえ こ

すらすらぷりんと

のこりは いくつ 7

◎ それぞれの かずと ちがい

5

日にち：　　月　　日

名まえ

1 と の かずの ちがいは なんこですか。

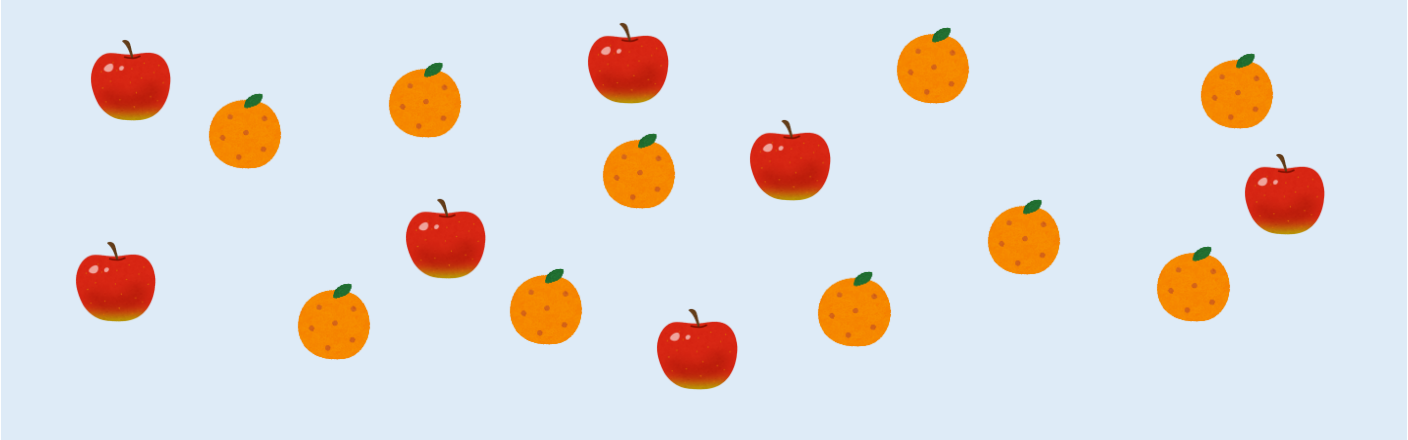

（うすい じは なぞりましょう。）

しき　10 － ＝

のかず　のかず

こたえ　こ

2 と の かずの ちがいは なんこですか。

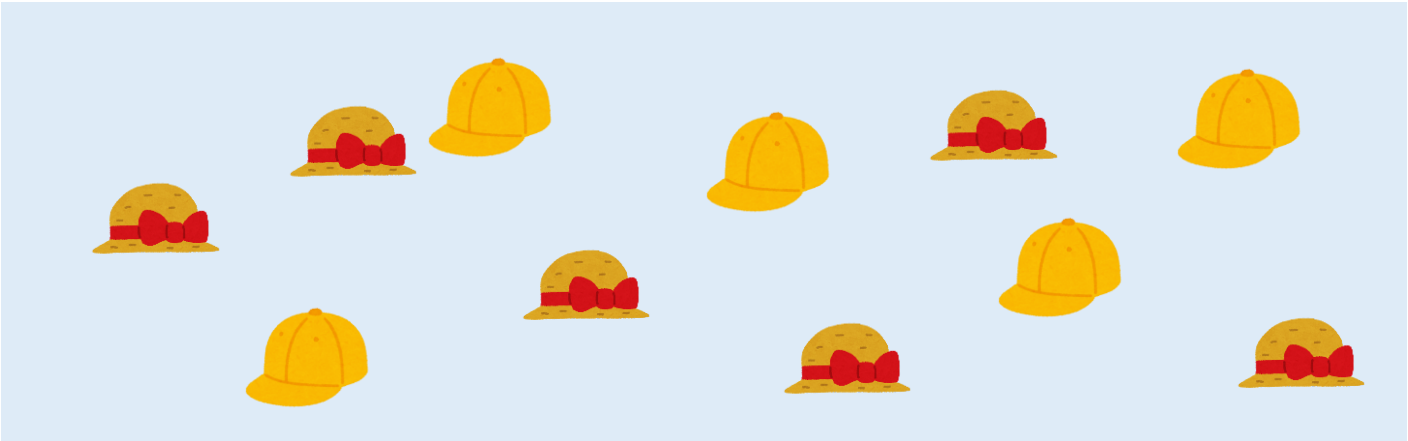

（うすい じは なぞりましょう。）

しき　－ ＝

のかず　のかず

こたえ　こ

すらすらぷりんと

のこりは いくつ 7

◎ それぞれの かずと ちがい

6

日にち：　　月　　日

名まえ

1 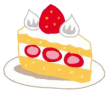 と 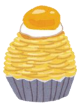 の かずの ちがいは なんこですか。

（うすい じは なぞりましょう。）

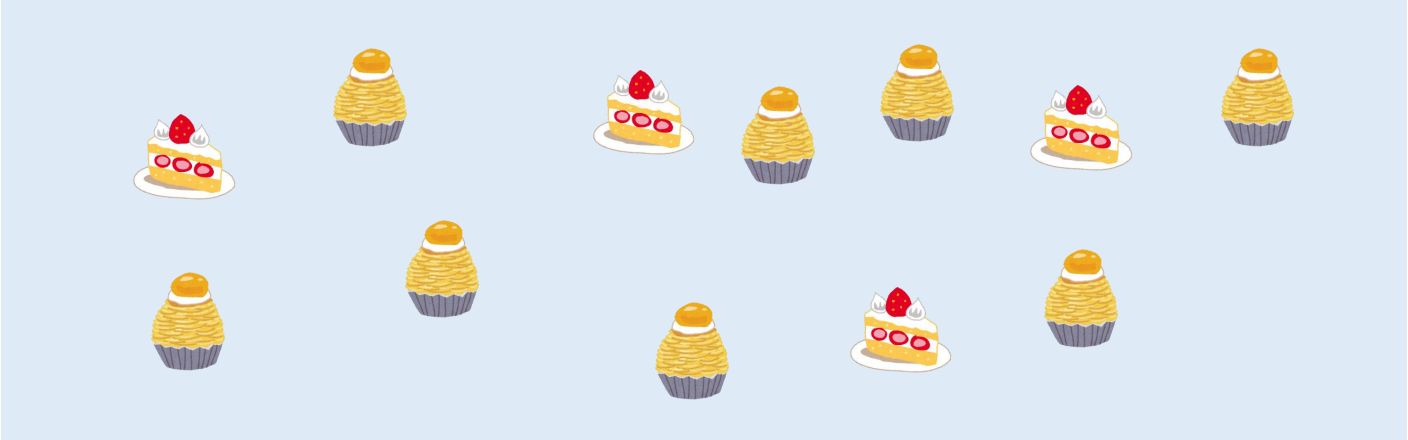

しき

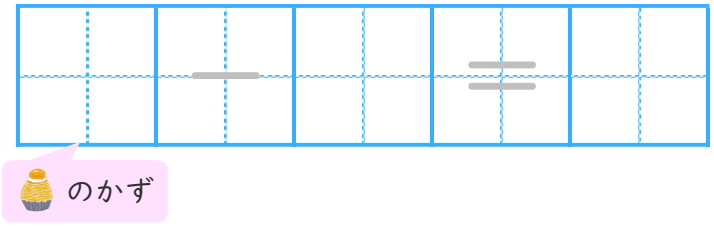

こたえ　　こ

2 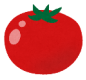 と 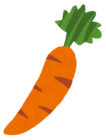 の かずの ちがいは なんこですか。

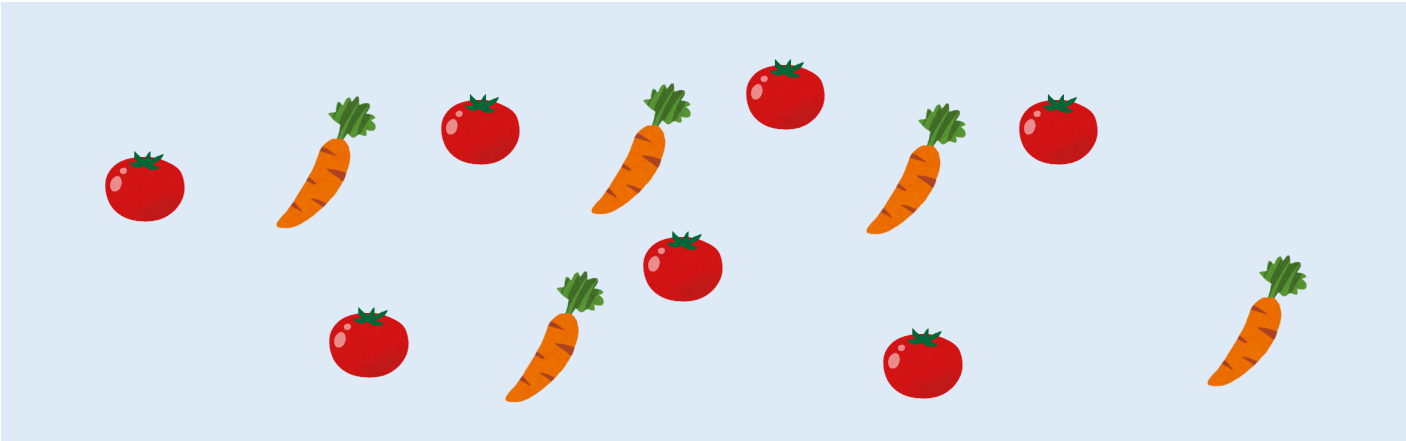

しき

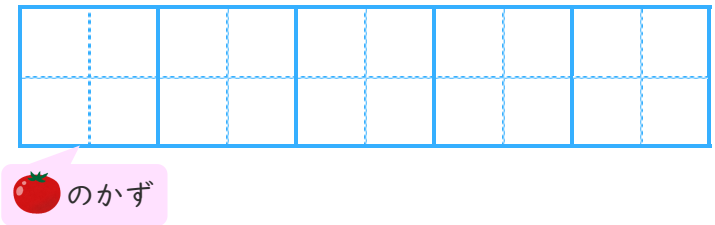

こたえ　　こ

すらすらぷりんと

のこりは いくつ 7

◎ それぞれの かずと ちがい

7

日にち：　　月　　日

名まえ

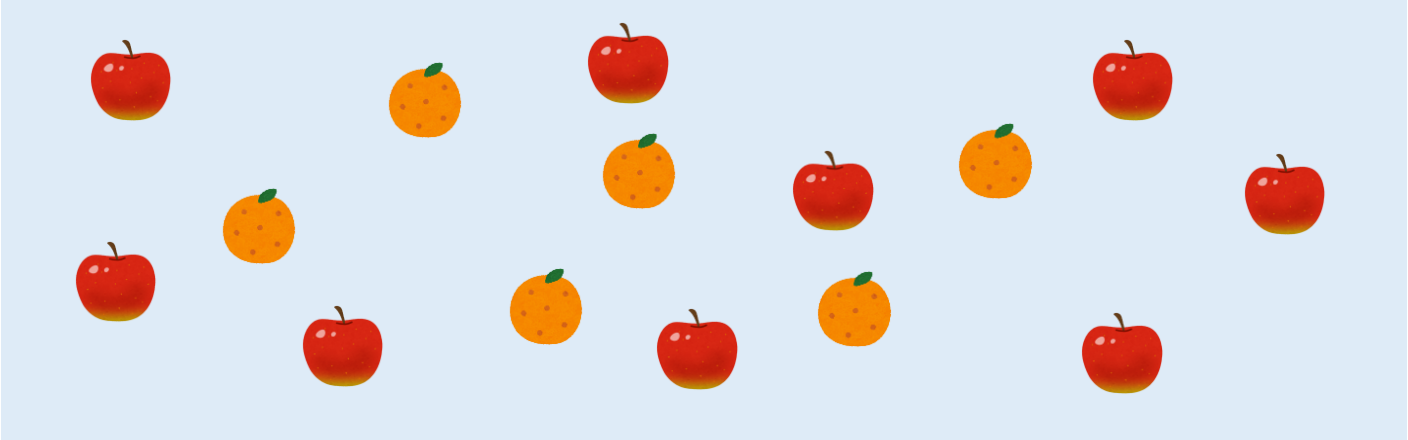

1 と の かずの ちがいは なんこですか。

しき

のかず

こたえ　　こ

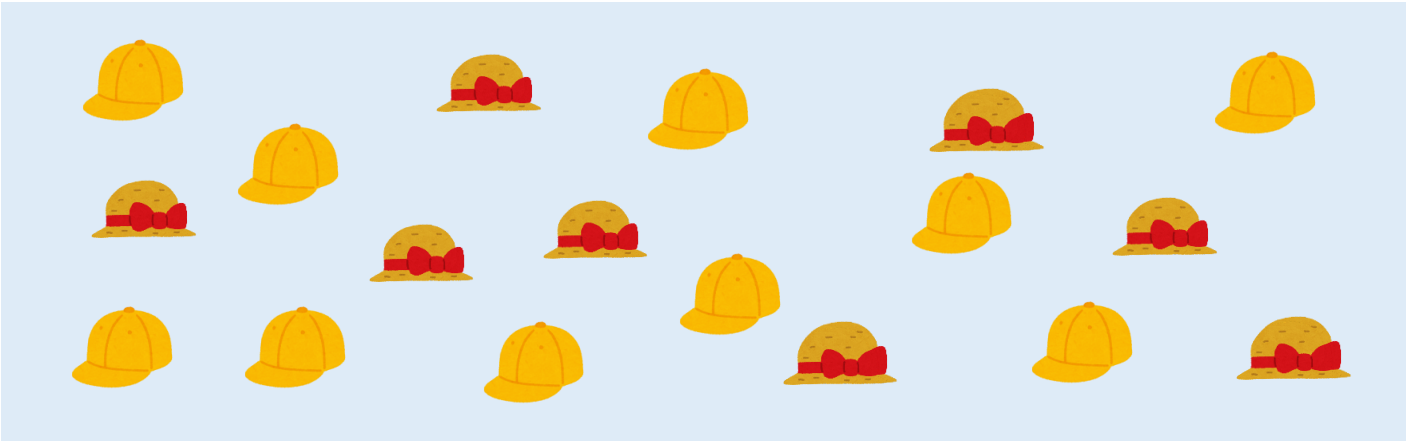

2 と の かずの ちがいは なんこですか。

しき

のかず

こたえ　　こ

すらすらぷりんと

のこりは いくつ 7

◎ それぞれの かずと ちがい

8

日にち：　　月　　日

名まえ

1 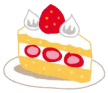 と 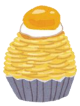 の かずの ちがいは なんこですか。

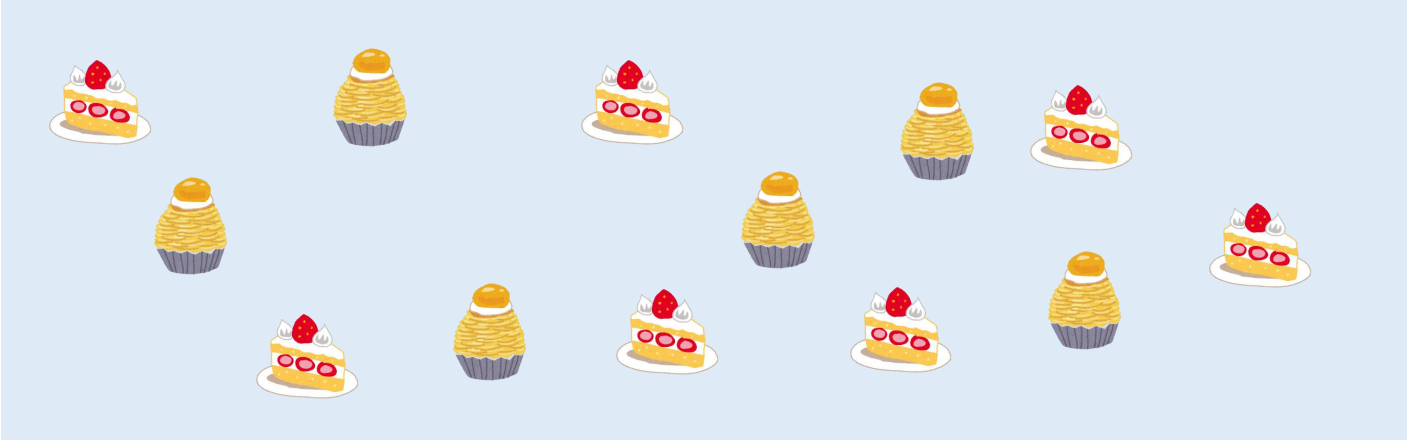

しき

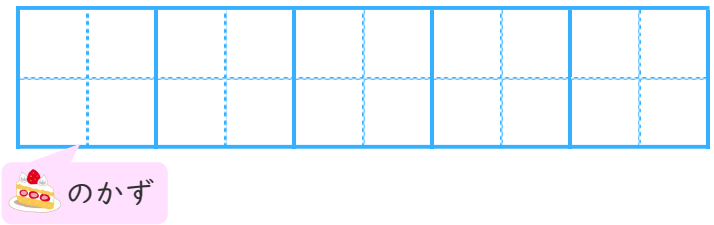

こたえ 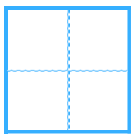 こ

2 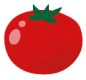 と 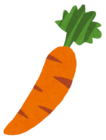 の かずの ちがいは なんこですか。

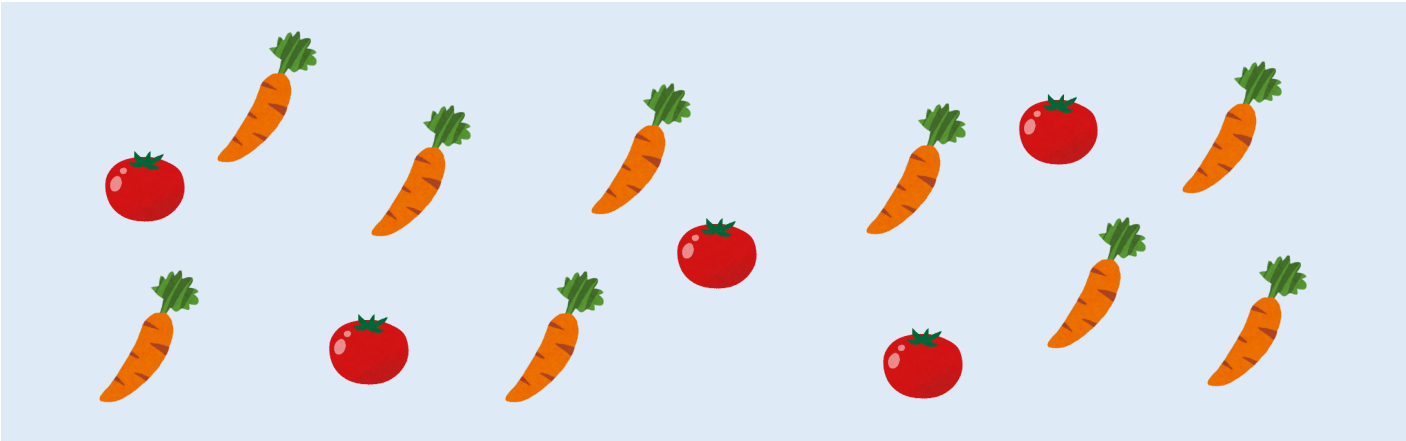

しき

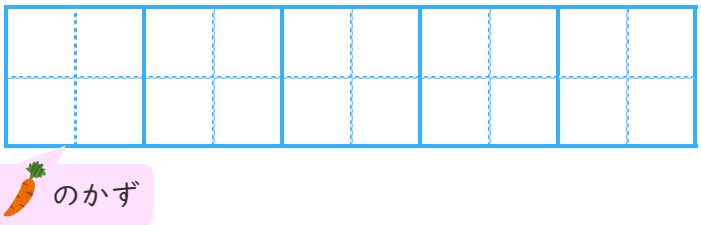

こたえ 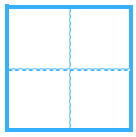 こ

すらすらぷりんと

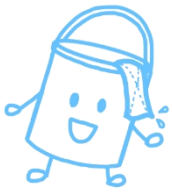

のこりは いくつ 7

◎ それぞれの かずと ちがい

9

日にち：　　月　　日

名まえ

1 と の かずの ちがいは なんこですか。

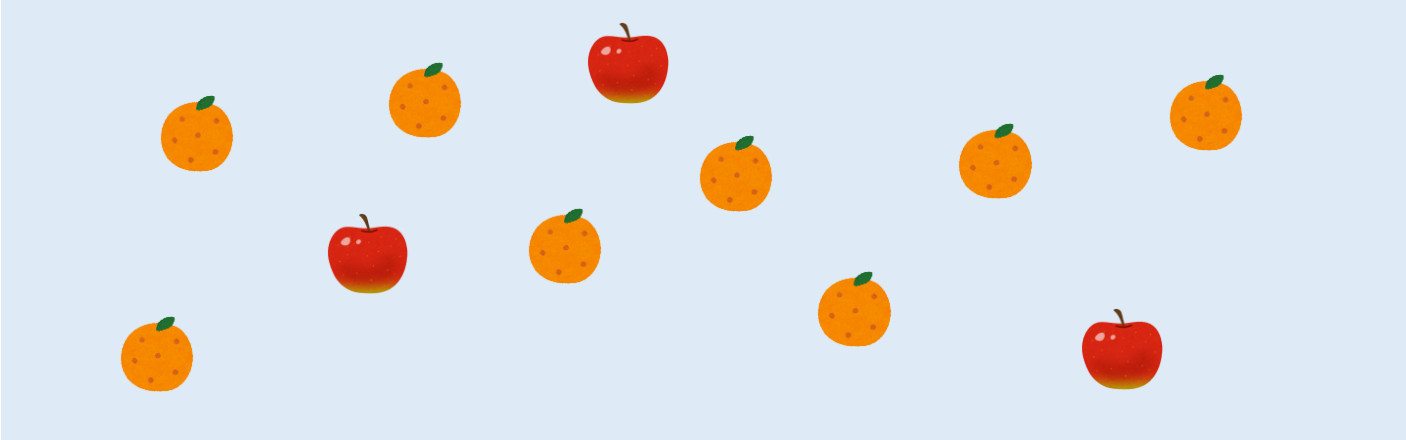

しき

のかず

こたえ　　こ

2 と の かずの ちがいは なんこですか。

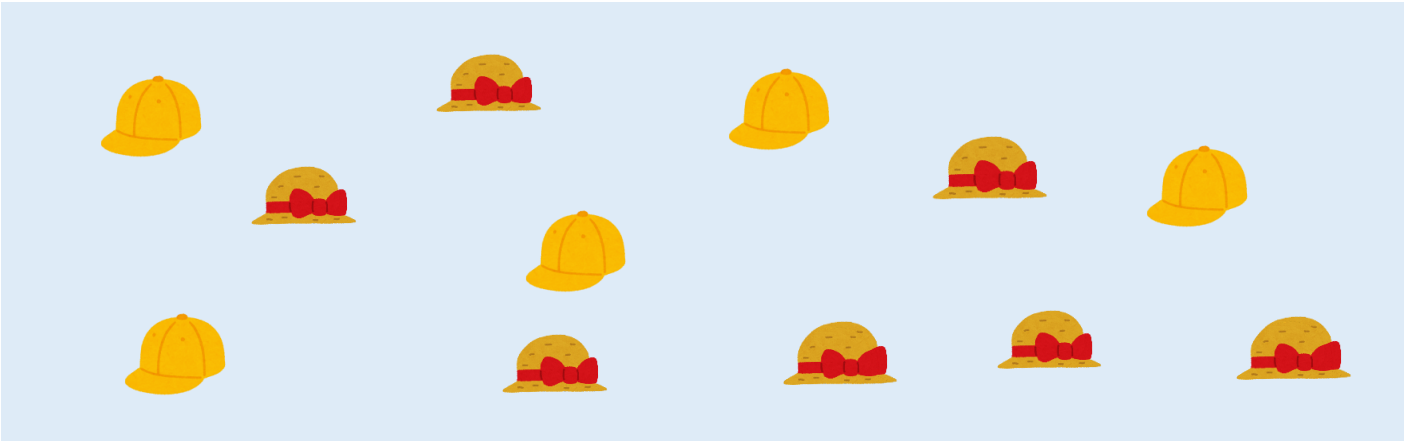

しき

のかず

こたえ　　こ

すらすらぷりんと

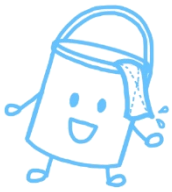

のこりは いくつ 7

◎ それぞれの かずと ちがい

1

日にち：　　月　　日

名まえ

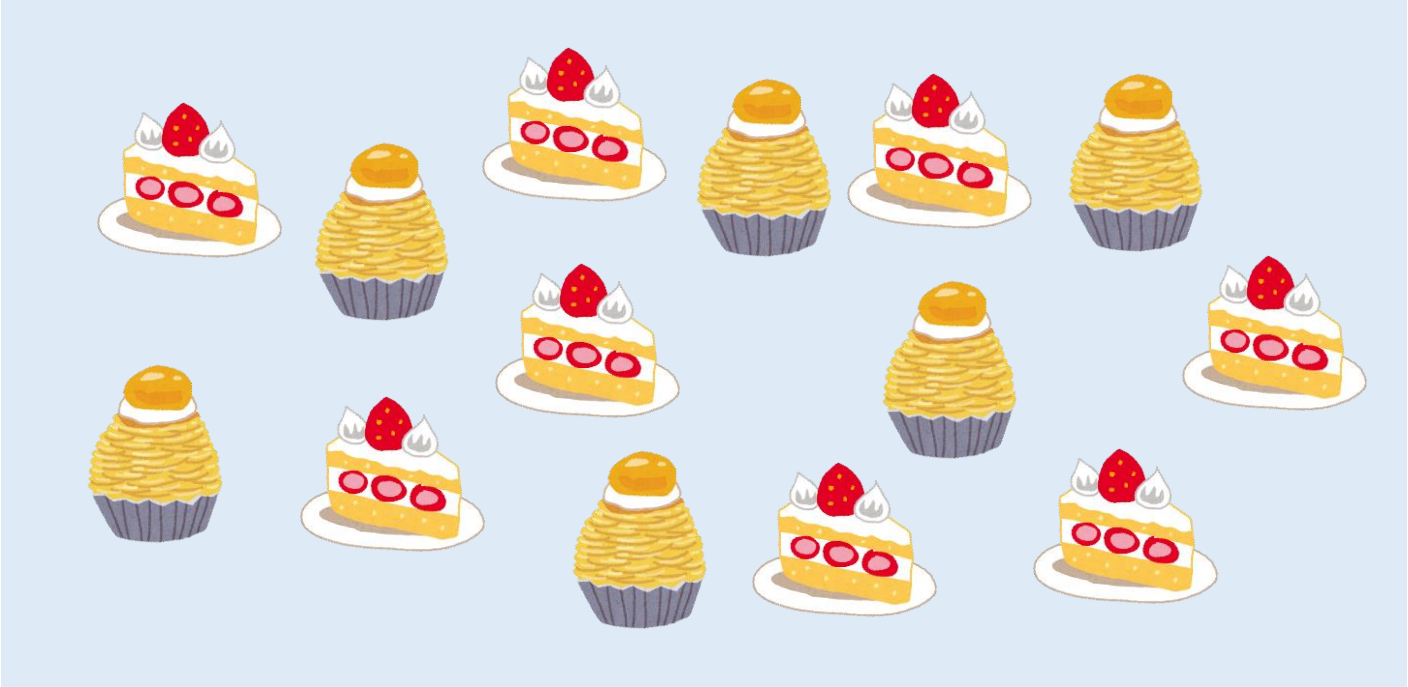

・ と の かずの ちがいは なんこですか。

（うすい じは なぞりましょう。）

① と は、それぞれ なんこ ありますか。

… 8 こ ， … 6 こ

② と の かずの ちがいは なんこですか。

しき 8 − 6 ＝ 2

こたえ 2 こ

① 例題

すらすらぷりんと

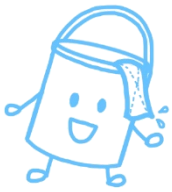

のこりは いくつ 7

◎ それぞれの かずと ちがい

2

日にち：　　月　　日

名まえ

・ 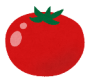 と 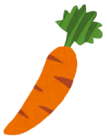 の かずの ちがいは なんこですか。

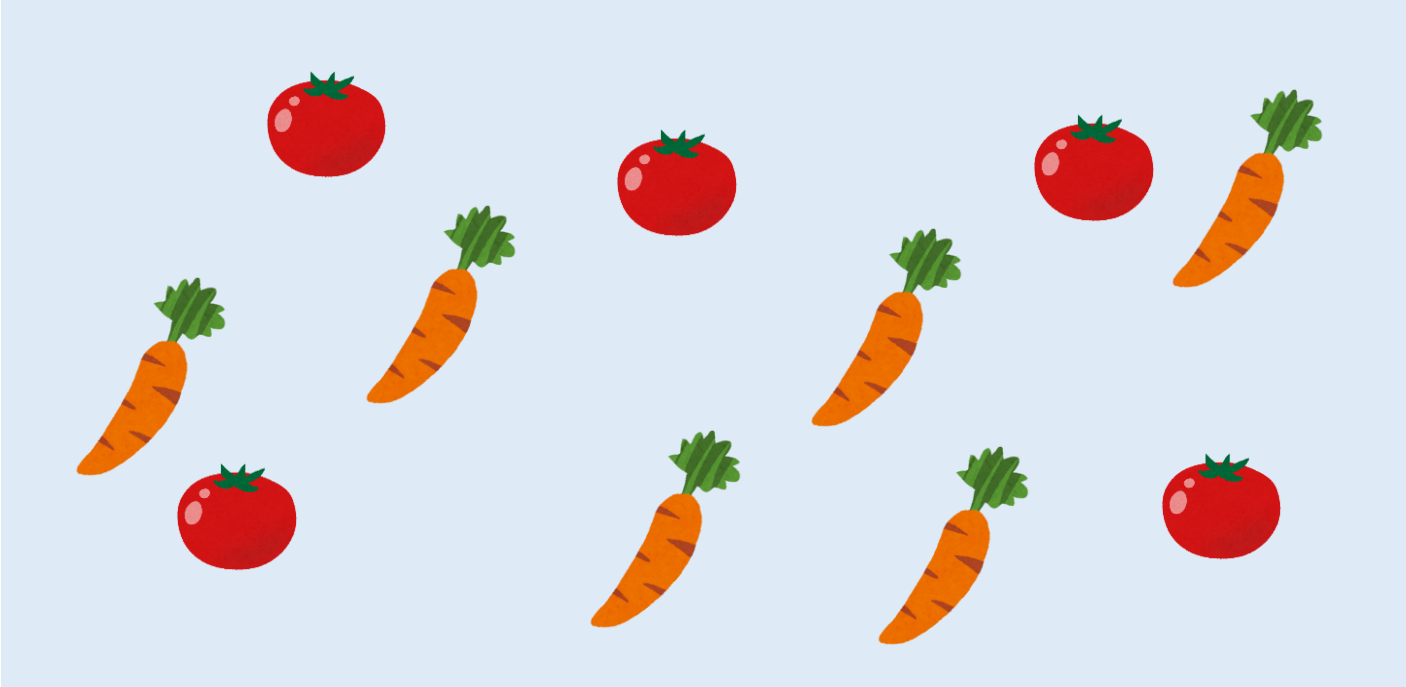

（うすい じは なぞりましょう。）

① 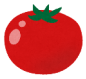 と 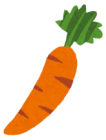 は、それぞれ なんこ ありますか。

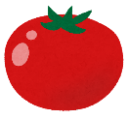 … 5 こ ， 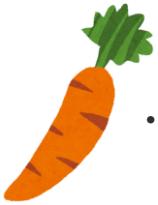 … 6 こ

② 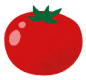 と 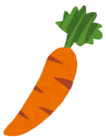 の かずの ちがいは なんこですか。

しき　6 − 5 ＝ 1

こたえ　1 こ

② 確認 答え

すらすらぷりんと

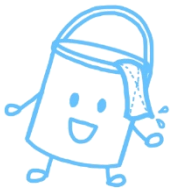

のこりは いくつ 7

◎ それぞれの かずと ちがい

3

日にち：　　月　　日

名まえ

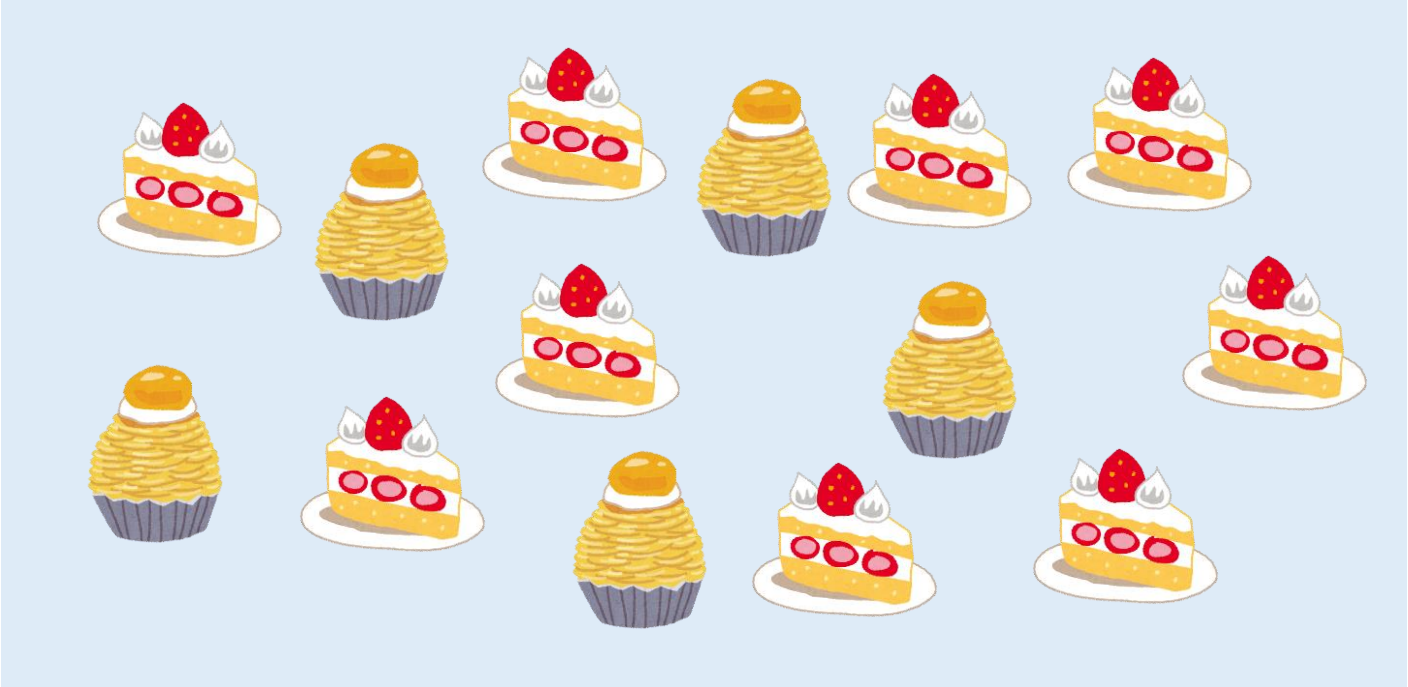

・ と の かずの ちがいは なんこですか。

（うすい じは なぞりましょう。）

① と は、それぞれ なんこ ありますか。

… 9 こ ， … 5 こ

② と の かずの ちがいは なんこですか。

しき 9 － 5 ＝ 4

こたえ 4 こ

③ 確認 答え

すらすらぷりんと

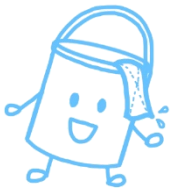

のこりは いくつ 7

◎ それぞれの かずと ちがい

4

日にち：　　月　　日

名まえ

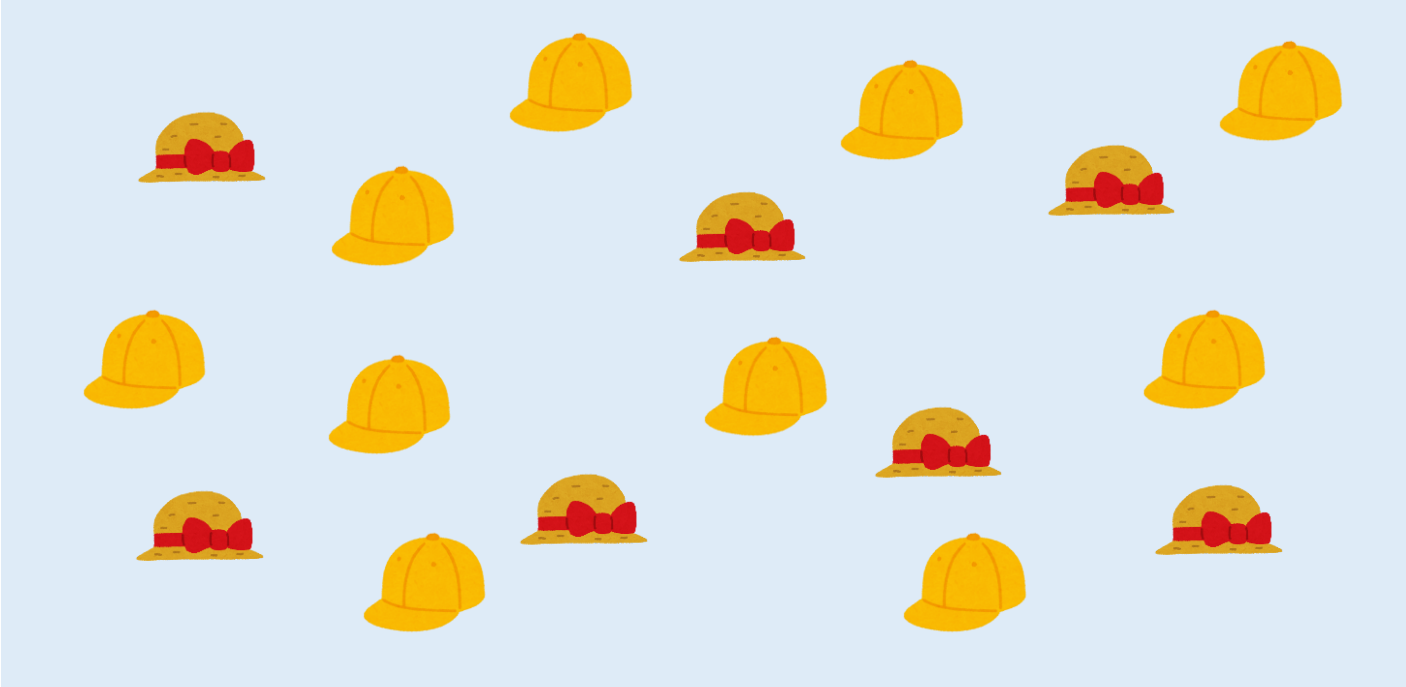

・ と の かずの ちがいは なんこですか。

（うすい じは なぞりましょう。）

① と は、それぞれ なんこ ありますか。

… 7 こ ， … 10 こ

② と の かずの ちがいは なんこですか。

しき 10 − 7 ＝ 3

こたえ 3 こ

④ 確認 答え

すらすらぷりんと

のこりは いくつ 7

◎ それぞれの かずと ちがい

5

日にち：　　月　　日

名まえ

1 と の かずの ちがいは なんこですか。

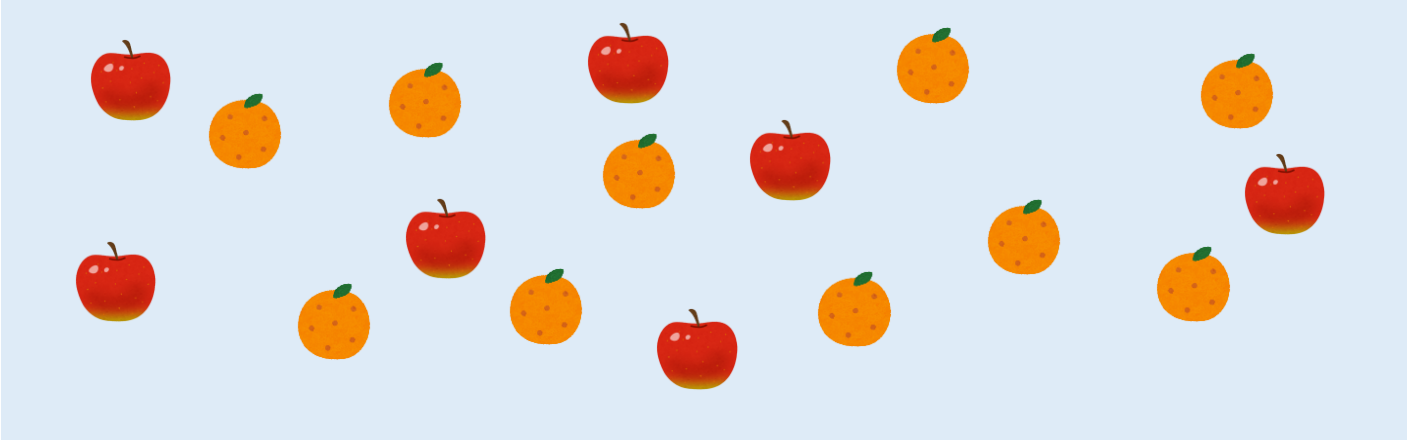

（うすい じは なぞりましょう。）

しき　10 − 7 ＝ 3

のかず　のかず

こたえ　3 こ

2 と の かずの ちがいは なんこですか。

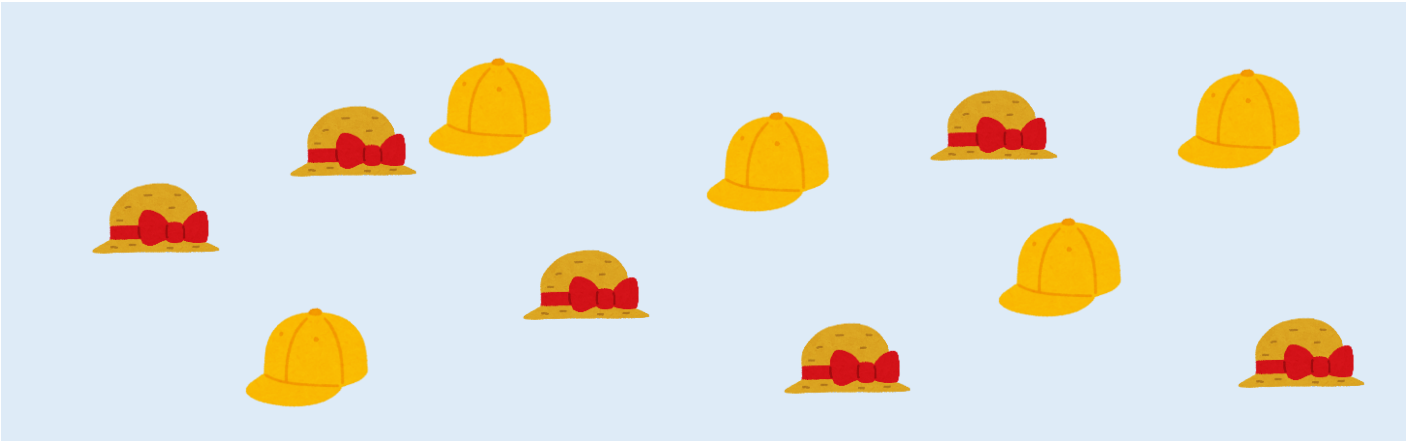

（うすい じは なぞりましょう。）

しき　6 − 5 ＝ 1

のかず　のかず

こたえ　1 こ

すらすらぷりんと

のこりは いくつ 7

◎ それぞれの かずと ちがい

6

日にち：　　月　　日

名まえ

1 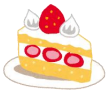 と 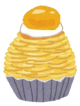 の かずの ちがいは なんこですか。

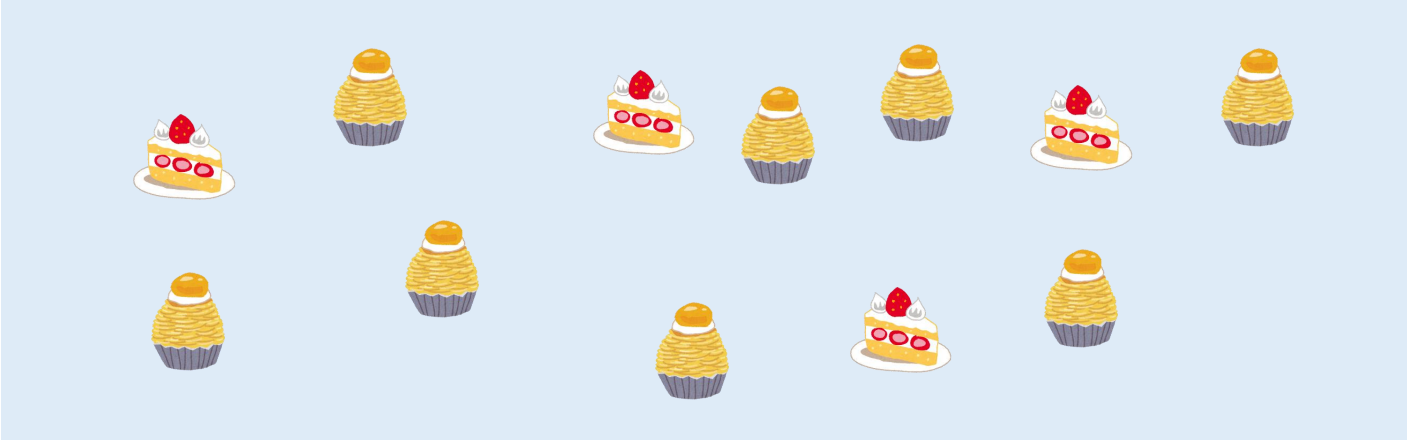

（うすい じは なぞりましょう。）

しき　8 − 4 ＝ 4

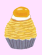 のかず

こたえ　4　こ

2 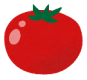 と 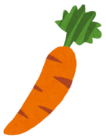 の かずの ちがいは なんこですか。

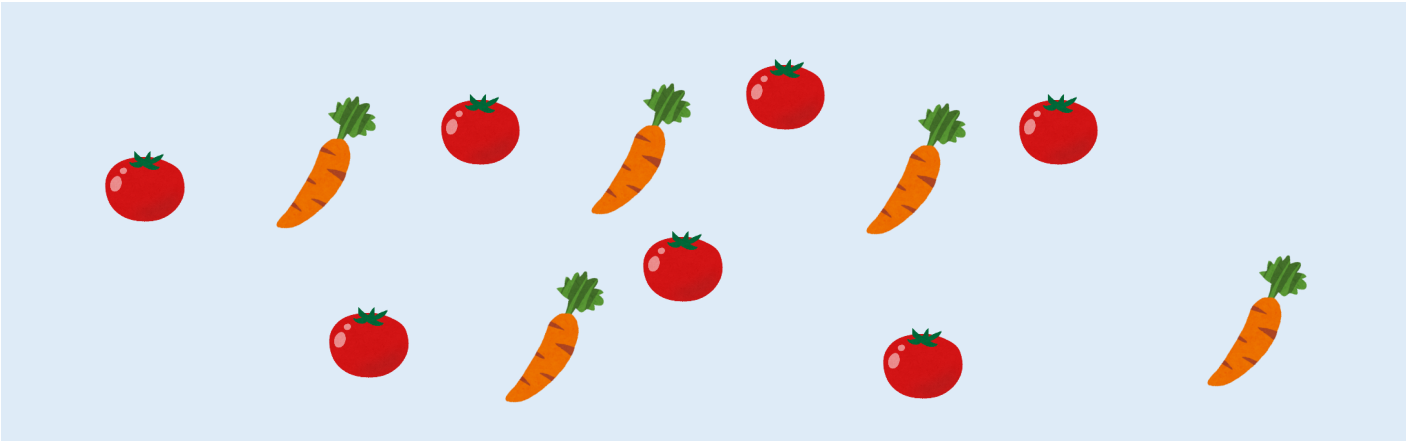

しき　7 − 5 ＝ 2

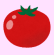 のかず

こたえ　2　こ

すらすらぷりんと

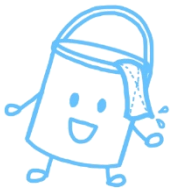

のこりは いくつ 7

◎ それぞれの かずと ちがい

7

日にち：　　月　　日

名まえ

1 🍎 と 🍊 の かずの ちがいは なんこですか。

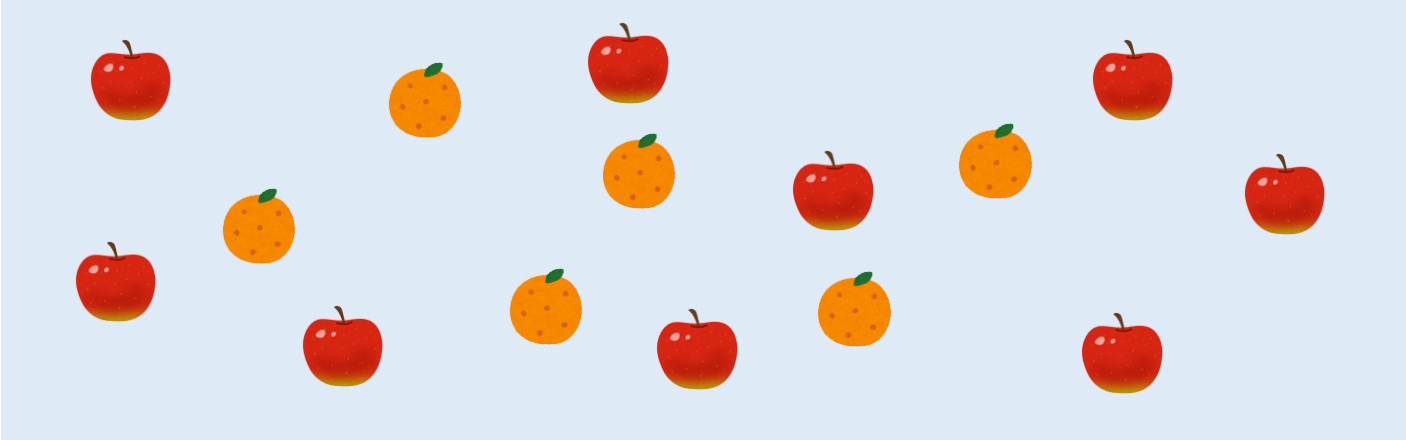

しき　9 − 6 ＝ 3

🍎 のかず

こたえ　3　こ

2 🧢 と 🪖 の かずの ちがいは なんこですか。

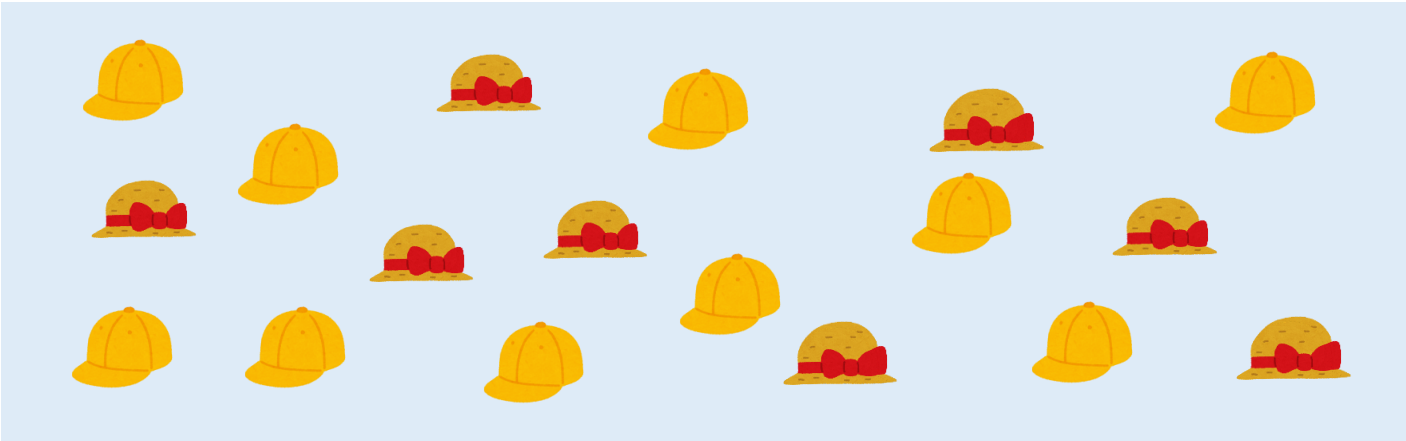

しき　10 − 8 ＝ 2

🪖 のかず

こたえ　2　こ

すらすらぷりんと

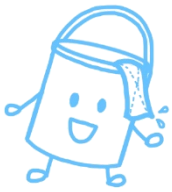

のこりは いくつ 7

◎ それぞれの かずと ちがい

8

日にち：　　月　　日

名まえ

1 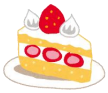 と 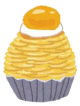 の かずの ちがいは なんこですか。

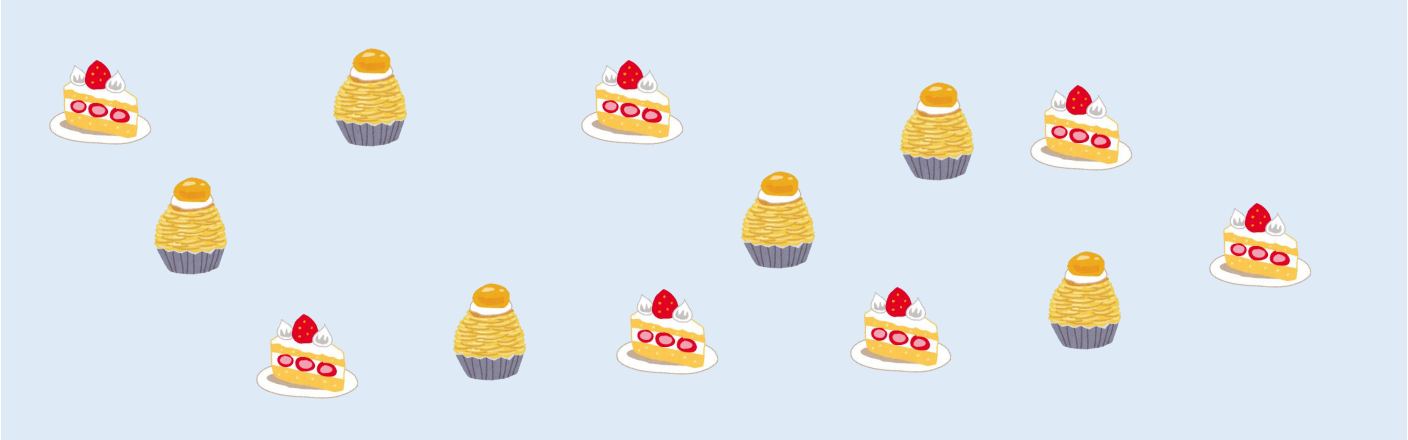

しき　7 − 6 ＝ 1

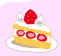 のかず

こたえ　1　こ

2 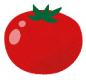 と 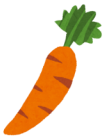 の かずの ちがいは なんこですか。

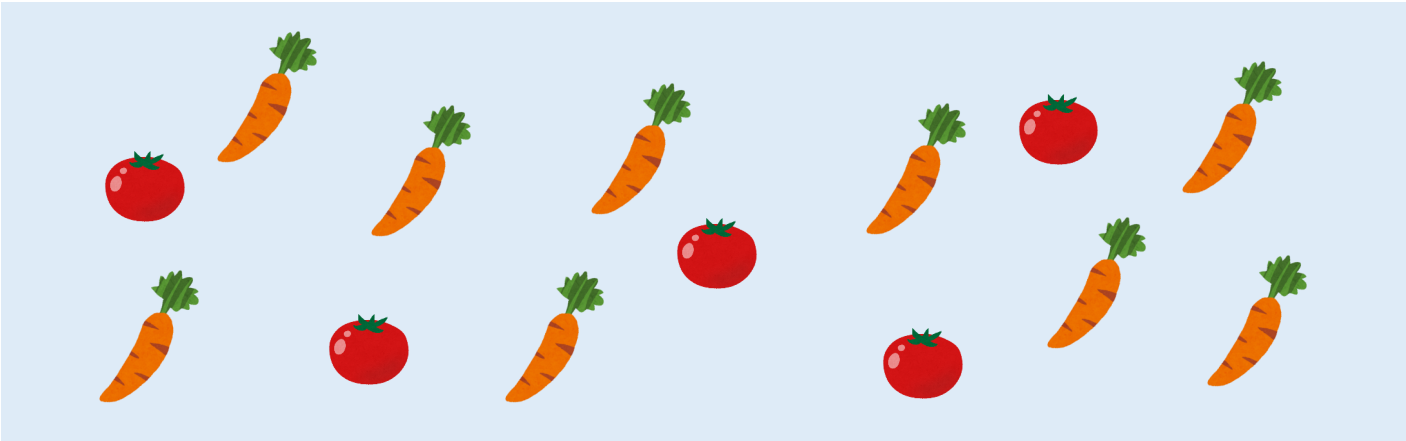

しき　9 − 5 ＝ 4

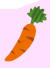 のかず

こたえ　4　こ

すらすらぷりんと

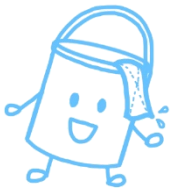

のこりは いくつ 7

◎ それぞれの かずと ちがい

9

日にち：　　月　　日

名まえ

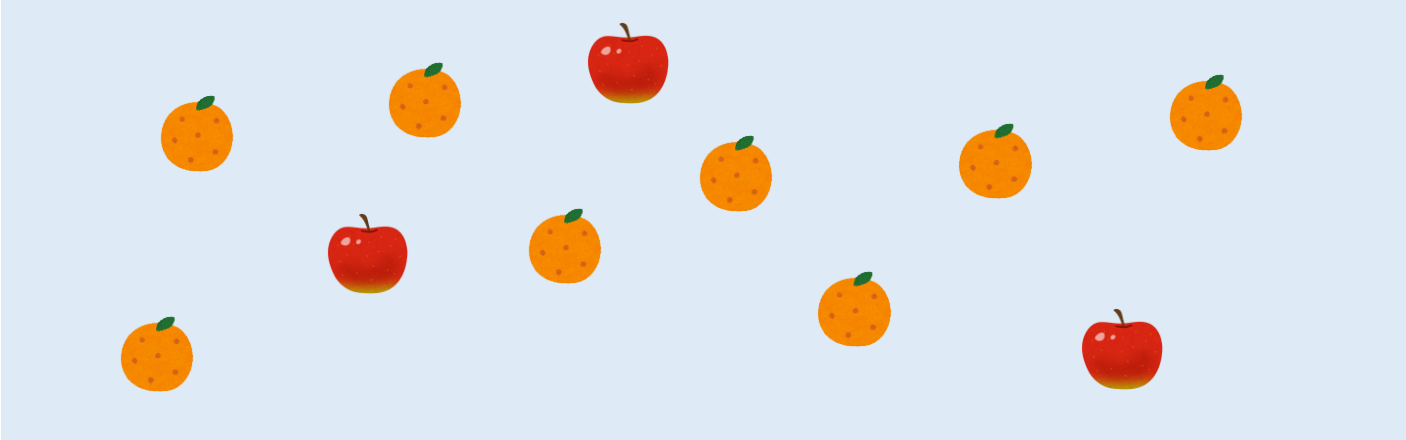

1 と の かずの ちがいは なんこですか。

しき

8	−	3	＝	5

のかず

こたえ 5 こ

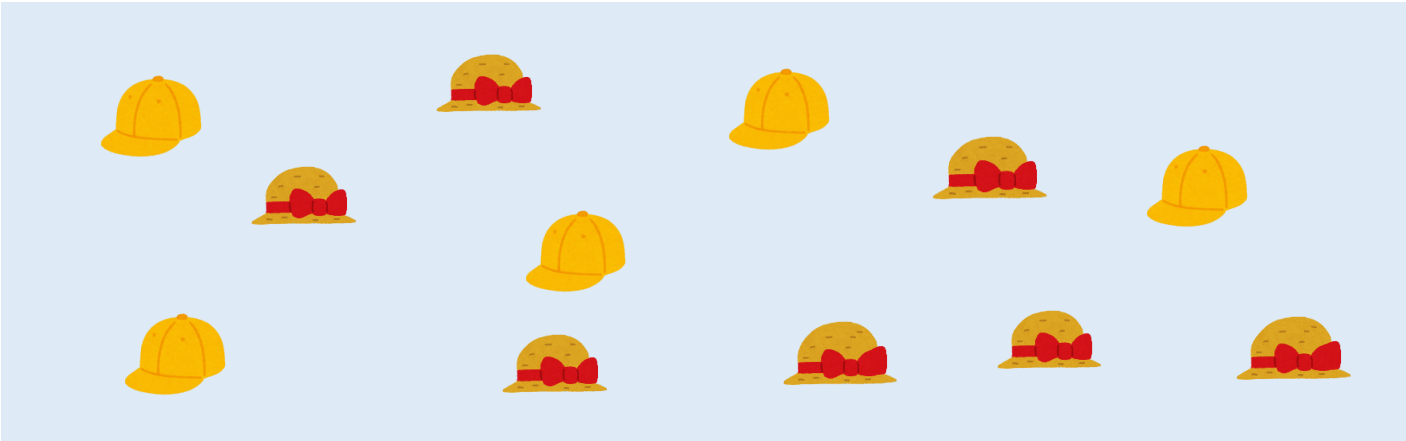

2 と の かずの ちがいは なんこですか。

しき

7	−	5	＝	2

のかず

こたえ 2 こ

すらすらぷりんと