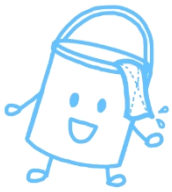

のこりは いくつ 7

◎ それぞれの かずと ちがい

2

日にち：　　月　　日

名まえ

・ 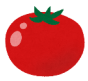 と 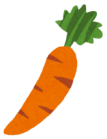 の かずの ちがいは なんこですか。

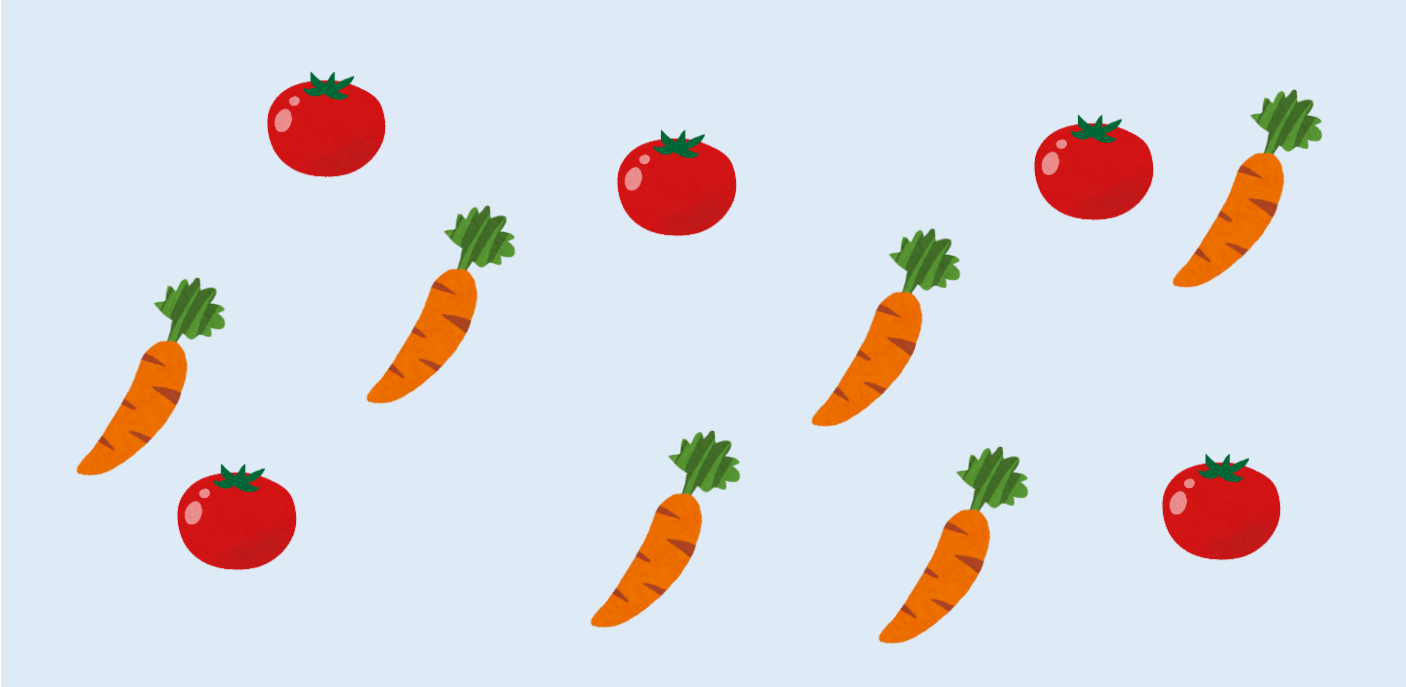

（うすい じは なぞりましょう。）

① 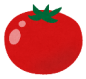 と 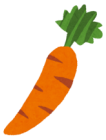 は、それぞれ なんこ ありますか。

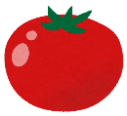 … 5 こ ， 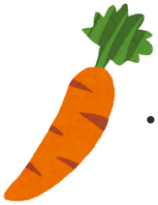 … 6 こ

② 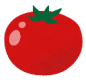 と 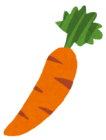 の かずの ちがいは なんこですか。

しき　6 ー　＝

こたえ　　こ

すらすらぷりんと

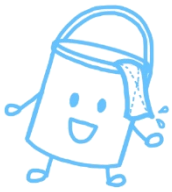

のこりは いくつ 7

◎ それぞれの かずと ちがい

2

日にち：　　月　　日

名まえ

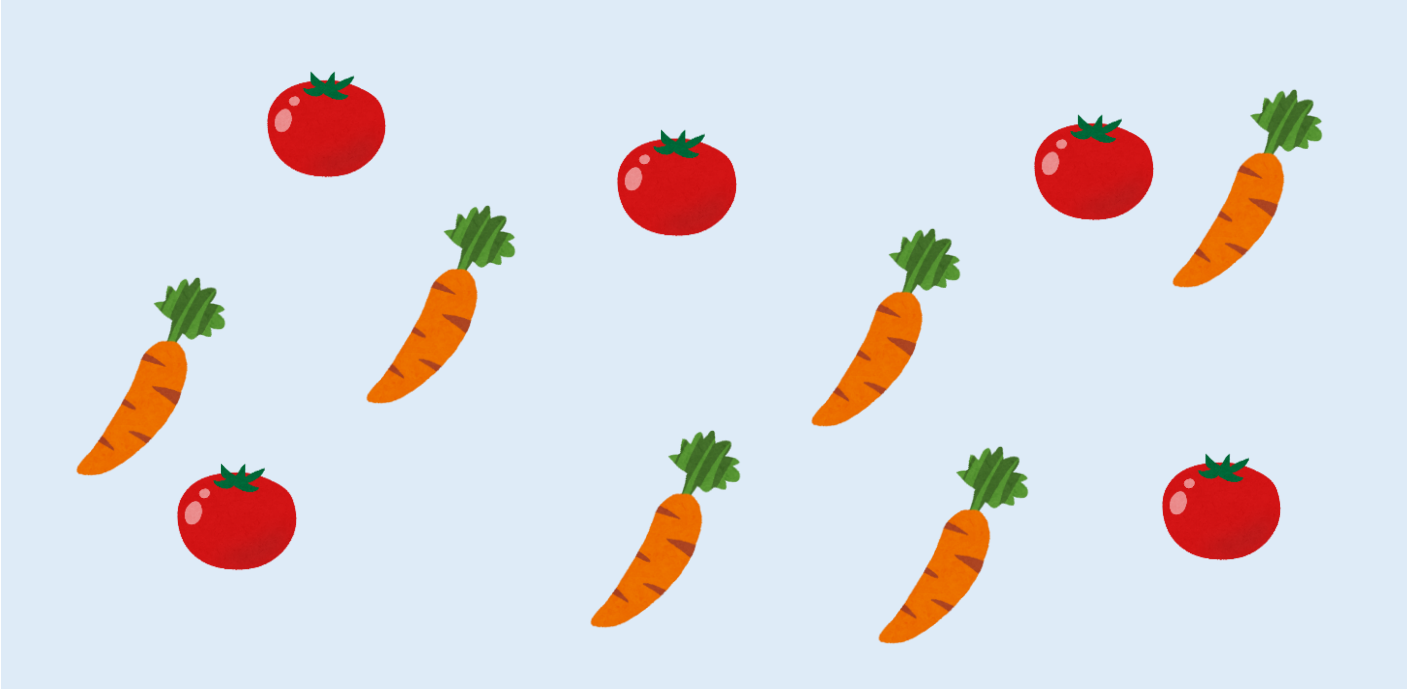

・ と の かずの ちがいは なんこですか。

（うすい じは なぞりましょう。）

① と は、それぞれ なんこ ありますか。

… 5 こ ， … 6 こ

② と の かずの ちがいは なんこですか。

しき 6 − 5 ＝ 1

こたえ 1 こ

② 確認 答え

すらすらぷりんと