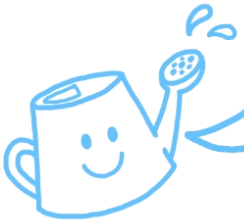

どちらがおおい！ 2

◎ みずが おおく はいる コップは どちら？

日にち：　　月　　日

名まえ

・ みずが おおく はいる ほうに ○を かきましょう。

①

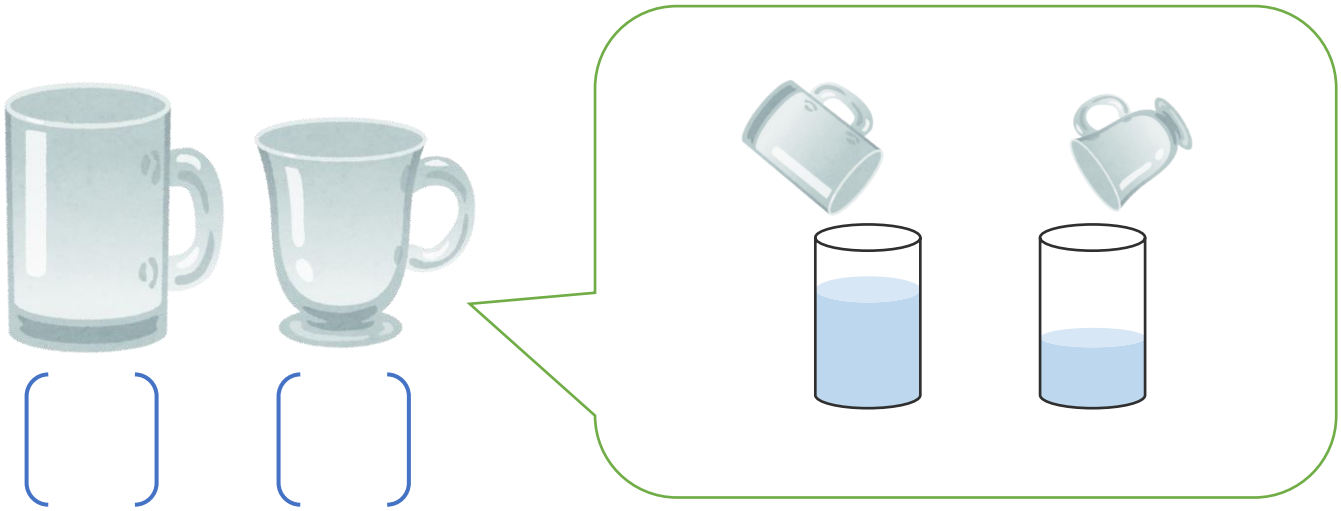

②

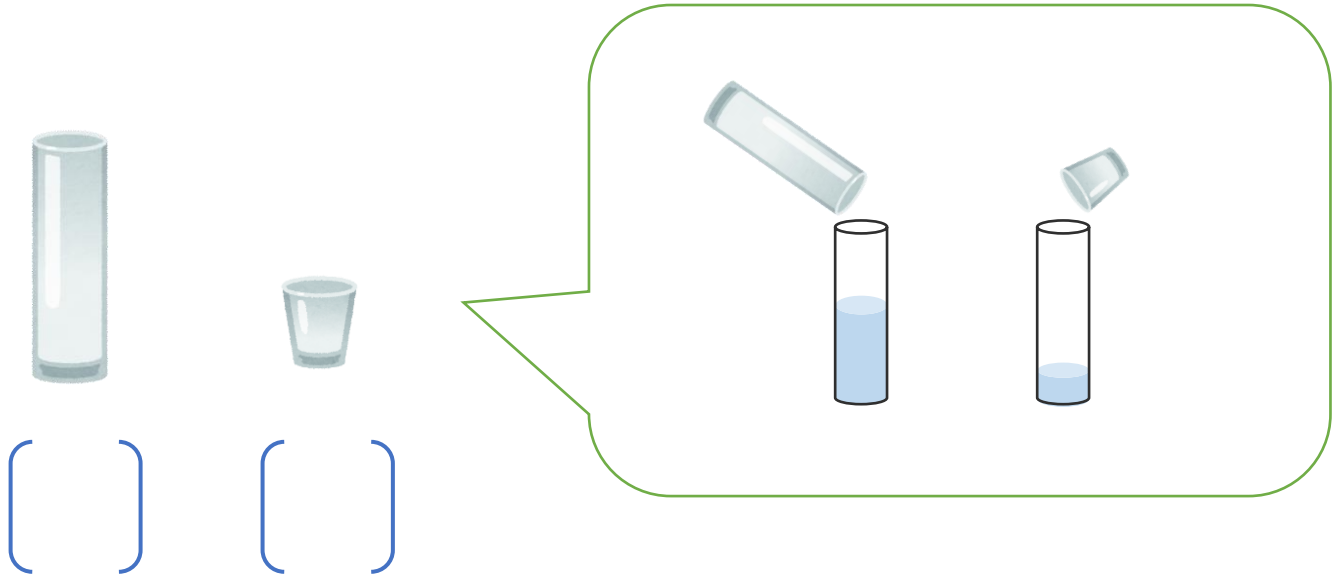

すらすらぷりんと

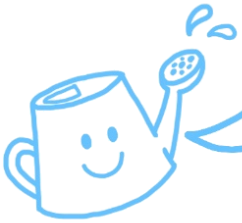

どちらがおおい！ 2

◎ みずが おおく はいる コップは どちら？

日にち：　　月　　日

名まえ

・ みずが おおく はいる ほうに ○を かきましょう。

①

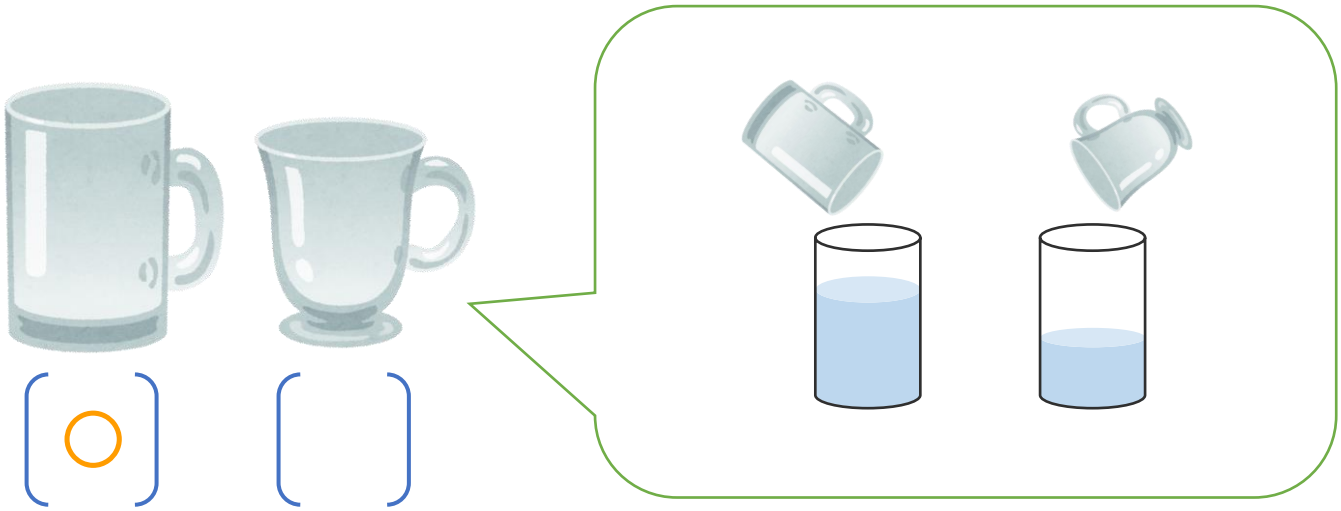

②

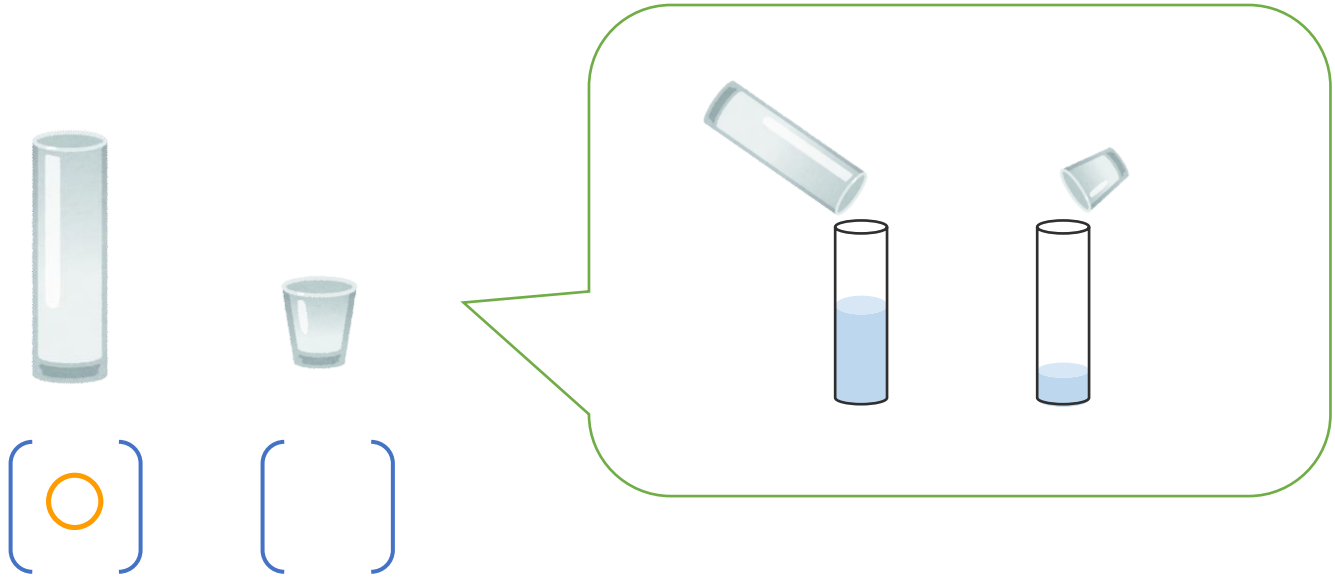

② 確認 答え

すらすらぷりんと