なかまづくりとかず 12

◎ あわせて１０になるかず

3

日にち：　　月　　日

名まえ

・いくつでしょう。□にすうじをかきましょう。

（うすいじはなぞりましょう。）

①

10

1　9

③

10

3　□

②

10

□　8

④

10

□　6

すらすらぷりんと

なかまづくりとかず 12

◎ あわせて１０になるかず

3

日にち：　　月　　日

名まえ

・いくつでしょう。□にすうじをかきましょう。

（うすいじはなぞりましょう。）

①

10

1　9

③

10

3　7

②

10

2　8

④

10

4　6

③ 確認 答え

すらすらぷりんと