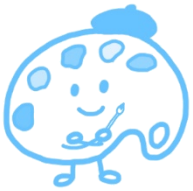

なかまづくりとかず 5

◎ あわせて５になるかず

3

日にち：　　月　　日

名まえ

・いくつでしょう。□にすうじをかきましょう。
（うすいじはなぞりましょう。）

①

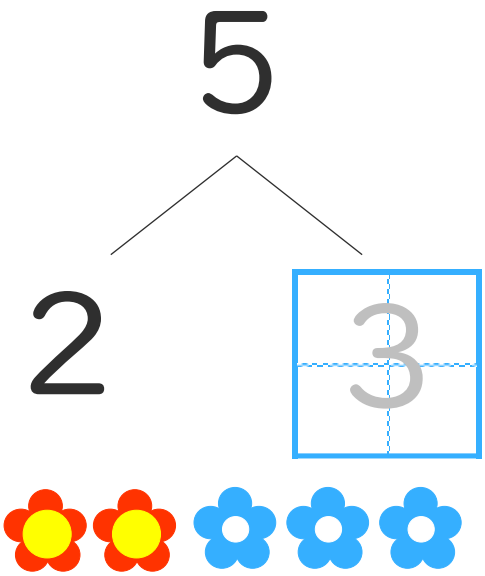

③

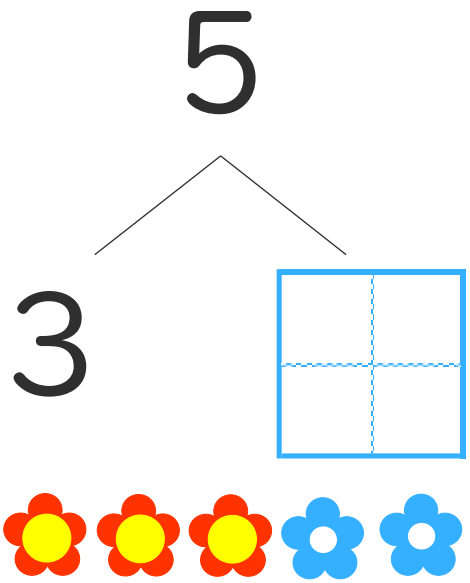

②

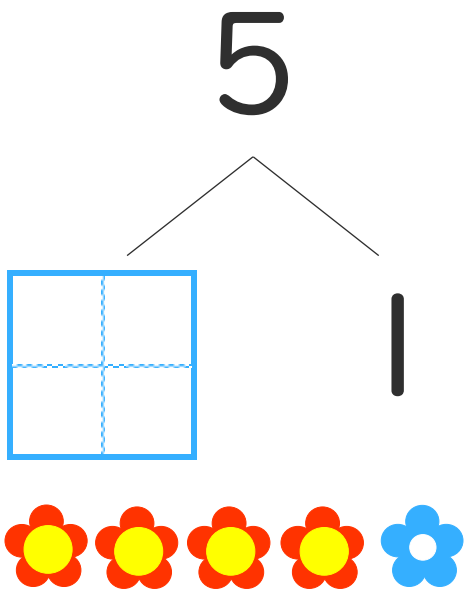

④

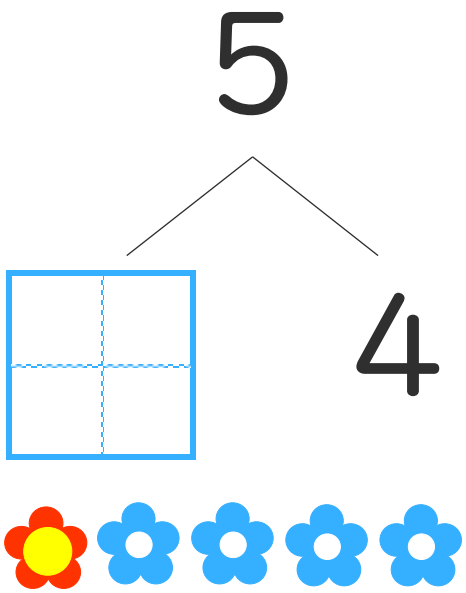

すらすらぷりんと

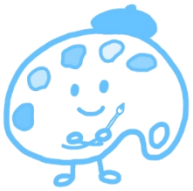

なかまづくりとかず 5

◎ あわせて５になるかず

3

日にち：　　月　　日

名まえ

・いくつでしょう。□にすうじをかきましょう。
（うすいじはなぞりましょう。）

①

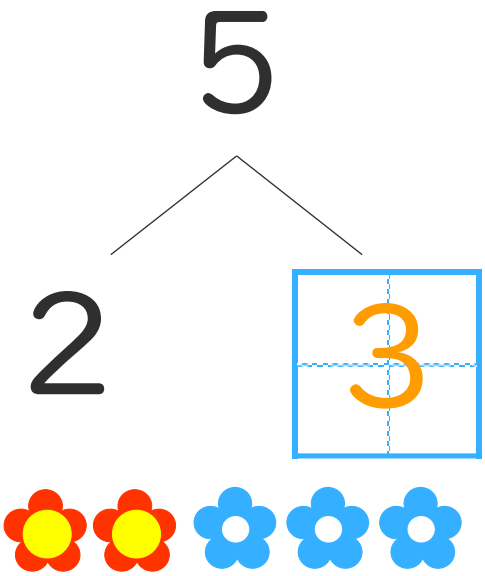

③

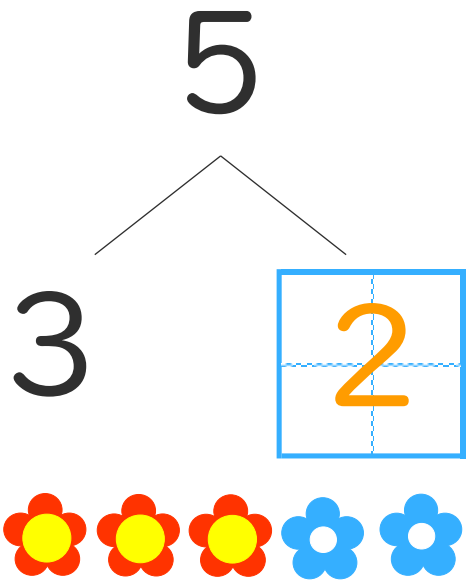

②

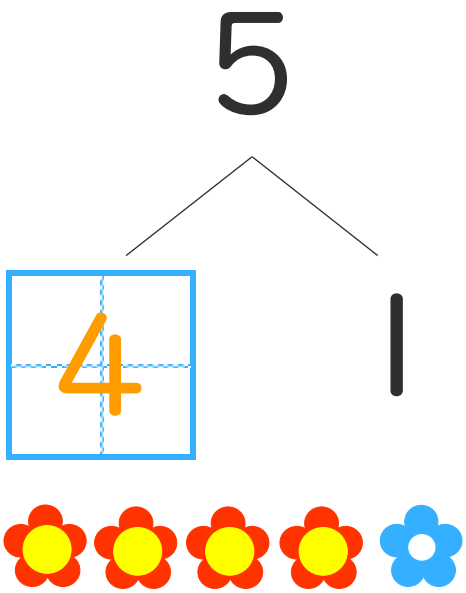

④

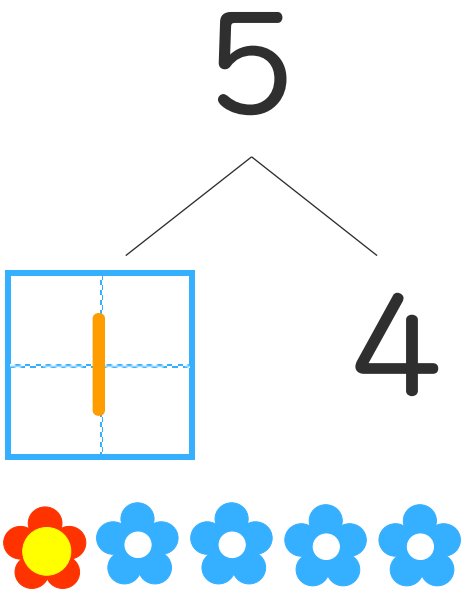

③ 確認 答え

すらすらぷりんと