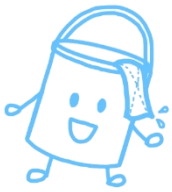

のこりは いくつ 7

◎ それぞれの かずと ちがい

3

日にち：　　月　　日

名まえ

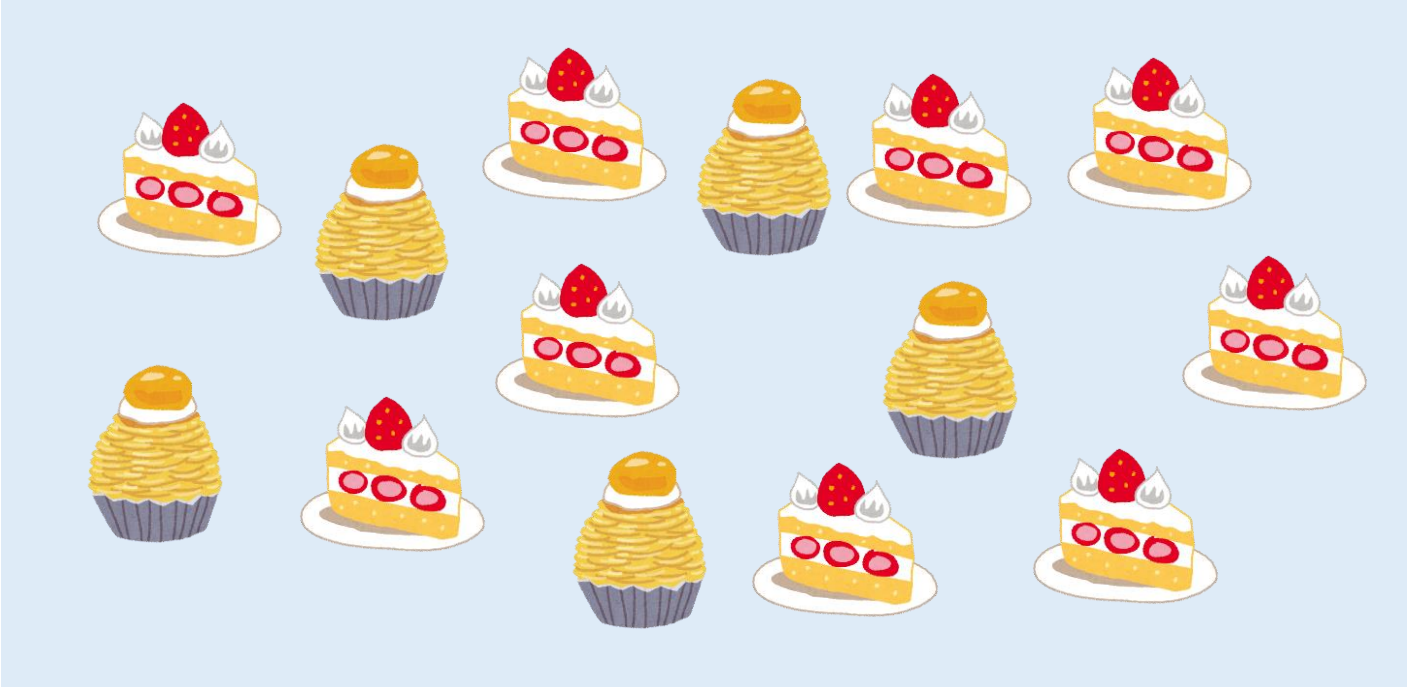

・ と の かずの ちがいは なんこですか。

（うすい じは なぞりましょう。）

① と は、それぞれ なんこ ありますか。

… こ ， … 5 こ

② と の かずの ちがいは なんこですか。

しき

こたえ こ

③ 確認

すらすらぷりんと

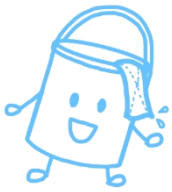

のこりは いくつ 7

◎ それぞれの かずと ちがい

3

日にち：　　月　　日

名まえ

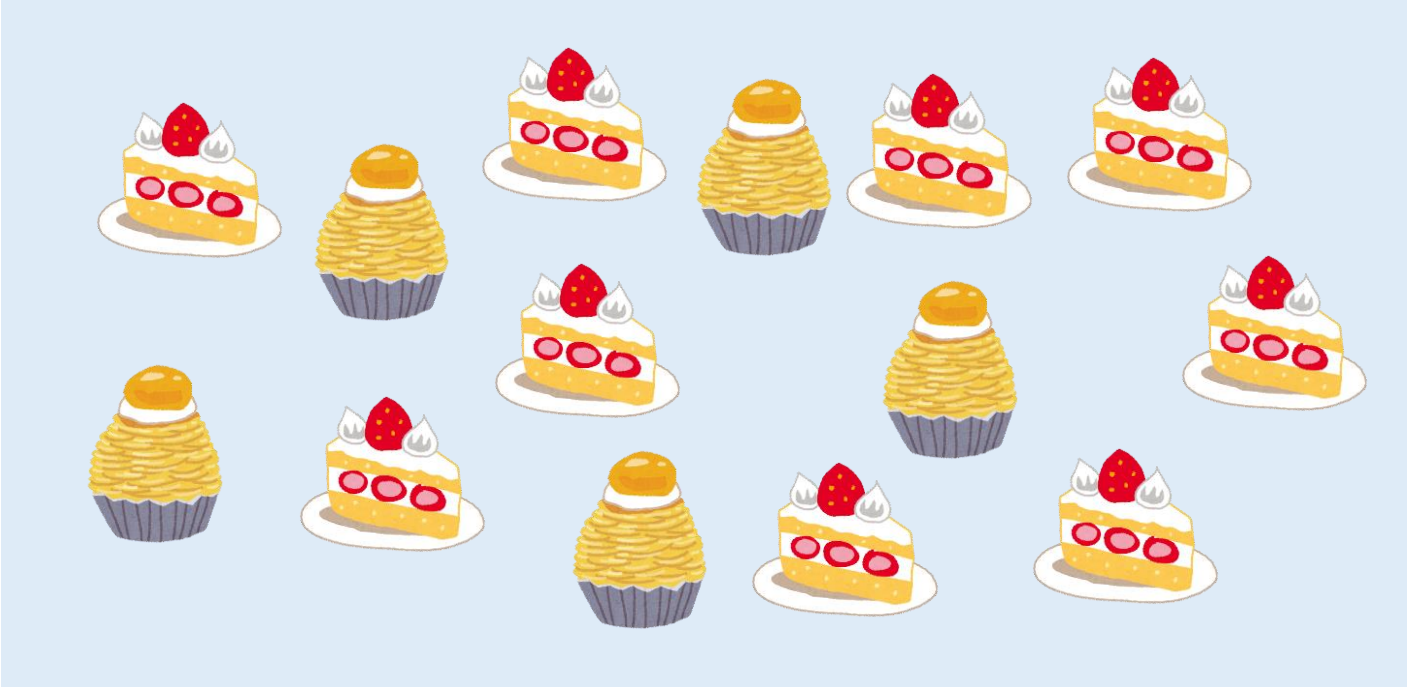

・ と の かずの ちがいは なんこですか。

（うすい じは なぞりましょう。）

① と は、それぞれ なんこ ありますか。

… 9 こ ， … 5 こ

② と の かずの ちがいは なんこですか。

しき 9 － 5 ＝ 4

こたえ 4 こ

③ 確認 答え

すらすらぷりんと