10より おおきい かず 1

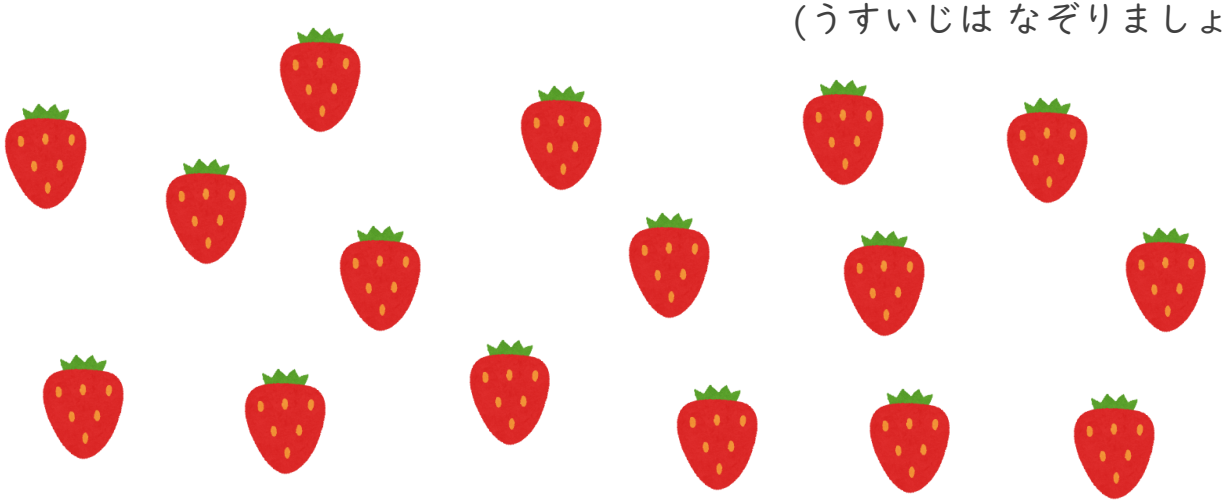

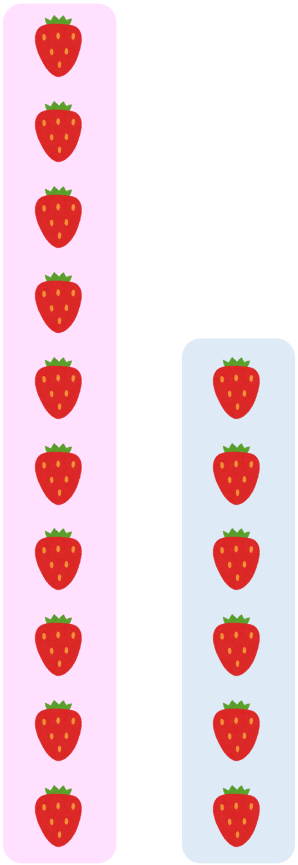

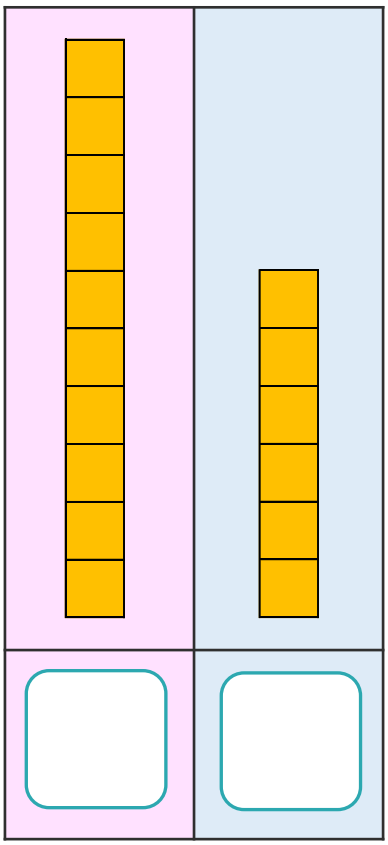

◎ なんこあるでしょう？
（10といくつ）

4

日にち：　　月　　日

名まえ

・なんこ あるでしょう。□に かずを かきましょう。

（うすいじは なぞりましょう。）

じゅう　　ろく

10 と 6

こ

すらすらぷりんと

10より おおきい かず 1

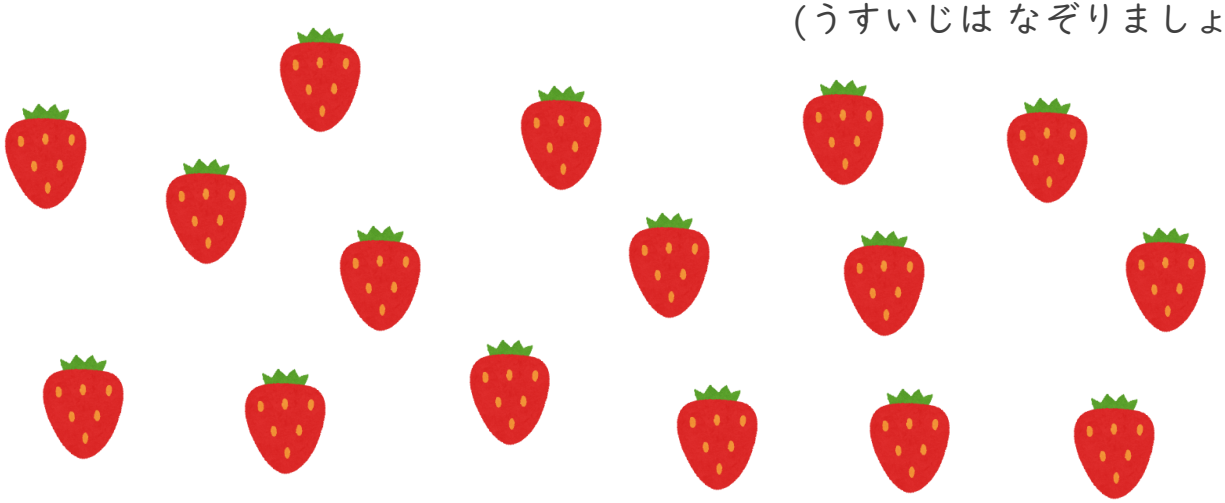

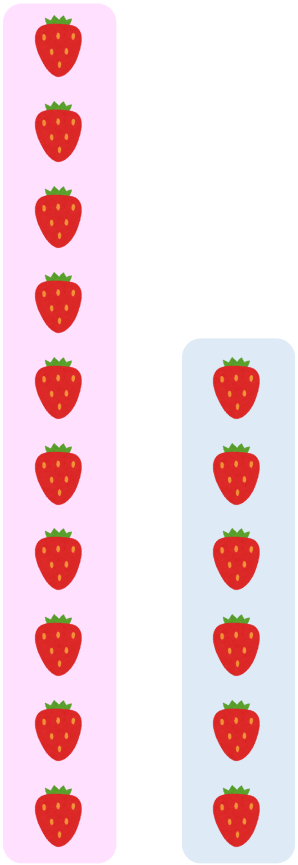

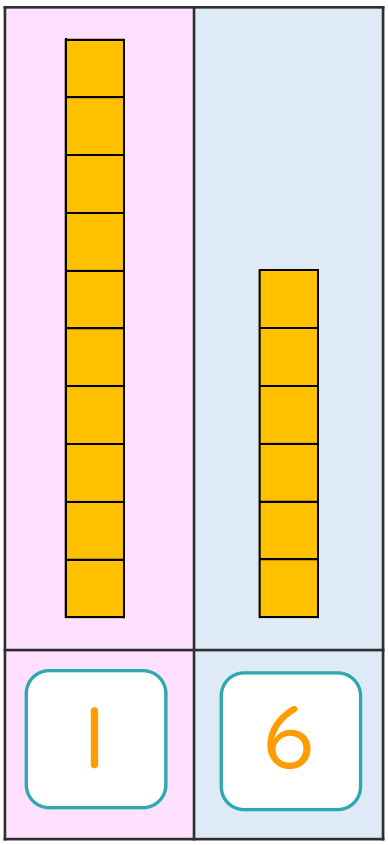

◎ なんこあるでしょう？
（10といくつ）

4

日にち：　　月　　日

名まえ

・なんこ あるでしょう。□に かずを かきましょう。

（うすいじは なぞりましょう。）

じゅう　　ろく

10 と 6

こ

④ 確認 答え

すらすらぷりんと