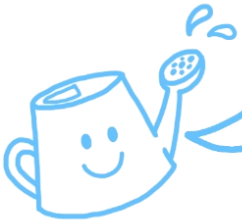

どちらがおおい！ 4

◎ みずが おおく はいる コップは どちら？

日にち：　　月　　日

名まえ

・ みずが おおく はいる ほうに ○を かきましょう。

①

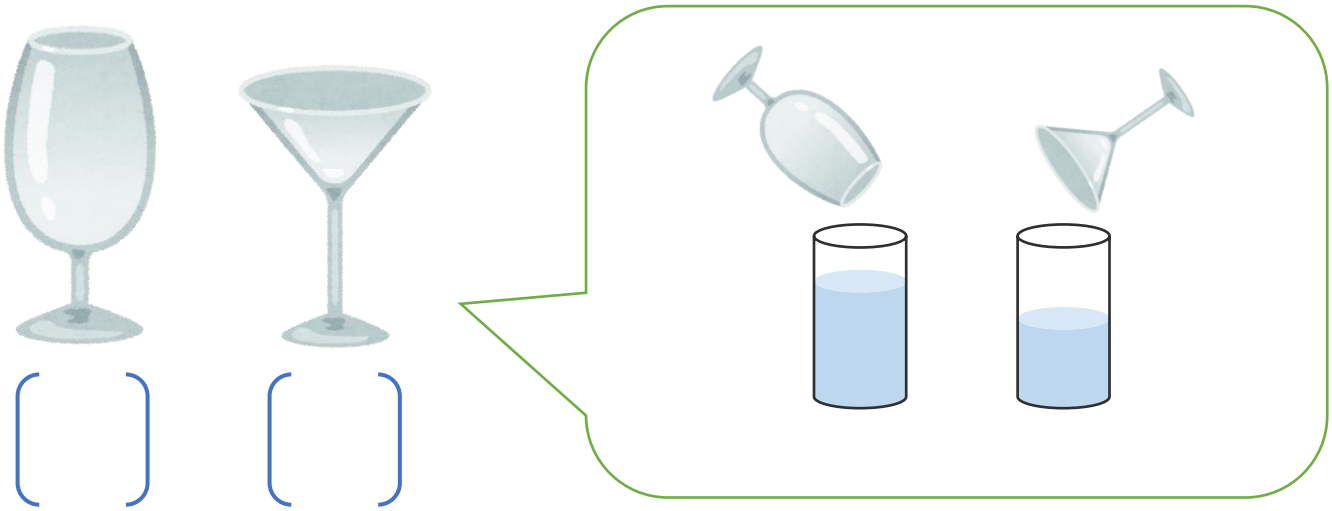

②

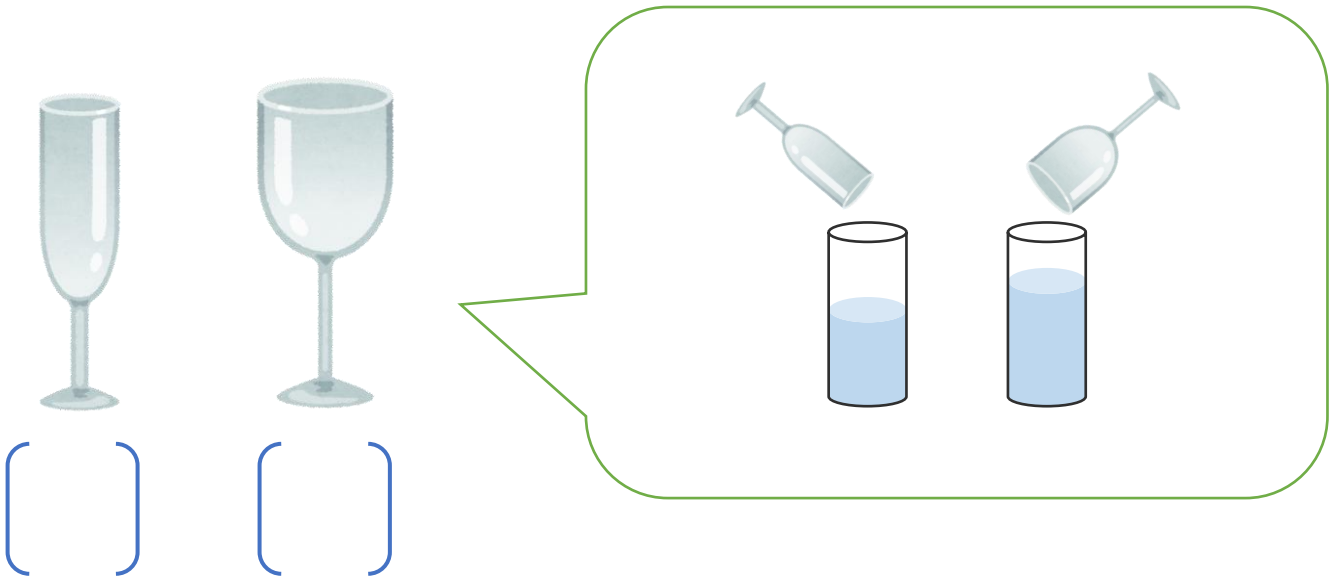

すらすらぷりんと

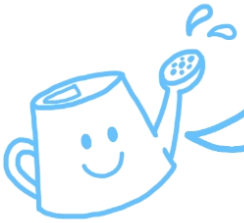

どちらがおおい！ 4

◎ みずが おおく はいる コップは どちら？

日にち：　　月　　日

名まえ

・ みずが おおく はいる ほうに ○を かきましょう。

①

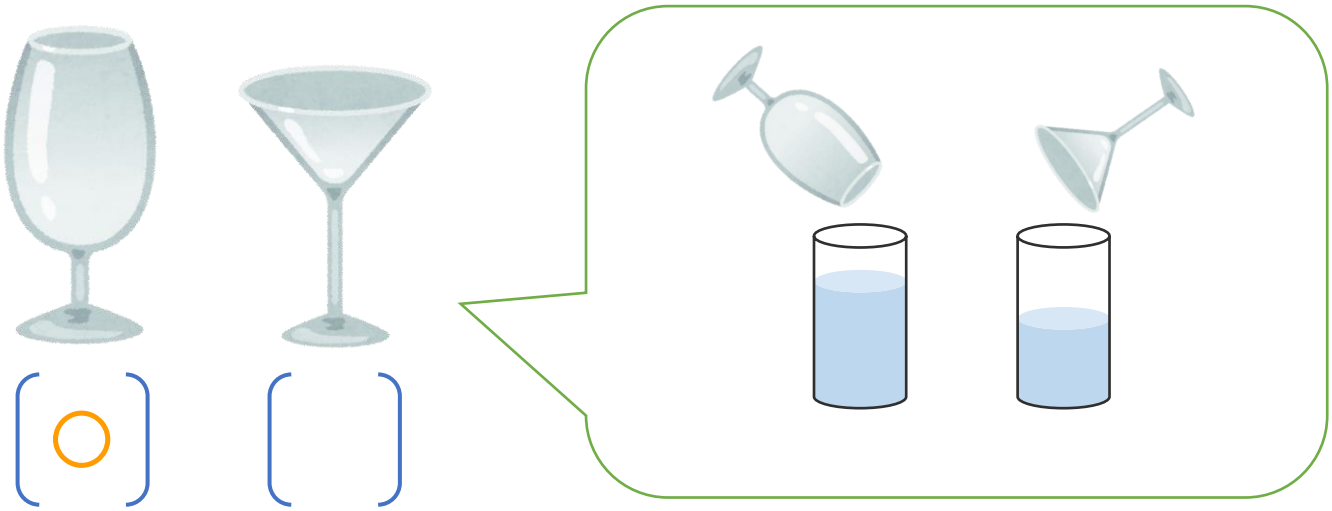

②

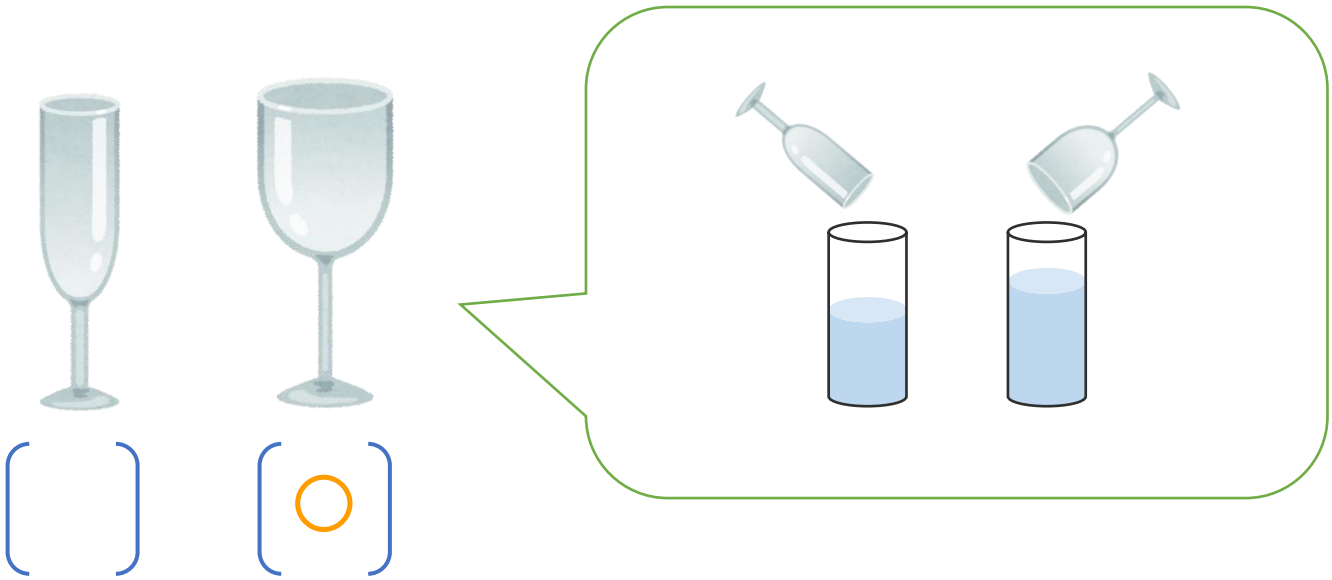

すらすらぷりんと