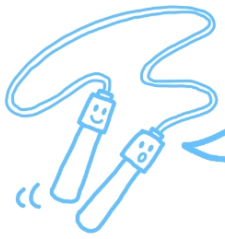

なかまづくりとかず 8

◎ あわせて６になるかず

5

日にち：　　月　　日

名まえ

・いくつでしょう。□にすうじをかきましょう。

（うすいじはなぞりましょう。）

①

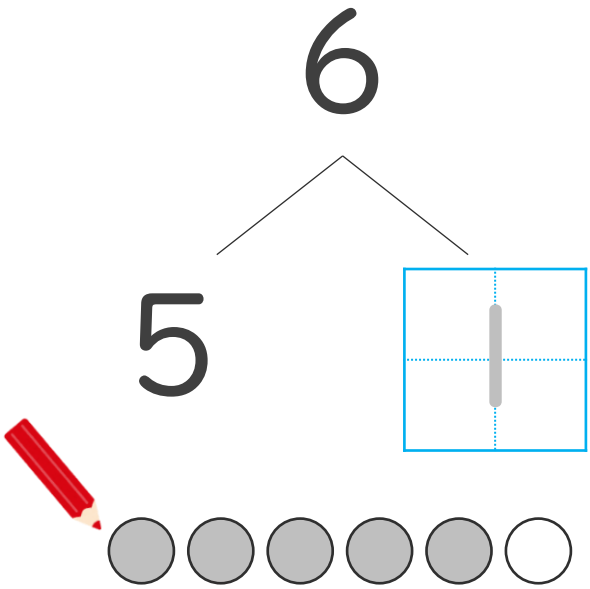

③

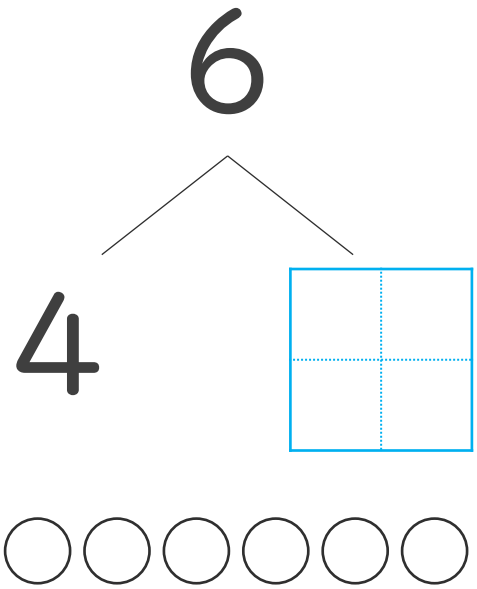

②

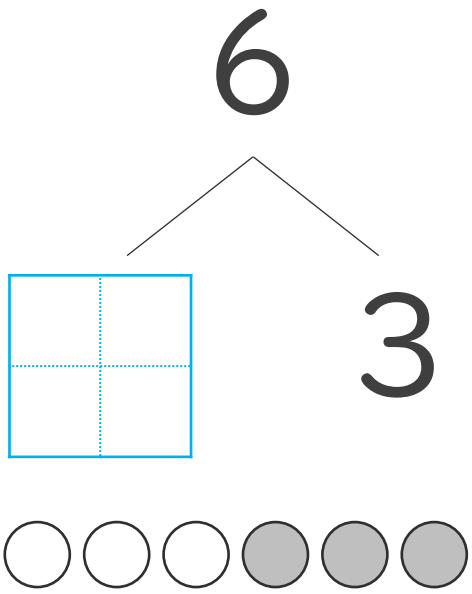

④

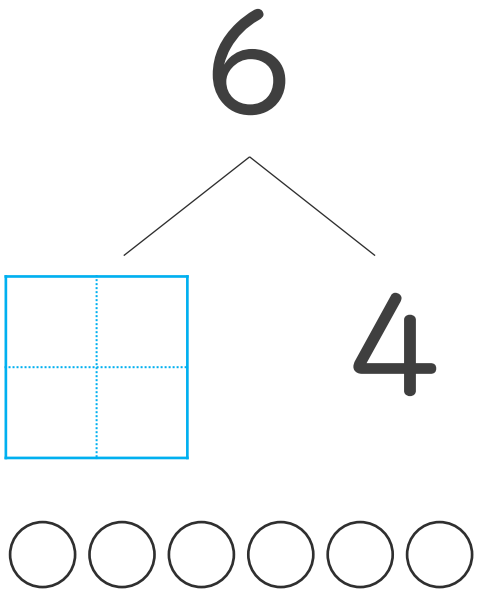

すらすらぷりんと

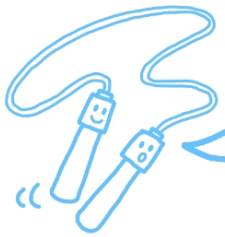

なかまづくりとかず 8

◎ あわせて６になるかず

5

日にち：　　月　　日

名まえ

・いくつでしょう。□にすうじをかきましょう。

（うすいじはなぞりましょう。）

①

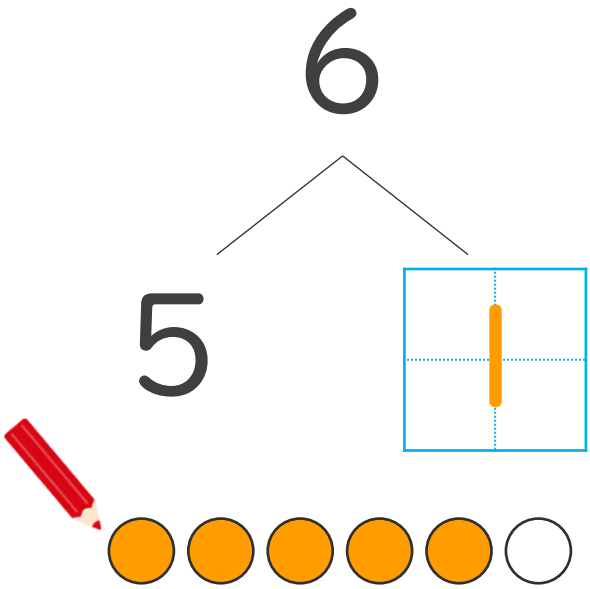

③

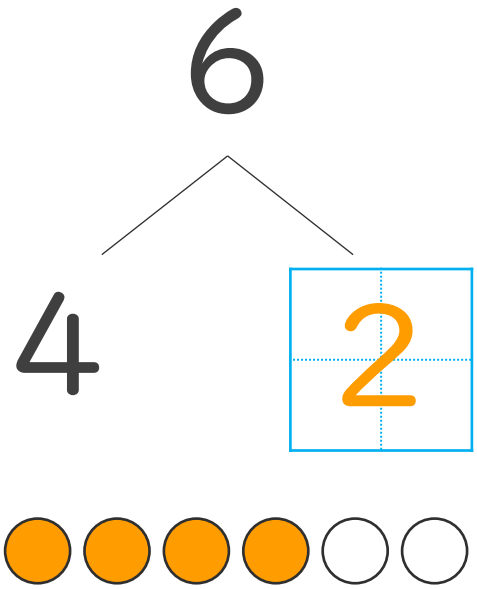

②

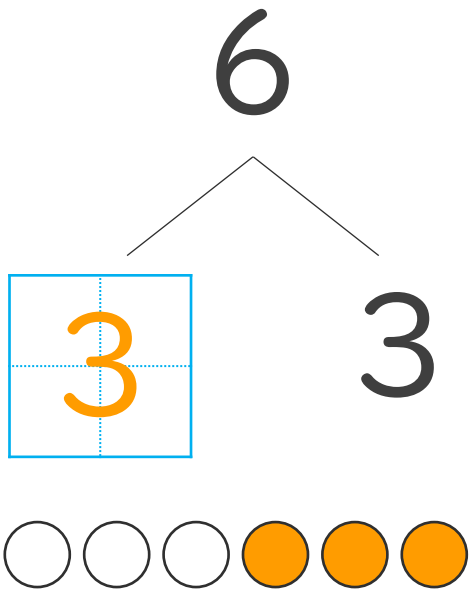

④

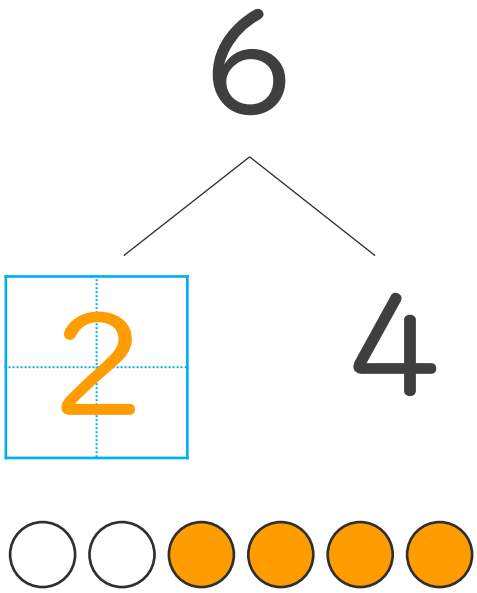

すらすらぷりんと