# のこりは いくつ 7

◎ それぞれの かずと ちがい

6

日にち：　　月　　日

名まえ

1 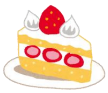 と 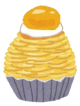 の かずの ちがいは なんこですか。

（うすい じは なぞりましょう。）

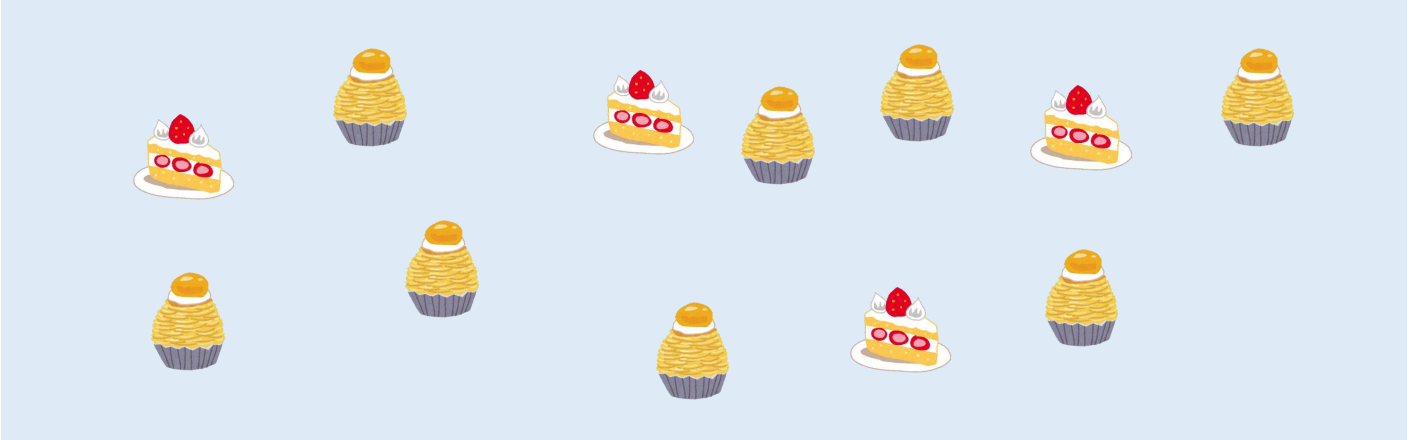

しき

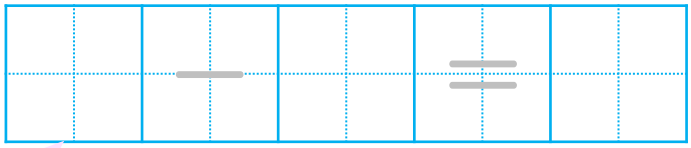

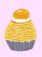 のかず

こたえ　　こ

2 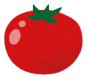 と 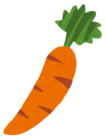 の かずの ちがいは なんこですか。

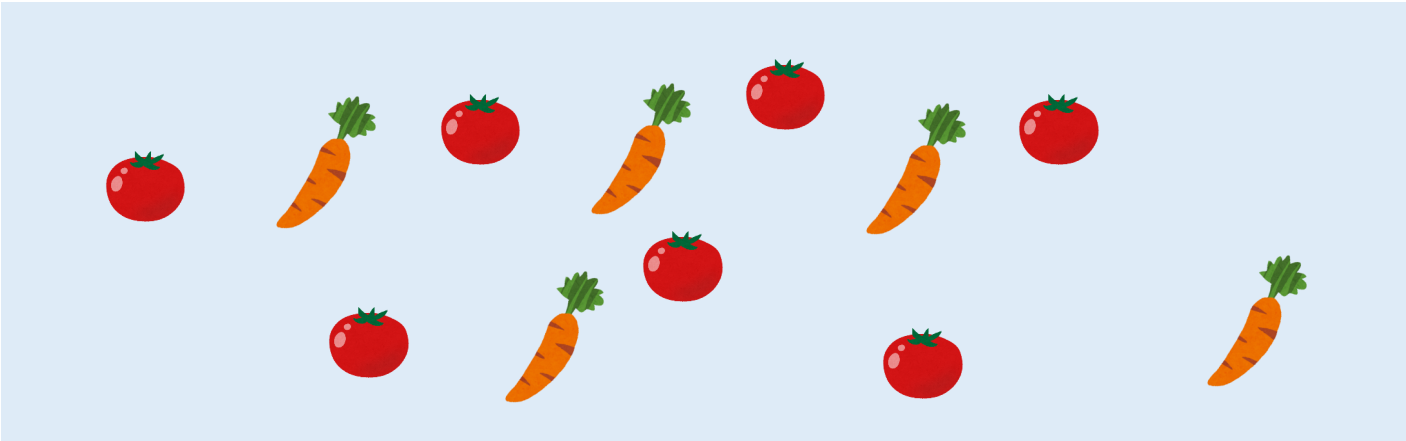

しき

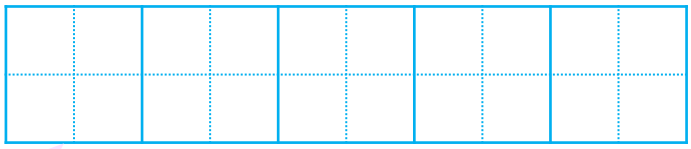

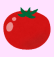 のかず

こたえ　　こ



すらすらぷりんと

# のこりは いくつ 7

◎ それぞれの かずと ちがい

6

日にち：　　月　　日

名まえ

1 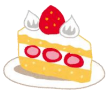 と 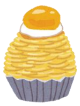 の かずの ちがいは なんこですか。

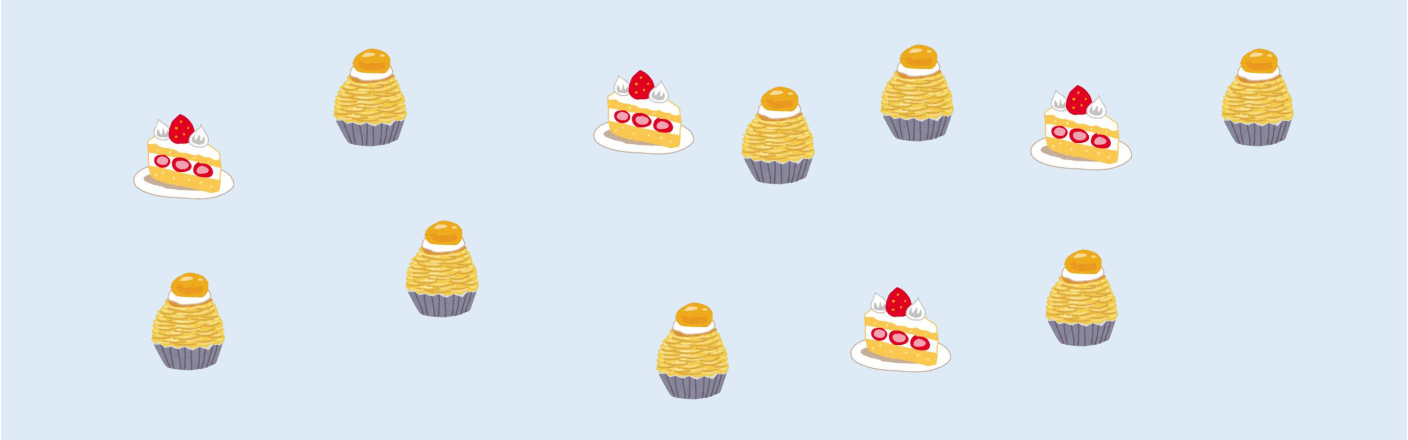

（うすい じは なぞりましょう。）

しき

| 8 | − | 4 | ＝ | 4 |
|---|---|---|---|---|

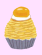 のかず

こたえ 4 こ

2 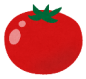 と 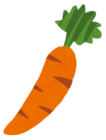 の かずの ちがいは なんこですか。

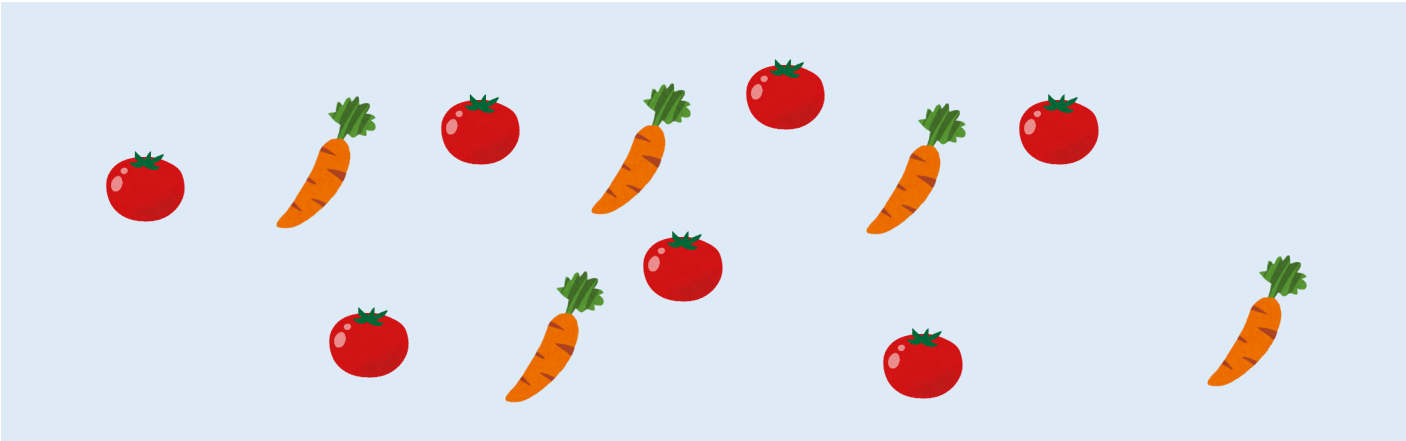

しき

| 7 | − | 5 | ＝ | 2 |
|---|---|---|---|---|

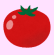 のかず

こたえ 2 こ



すらすらぷりんと