



どちらがおおい！

◎ みずがおおくはいる
コップはどちら？





日にち： 月 日

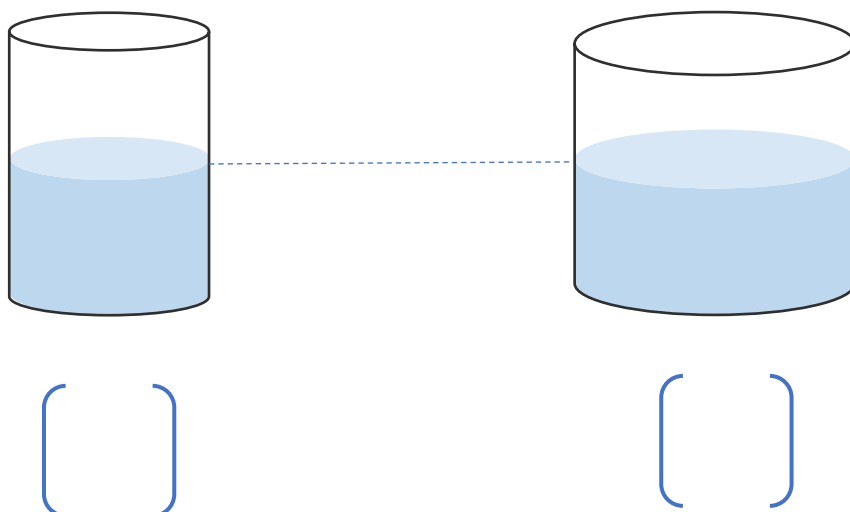
名まえ _____

・ みずがおおくはいるほうに○をかきましょう。

①



②





どちらがおおい!

◎ みずがおおくはいる
コップはどちら?





日にち： 月 日

名まえ _____

・ みずがおおくはいるほうに○をかきましょう。

①



②

