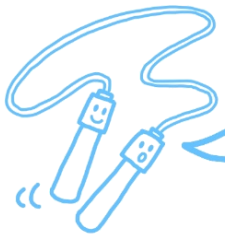

なかまづくりとかず 8

◎ あわせて６になるかず

7

日にち：　　月　　日

名まえ

・いくつでしょう。□にすうじをかきましょう。

①

6

1 □

○○○○○○

③

6

3 □

○○○○○○

②

6

□ 1

○○○○○○

④

6

□ 4

○○○○○○

すらすらぷりんと

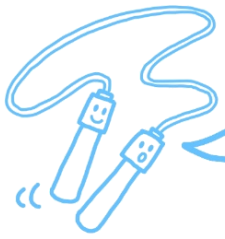

なかまづくりとかず 8

◎ あわせて６になるかず

7

日にち：　　月　　日

名まえ

・いくつでしょう。□にすうじをかきましょう。

①

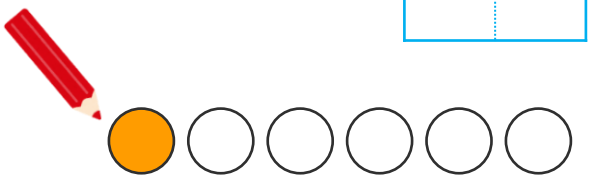

6

1　5

③

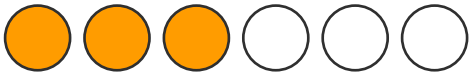

6

3　3

②

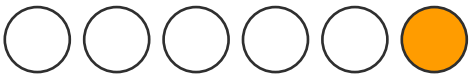

6

5　1

④

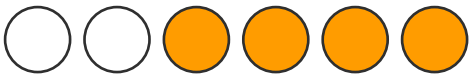

6

2　4

すらすらぷりんと