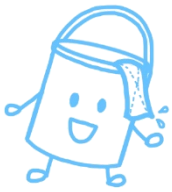

のこりは いくつ 7

◎ それぞれの かずと ちがい

8

日にち：　　月　　日

名まえ

1 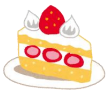 と 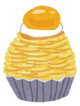 の かずの ちがいは なんこですか。

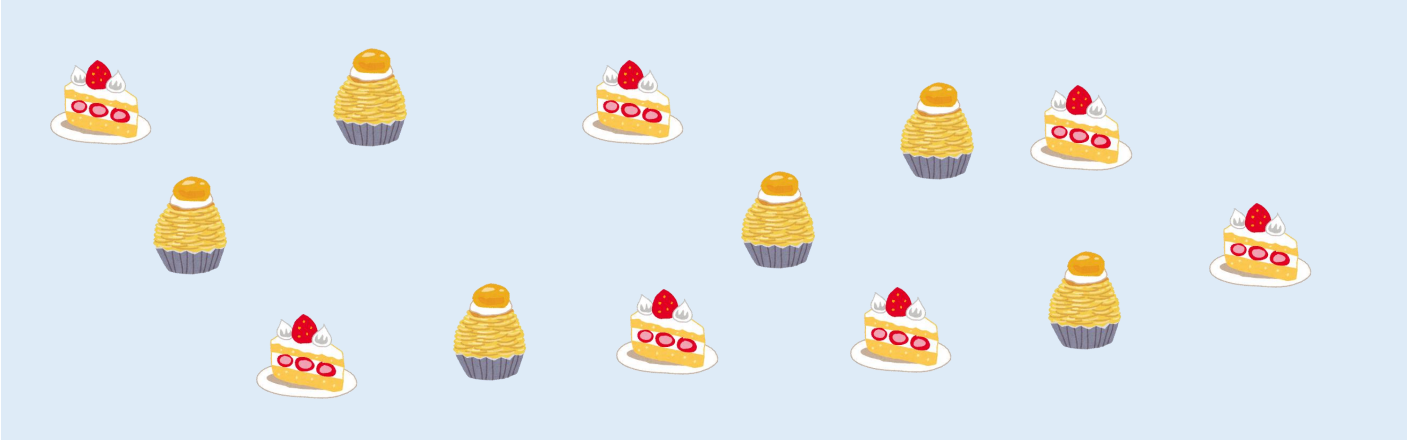

しき

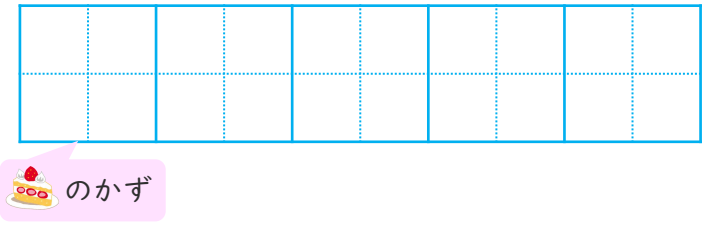

こたえ　　こ

2 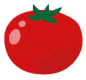 と 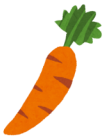 の かずの ちがいは なんこですか。

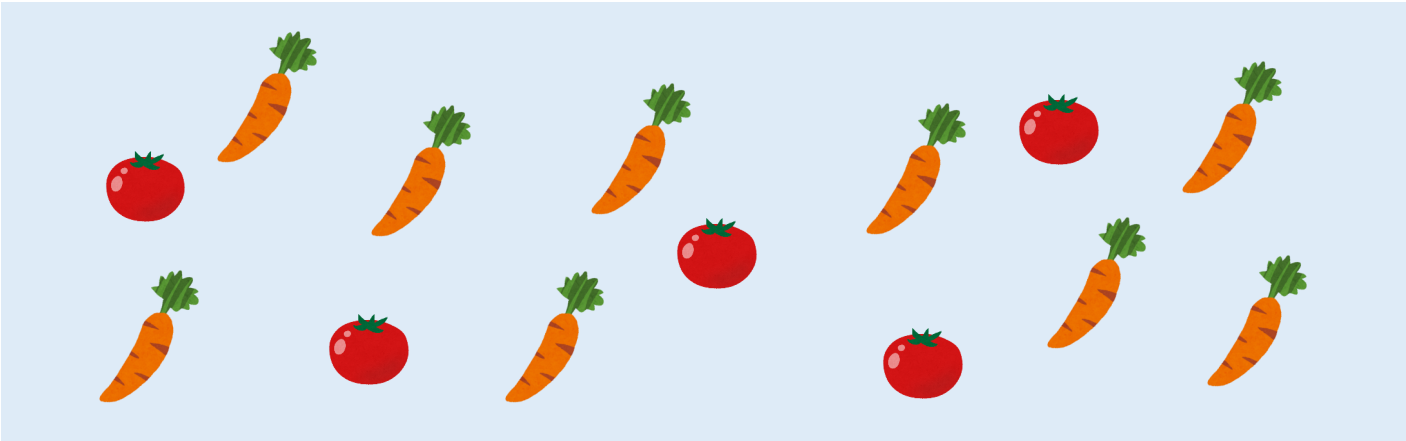

しき

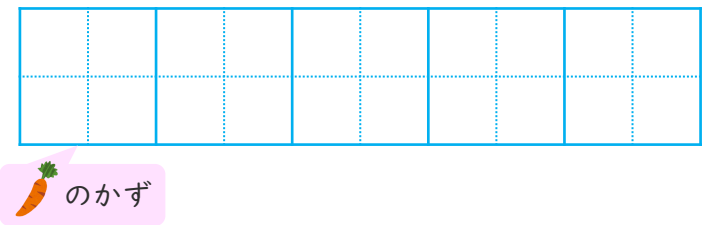

こたえ　　こ

すらすらぷりんと

のこりは いくつ 7

◎ それぞれの かずと ちがい

8

日にち：　　月　　日

名まえ

1 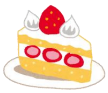 と 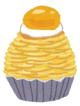 の かずの ちがいは なんこですか。

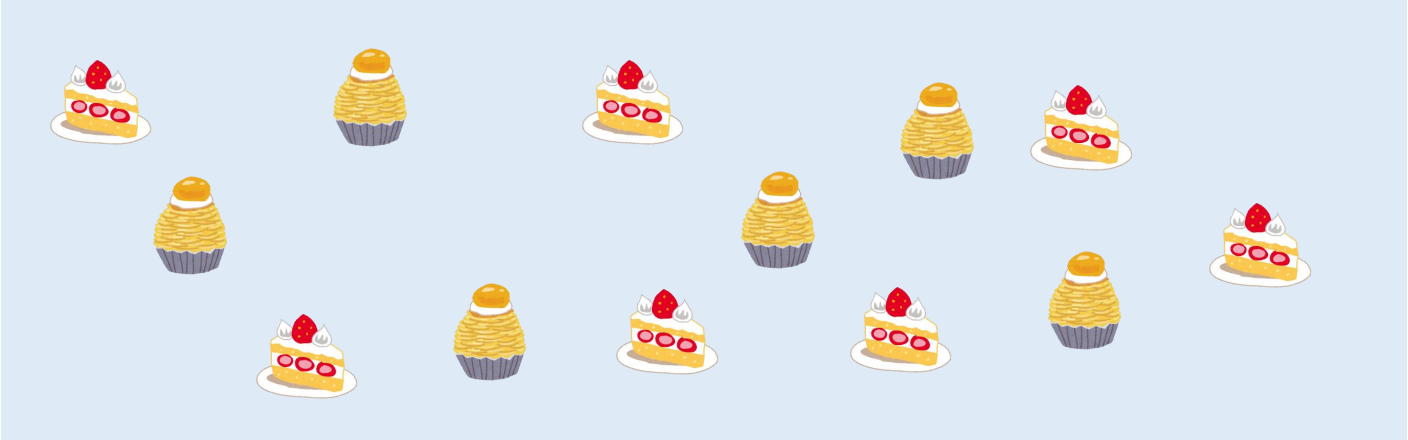

しき　7 − 6 ＝ 1

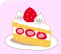 のかず

こたえ　1　こ

2 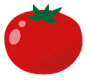 と 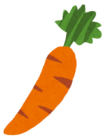 の かずの ちがいは なんこですか。

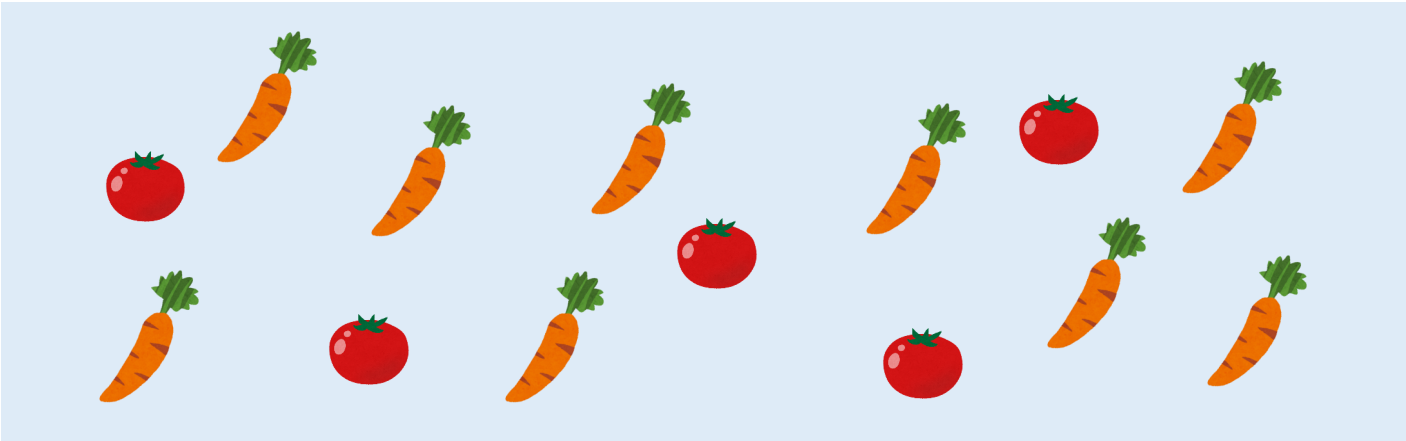

しき　9 − 5 ＝ 4

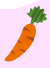 のかず

こたえ　4　こ

すらすらぷりんと