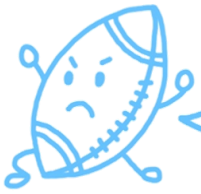

グラフとひょう！ 1

◎ どうぶつの数を ひょうにしよう

日にち：　　月　　日

名まえ

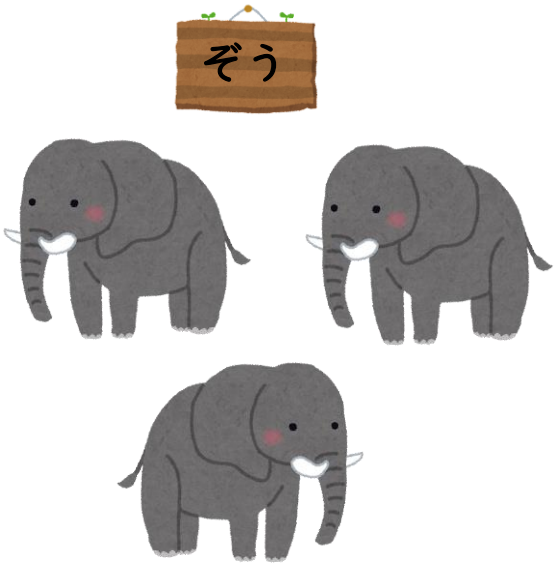

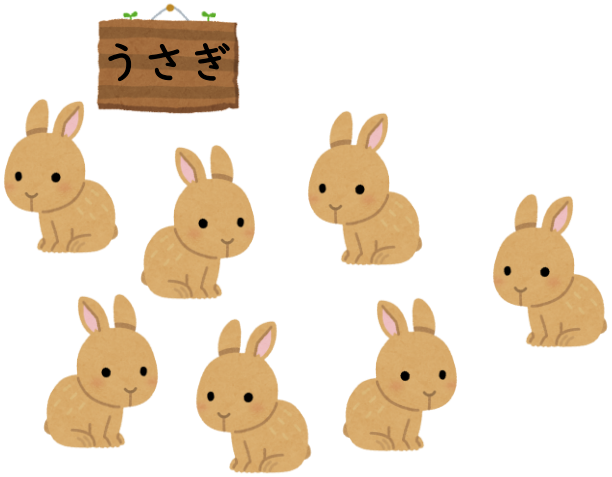

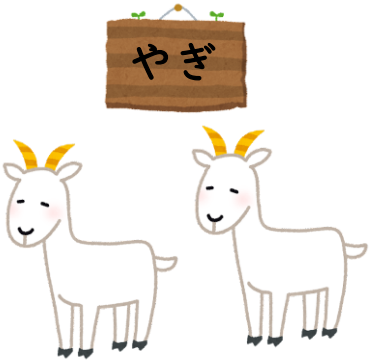

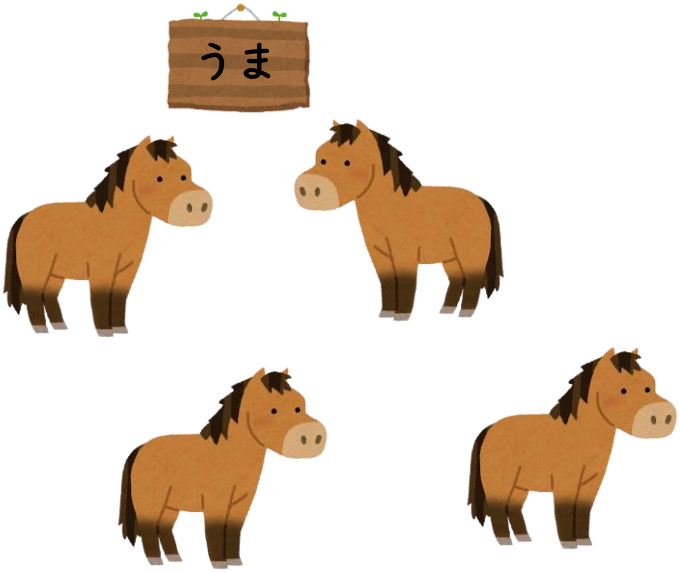

・ どうぶつの 数を ひょうに 書きましょう。(うすい字は なぞりましょう。)

どうぶつの 数

どうぶつ	ぞう	うさぎ	やぎ	うま
数	3			

すらすらぷりんと

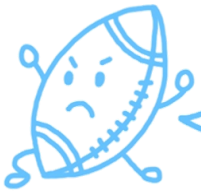

グラフとひょう！ 2

◎ どうぶつの数を ひょうにしよう

日にち：　　月　　日

名まえ

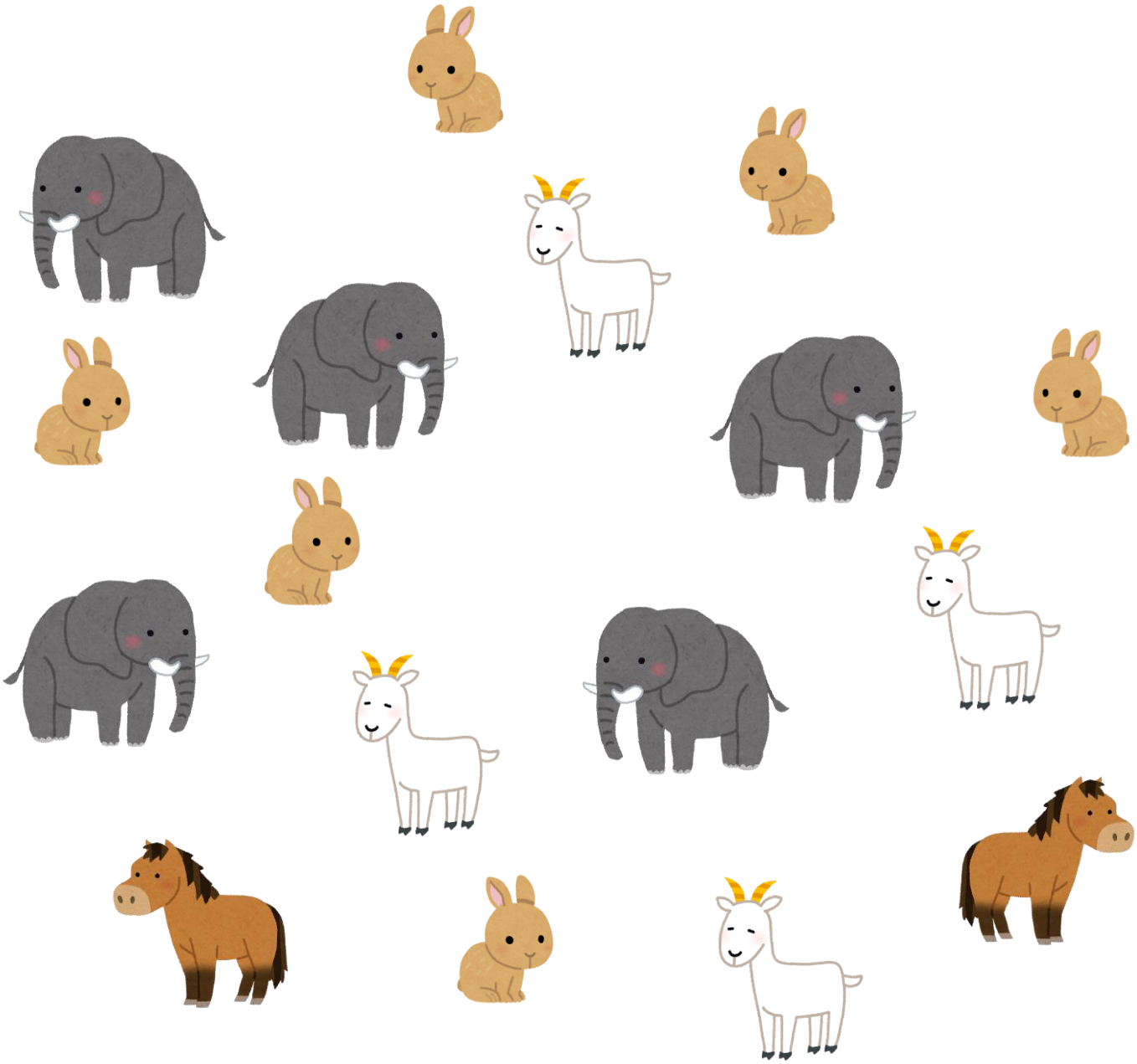

・どうぶつの 数を ひょうに 書きましょう。(うすい字は なぞりましょう。)

どうぶつの 数

どうぶつ	ぞう	うさぎ	やぎ	うま
数	5			

すらすらぷりんと

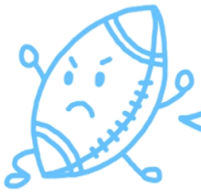

グラフとひょう！ 3

◎ どうぶつの数を ひょうにしよう

日にち：　　月　　日

名まえ

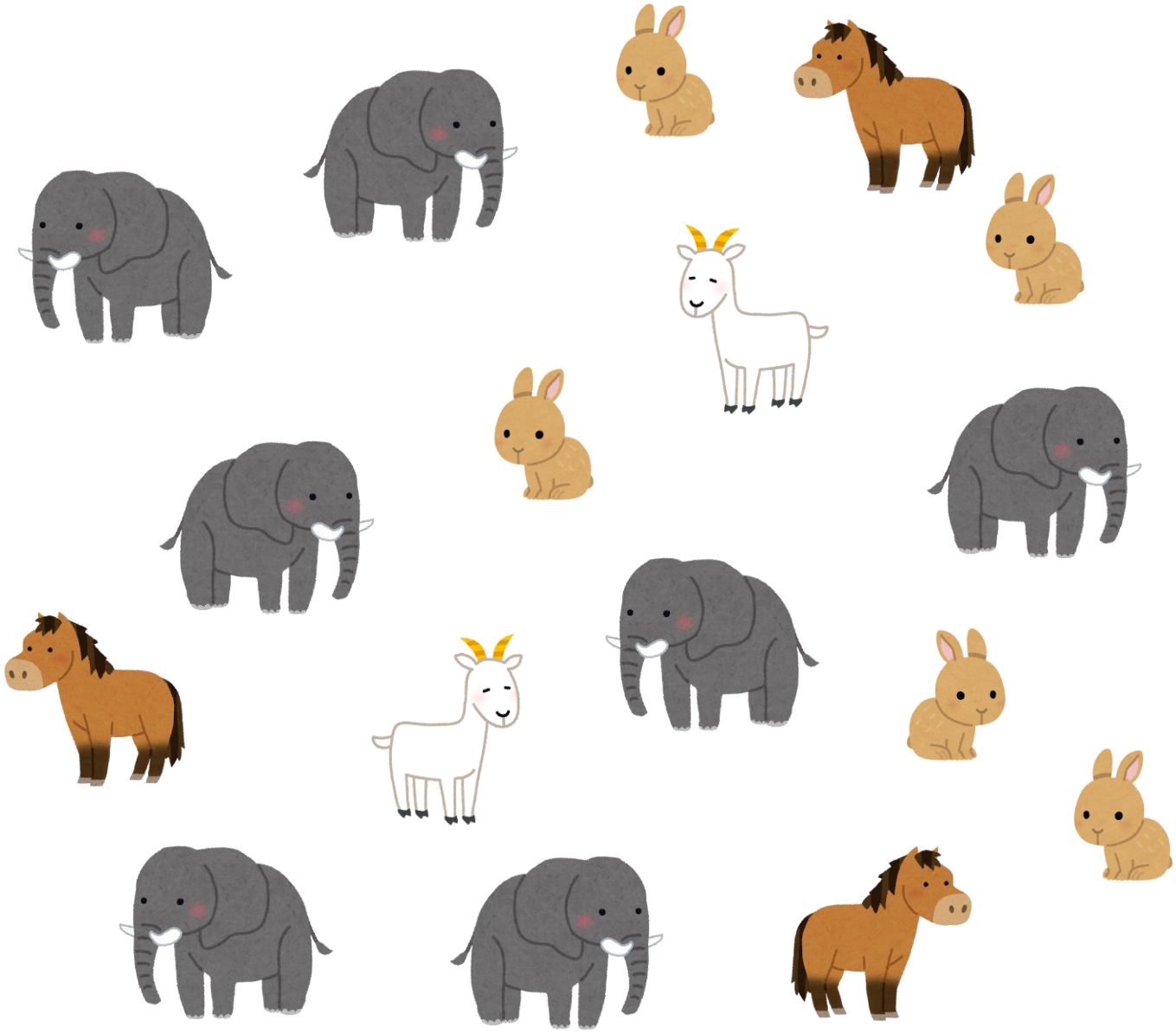

・どうぶつの 数を ひょうに 書きましょう。

どうぶつの 数

どうぶつ	ぞう	うさぎ	やぎ	うま
数				

すらすらぷりんと

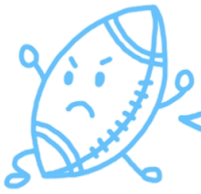

グラフとひょう！ 4

◎ どうぶつの数を ひょうにしよう

日にち：　　月　　日

名まえ

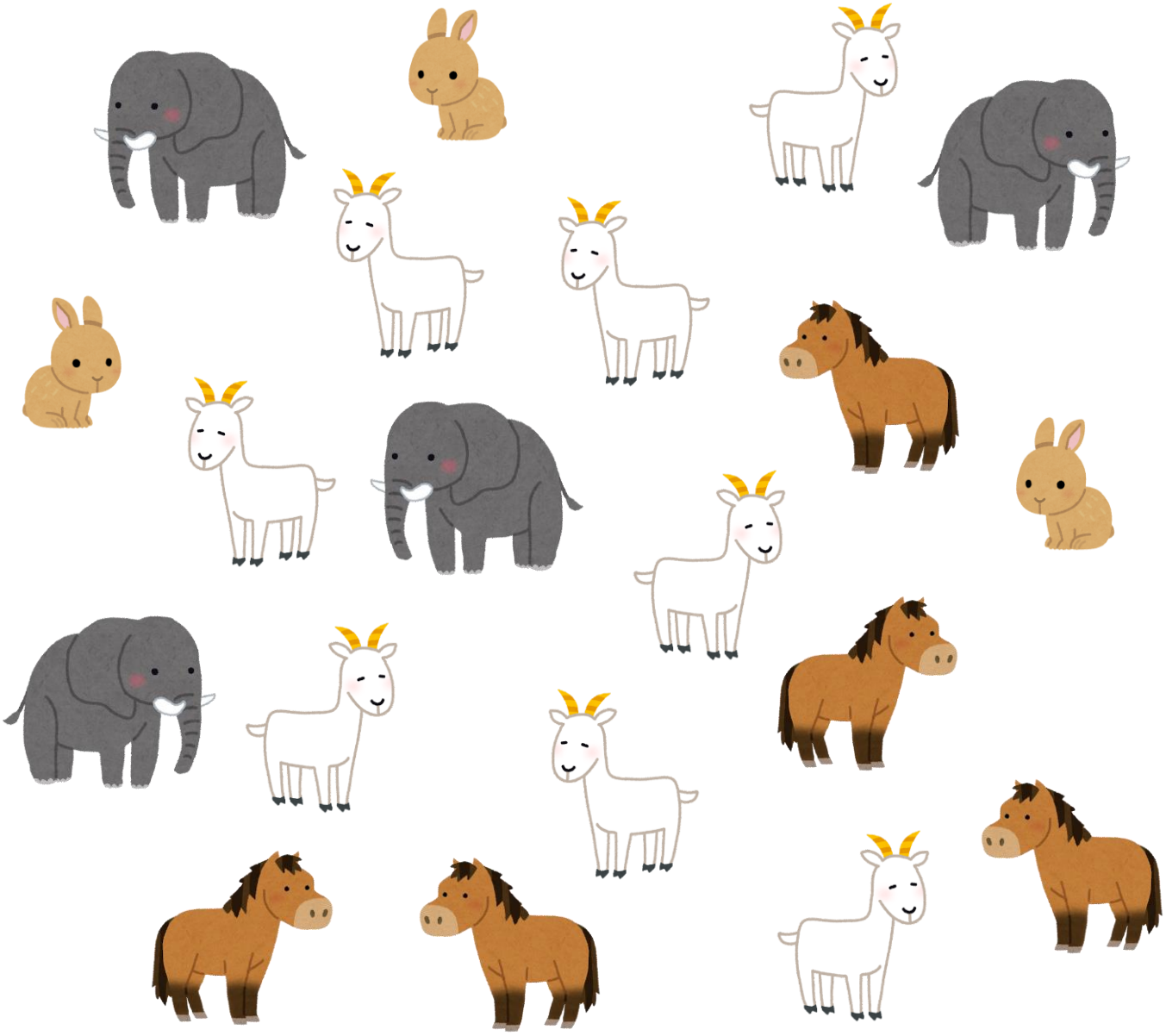

・どうぶつの 数を ひょうに 書きましょう。

どうぶつの 数

どうぶつ	ぞう	うさぎ	やぎ	うま
数				

すらすらぷりんと

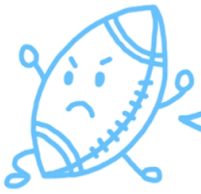

グラフとひょう！ 1

◎ どうぶつの数を ひょうにしよう

日にち：　　月　　日

名まえ

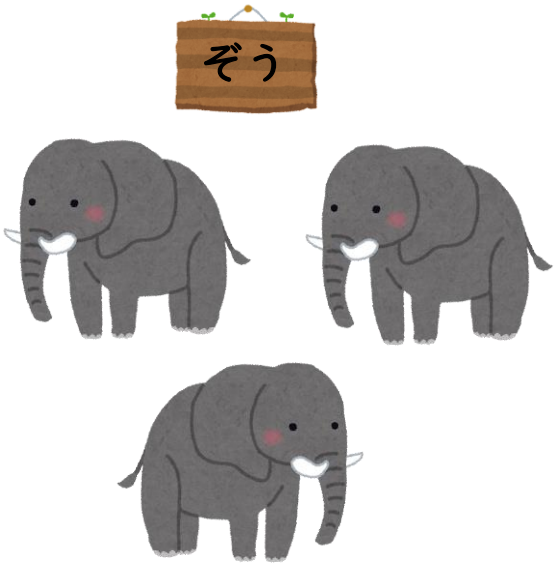

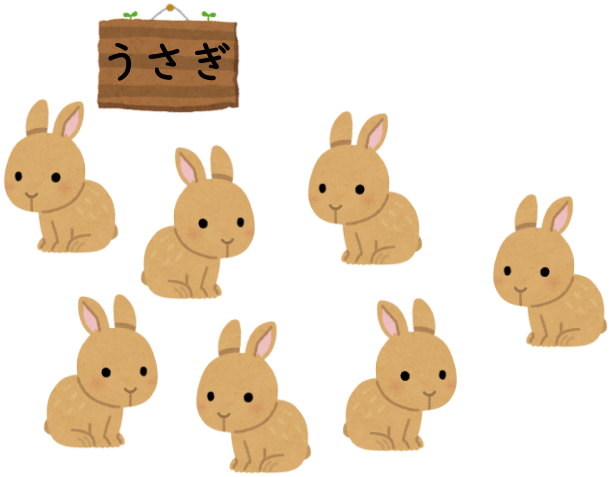

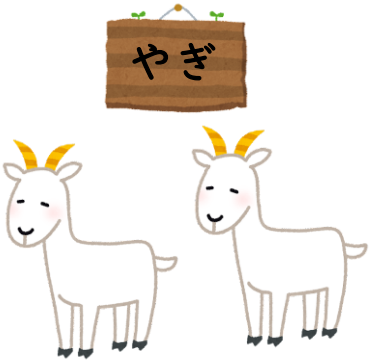

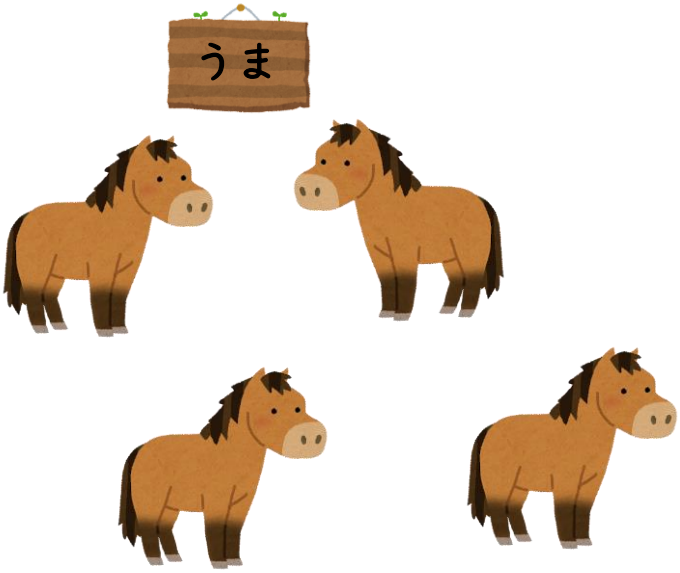

・ どうぶつの 数を ひょうに 書きましょう。(うすい字は なぞりましょう。)

どうぶつの 数

どうぶつ	ぞう	うさぎ	やぎ	うま
数	3	7	2	4

すらすらぷりんと

グラフとひょう！ 2

◎ どうぶつの数を ひょうにしよう

日にち：　　月　　日

名まえ

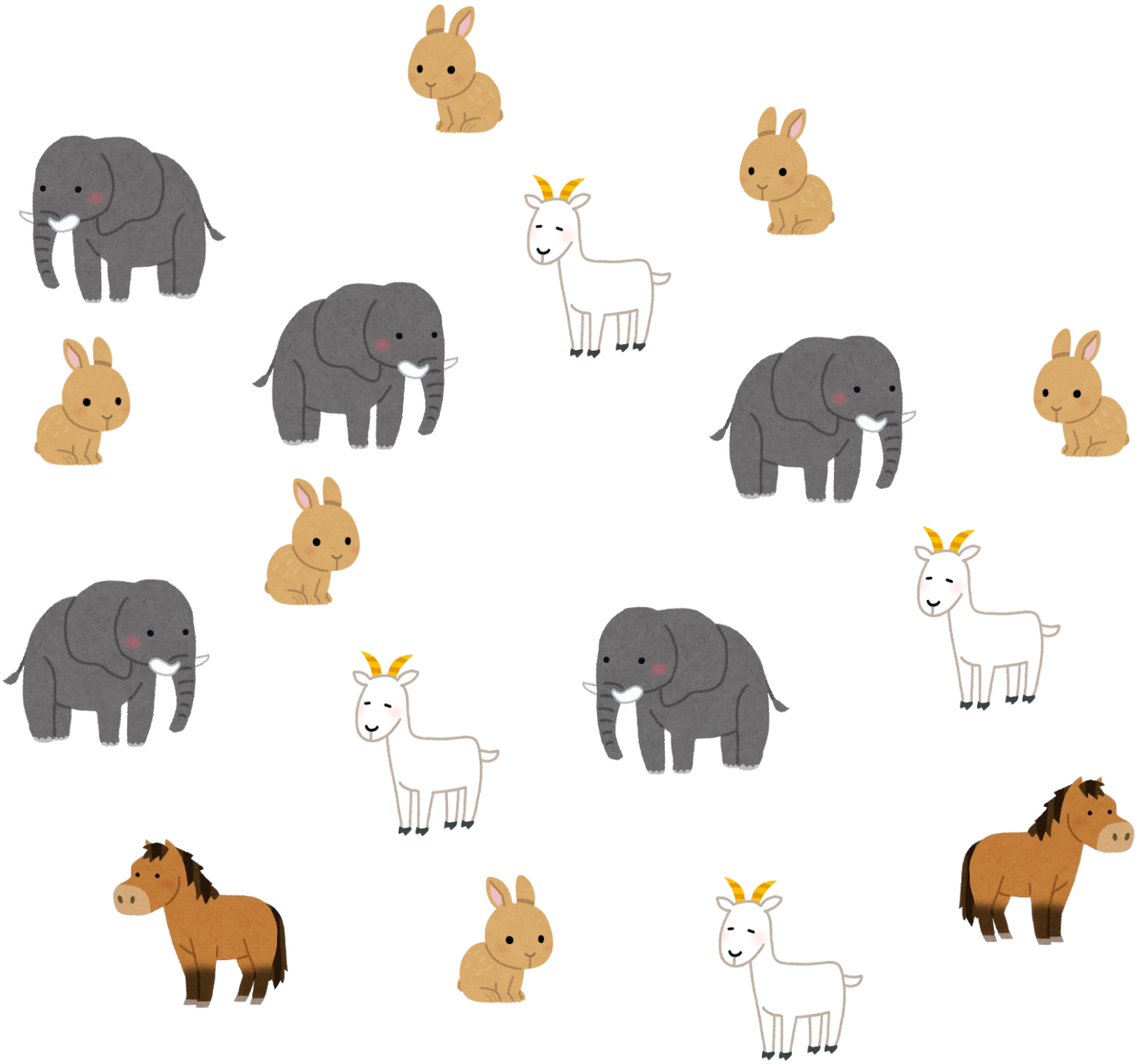

・ どうぶつの 数を ひょうに 書きましょう。(うすい字は なぞりましょう。)

どうぶつの 数

どうぶつ	ぞう	うさぎ	やぎ	うま
数	5	6	4	2

すらすらぷりんと

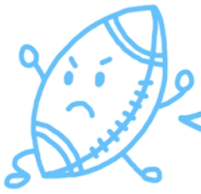

グラフとひょう！ 3

◎ どうぶつの数を ひょうにしよう

日にち：　　月　　日

名まえ

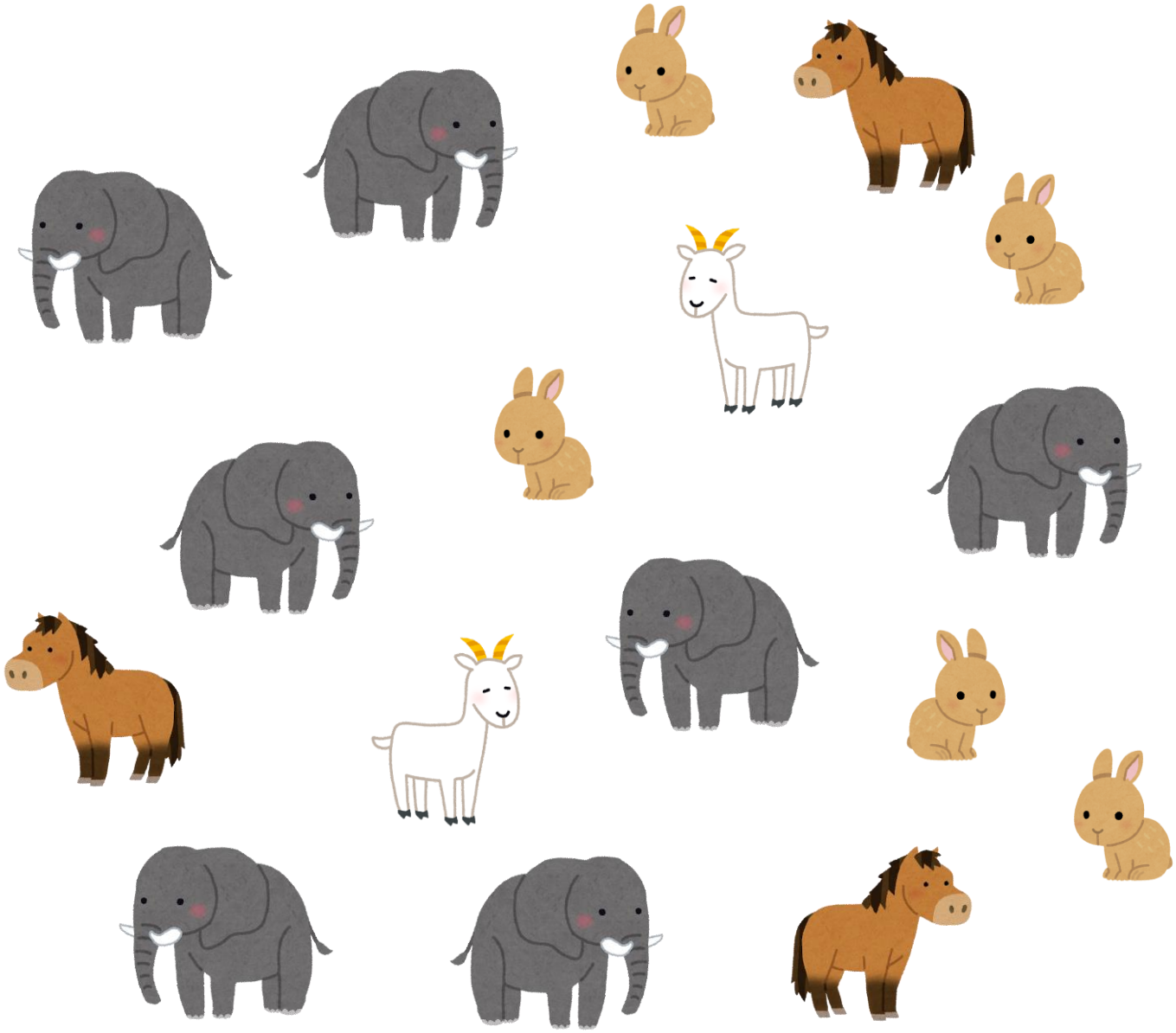

・ どうぶつの 数を ひょうに 書きましょう。

どうぶつの 数

どうぶつ	ぞう	うさぎ	やぎ	うま
数	7	5	2	3

すらすらぷりんと

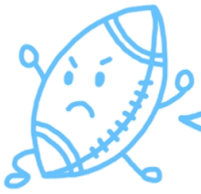

グラフとひょう！ 4

◎ どうぶつの数を ひょうにしよう

日にち：　　月　　日

名まえ

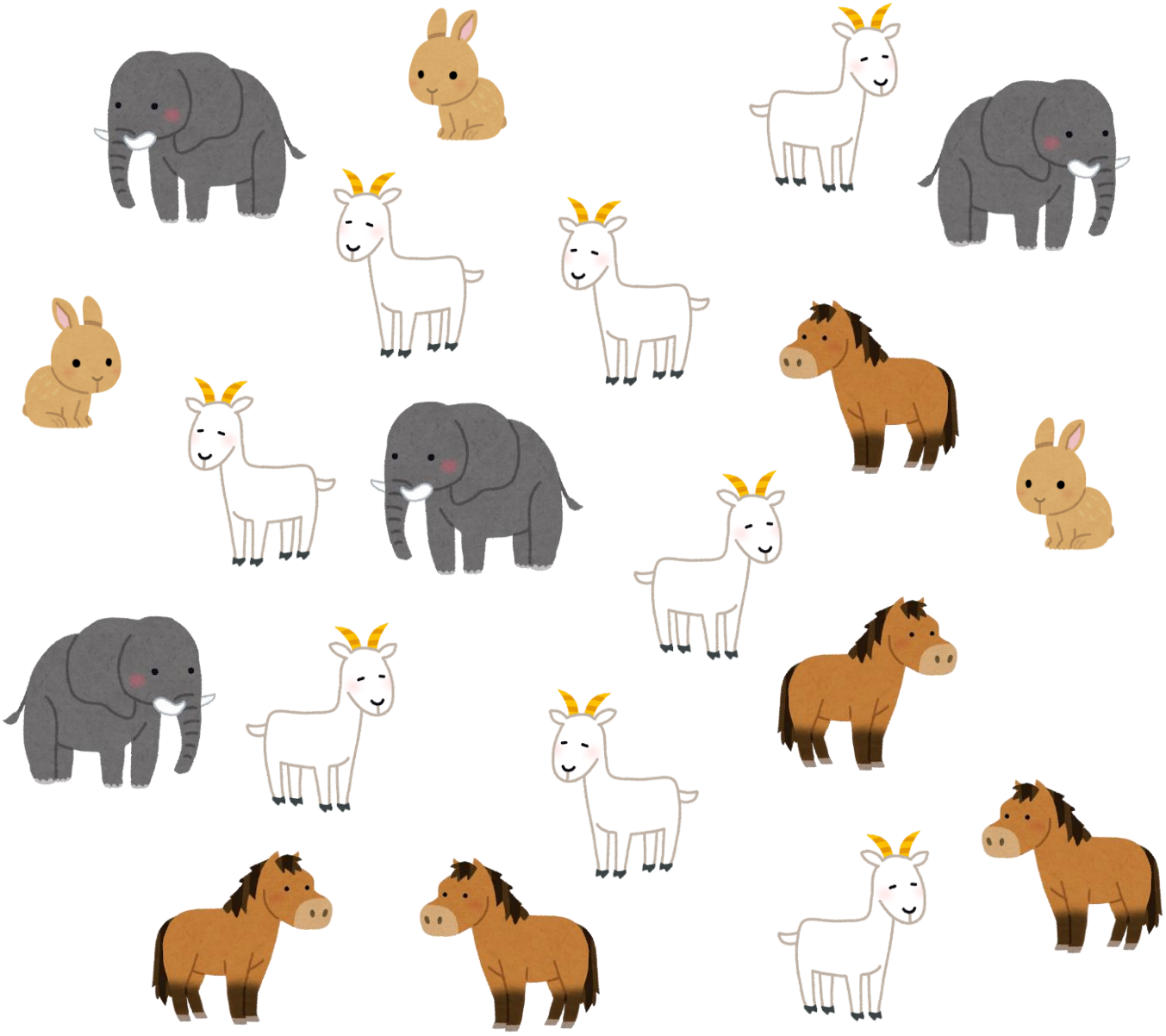

・ どうぶつの 数を ひょうに 書きましょう。

どうぶつの 数

どうぶつ	ぞう	うさぎ	やぎ	うま
数	4	3	8	5

すらすらぷりんと