長方形と正方形 2

◎ 三角じょうぎの直角の角はどれ？

1

日にち：　　月　　日

名まえ

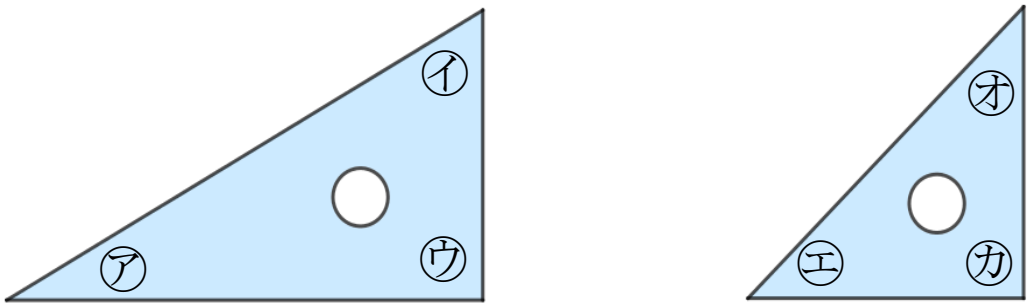

1 三角じょうぎの直角のかどはどこですか。
(うすい字はしっかりなぞりましょう。)

答え：　ウ，カ

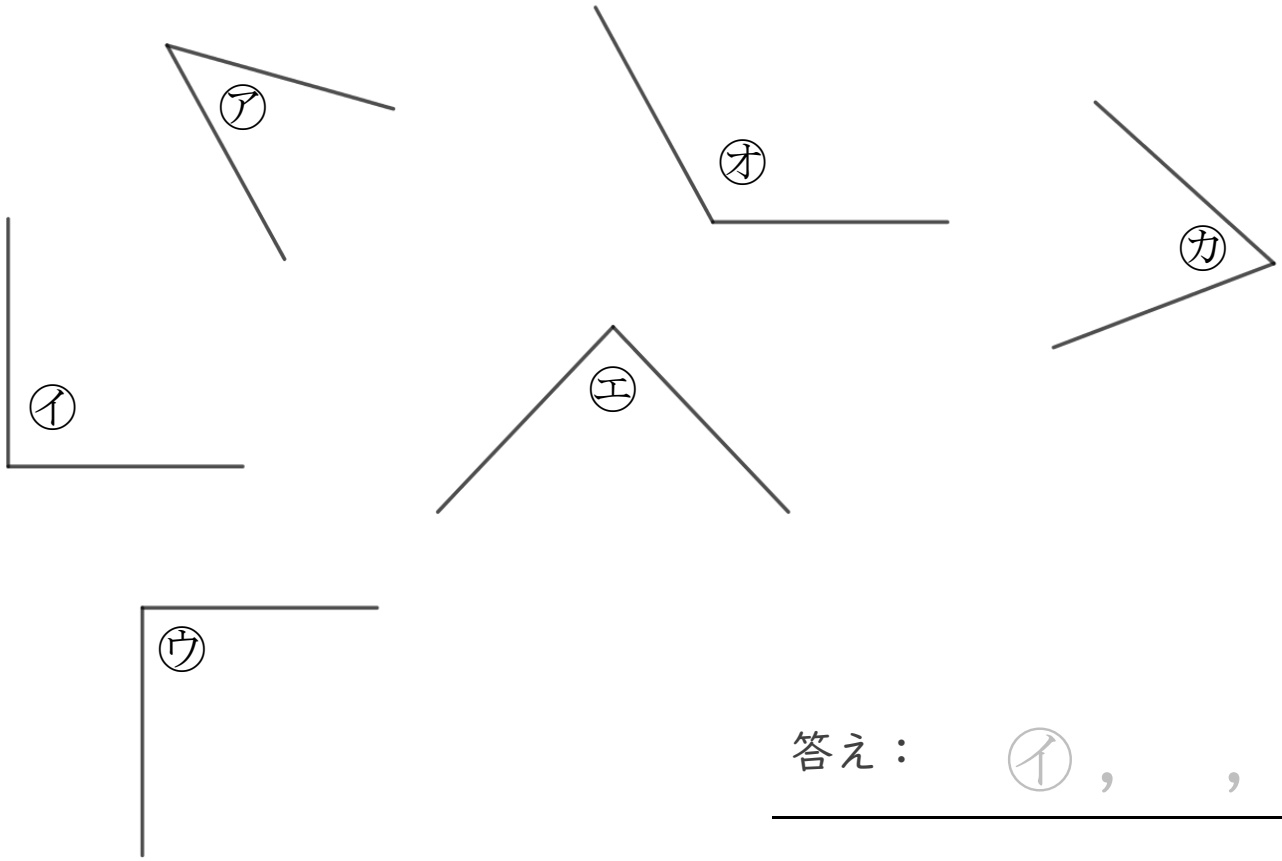

2 直角はどれですか。三角じょうぎをつかってぜんぶ見つけましょう。
(うすい字はしっかりなぞりましょう。)

答え：　イ，　，

すらすらぷりんと

長方形と正方形 2

◎ 三角じょうぎの直角の角はどれ？

2

日にち：　　月　　日

名まえ

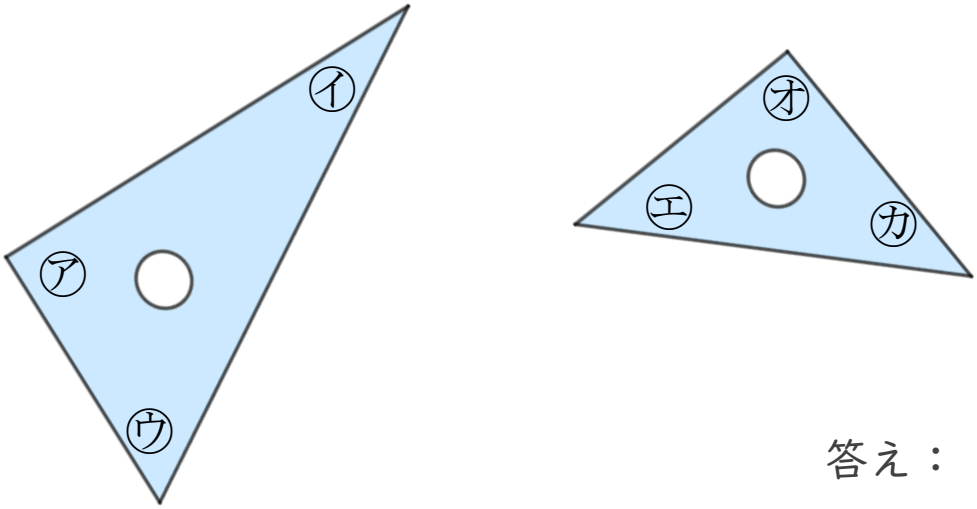

1 三角じょうぎの直角のかどはどこですか。
(うすい字はしっかりなぞりましょう。)

答え：　ア　，

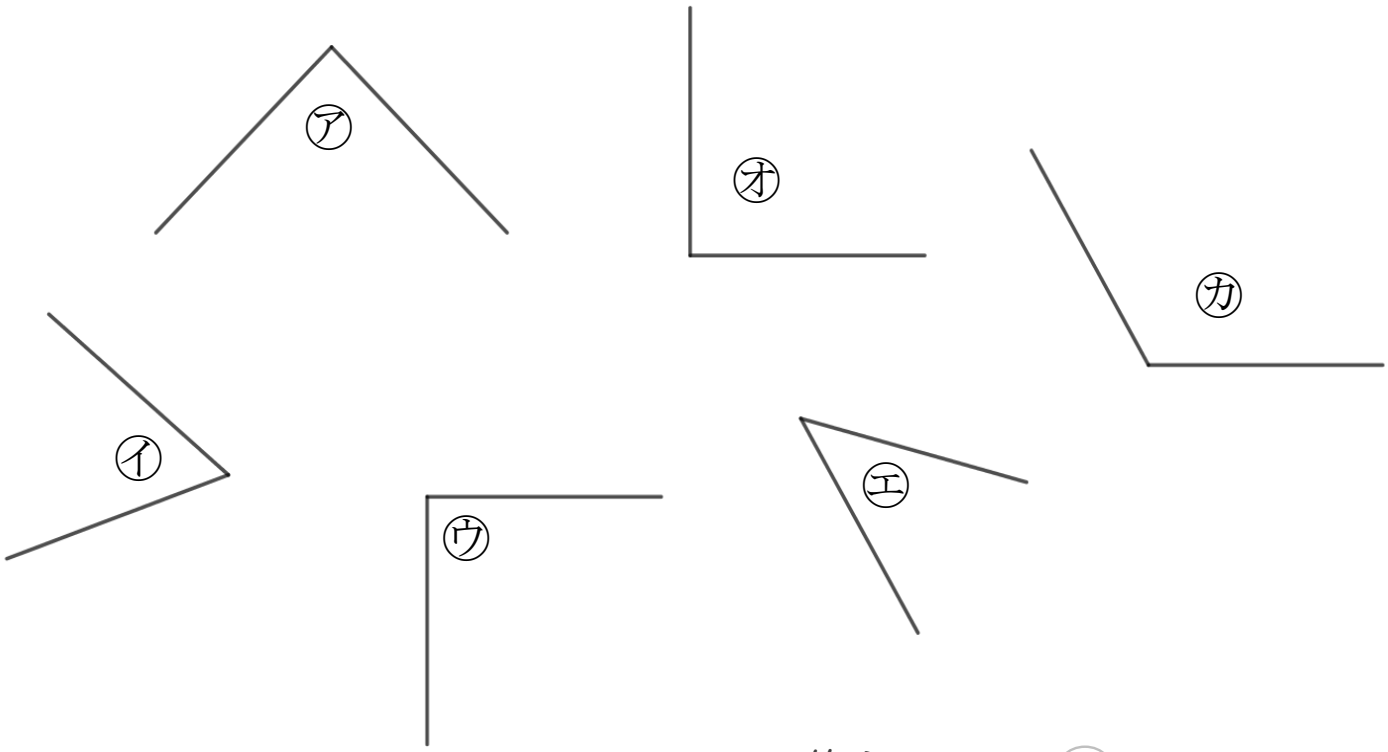

2 直角はどれですか。三角じょうぎをつかってぜんぶ見つけましょう。
(うすい字はしっかりなぞりましょう。)

答え：　イ　，　，

すらすらぷりんと

長方形と正方形 2

◎ 三角じょうぎの直角の角はどれ？

3

日にち：　　月　　日

名まえ

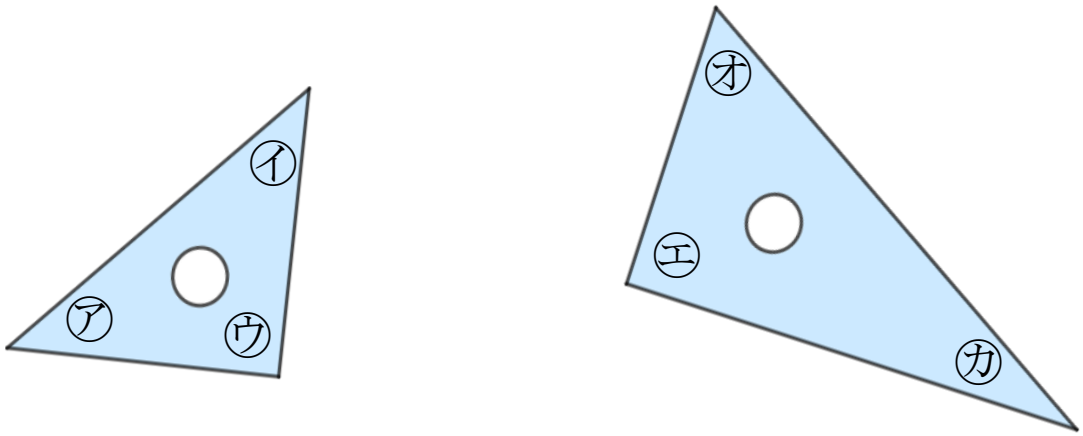

1 三角じょうぎの直角のかどはどこですか。
(うすい字はしっかりなぞりましょう。)

答え：　ウ　，

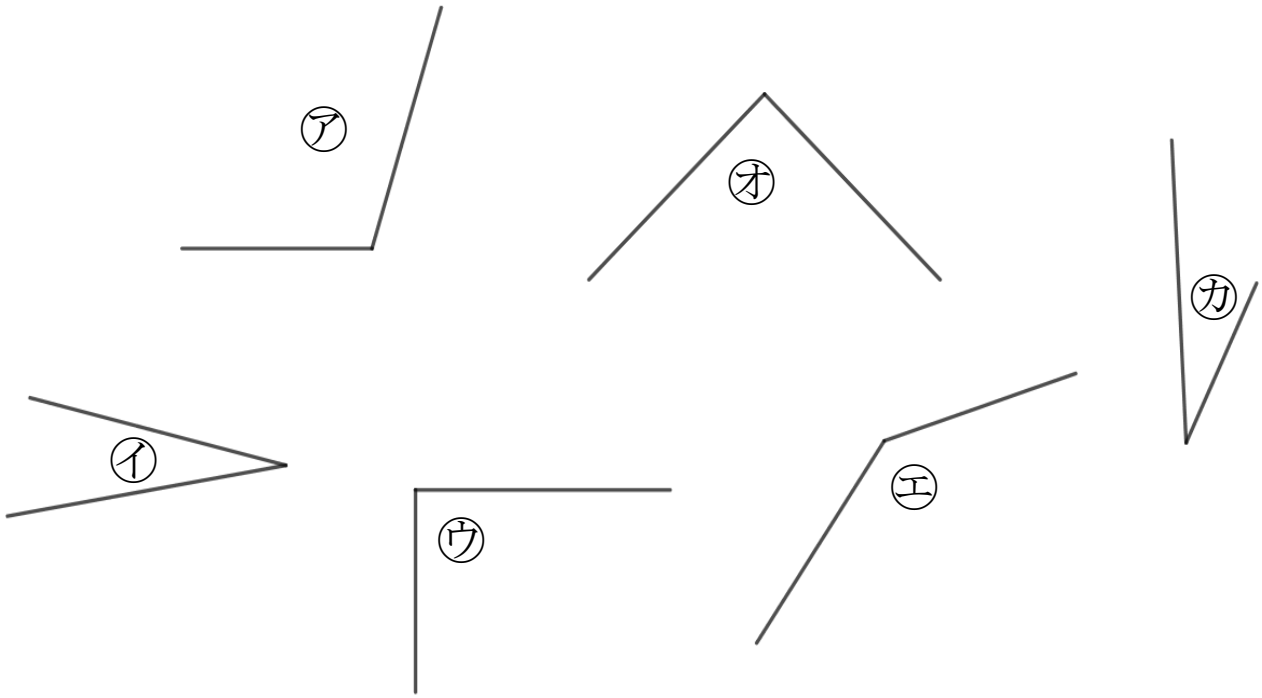

2 直角はどれですか。三角じょうぎをつかってぜんぶ見つけましょう。
(うすい字はしっかりなぞりましょう。)

答え：　ウ　，

すらすらぷりんと

長方形と正方形 2

◎ 三角じょうぎの直角の角はどれ？

4

日にち：　　月　　日

名まえ

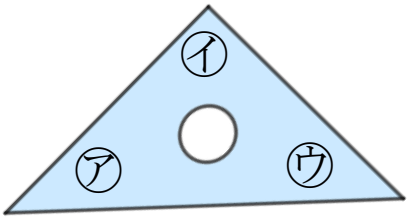

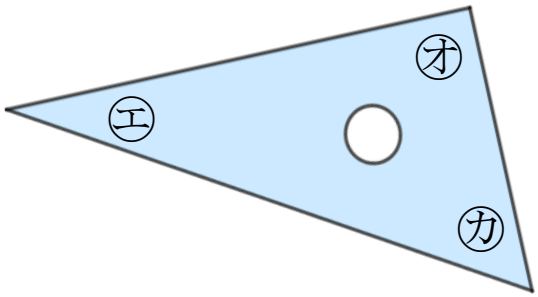

1 三角じょうぎの直角のかどはどこですか。

答え：

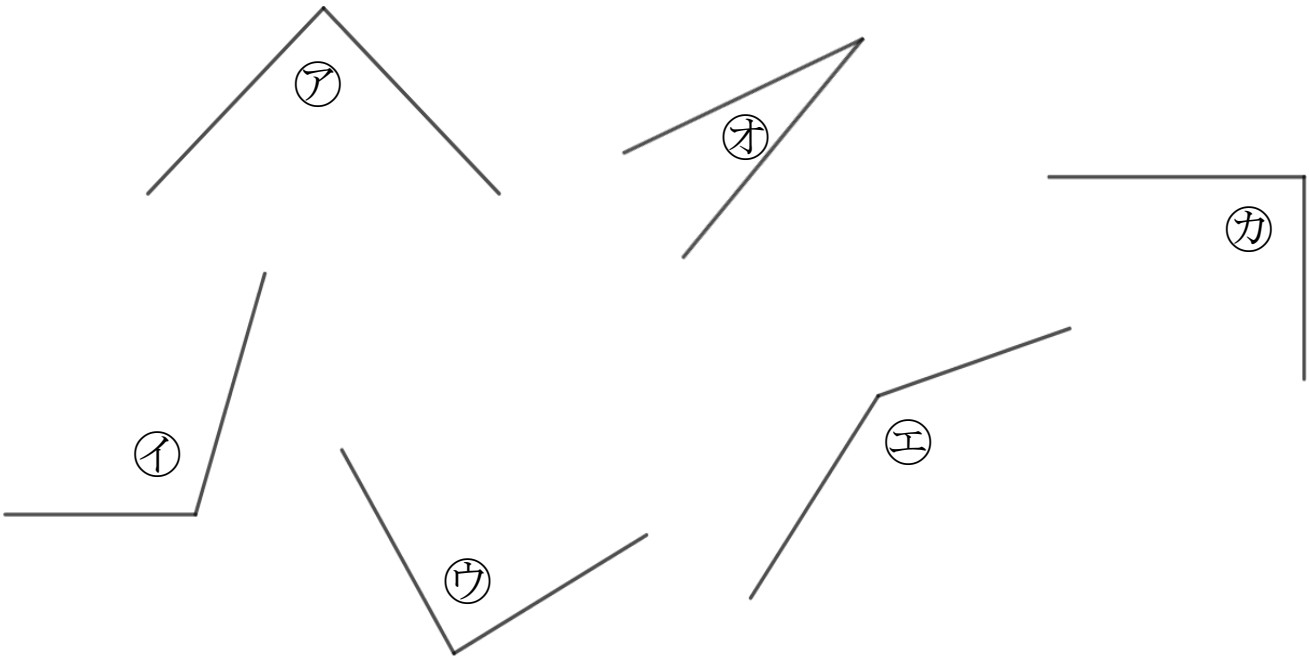

2 直角はどれですか。三角じょうぎをつかってぜんぶ見つけましょう。

答え：

すらすらぷりんと

長方形と正方形 2

◎ 三角じょうぎの直角の角はどれ？

5

日にち：　　月　　日

名まえ

・直角はどれですか。三角じょうぎをつかってぜんぶ見つけましょう。
（うすい字はしっかりなぞりましょう。）

①

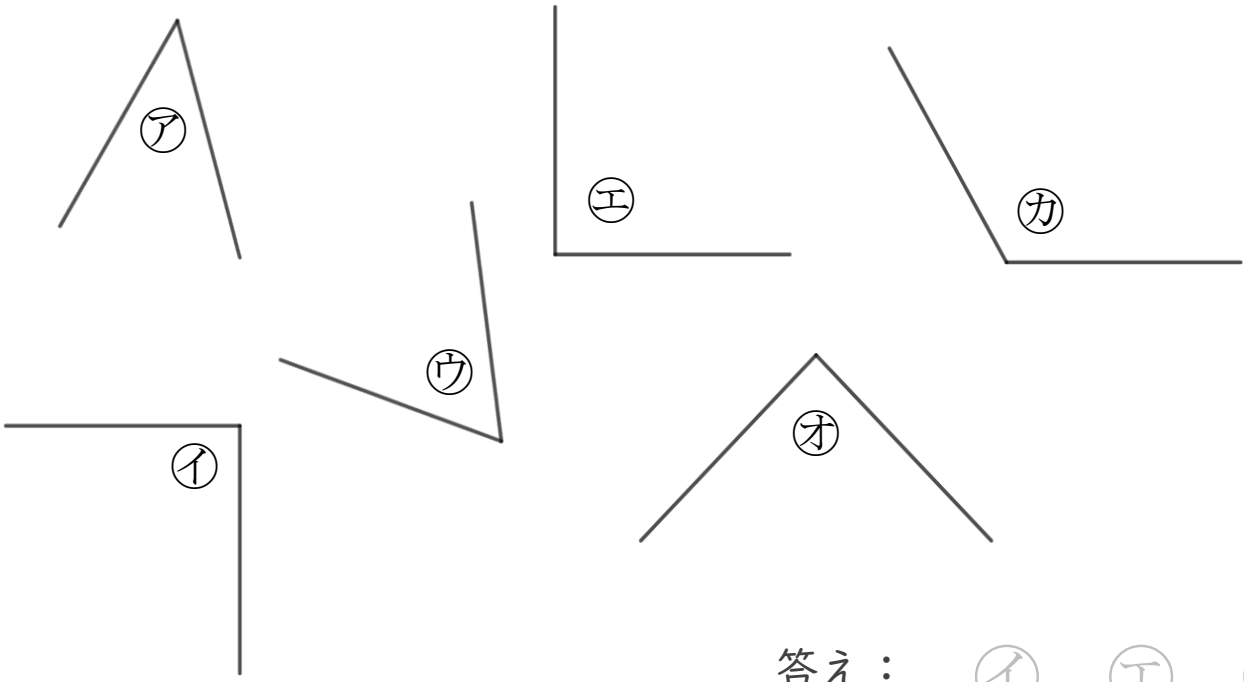

答え：　㋑，㋓，㋔

②

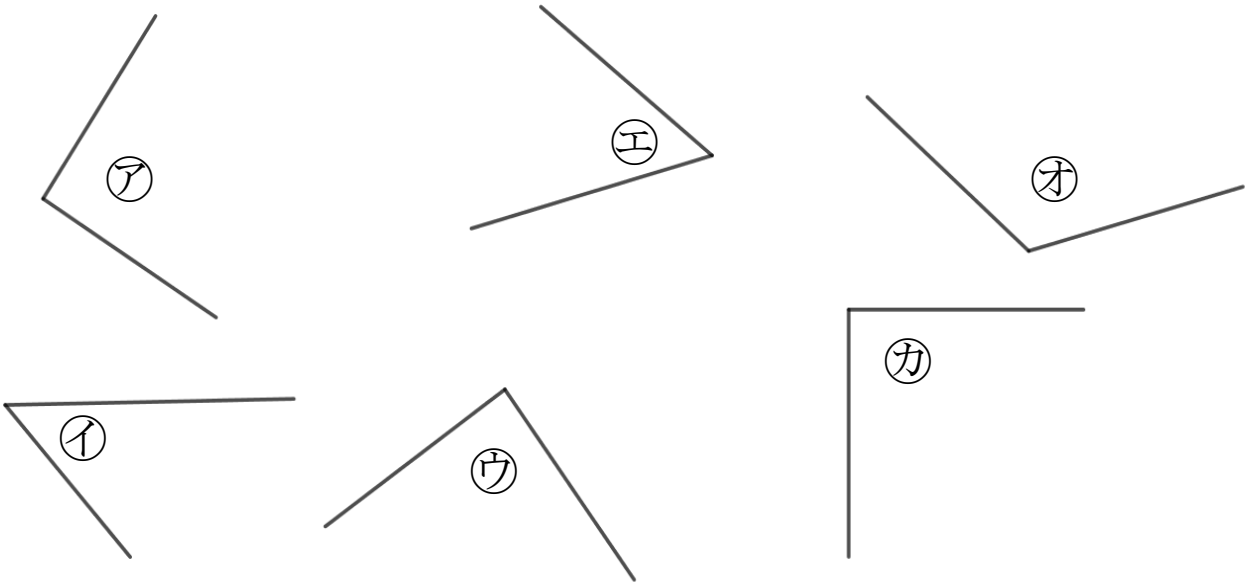

答え：　　，　　，

すらすらぷりんと

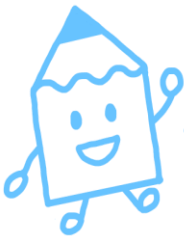

長方形と正方形 2

◎ 三角じょうぎの直角の角はどれ？

6

日にち：　　月　　日

名まえ

・直角はどれですか。三角じょうぎをつかってぜんぶ見つけましょう。
（うすい字はしっかりなぞりましょう。）

①

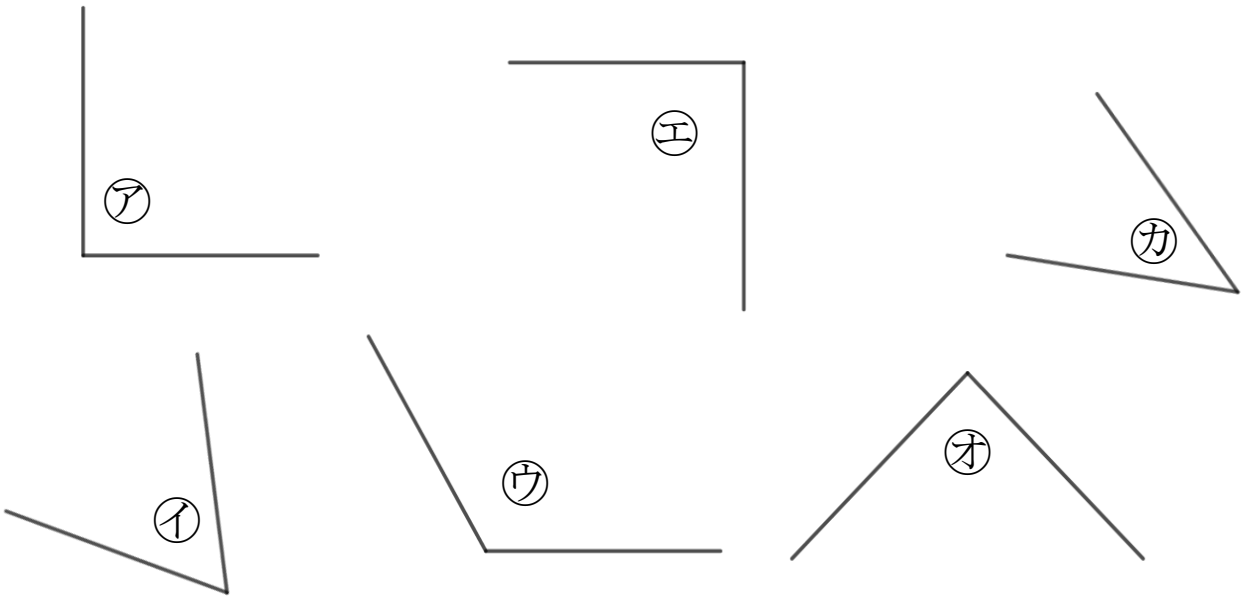

答え：　㋐，　，

②

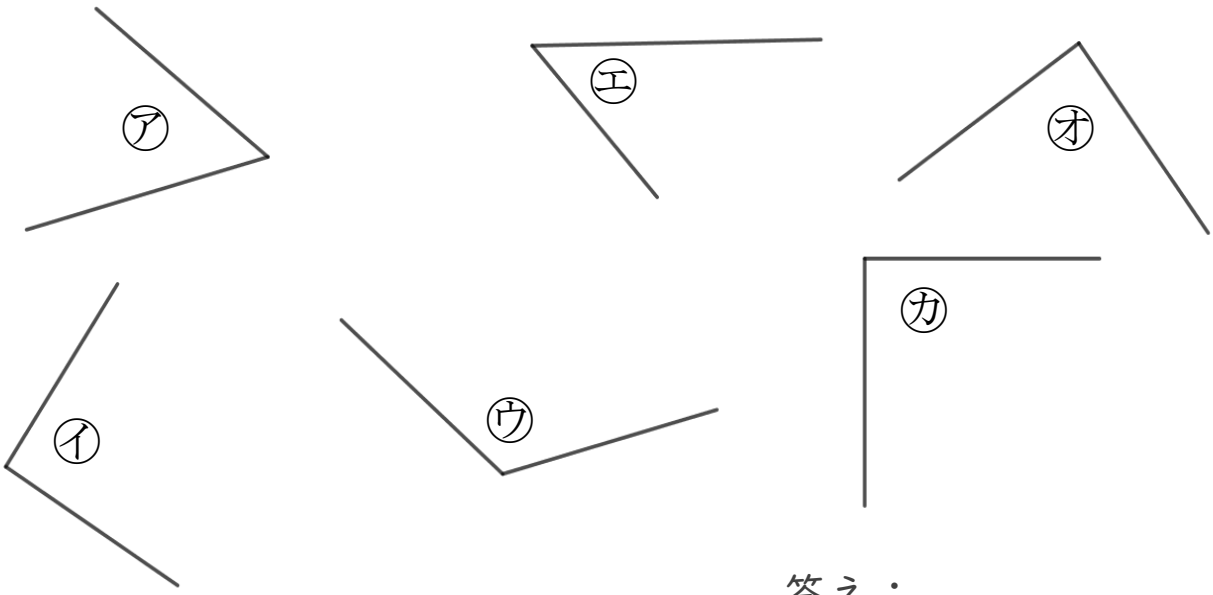

答え：　，　，

すらすらぷりんと

長方形と正方形 2

◎ 三角じょうぎの直角の角はどれ？

7

日にち：　　月　　日

名まえ

・直角はどれですか。三角じょうぎをつかってぜんぶ見つけましょう。

①

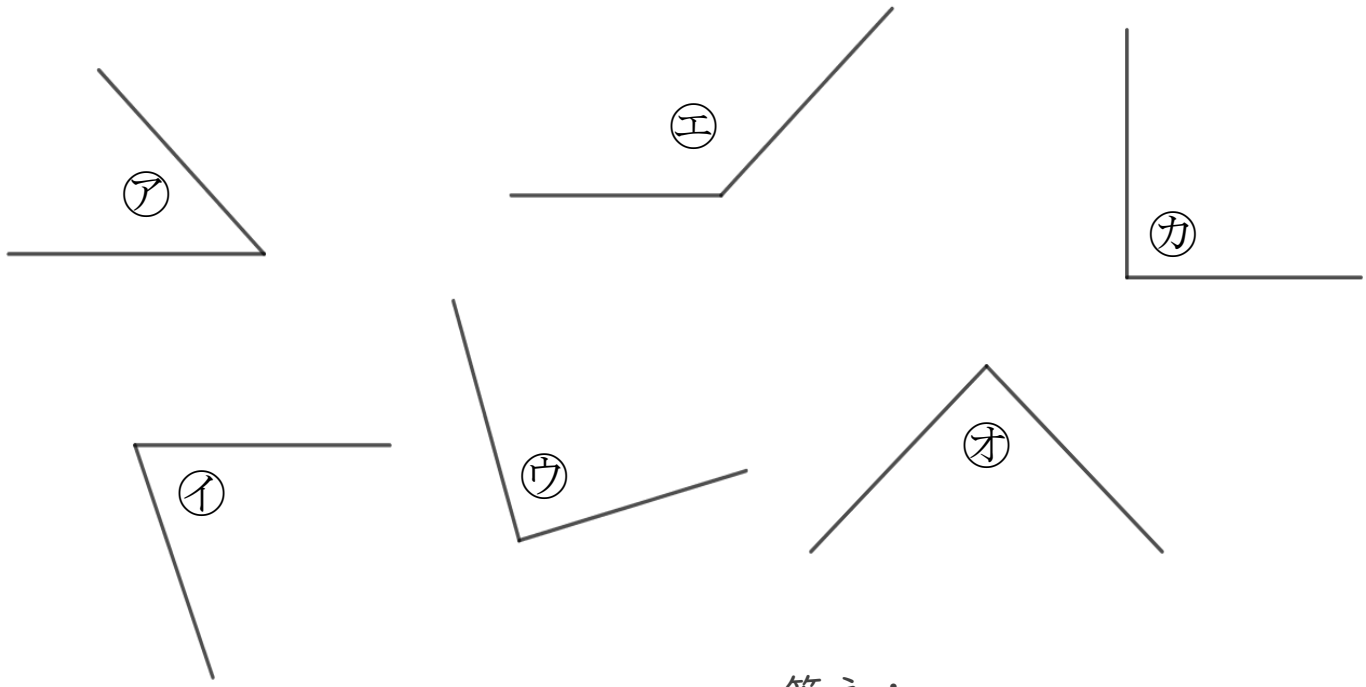

答え：

②

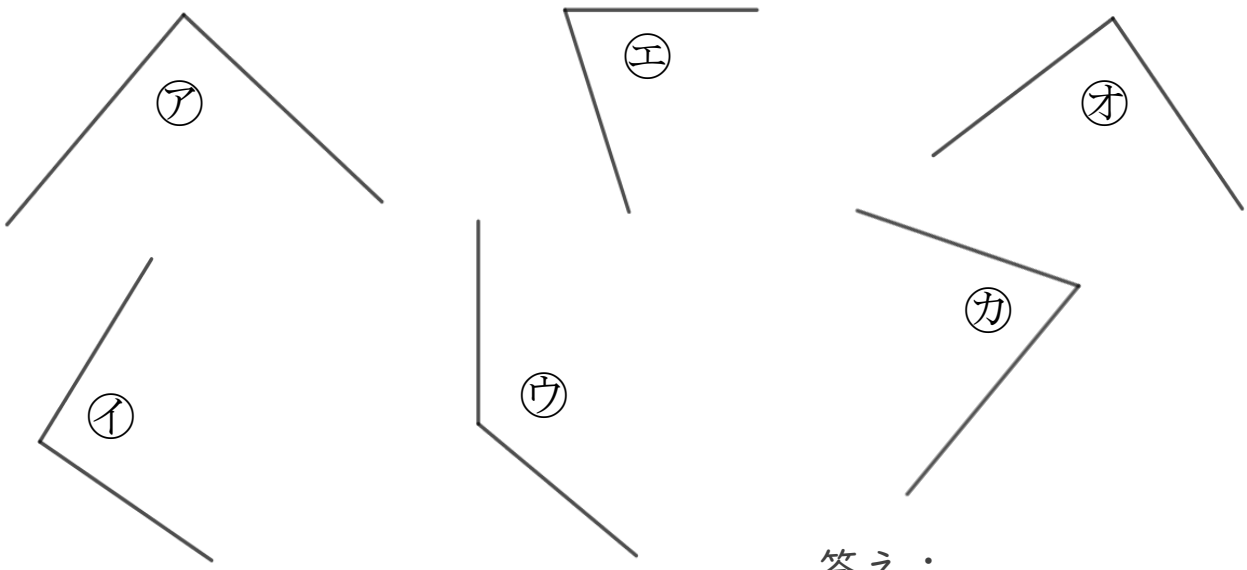

答え：

すらすらぷりんと

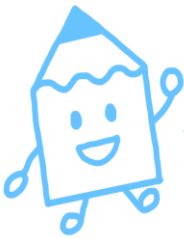

長方形と正方形 2

◎ 三角じょうぎの直角の角はどれ？

8

日にち：　　月　　日

名まえ

・直角はどれですか。三角じょうぎをつかってぜんぶ見つけましょう。

①

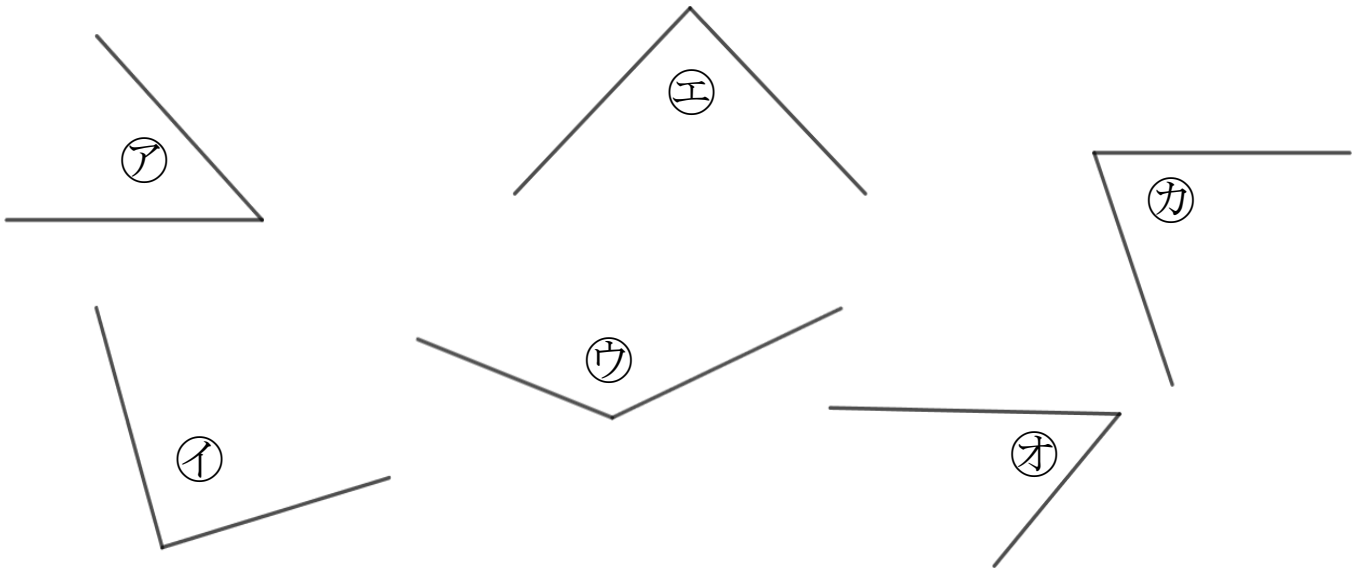

答え：

②

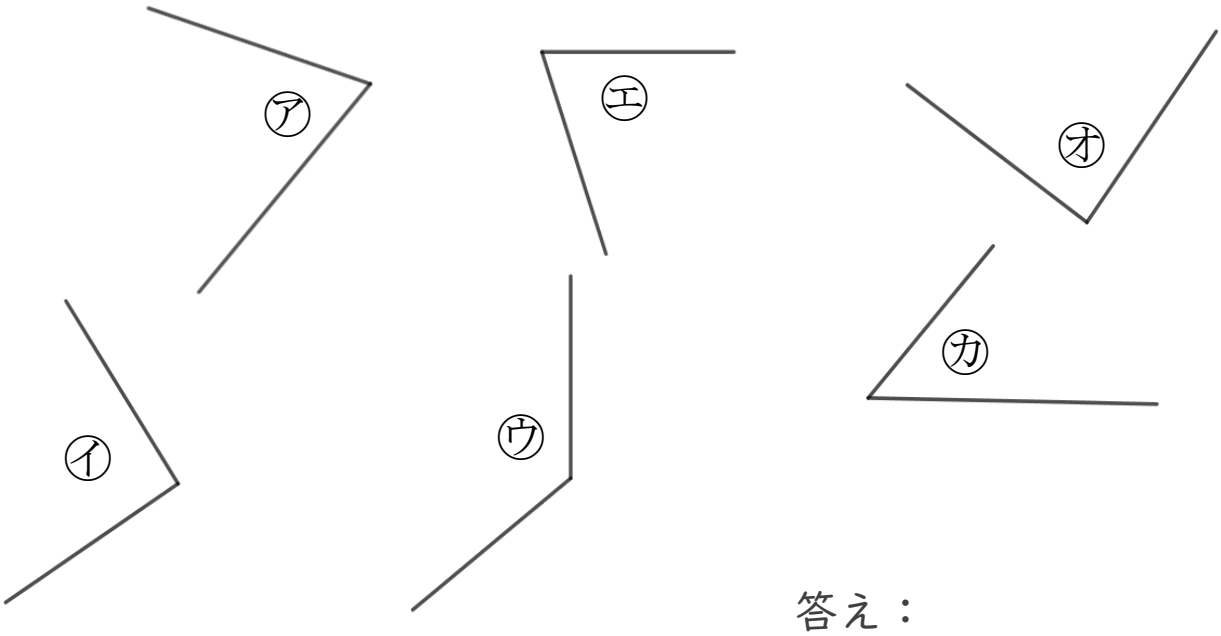

答え：

すらすらぷりんと

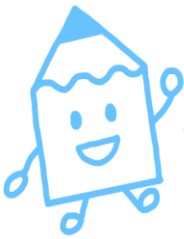

長方形と正方形 2

◎ 三角じょうぎの直角の角はどれ？

9

日にち：　　月　　日

名まえ

・直角はどれですか。三角じょうぎをつかってぜんぶ見つけましょう。

①

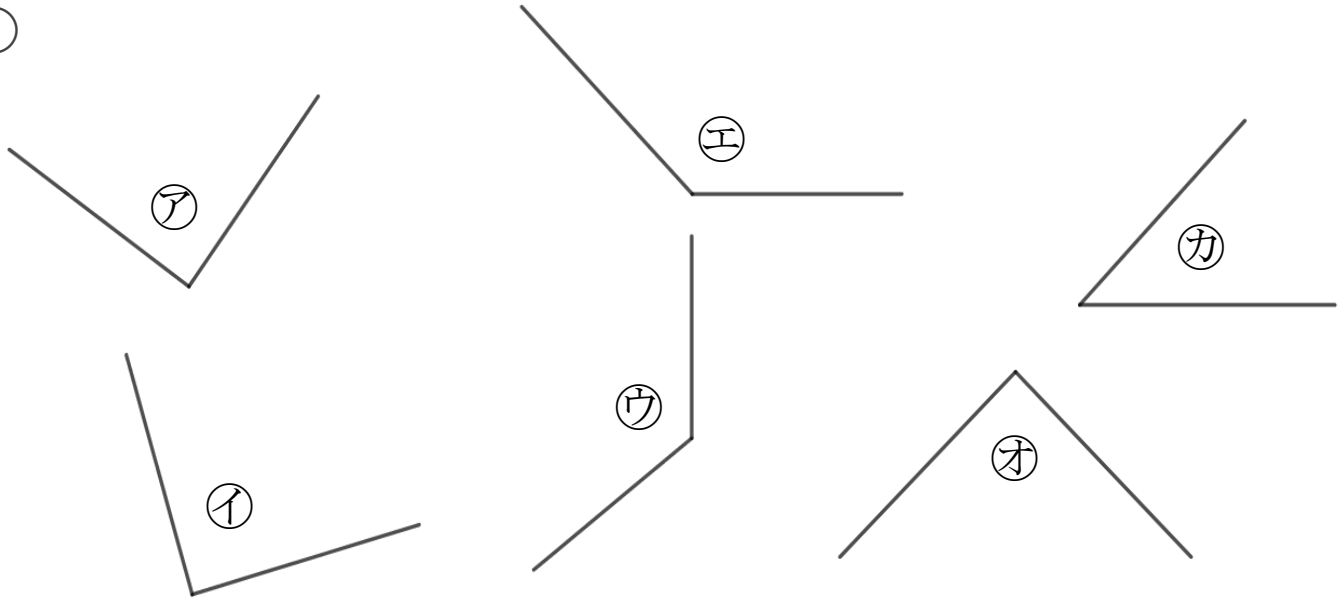

答え：

②

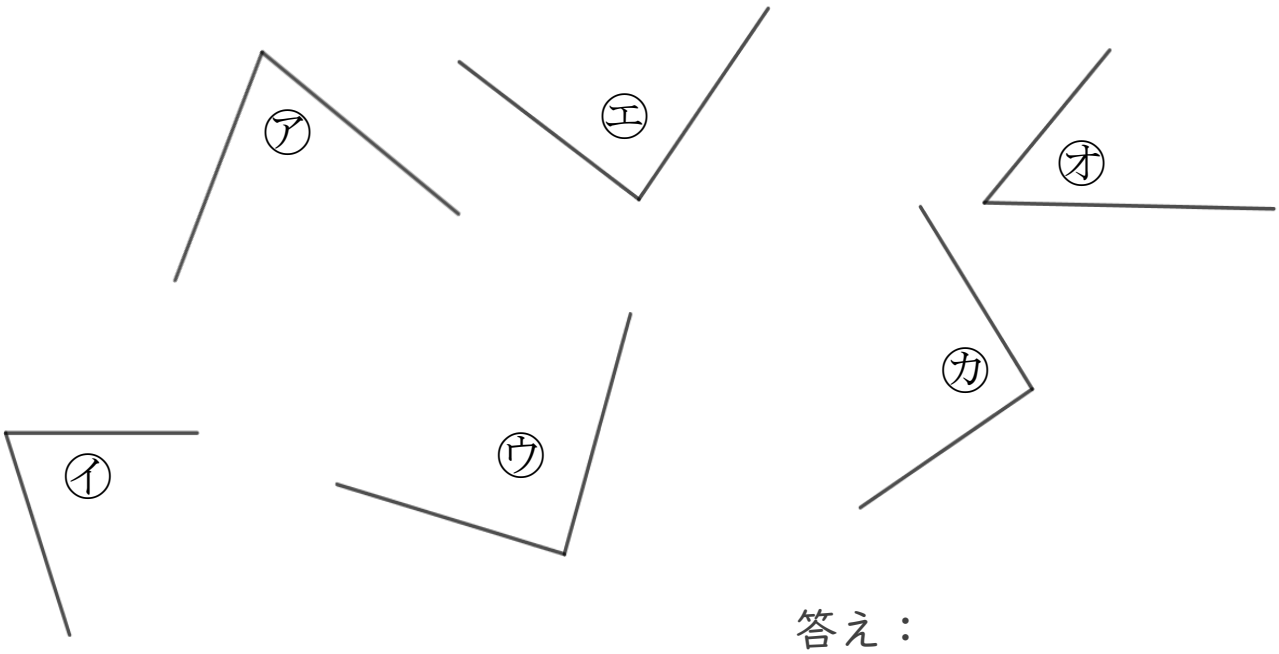

答え：

すらすらぷりんと

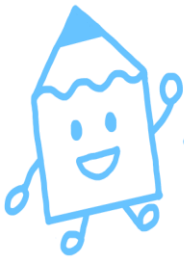

長方形と正方形 2

◎ 三角じょうぎの直角の角はどれ？

10

日にち：　　月　　日

名まえ

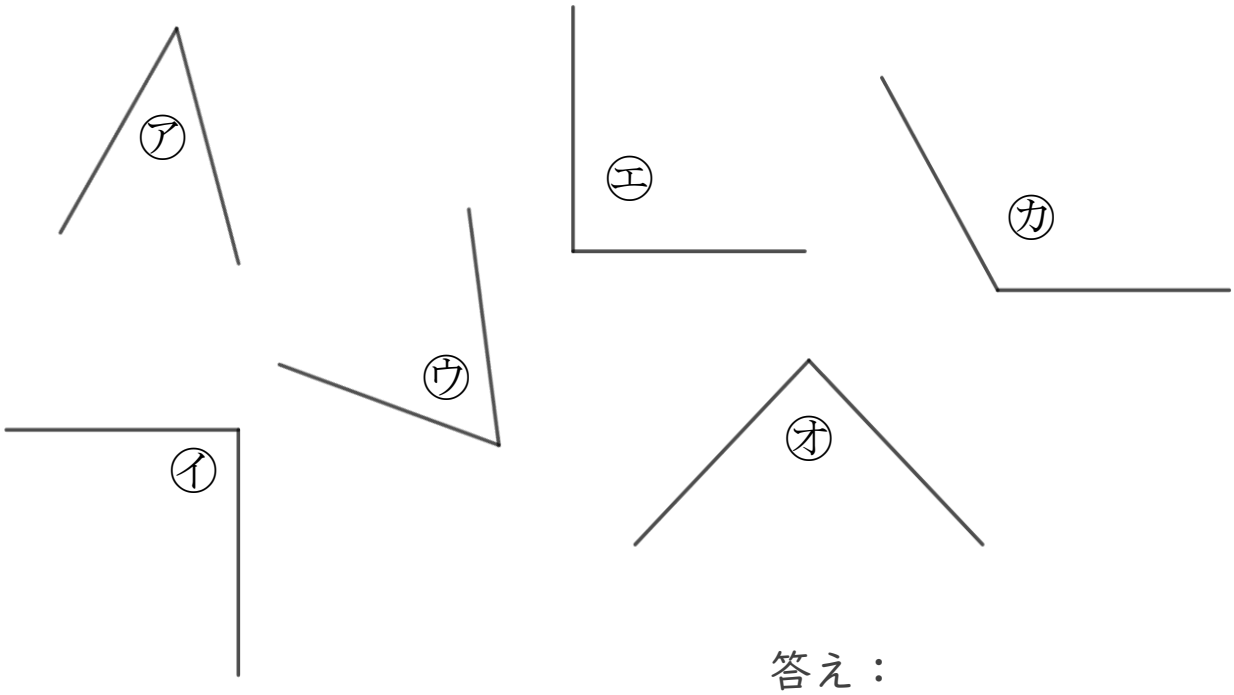

1　直角はどれですか。三角じょうぎをつかってぜんぶ見つけましょう。

答え：

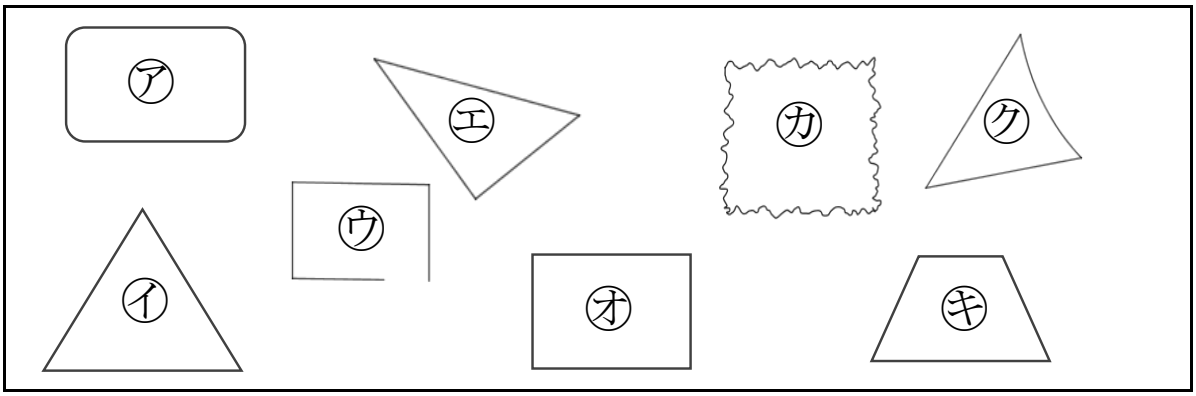

2　下の㋐～㋗から三角形や四角形を見つけましょう。

答え：　三角形…

四角形…

すらすらぷりんと

長方形と正方形 2

◎ 三角じょうぎの直角の角はどれ？

11

日にち：　　月　　日

名まえ

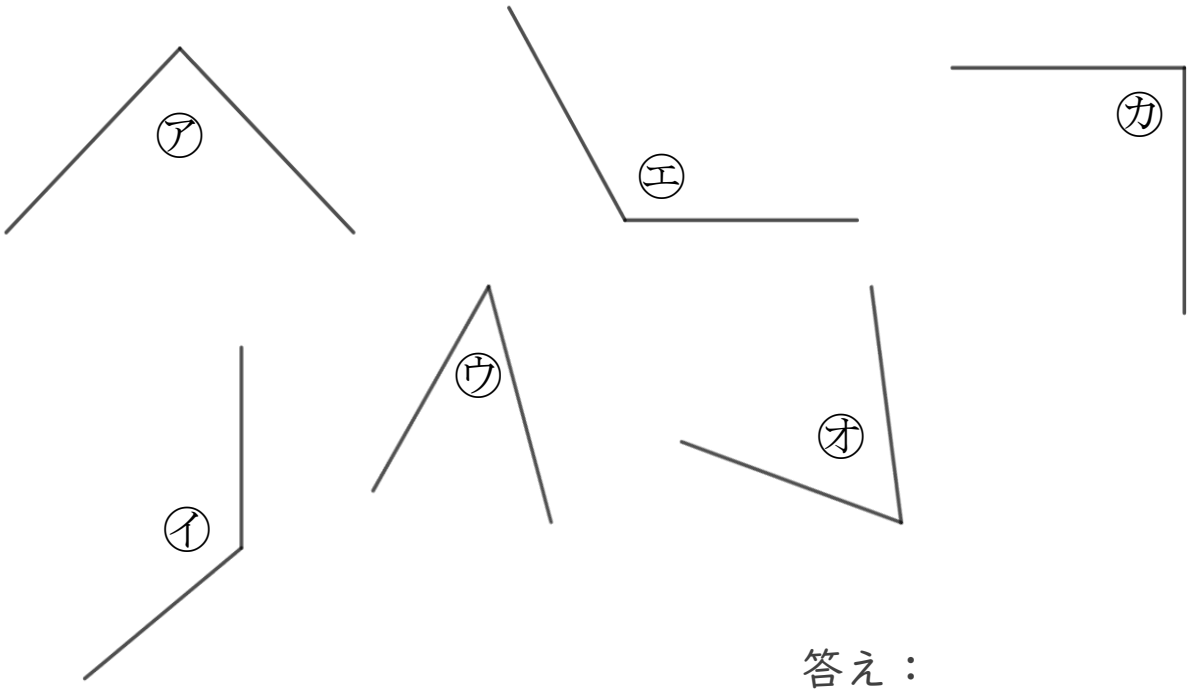

1　直角はどれですか。三角じょうぎをつかってぜんぶ見つけましょう。

答え：

2　つぎのもんだいに答えましょう。

①

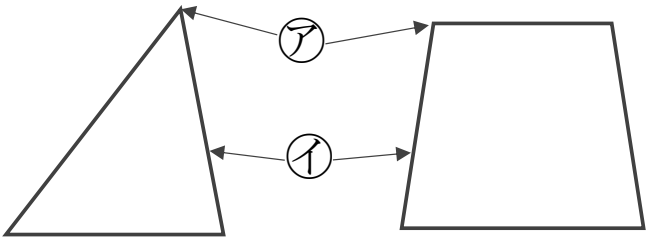

つぎの㋐、㋑の名前を答えましょう。

答え：　㋐…

㋑…

②　三角形、四角形には、ちょう点やへんはそれぞれいくつありますか。

答え：　三角形…　ちょう点　　つ、へん　　本

四角形…　ちょう点　　つ、へん　　本

すらすらぷりんと

長方形と正方形 2

◎ 三角じょうぎの直角の角はどれ？

12

日にち：　　月　　日

名まえ

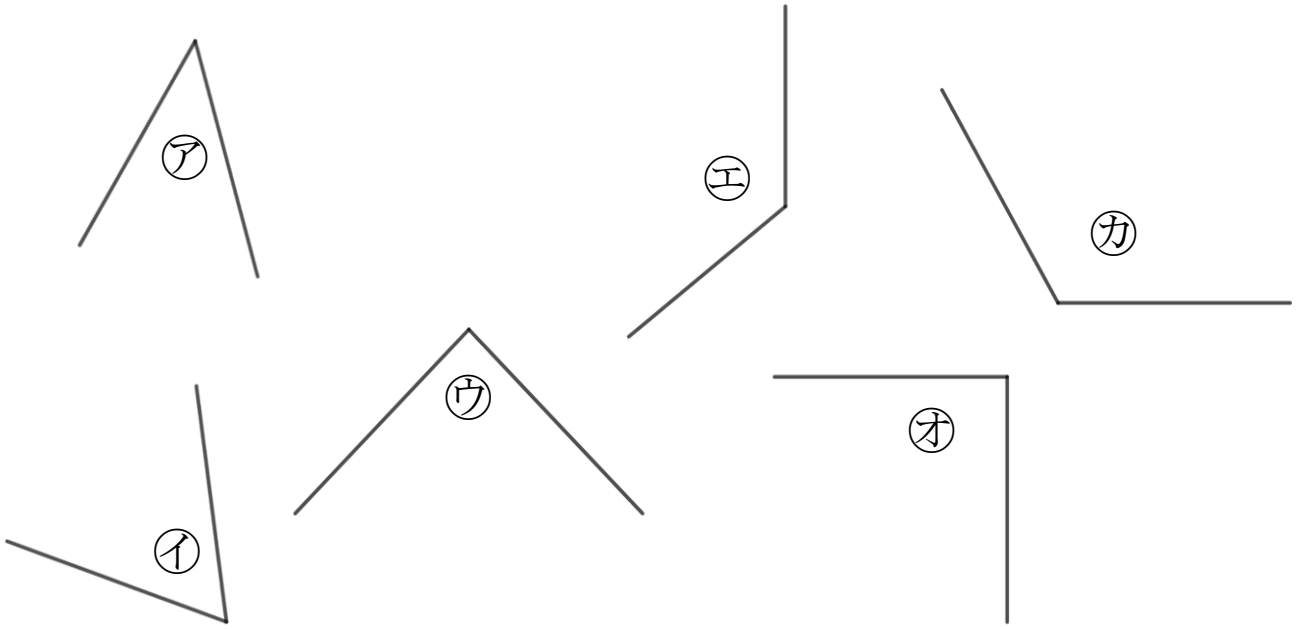

1　直角はどれですか。三角じょうぎをつかってぜんぶ見つけましょう。

答え：

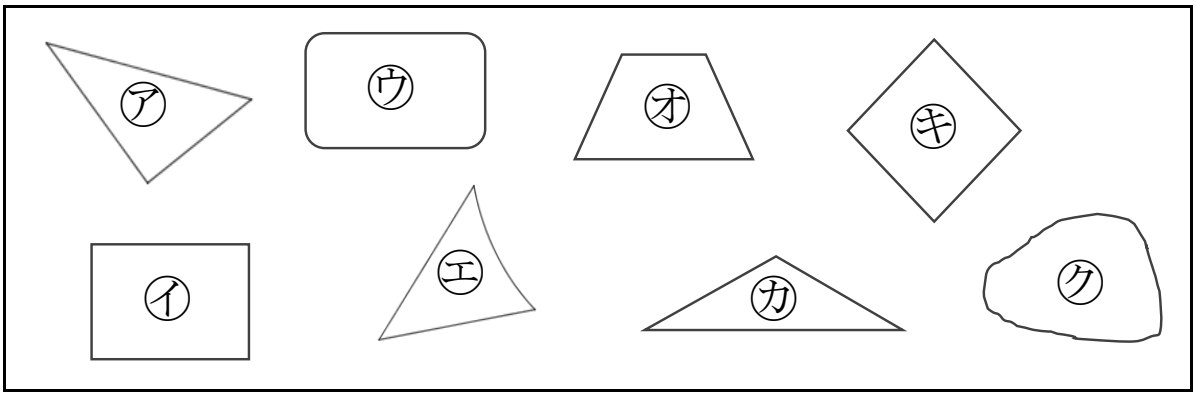

2　下の㋐～㋗から三角形や四角形を見つけましょう。

答え：　三角形…

四角形…

すらすらぷりんと

長方形と正方形 2　13

◎ 三角じょうぎの直角の角はどれ？

日にち：　　月　　日

名まえ

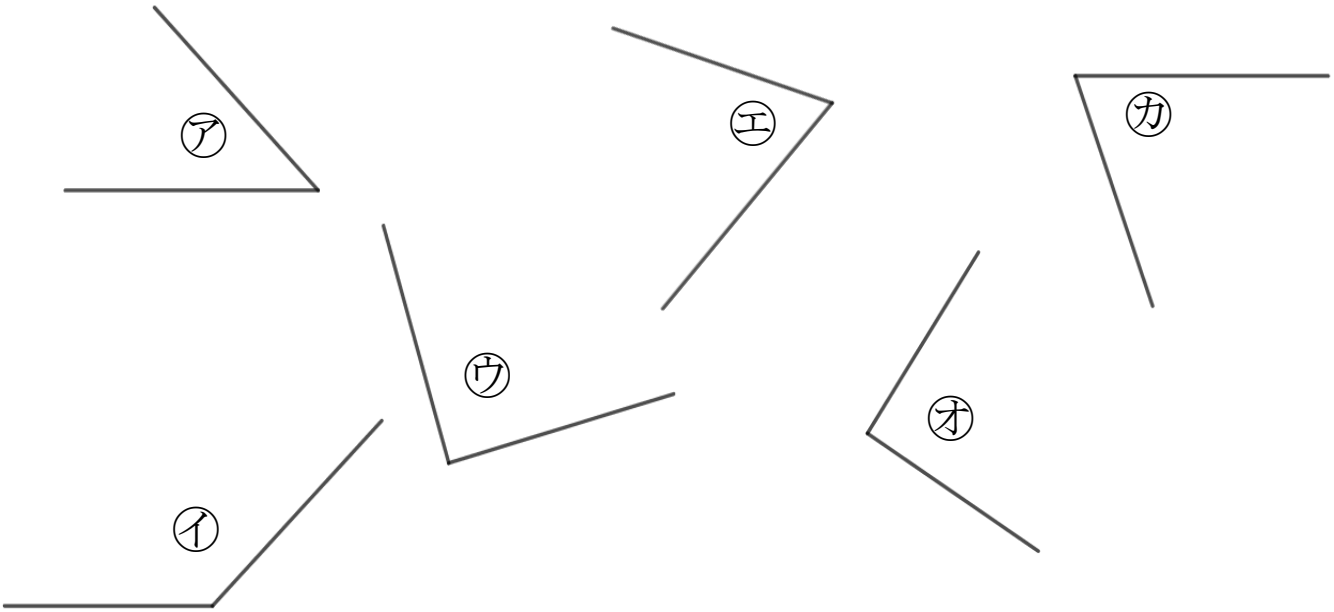

1　直角はどれですか。三角じょうぎをつかってぜんぶ見つけましょう。

答え：

2　つぎのもんだいに答えましょう。

①

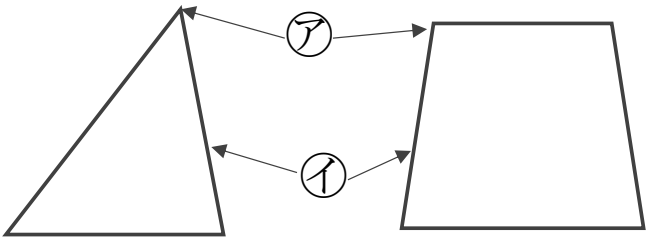

つぎの㋐、㋑の名前を答えましょう。

答え：　㋐…

㋑…

②　三角形、四角形には、ちょう点やへんはそれぞれいくつありますか。

答え：　三角形…　ちょう点　　つ、へん　　本

四角形…　ちょう点　　つ、へん　　本

すらすらぷりんと

長方形と正方形 2

◎ 三角じょうぎの直角の角はどれ？

14

日にち：　　月　　日

名まえ

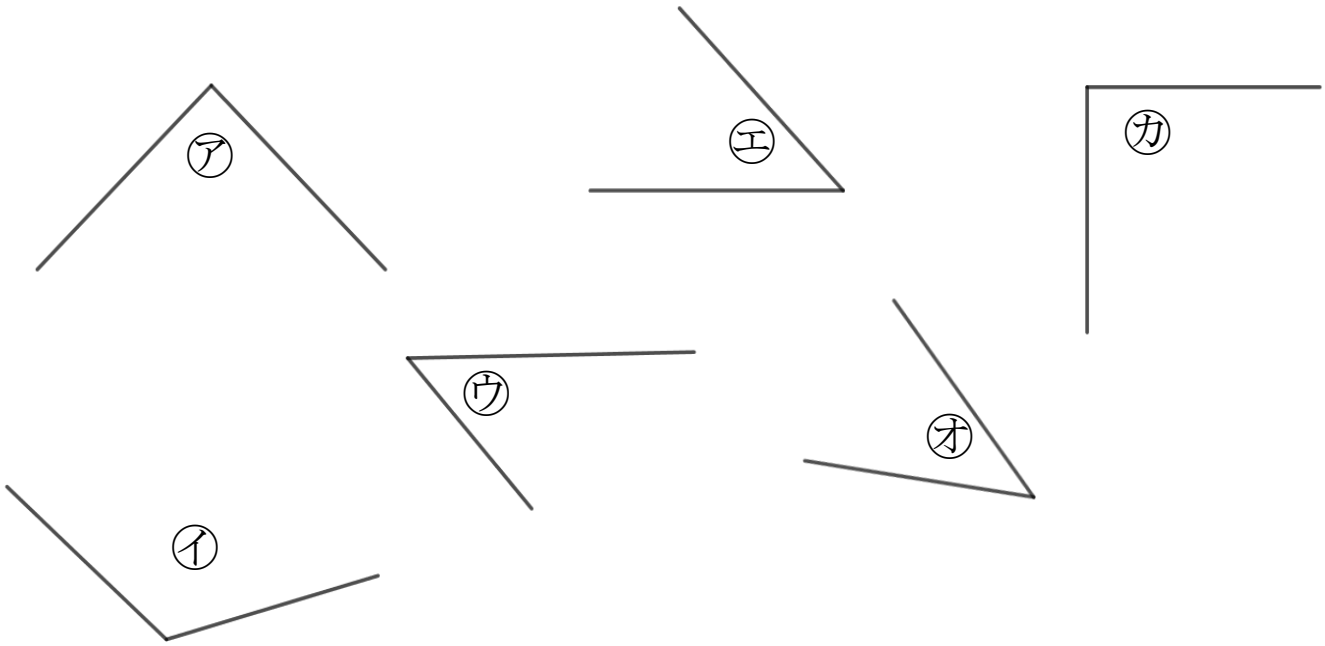

1　直角はどれですか。三角じょうぎをつかってぜんぶ見つけましょう。

答え：

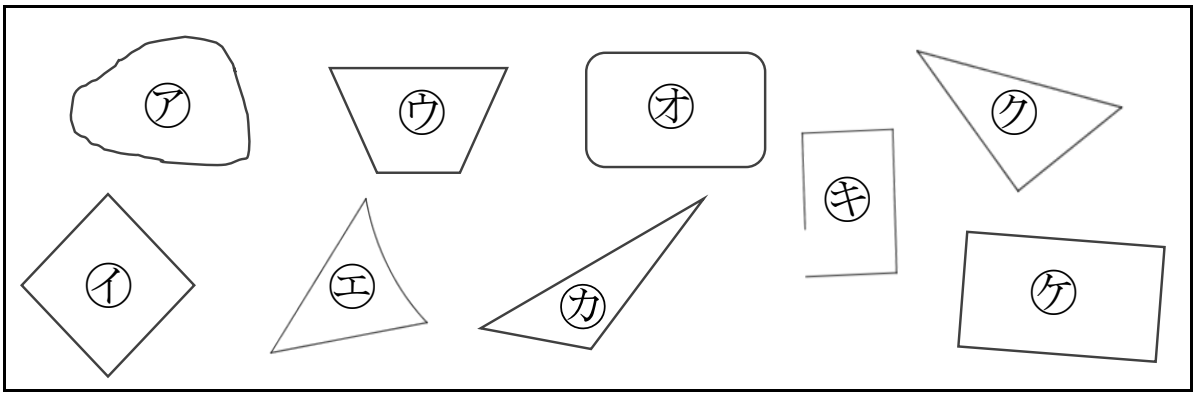

2　下の㋐～㋖から三角形や四角形を見つけましょう。

答え：　三角形…

四角形…

すらすらぷりんと

長方形と正方形 2

15

◎ 三角じょうぎの直角の角はどれ？

めざせ75点！

てん

名まえ

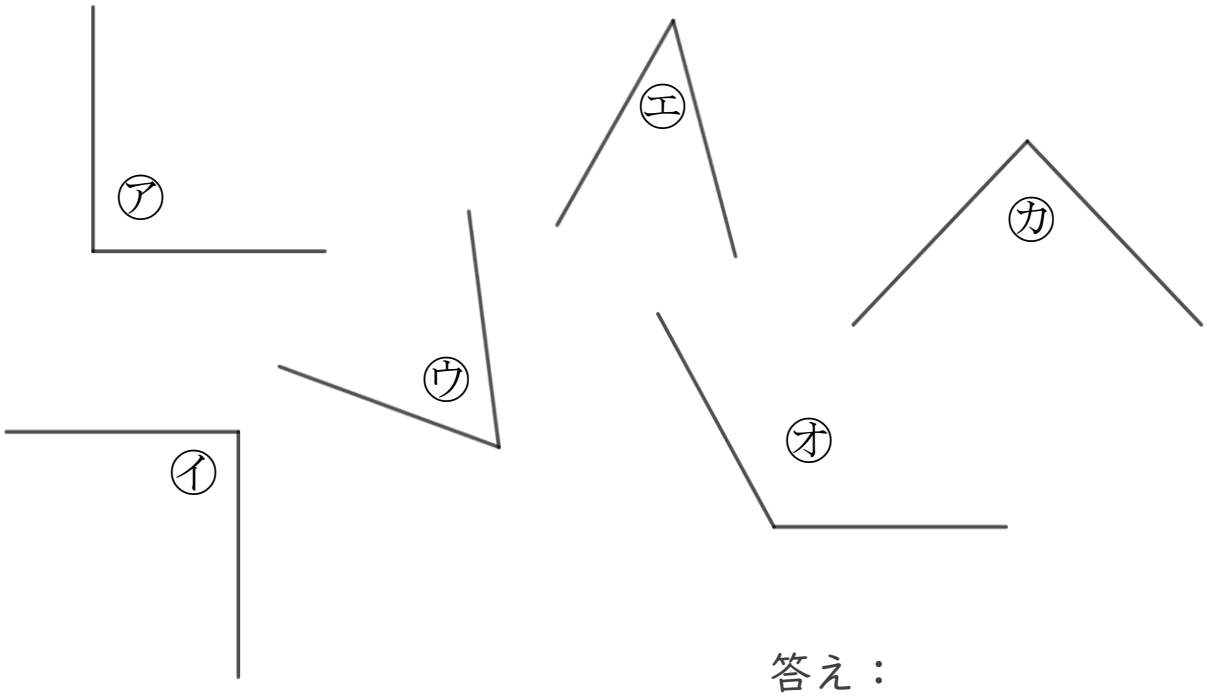

1 直角はどれですか。三角じょうぎをつかってぜんぶ見つけましょう。

(50点)

答え：

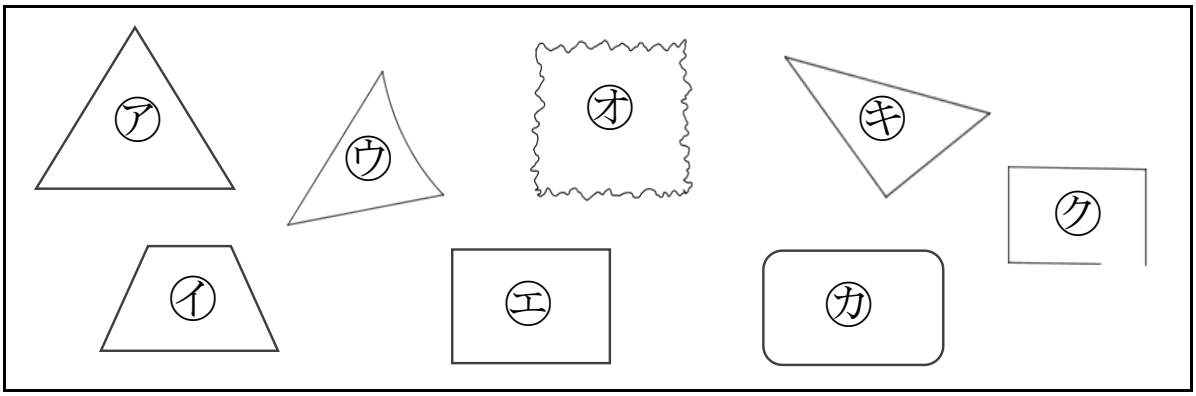

2 下の㋐～㋗から三角形や四角形を見つけましょう。 (各25点)

答え： 三角形…

四角形…

すらすらぷりんと

長方形と正方形 2　16

◎ 三角じょうぎの直角の角はどれ？

めざせ75点！　てん

名まえ

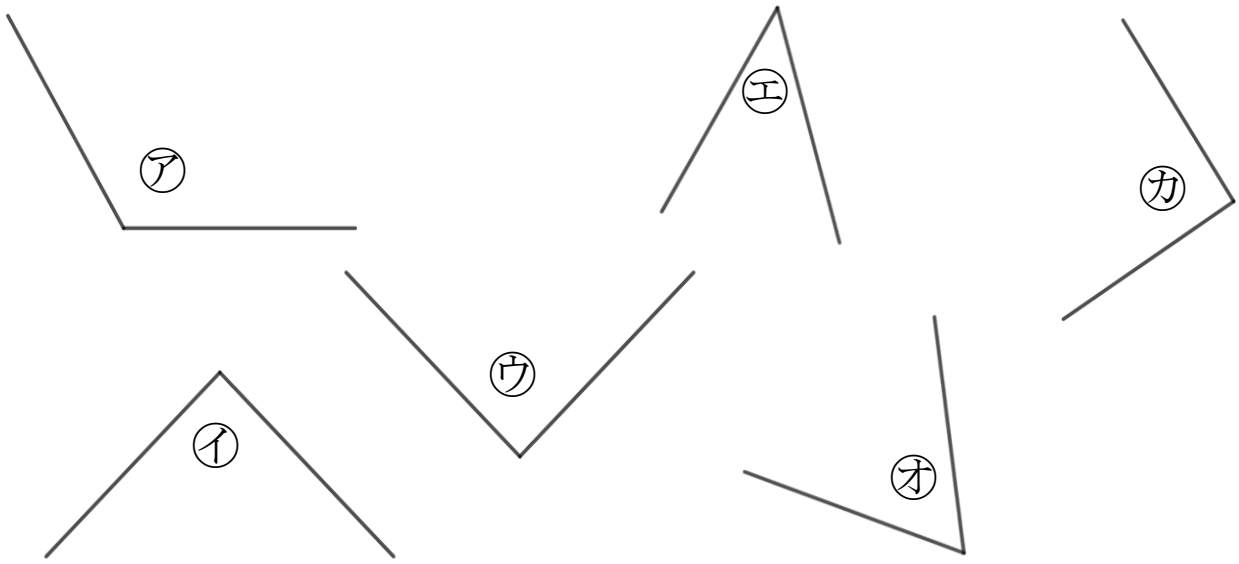

1　直角はどれですか。三角じょうぎをつかってぜんぶ見つけましょう。

(50点)

答え：

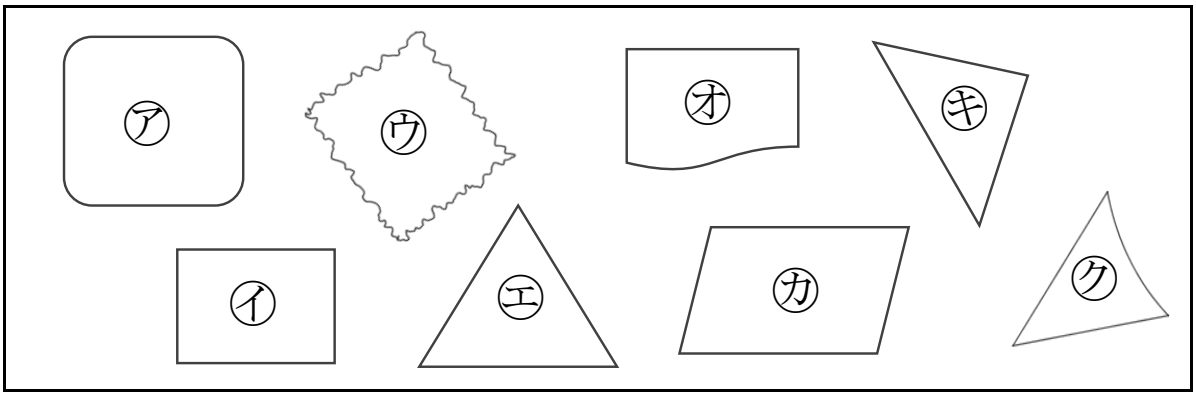

2　下の㋐～㋗から三角形や四角形を見つけましょう。　(各25点)

答え：　三角形…

四角形…

すらすらぷりんと

長方形と正方形 2

◎ 三角じょうぎの直角の角はどれ？

1

日にち：　　月　　日

名まえ

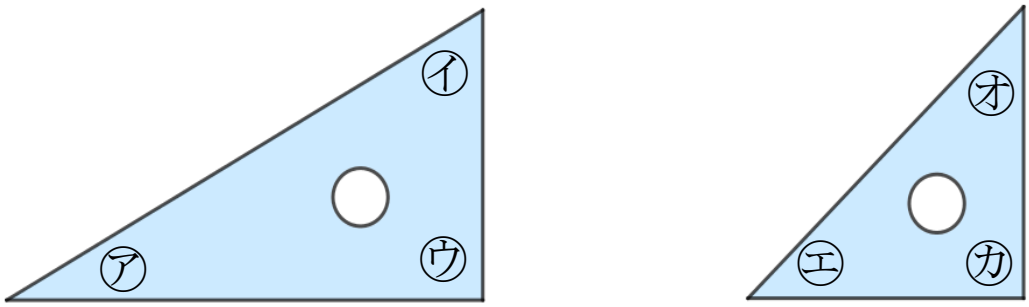

1 三角じょうぎの直角のかどはどこですか。
(うすい字はしっかりなぞりましょう。)

答え：　ウ，カ

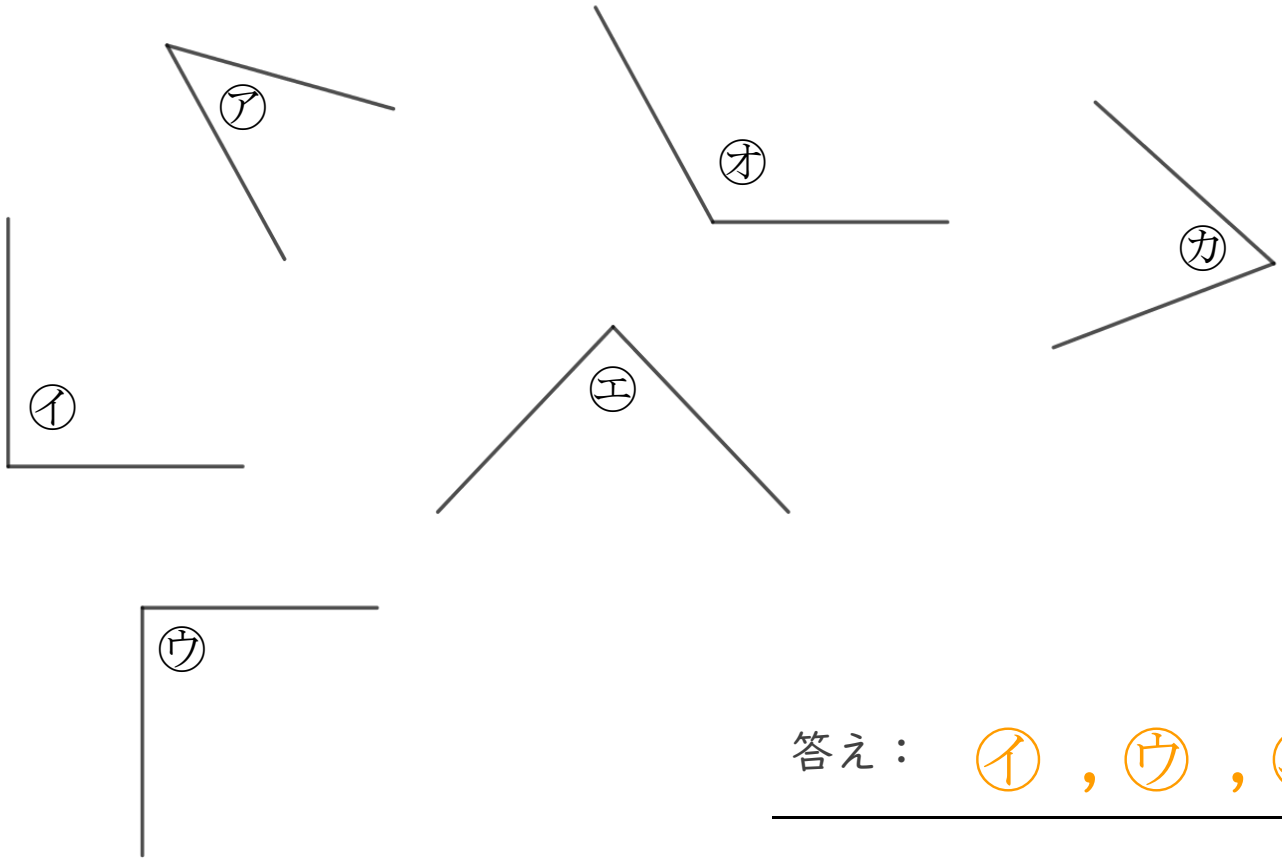

2 直角はどれですか。三角じょうぎをつかってぜんぶ見つけましょう。
(うすい字はしっかりなぞりましょう。)

答え：　イ，ウ，エ

すらすらぷりんと

長方形と正方形 2

◎ 三角じょうぎの直角の角はどれ？

2

日にち：　　月　　日

名まえ

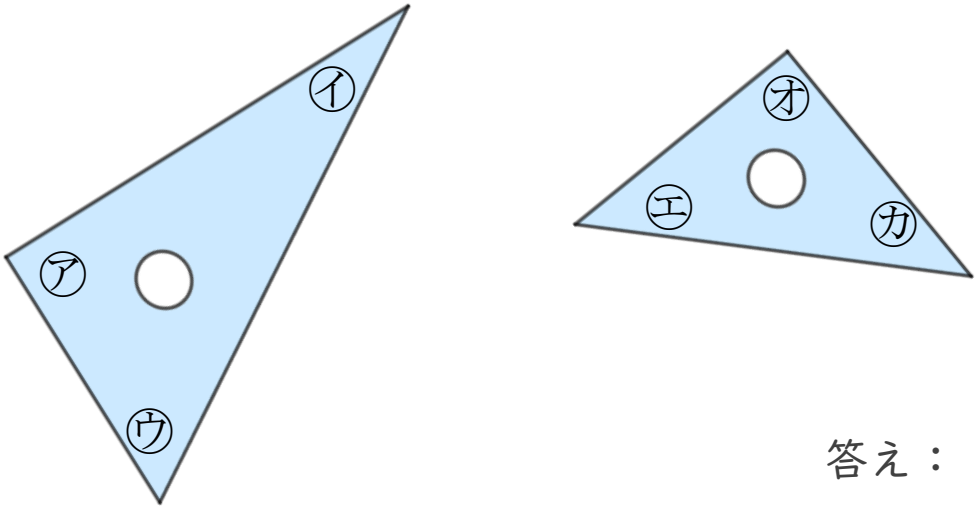

1　三角じょうぎの直角のかどはどこですか。
(うすい字はしっかりなぞりましょう。)

答え：　ア　，　オ

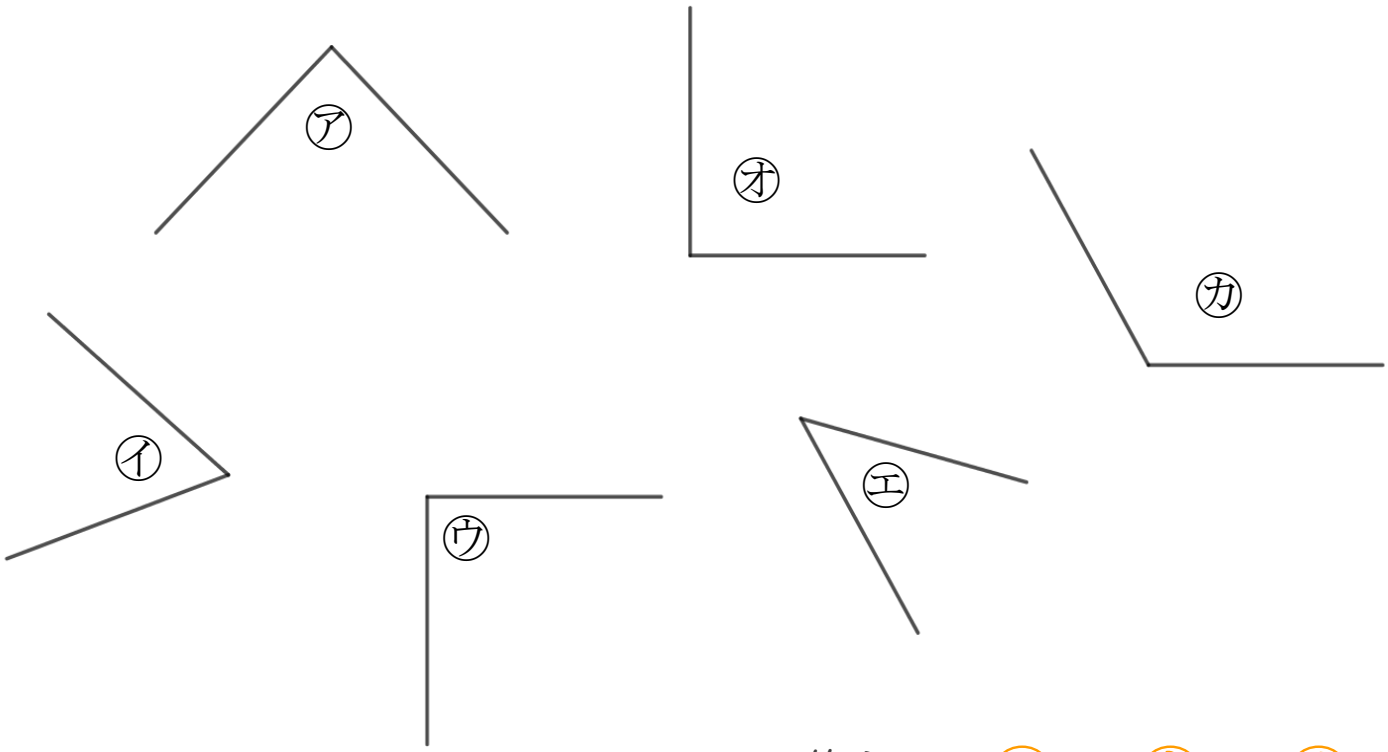

2　直角はどれですか。三角じょうぎをつかってぜんぶ見つけましょう。
(うすい字はしっかりなぞりましょう。)

答え：　ア　，　ウ　，　オ

すらすらぷりんと

長方形と正方形 2

◎ 三角じょうぎの直角の角はどれ？

3

日にち：　　月　　日

名まえ

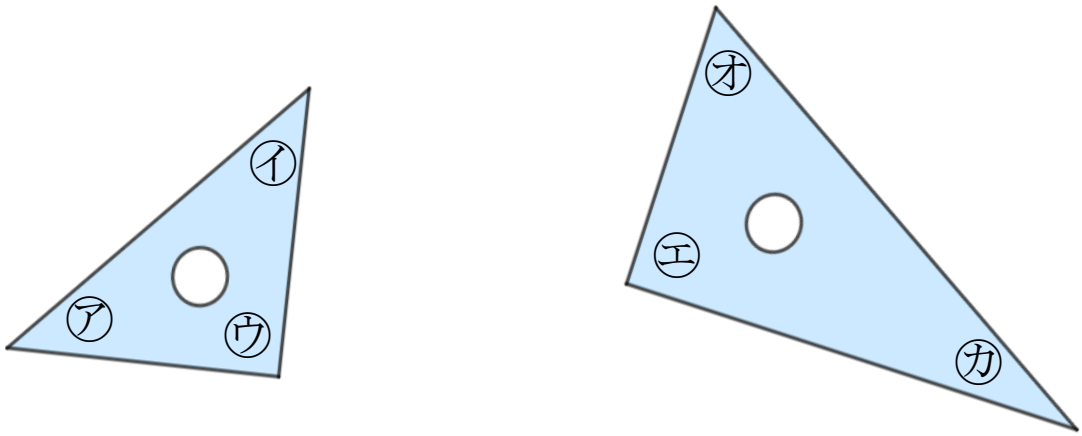

1　三角じょうぎの直角のかどはどこですか。
(うすい字はしっかりなぞりましょう。)

答え：　ウ，エ

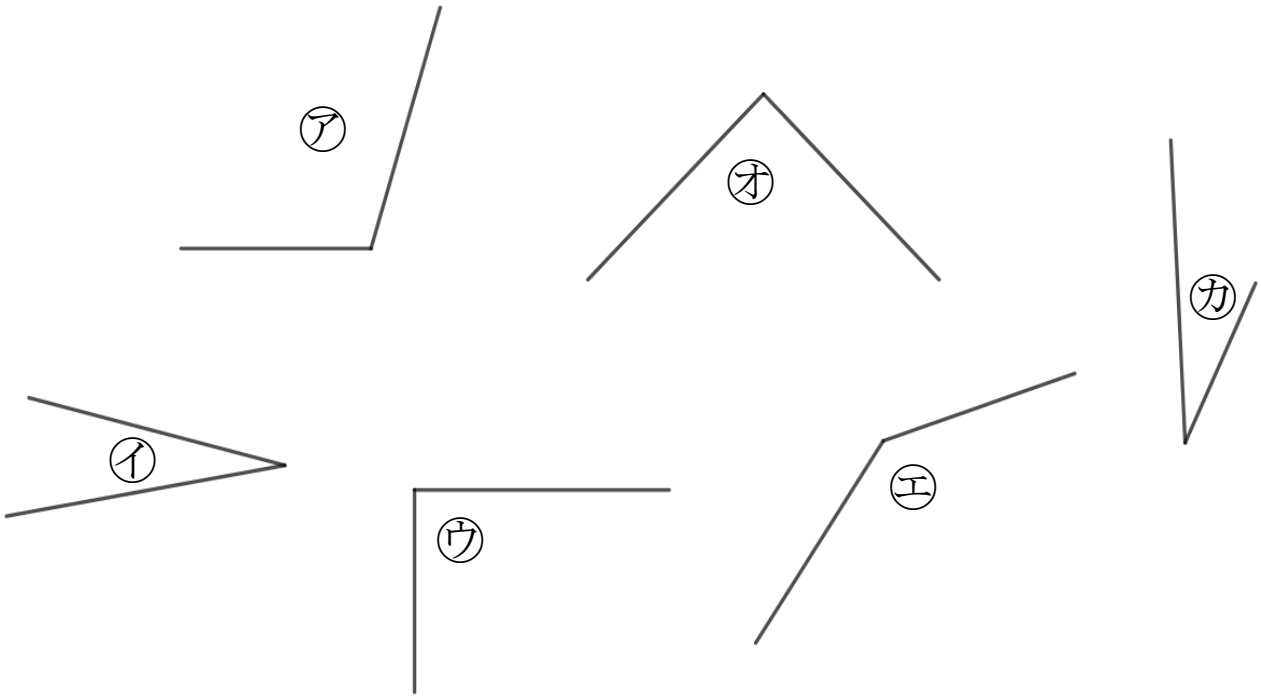

2　直角はどれですか。三角じょうぎをつかってぜんぶ見つけましょう。
(うすい字はしっかりなぞりましょう。)

答え：　ウ，オ

すらすらぷりんと

長方形と正方形 2

◎ 三角じょうぎの直角の角はどれ？

4

日にち：　　月　　日

名まえ

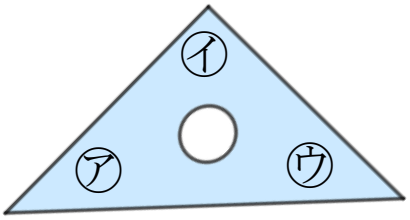

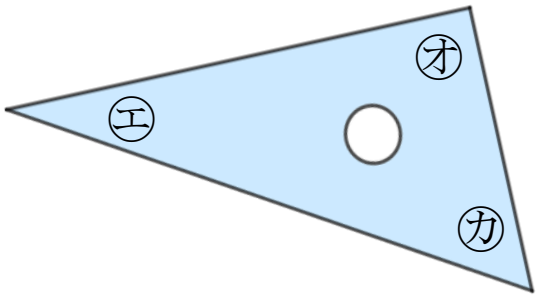

1　三角じょうぎの直角のかどはどこですか。

答え：　イ，オ

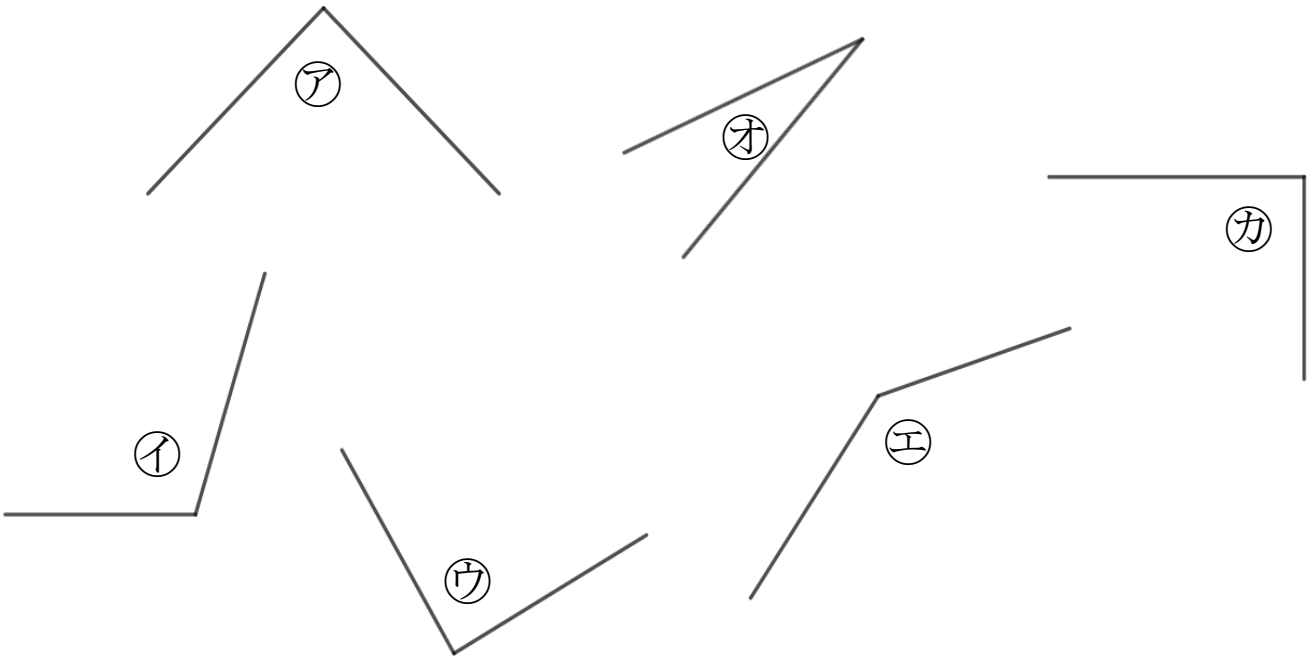

2　直角はどれですか。三角じょうぎをつかってぜんぶ見つけましょう。

答え：　ア，ウ，カ

すらすらぷりんと

長方形と正方形 2

◎ 三角じょうぎの直角の角はどれ？

5

日にち：　　月　　日

名まえ

・直角はどれですか。三角じょうぎをつかってぜんぶ見つけましょう。
（うすい字はしっかりなぞりましょう。）

①

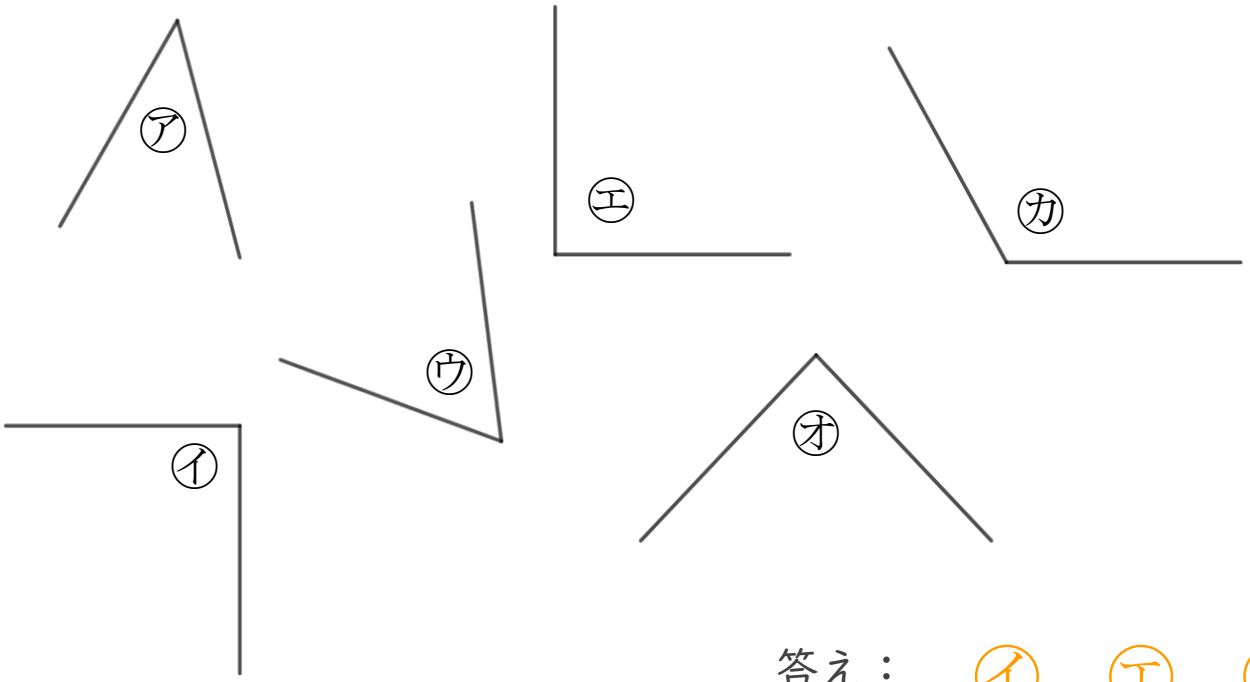

答え：　㋑，㋓，㋔

②

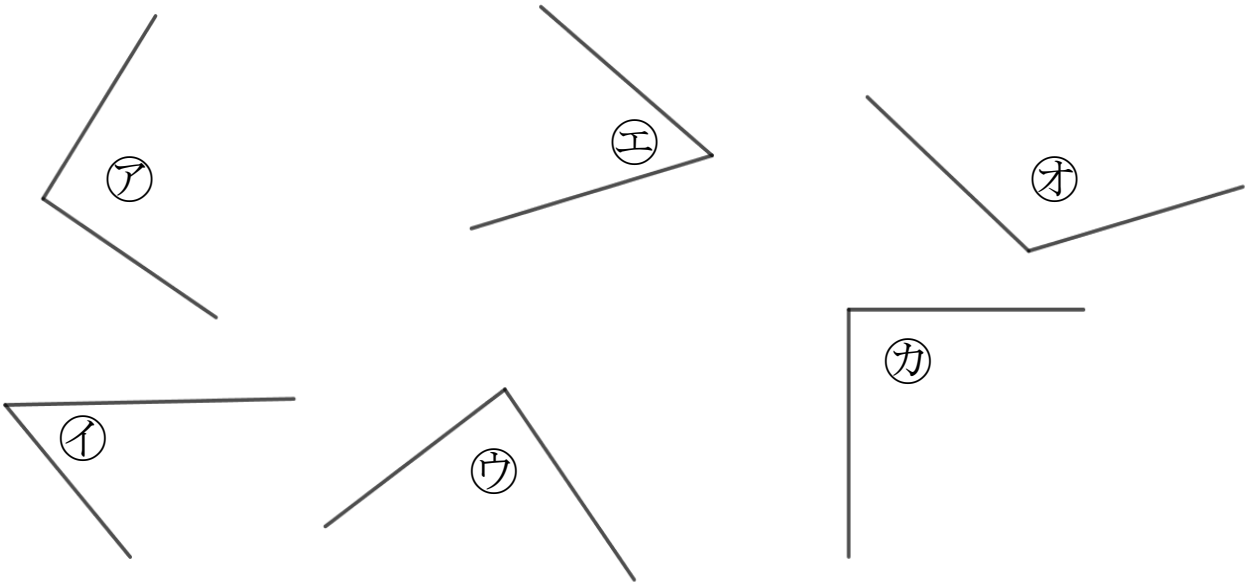

答え：　㋐，㋒，㋕

すらすらぷりんと

長方形と正方形 2

◎ 三角じょうぎの直角の角はどれ？

6

日にち：　　月　　日

名まえ

・直角はどれですか。三角じょうぎをつかってぜんぶ見つけましょう。
（うすい字はしっかりなぞりましょう。）

①

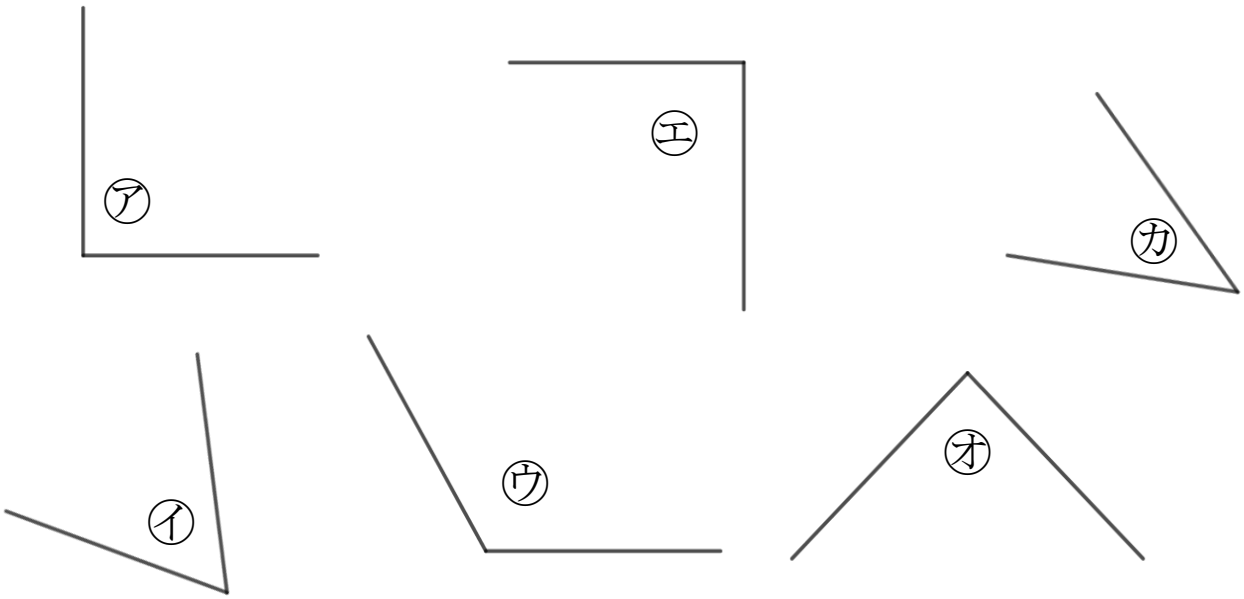

答え：　㋐，㋓，㋔

②

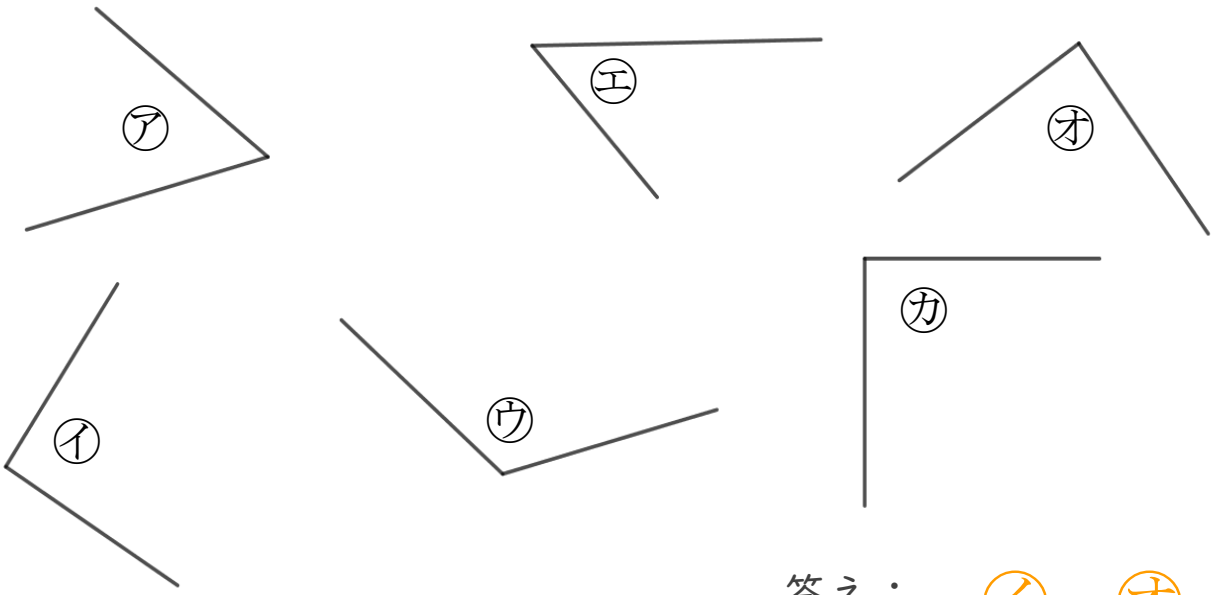

答え：　㋑，㋔，㋕

すらすらぷりんと

長方形と正方形 2

◎ 三角じょうぎの直角の角はどれ？

7

日にち：　　月　　日

名まえ

・直角はどれですか。三角じょうぎをつかってぜんぶ見つけましょう。

①

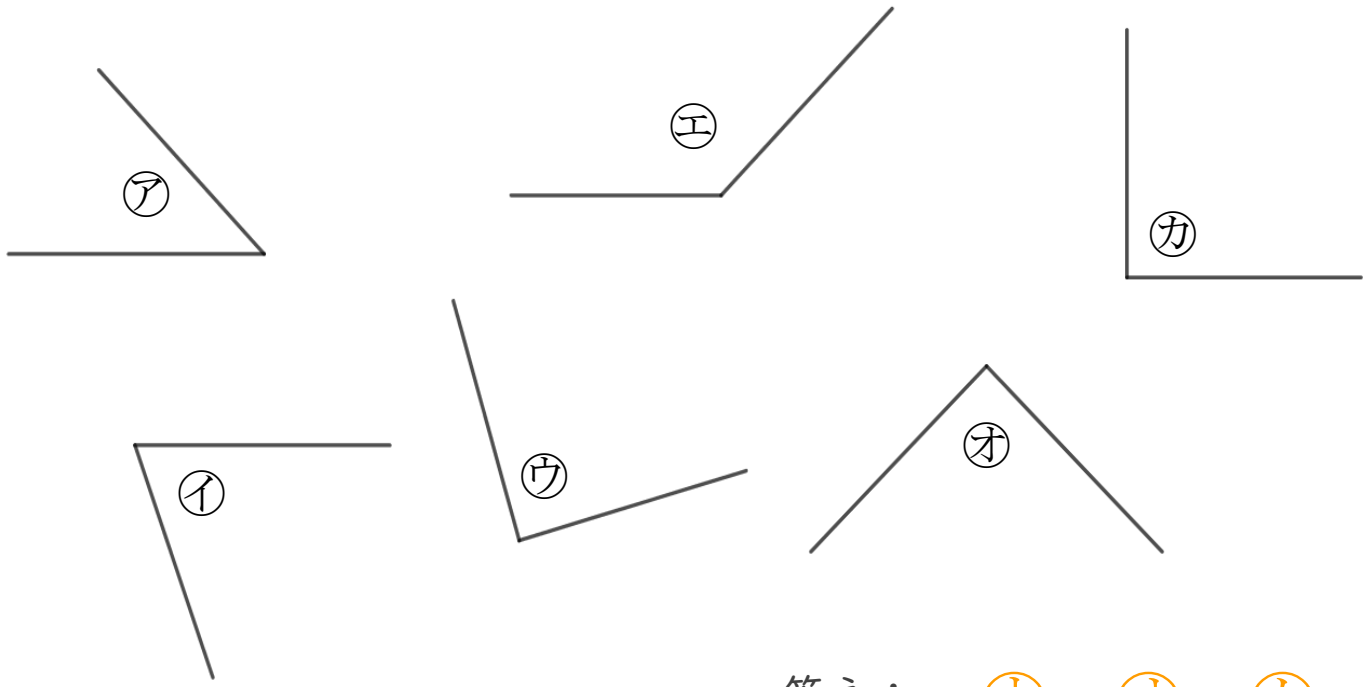

答え：　㋒，㋔，㋕

②

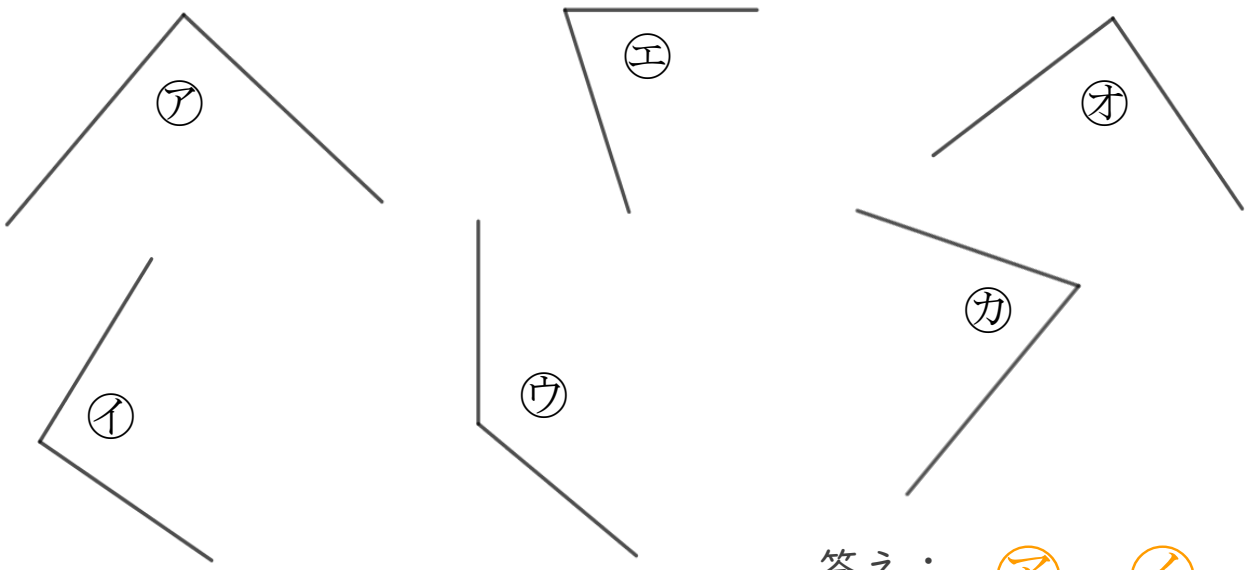

答え：　㋐，㋑，㋔

すらすらぷりんと

長方形と正方形 2

◎ 三角じょうぎの直角の角はどれ？

8

日にち：　　月　　日

名まえ

・直角はどれですか。三角じょうぎをつかってぜんぶ見つけましょう。

①

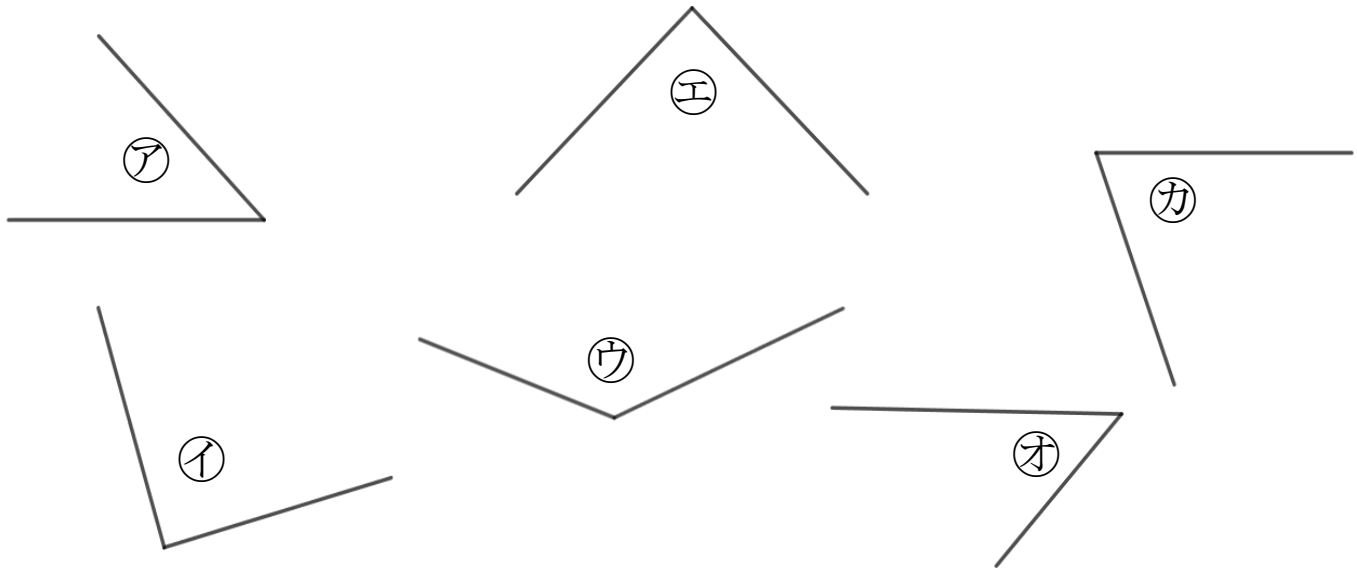

答え：　㋑，㋓

②

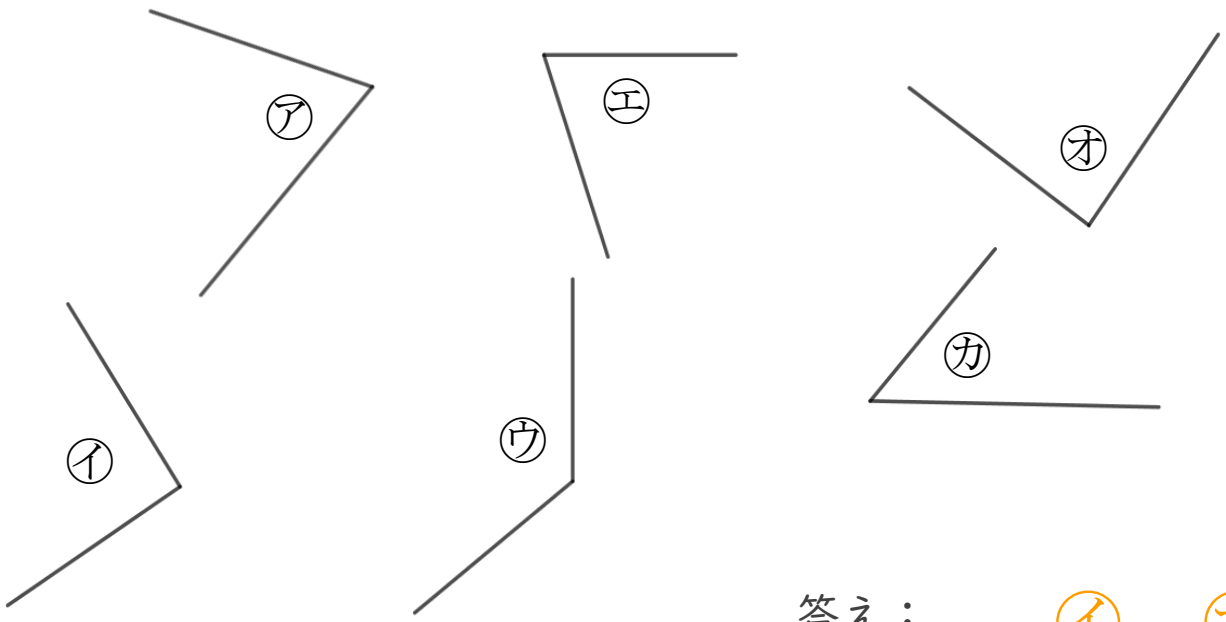

答え：　㋑，㋔

すらすらぷりんと

長方形と正方形 2

◎ 三角じょうぎの直角の角はどれ？

9

日にち：　　月　　日

名まえ

・直角はどれですか。三角じょうぎをつかってぜんぶ見つけましょう。

①

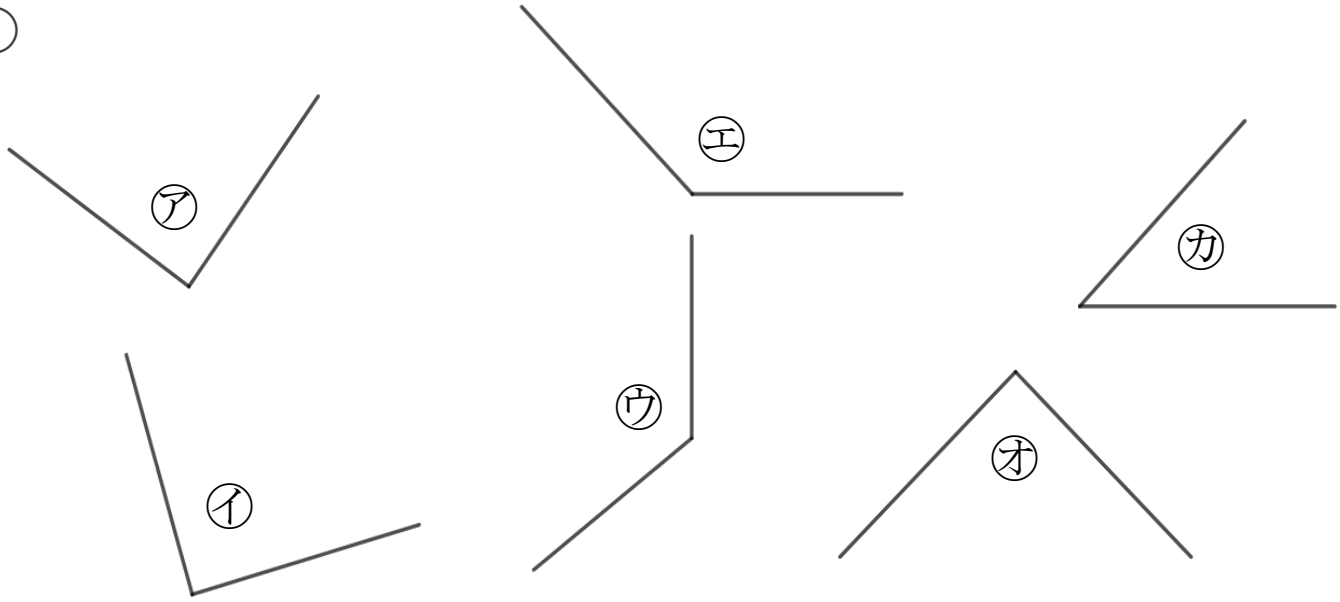

答え：　㋑，㋔

②

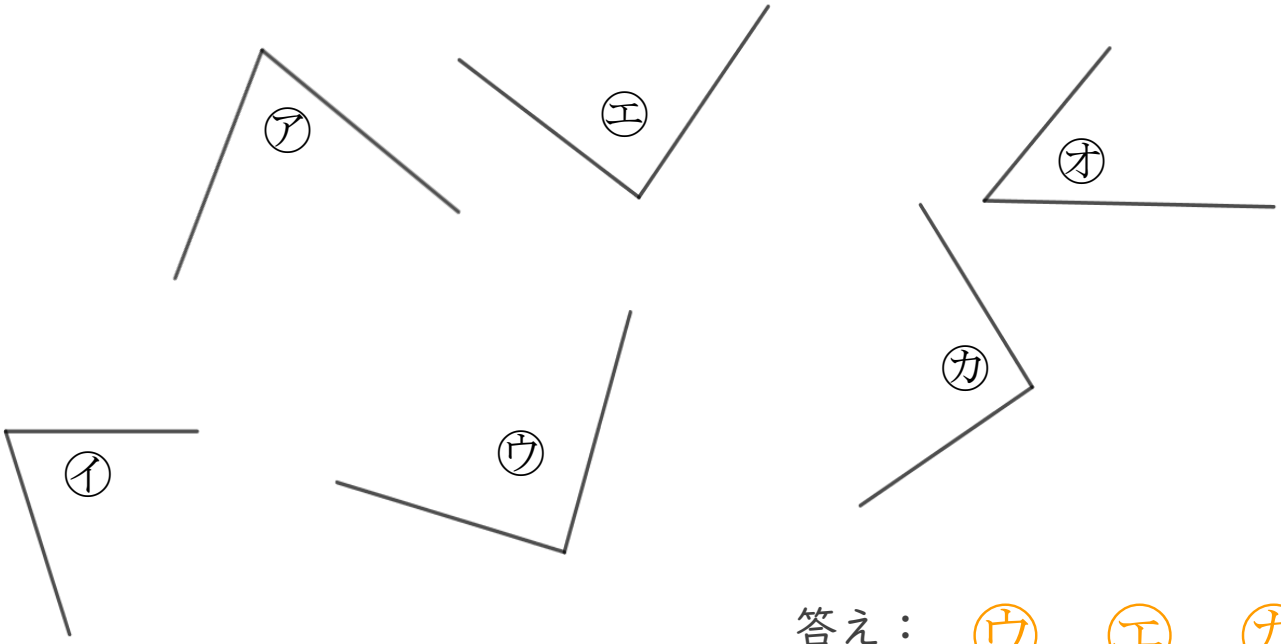

答え：　㋒，㋓，㋕

すらすらぷりんと

長方形と正方形 2

◎ 三角じょうぎの直角の角はどれ？

10

日にち：　　月　　日

名まえ

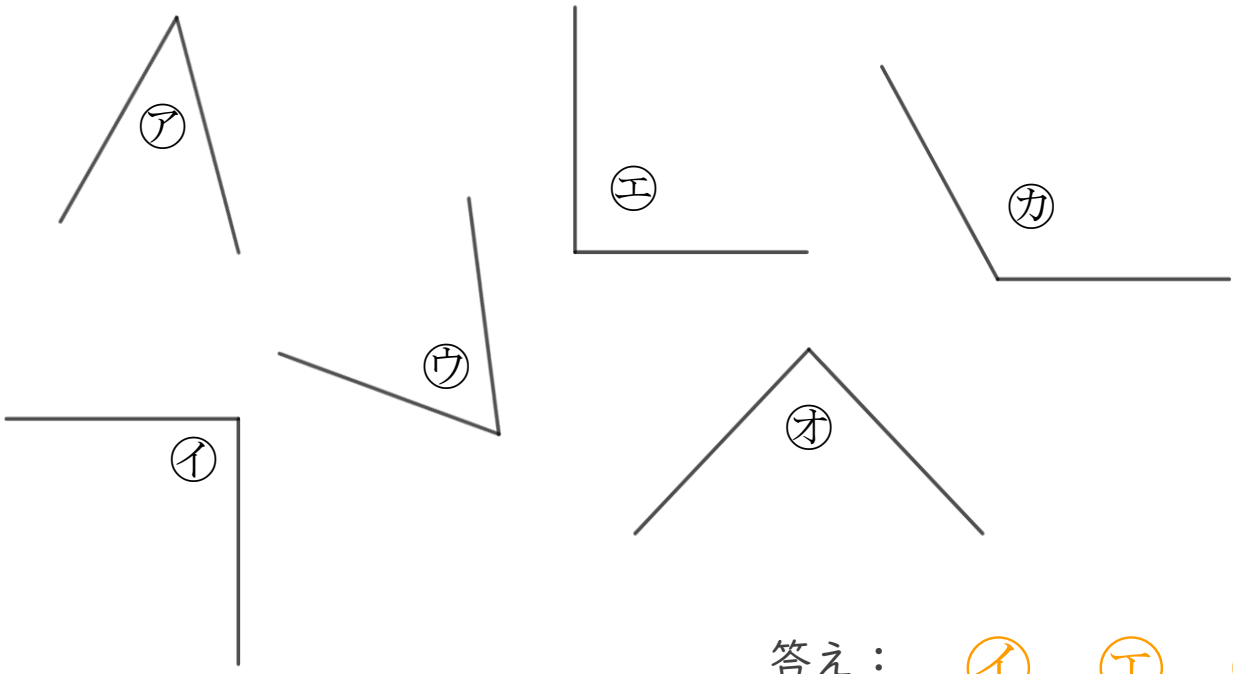

1　直角はどれですか。三角じょうぎをつかってぜんぶ見つけましょう。

答え：　㋑，㋓，㋔

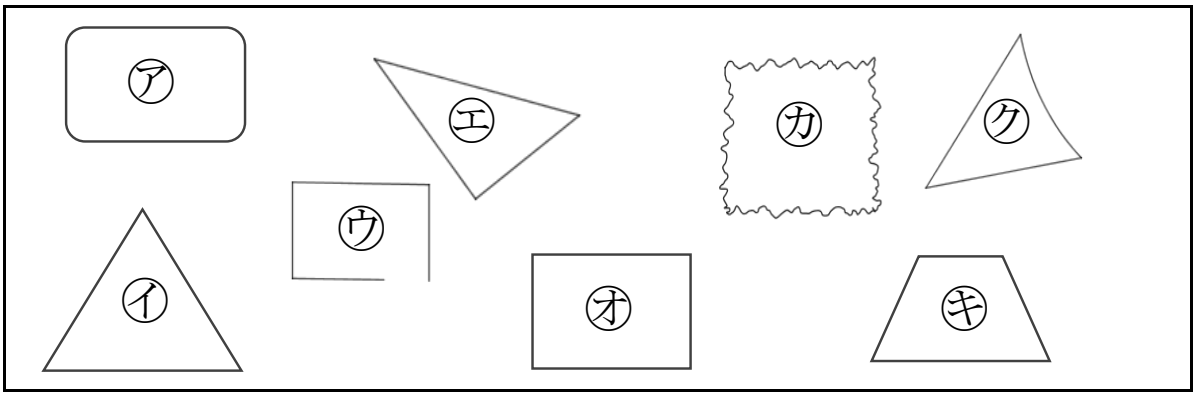

2　下の㋐～㋗から三角形や四角形を見つけましょう。

答え：　三角形…　㋑，㋓

四角形…　㋔，㋗

すらすらぷりんと

長方形と正方形 2

◎ 三角じょうぎの直角の角はどれ？

11

日にち：　　月　　日

名まえ

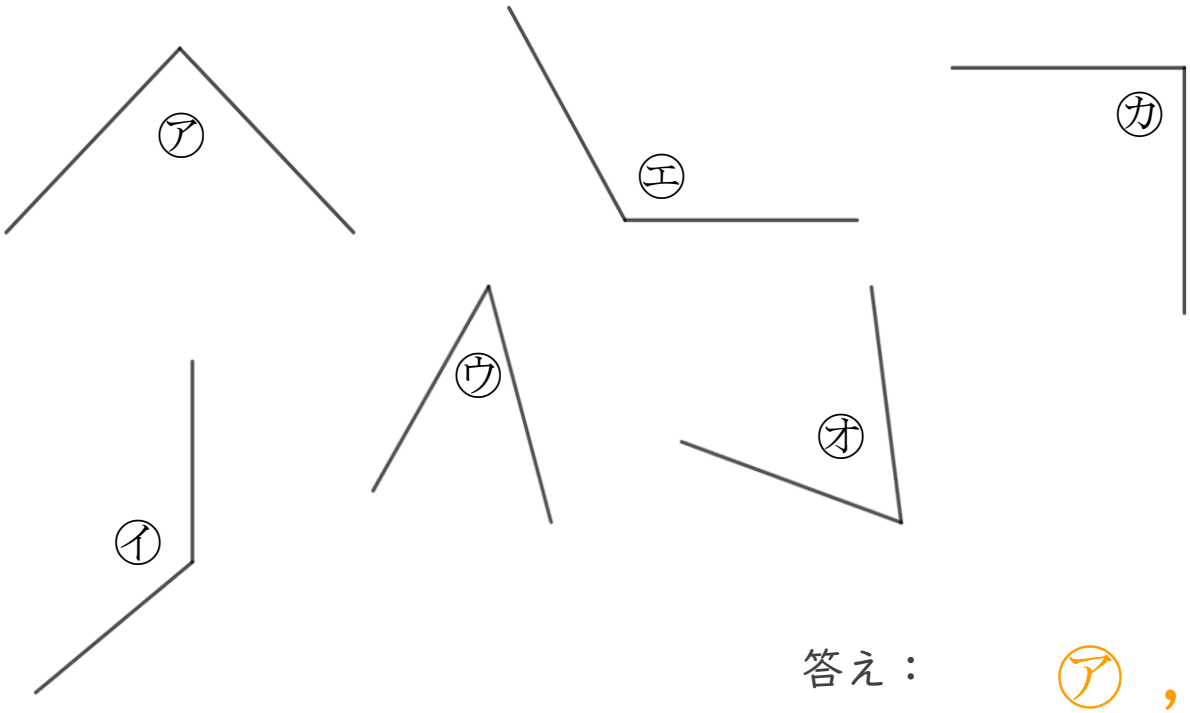

1　直角はどれですか。三角じょうぎをつかってぜんぶ見つけましょう。

答え：　㋐，㋕

2　つぎのもんだいに答えましょう。

①

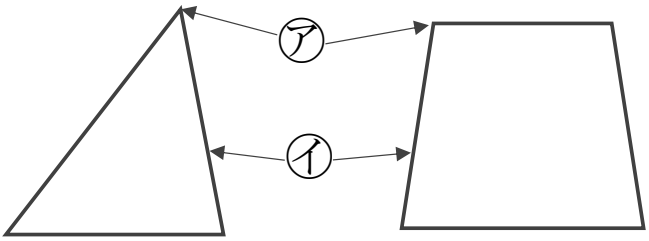

つぎの㋐、㋑の名前を答えましょう。

答え：　㋐…　ちょう点

㋑…　へん

②　三角形、四角形には、ちょう点やへんはそれぞれいくつありますか。

答え：　三角形…　ちょう点　3つ、へん　3本

四角形…　ちょう点　4つ、へん　4本

すらすらぷりんと

長方形と正方形 2　12

◎ 三角じょうぎの直角の角はどれ？

日にち：　　月　　日

名まえ

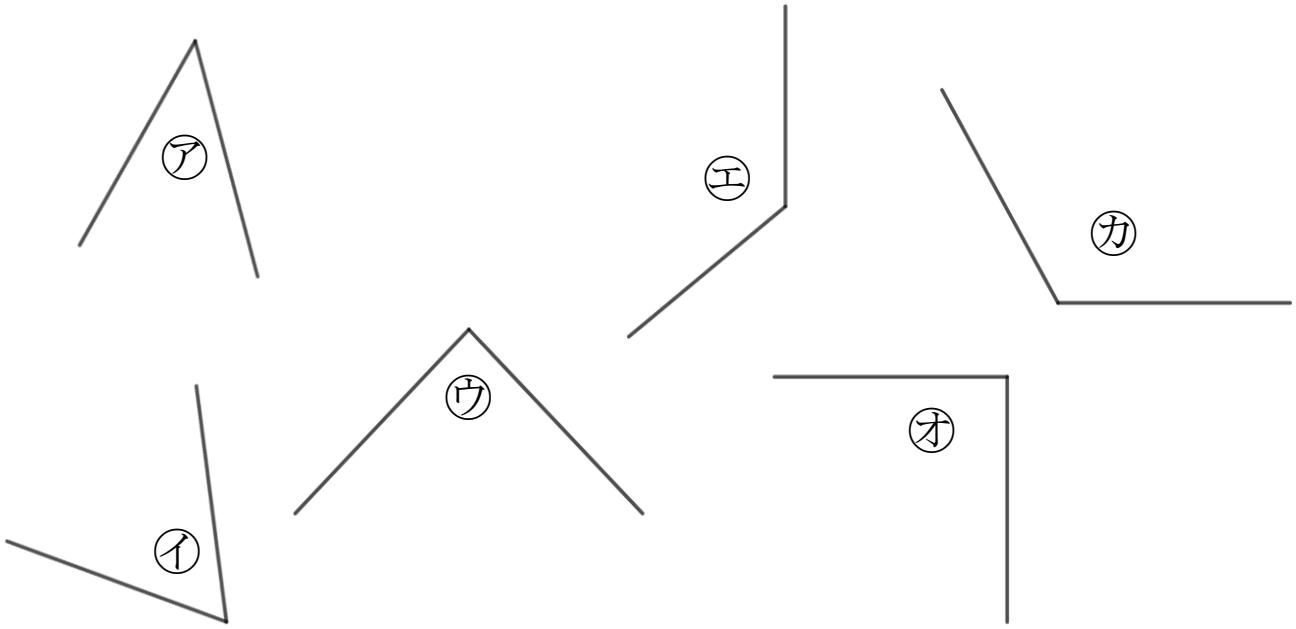

1　直角はどれですか。三角じょうぎをつかってぜんぶ見つけましょう。

答え：　㋒，㋔

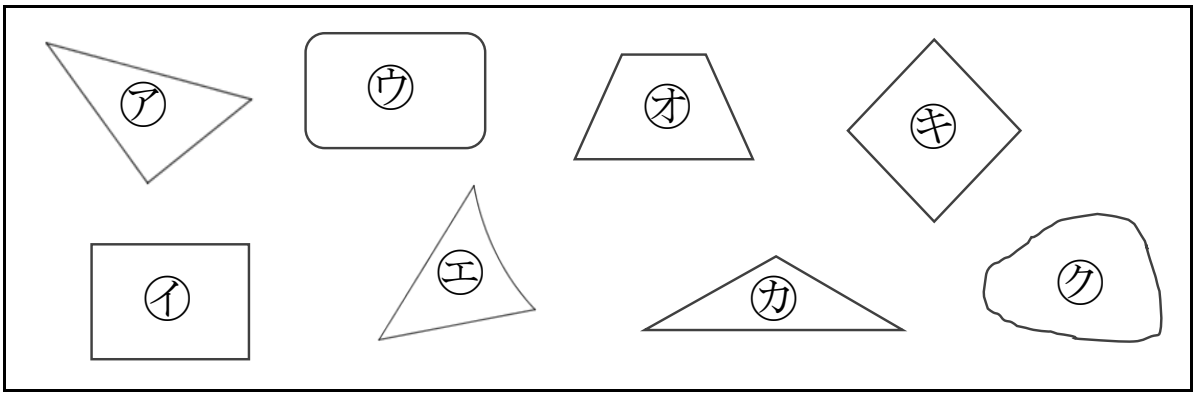

2　下の㋐～㋗から三角形や四角形を見つけましょう。

答え：　三角形…　㋐，㋕

四角形…　㋑，㋔，㋖

すらすらぷりんと

長方形と正方形 2　13

◎ 三角じょうぎの直角の角はどれ？

日にち：　　月　　日

名まえ

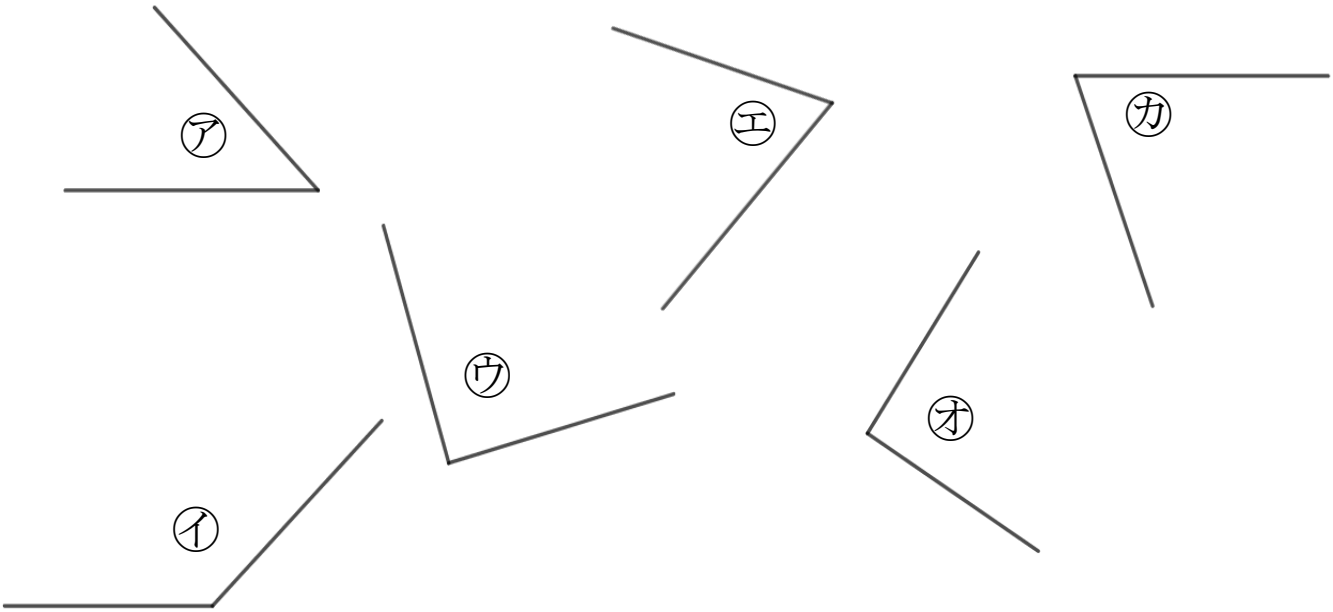

1　直角はどれですか。三角じょうぎをつかってぜんぶ見つけましょう。

答え：　㋒，㋔

2　つぎのもんだいに答えましょう。

①

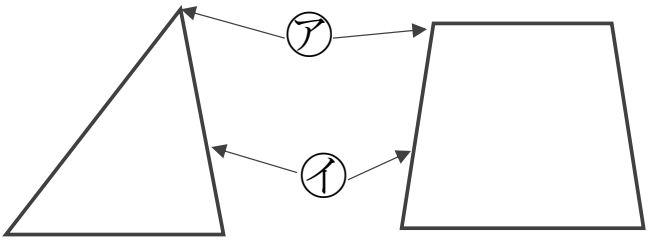

つぎの㋐、㋑の名前を答えましょう。

答え：　㋐…　ちょう点

㋑…　へん

②　三角形、四角形には、ちょう点やへんはそれぞれいくつありますか。

答え：　三角形…　ちょう点　3つ、へん　3本

四角形…　ちょう点　4つ、へん　4本

すらすらぷりんと

長方形と正方形 2

◎ 三角じょうぎの直角の角はどれ？

14

日にち：　　月　　日

名まえ

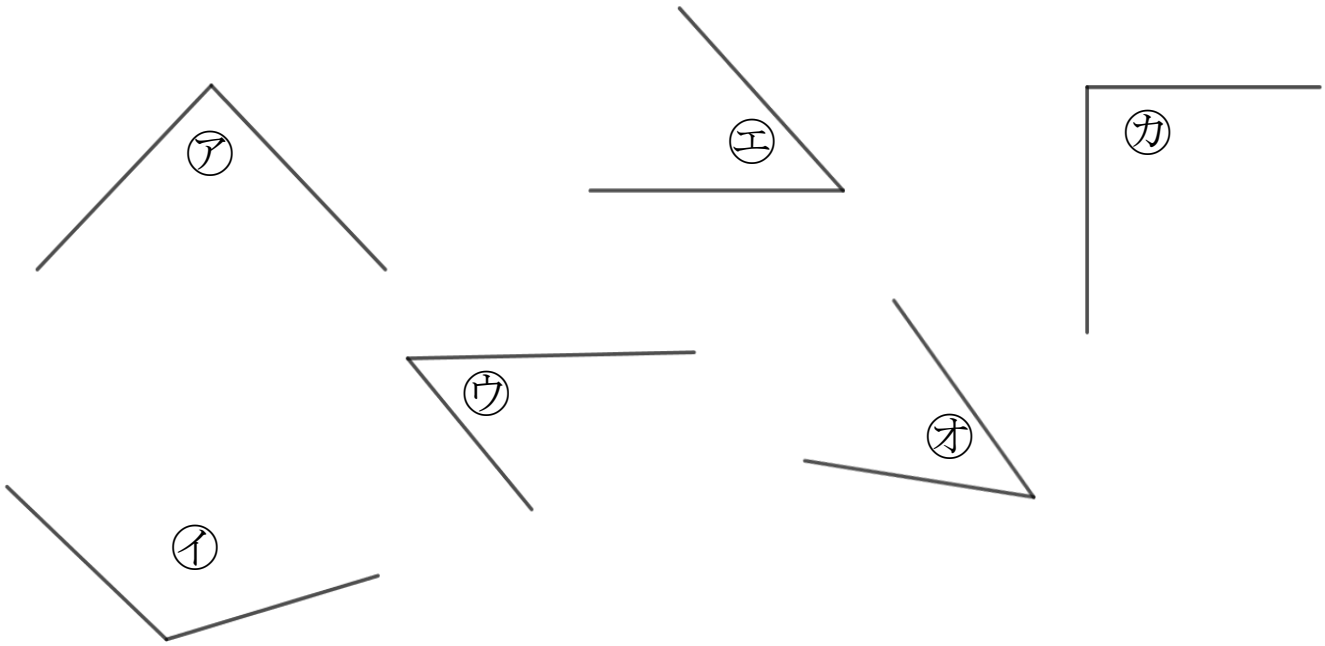

1　直角はどれですか。三角じょうぎをつかってぜんぶ見つけましょう。

答え：　ア，カ

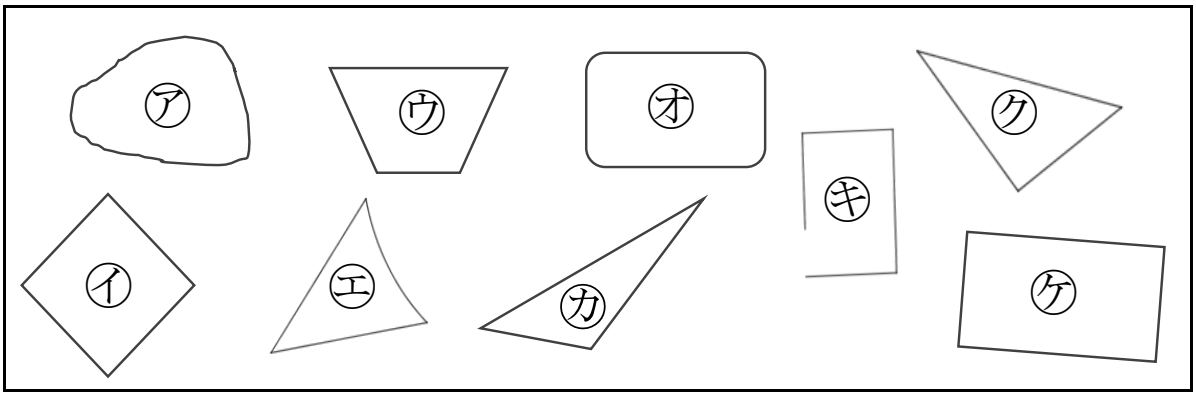

2　下の㋐～㋖から三角形や四角形を見つけましょう。

答え：　三角形…　カ，ク

四角形…　イ，ウ，ケ

すらすらぷりんと

長方形と正方形 2

15

◎ 三角じょうぎの直角の角はどれ？

めざせ75点！　　てん

名まえ

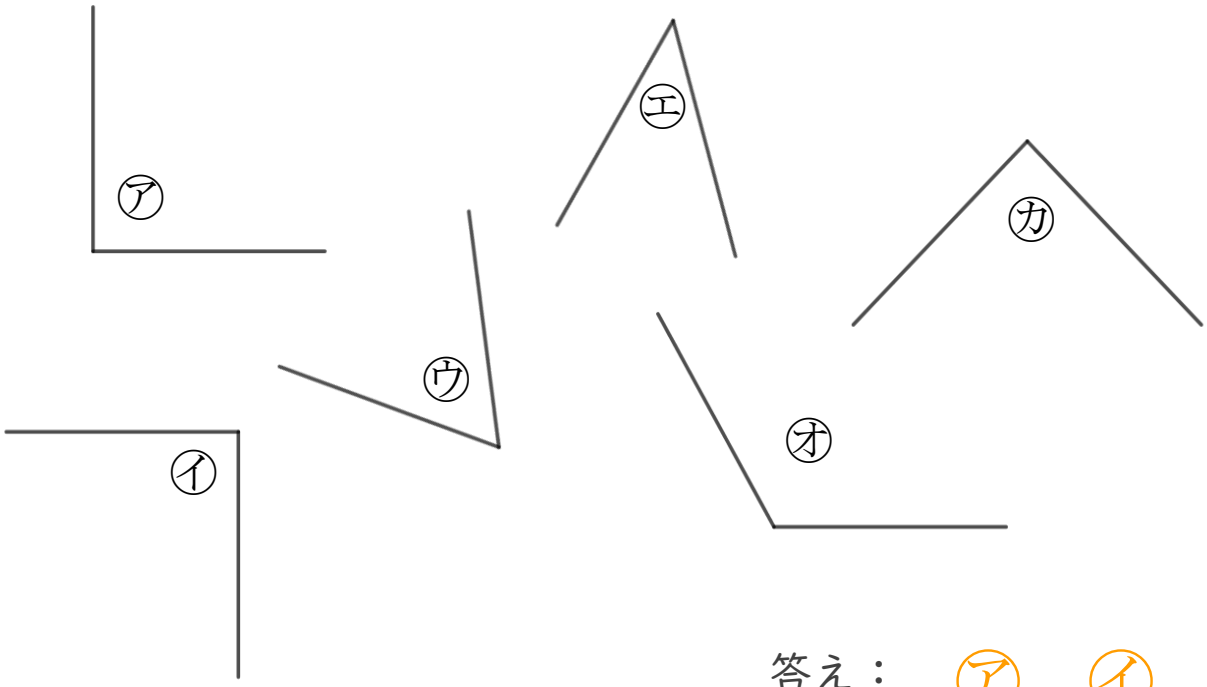

1　直角はどれですか。三角じょうぎをつかってぜんぶ見つけましょう。

(50点)

答え：　㋐，㋑，㋕

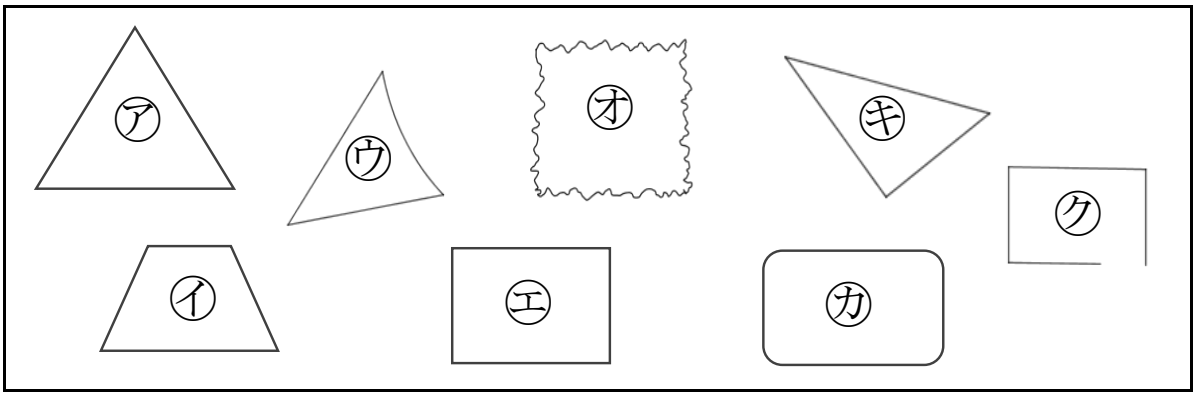

2　下の㋐～㋗から三角形や四角形を見つけましょう。　(各25点)

答え：　三角形…　㋐，㋖

四角形…　㋑，㋓

すらすらぷりんと

長方形と正方形 2　16

◎ 三角じょうぎの直角の角はどれ？

めざせ75点！　てん

名まえ

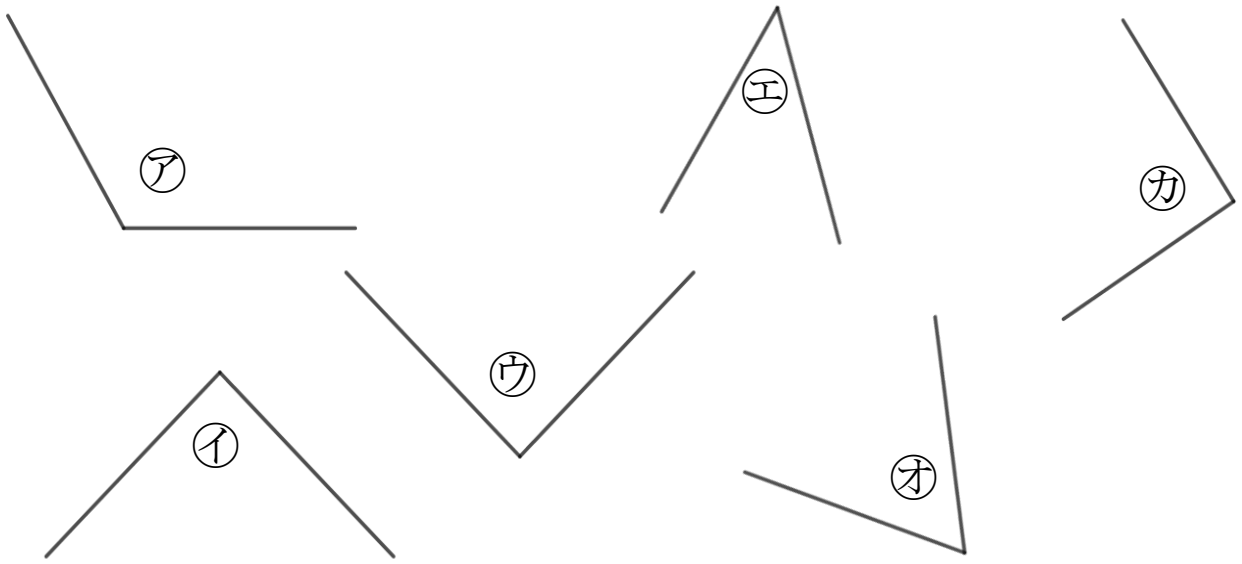

1　直角はどれですか。三角じょうぎをつかってぜんぶ見つけましょう。

(50点)

答え：　㋑，㋒，㋕

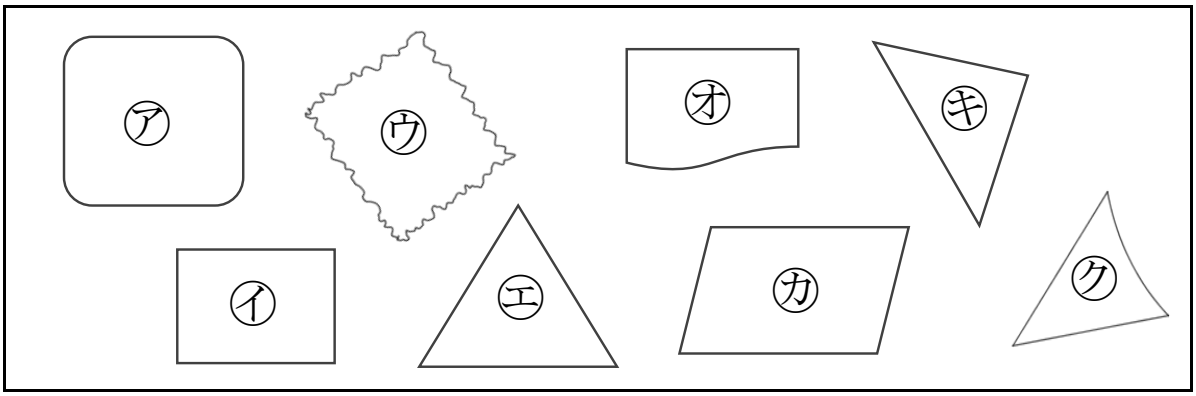

2　下の㋐～㋗から三角形や四角形を見つけましょう。　(各25点)

答え：　三角形…　㋓，㋖

四角形…　㋑，㋕

すらすらぷりんと