3けたの数 10

◎ いくつずつ
増えているかな（数直線）

12

日にち：　　月　　日

名まえ

・□にあう数をかきましょう。

①

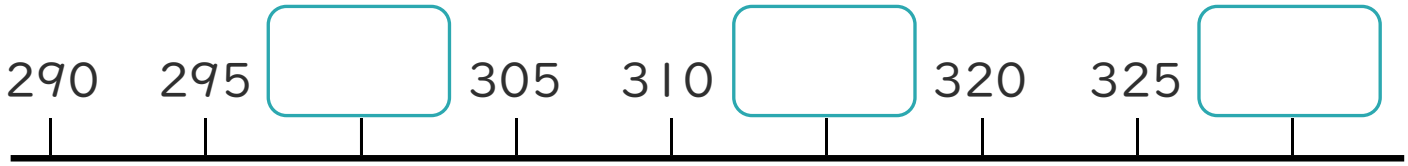

②

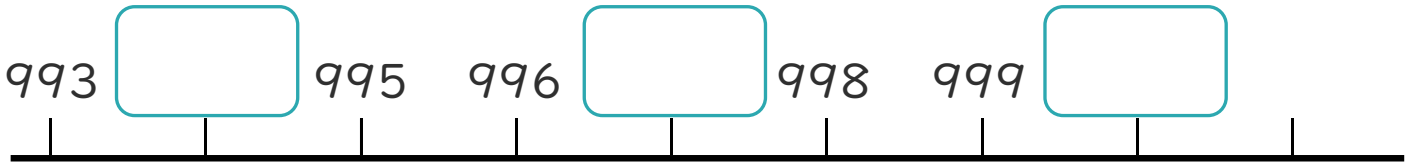

③

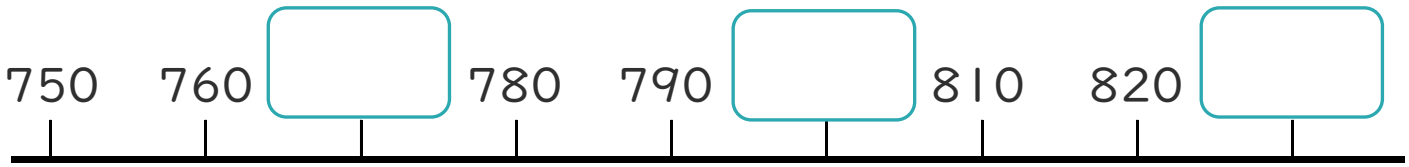

④

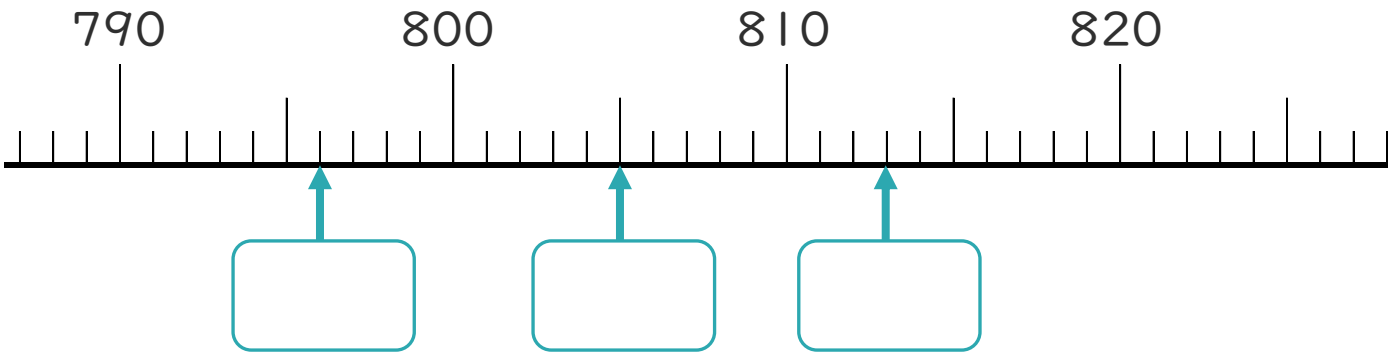

すらすらぷりんと

3けたの数 10

◎ いくつずつ増えているかな（数直線）

12

日にち：　　月　　日

名まえ

・□にあう数をかきましょう。

①

290　295　300　305　310　315　320　325　330

②

993　994　995　996　997　998　999　1000

③

750　760　770　780　790　800　810　820　830

④

790　800　810　820

796　805　813

すらすらぷりんと