4けたの数 13

◎ いくつずつふえているかな

16

めざせ90点！ てん

名まえ

1 □ に あう 数を 書きましょう。 (各10点)

①

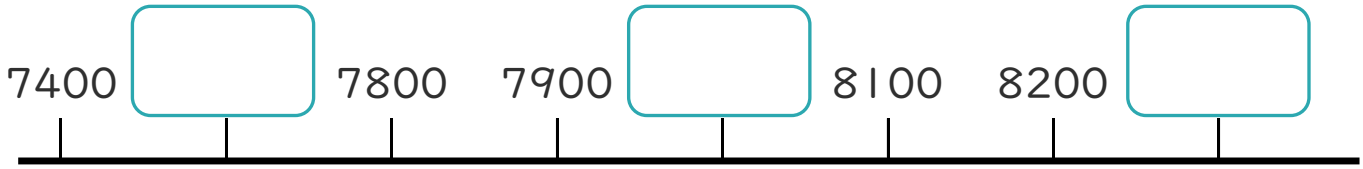

②

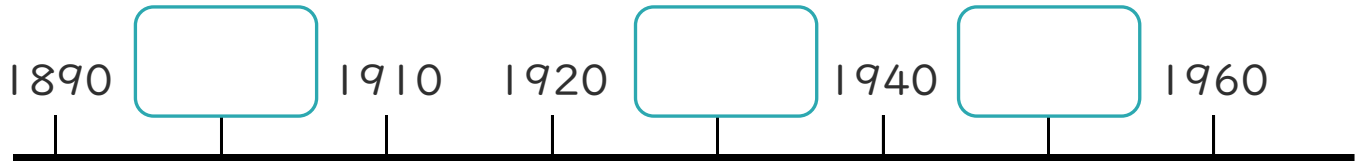

③

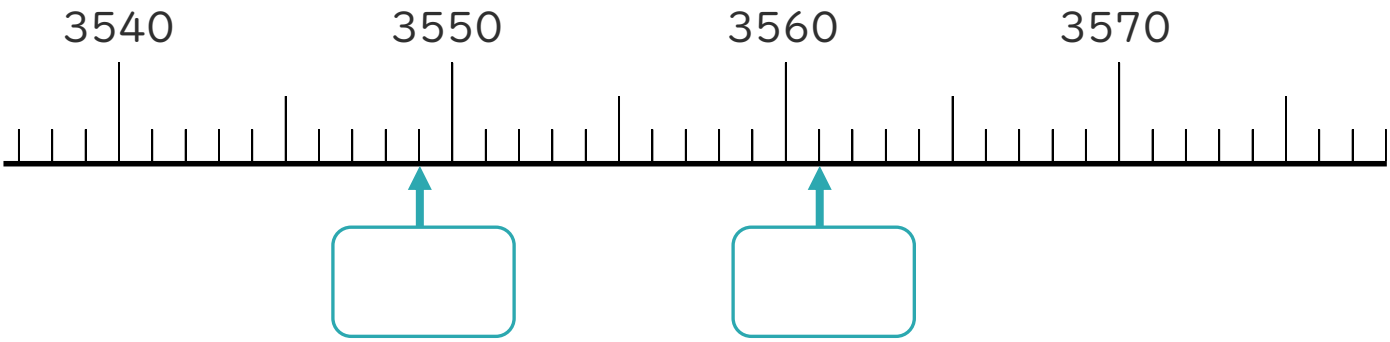

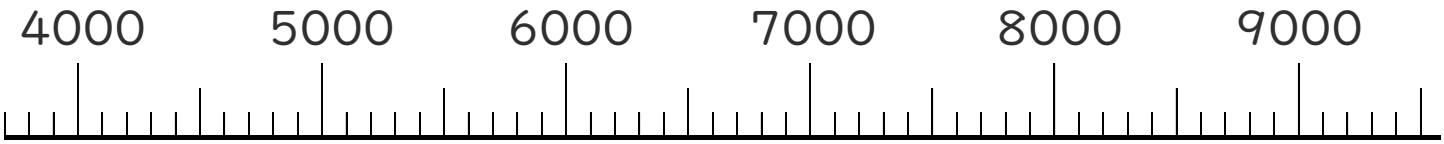

2 次の数を表すめもりに、↑ を書きましょう。(各10点)

① 5900　② 8200

すらすらぷりんと

4けたの数 13

◎ いくつずつふえているかな

16

めざせ90点！ てん

名まえ

1 □ に あう 数を 書きましょう。 (各10点)

①

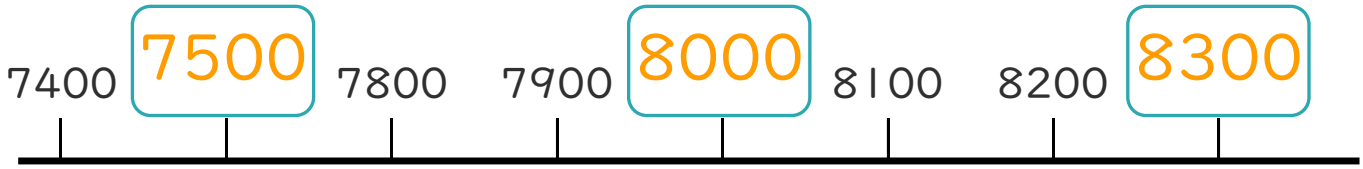

②

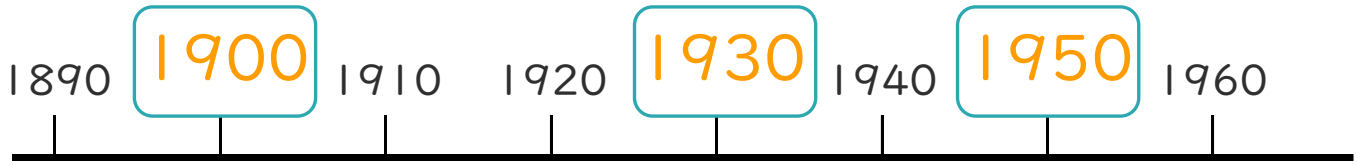

③

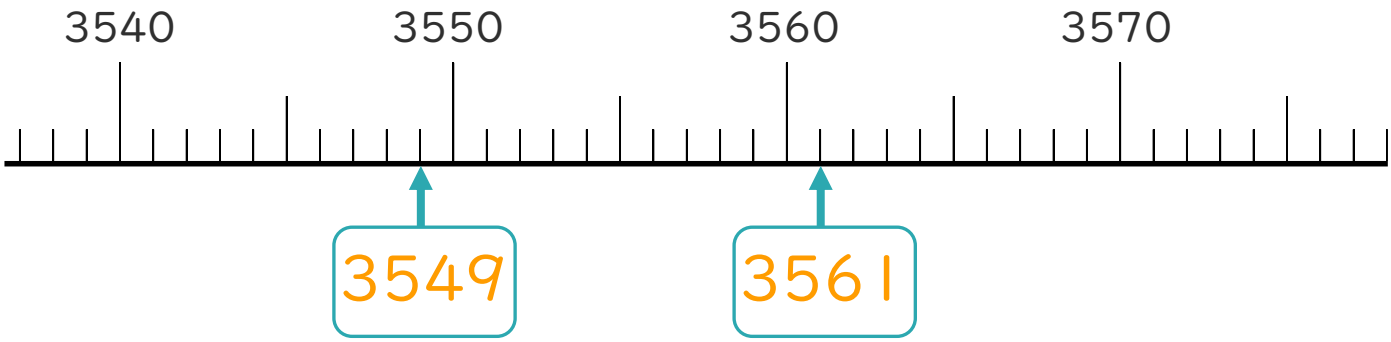

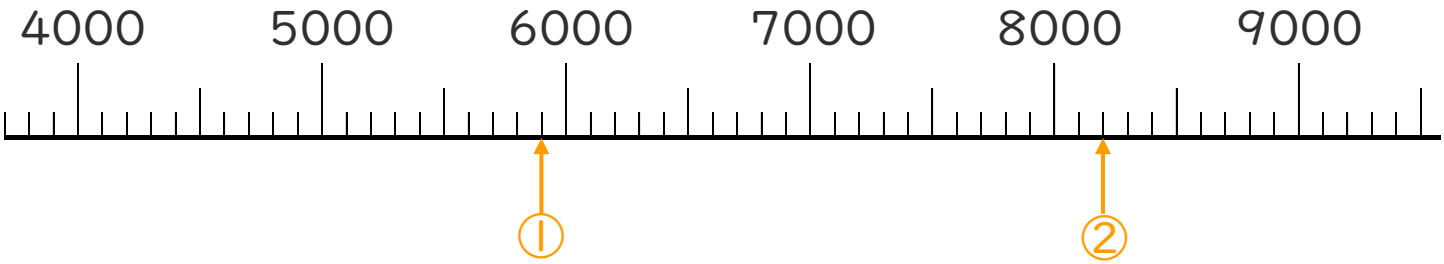

2 次の数を表すめもりに、↑ を書きましょう。(各10点)

① 5900　② 8200

すらすらぷりんと