長方形と正方形 8

◎ 長方形や直角三角形をかいてみよう

2

日にち：　　月　　日

名まえ

・つぎの形をかきましょう。(うすい線はなぞりましょう。)

①

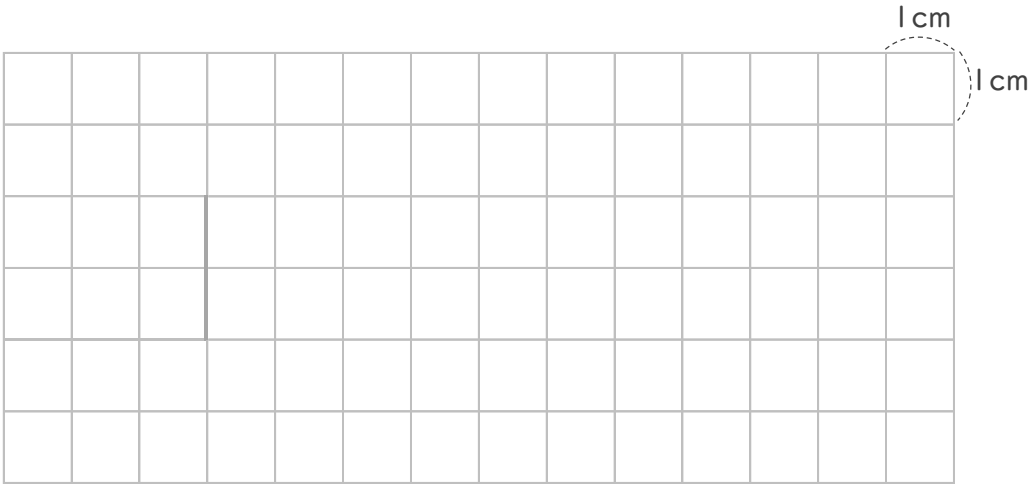

たて２cm、よこ５cmの長方形。

②

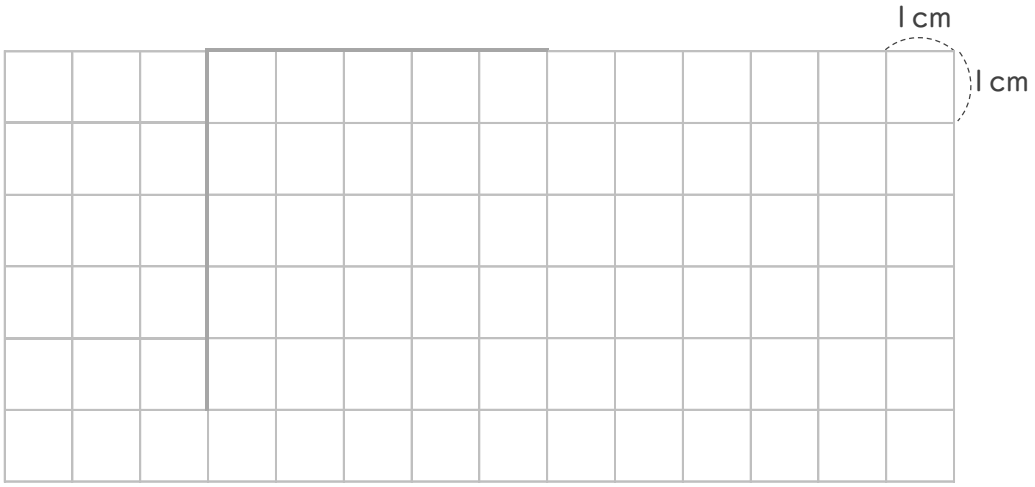

１つのへんの長さが ５cmの正方形。

③

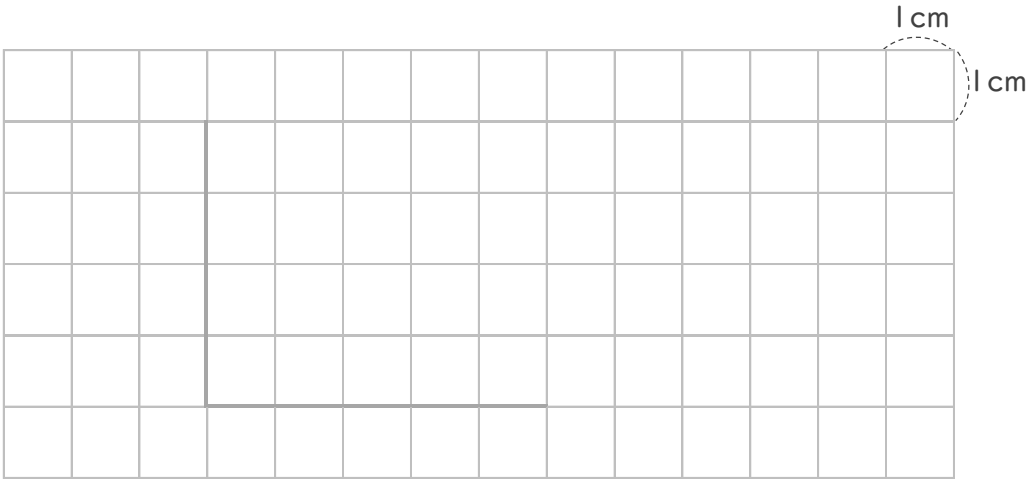

４cmのへんと ５cmのへんの間に、直角のかどがある直角三角形。

すらすらぷりんと

長方形と正方形 8

◎ 長方形や直角三角形をかいてみよう

2

日にち：　　月　　日

名まえ

・つぎの形をかきましょう。(うすい線はなぞりましょう。)

①

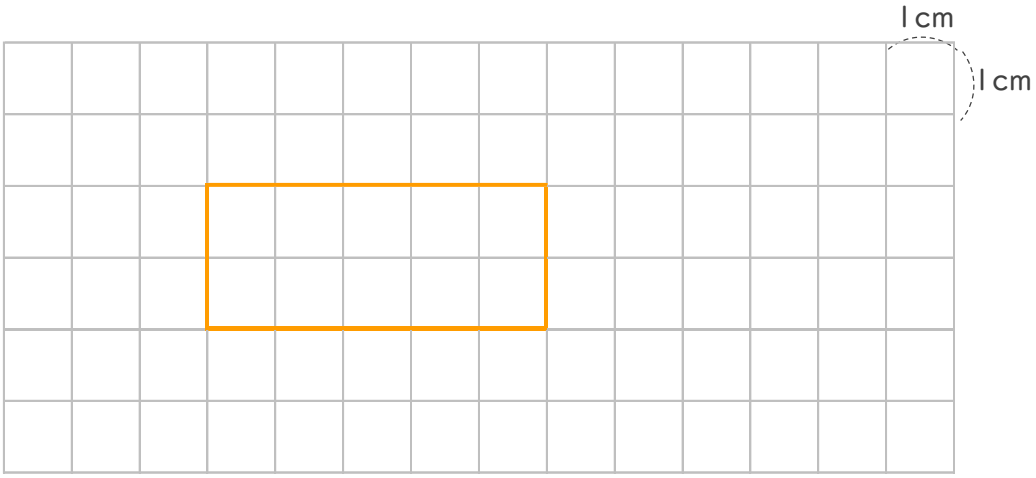

たて２cm、よこ５cmの長方形。

②

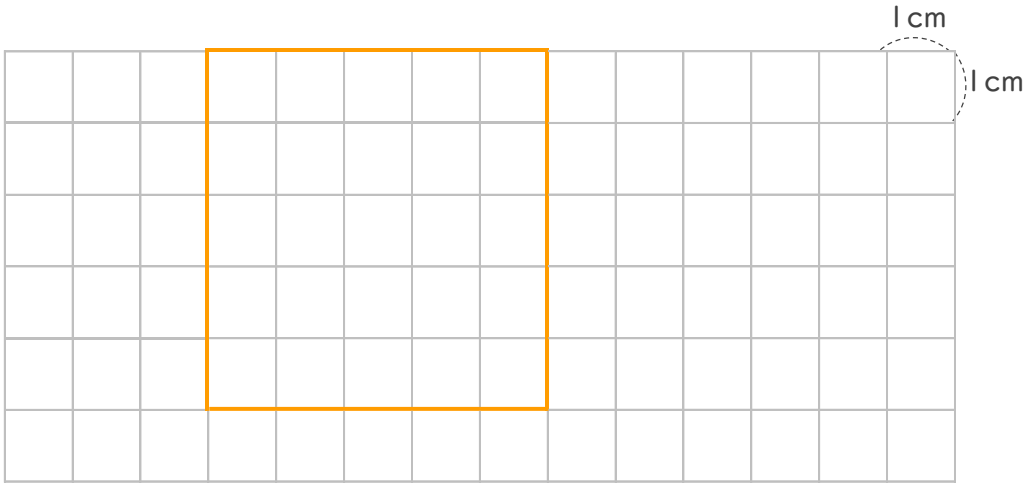

１つのへんの長さが ５cmの正方形。

③

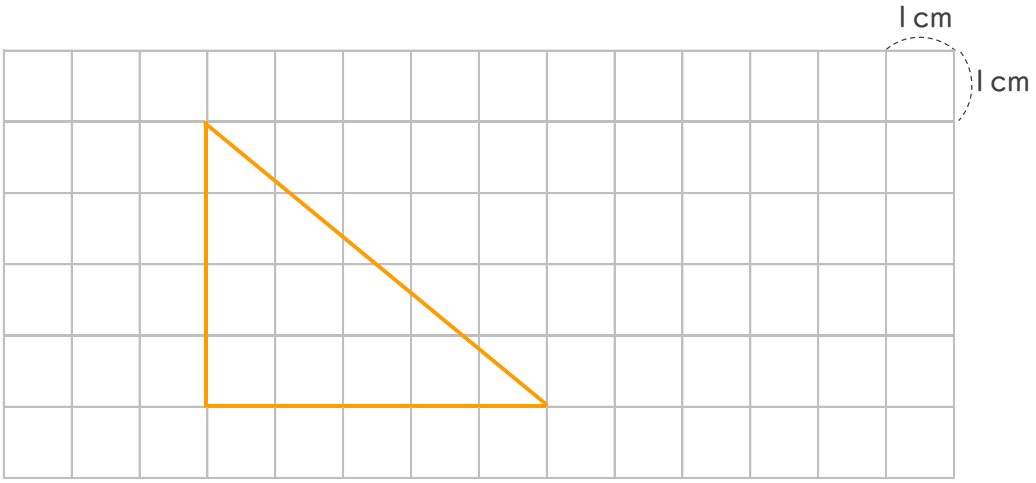

４cmのへんと ５cmのへんの間に、直角のかどがある直角三角形。

すらすらぷりんと