4けたの数 11 3

◎ 数百のたし算・ひき算

日にち：　　月　　日

名まえ

・たし算を しましょう。

①

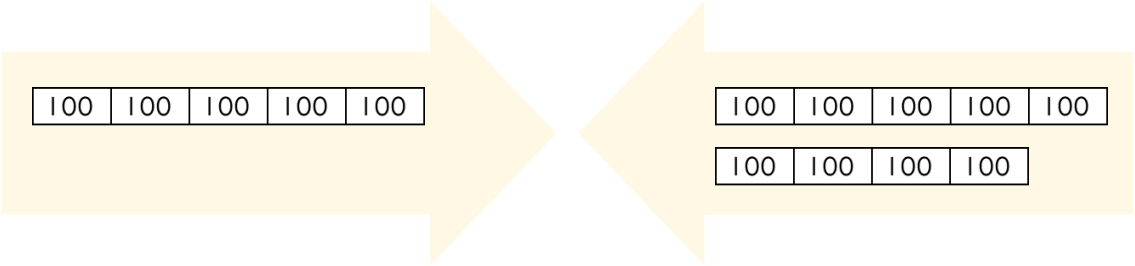

５００＋９００ ＝

②

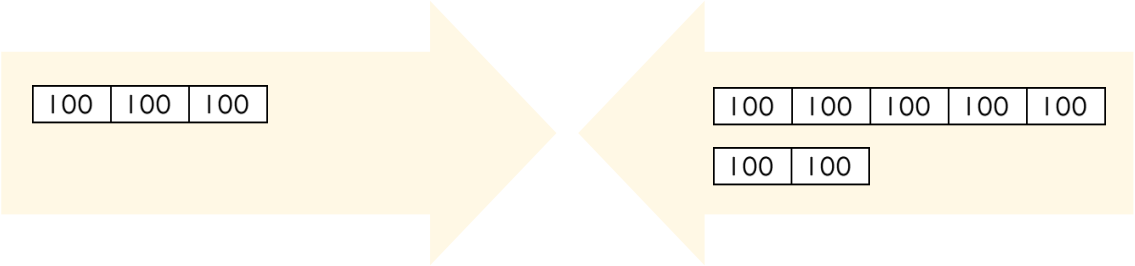

３００＋７００ ＝

・ひき算を しましょう。

①

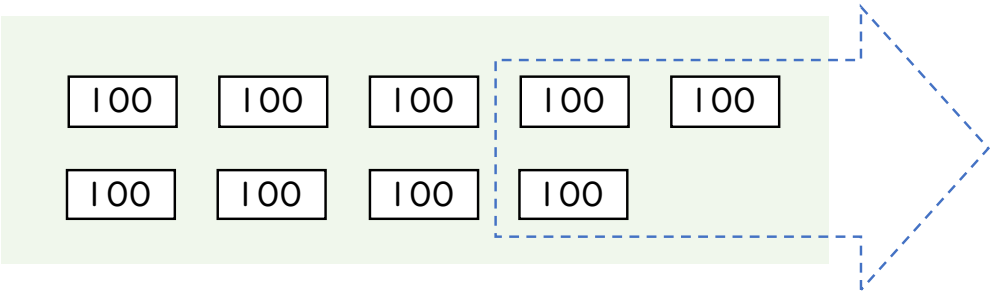

９００－３００ ＝

②

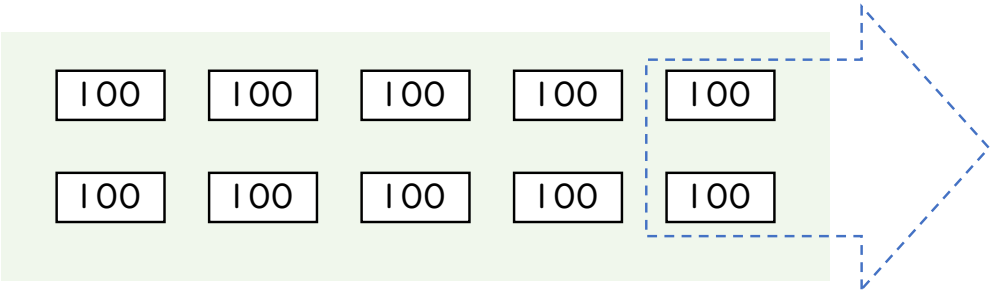

１０００－２００ ＝

すらすらぷりんと

4けたの数 11 3

◎ 数百のたし算・ひき算

日にち：　　月　　日

名まえ

・たし算を しましょう。

①

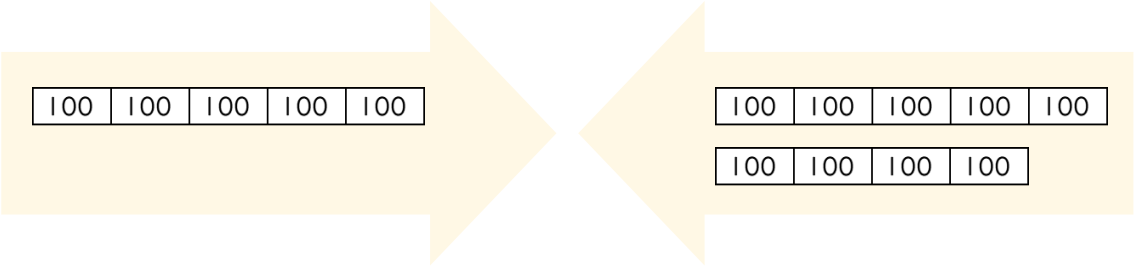

５００＋９００ ＝ １４００

②

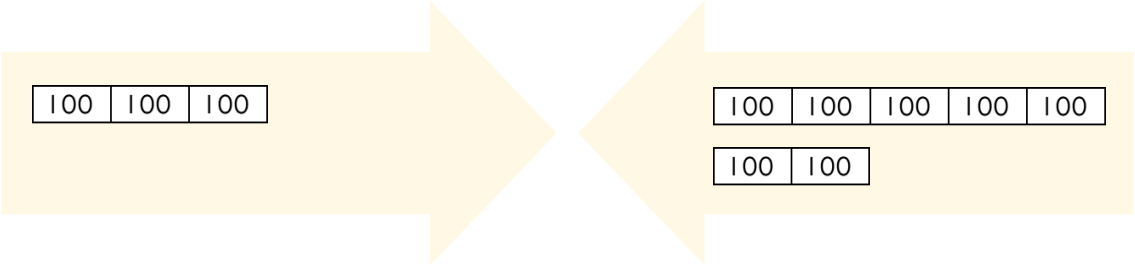

３００＋７００ ＝ １０００

・ひき算を しましょう。

①

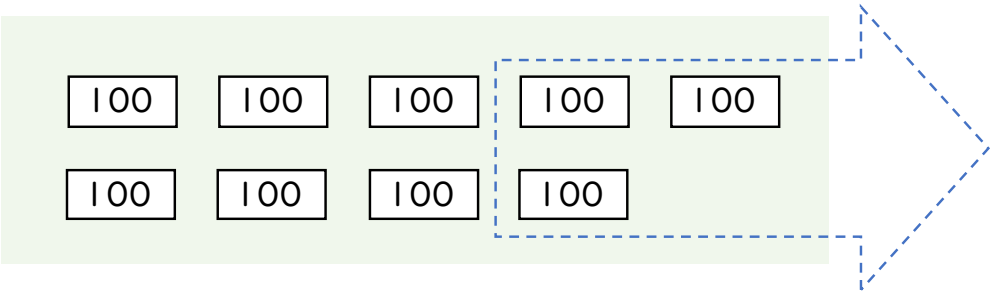

９００－３００ ＝ ６００

②

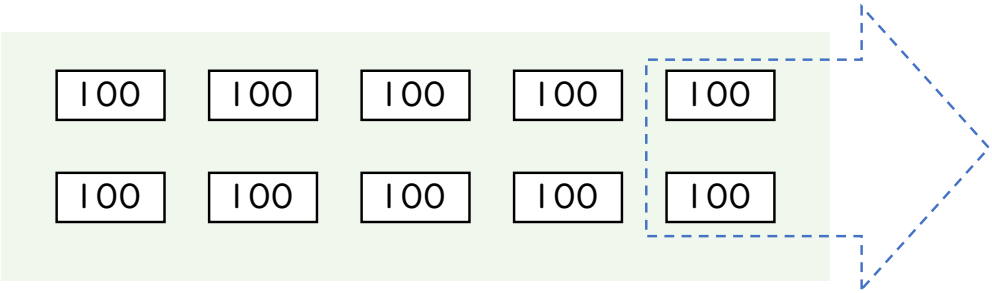

１０００－２００ ＝ ８００

すらすらぷりんと