長方形と正方形 8

◎ 長方形や直角三角形をかいてみよう

3

日にち：　　月　　日

名まえ

・つぎの形をかきましょう。(うすい線はなぞりましょう。)

①

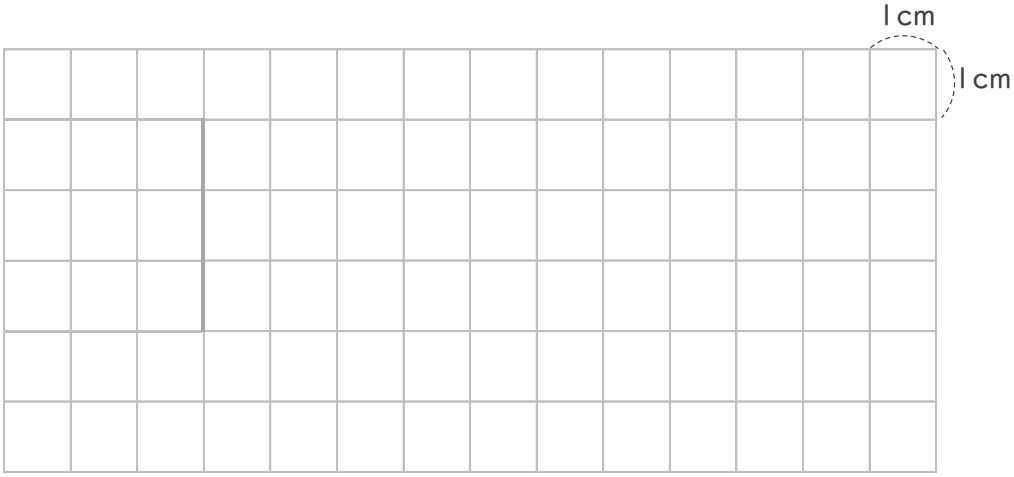

たて３cm、よこ６cmの長方形。

②

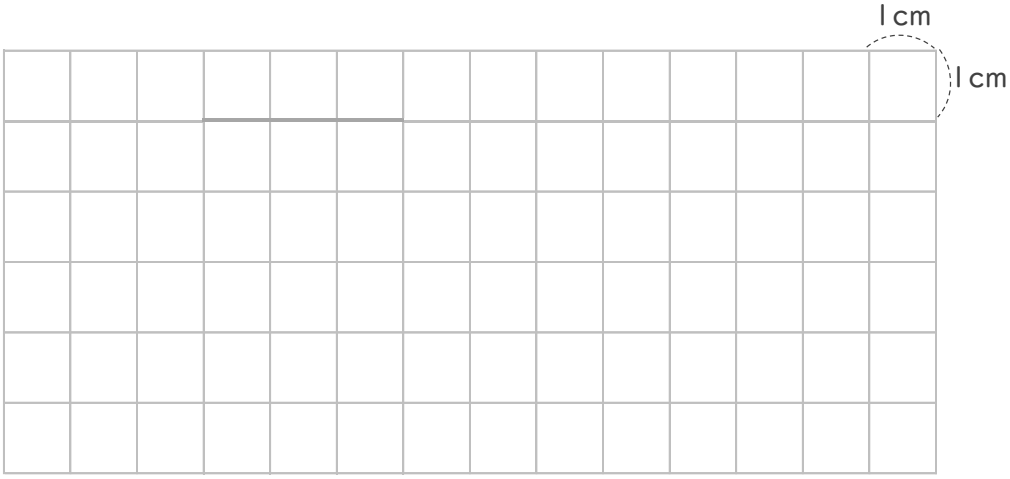

１つのへんの長さが ３cmの正方形。

③

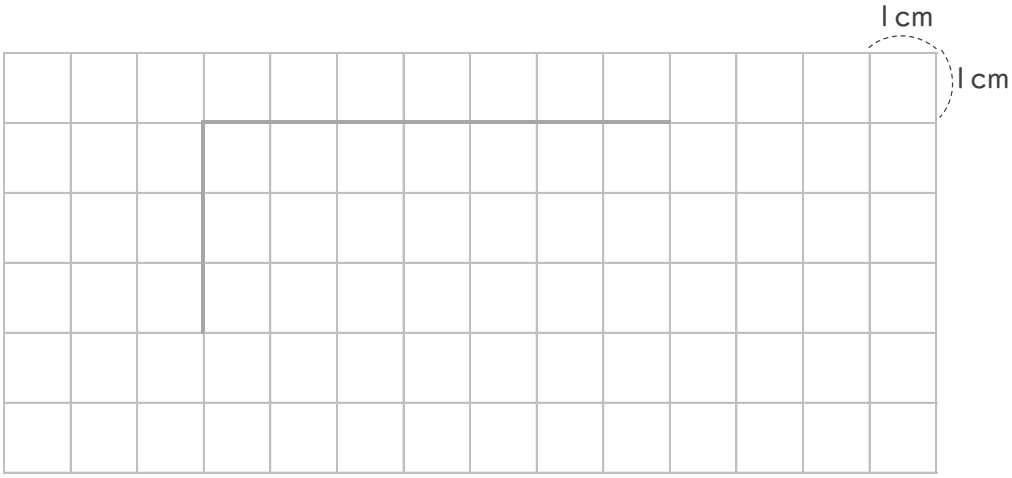

３cmのへんと ７cmのへんの間に、直角のかどがある直角三角形。

すらすらぷりんと

長方形と正方形 8

◎ 長方形や直角三角形をかいてみよう

3

日にち：　　月　　日

名まえ

・つぎの形をかきましょう。(うすい線はなぞりましょう。)

①

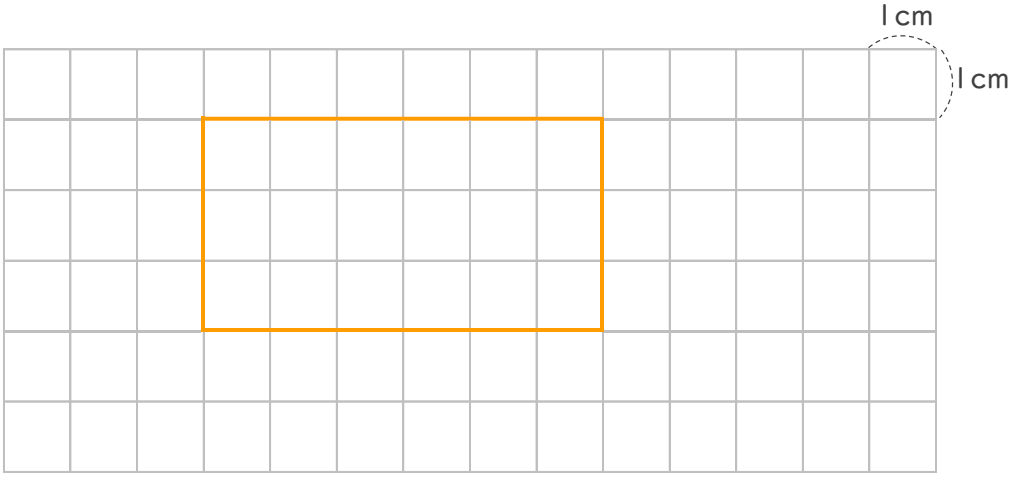

たて３cm、よこ６cmの長方形。

②

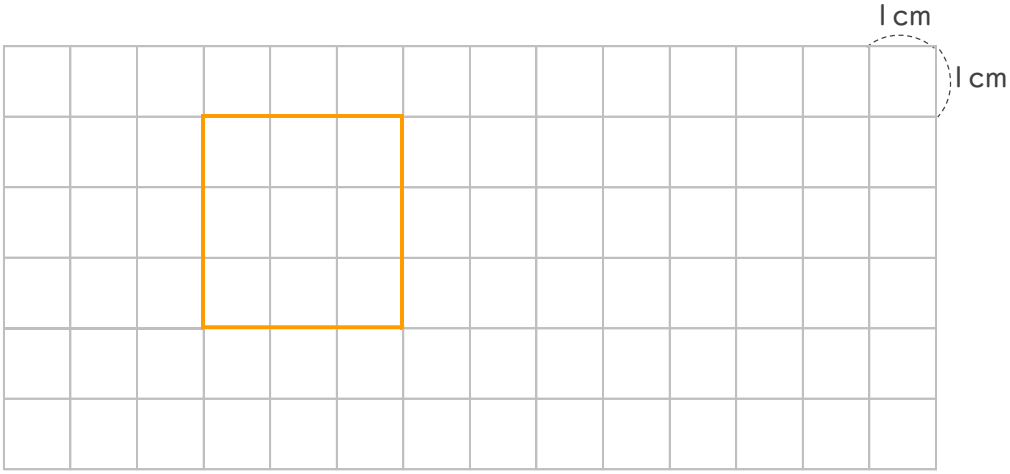

１つのへんの長さが ３cmの正方形。

③

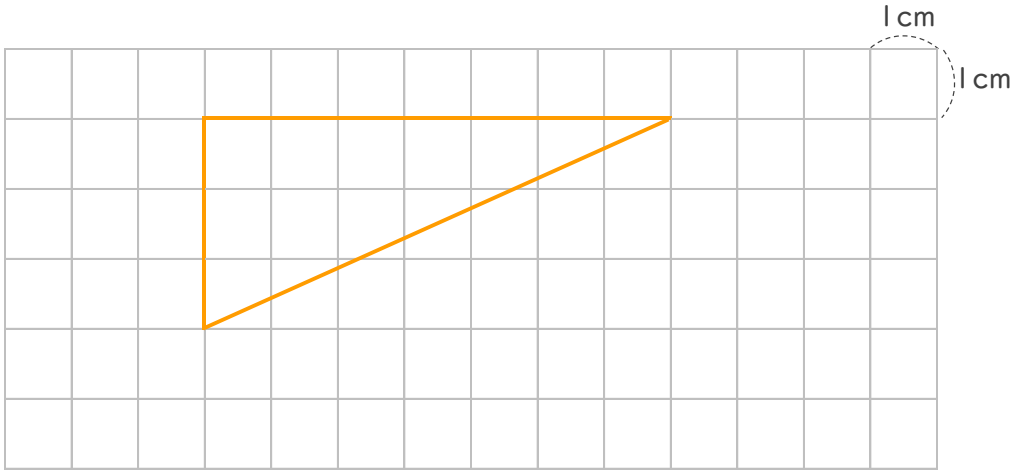

３cmのへんと ７cmのへんの間に、直角のかどがある直角三角形。

③ 確認　答え

すらすらぷりんと