4けたの数 II

◎ 数百のたし算・ひき算

4

日にち：　　月　　日

名まえ

・たし算を しましょう。

①

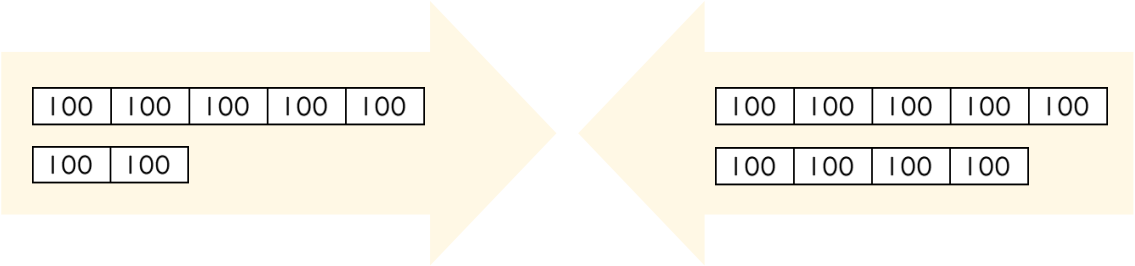

７００＋９００ ＝

②

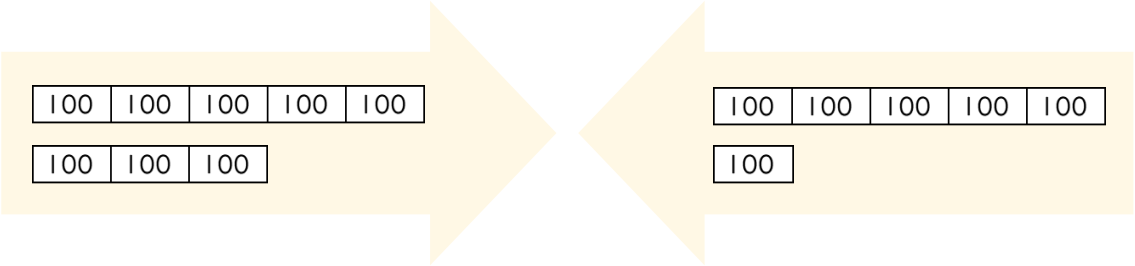

８００＋６００ ＝

・ひき算を しましょう。

①

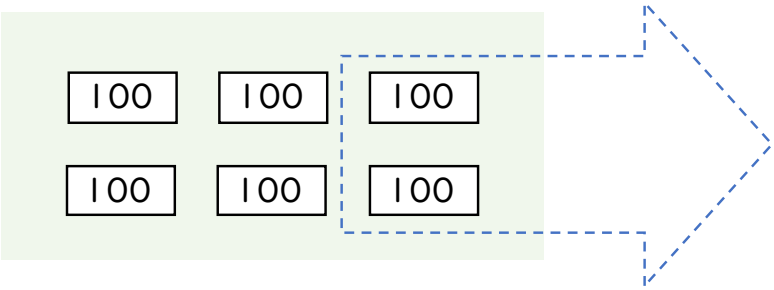

６００－２００ ＝

②

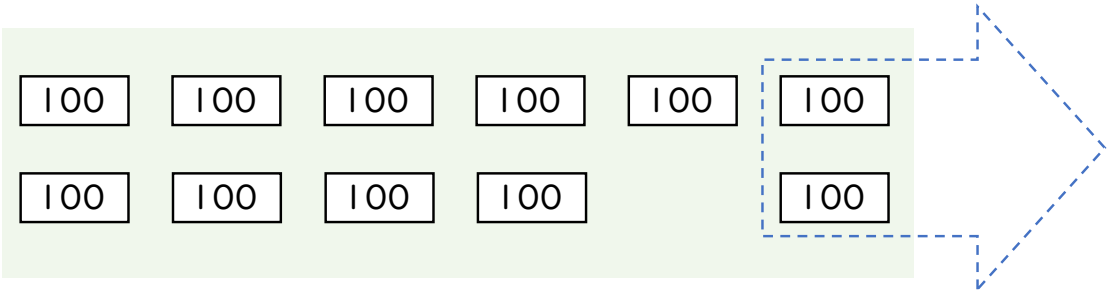

１１００－２００ ＝

すらすらぷりんと

4けたの数 11

◎ 数百のたし算・ひき算

4

日にち：　　月　　日

名まえ

・たし算を しましょう。

①

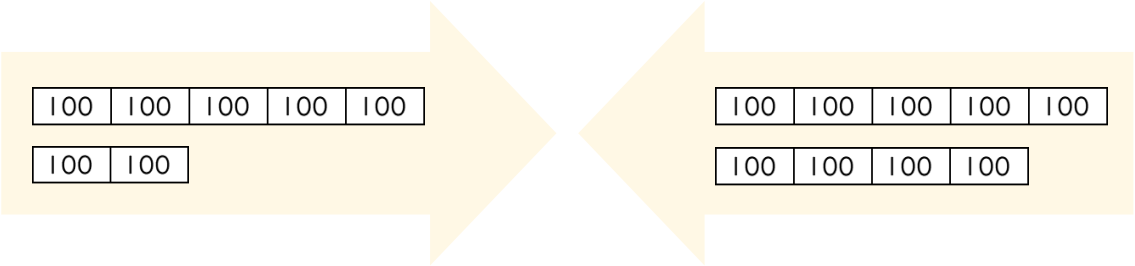

700＋900 ＝ 1600

②

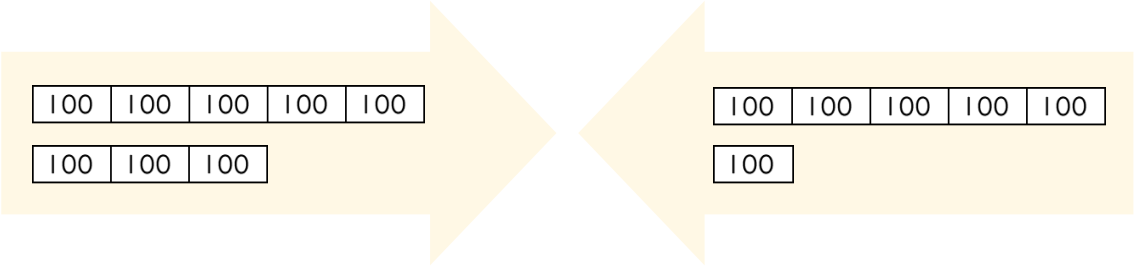

800＋600 ＝ 1400

・ひき算を しましょう。

①

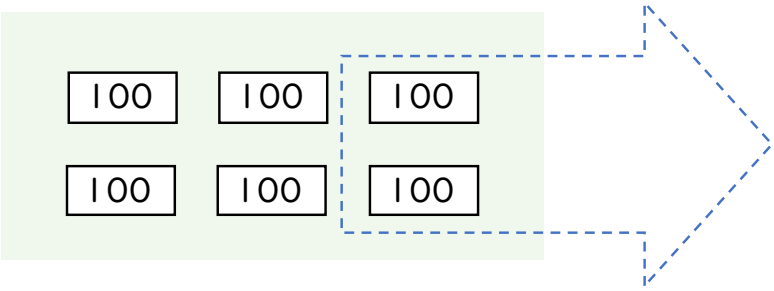

600－200 ＝ 400

②

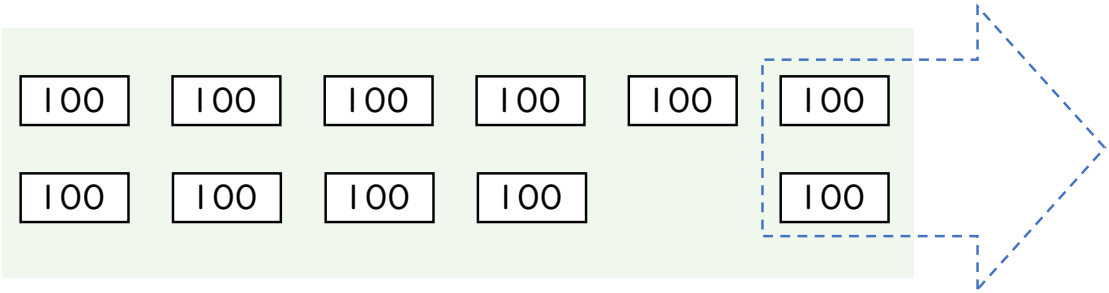

1100－200 ＝ 900

すらすらぷりんと