長方形と正方形 8

◎ 長方形や直角三角形をかいてみよう

4

日にち：　　月　　日

名まえ

・つぎの形をかきましょう。(うすい線はなぞりましょう。)

①

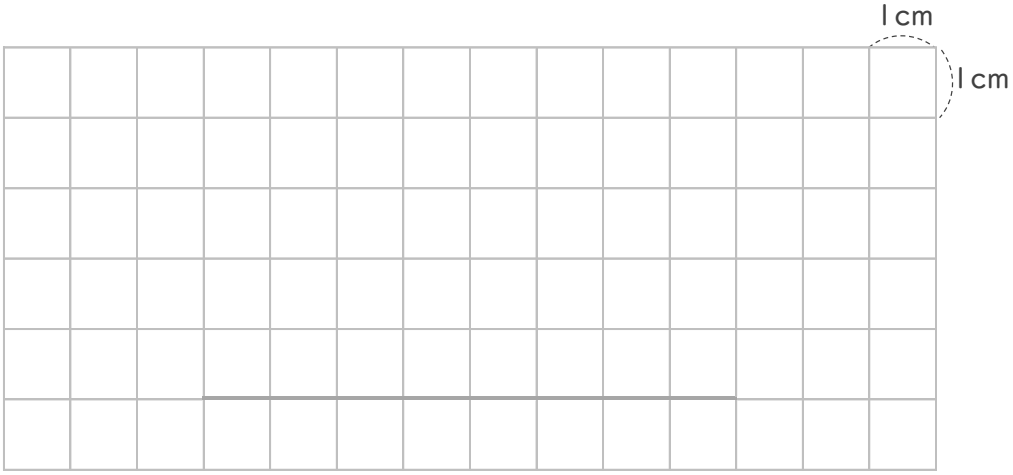

たて４cm、よこ８cmの長方形。

②

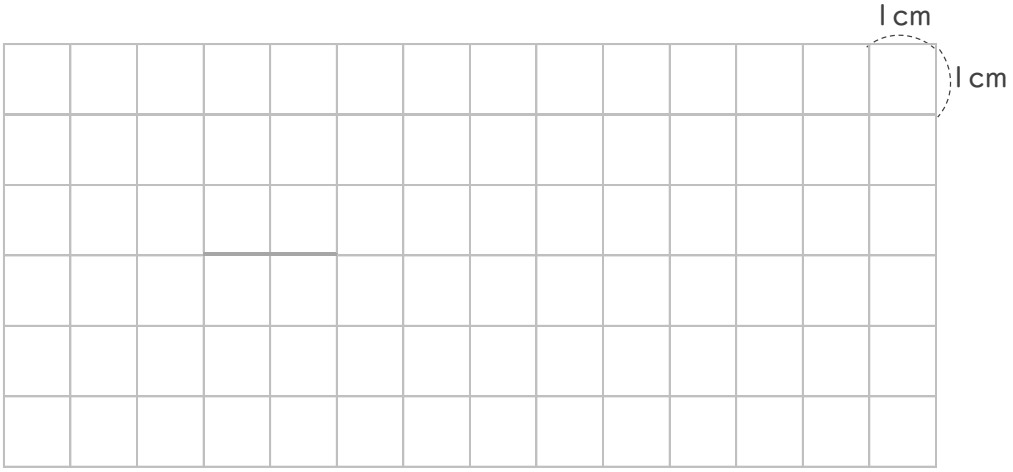

１つのへんの長さが ２cmの正方形。

③

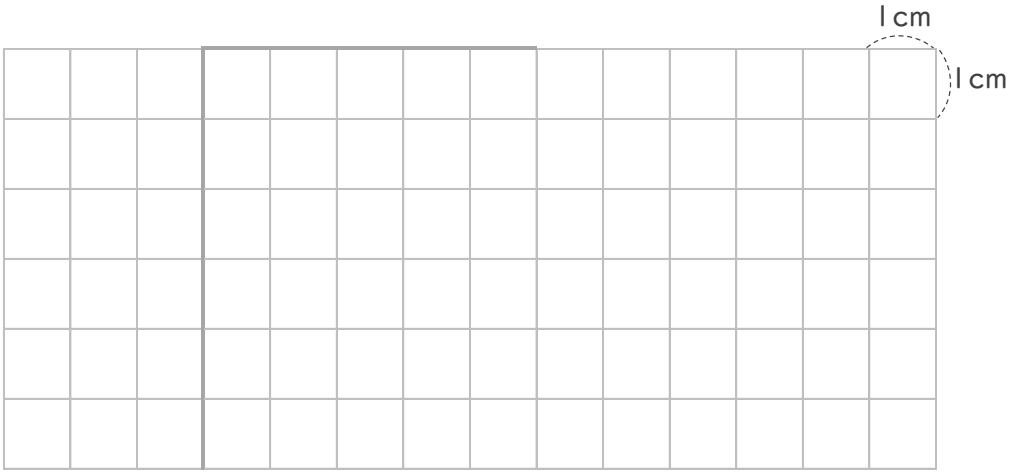

６cmのへんと ５cmのへんの間に、直角のかどがある直角三角形。

すらすらぷりんと

長方形と正方形 8

◎ 長方形や直角三角形をかいてみよう

4

日にち：　　月　　日

名まえ

・つぎの形をかきましょう。(うすい線はなぞりましょう。)

①

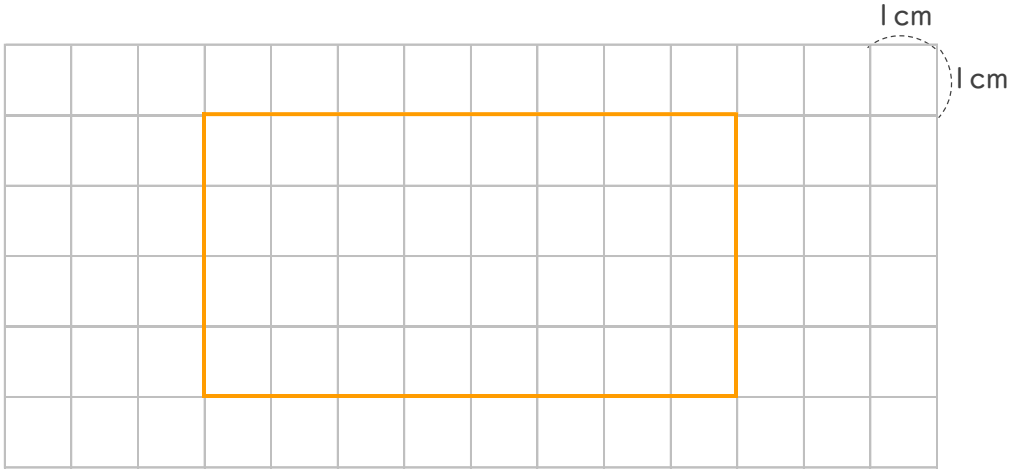

たて４cm、よこ８cmの長方形。

②

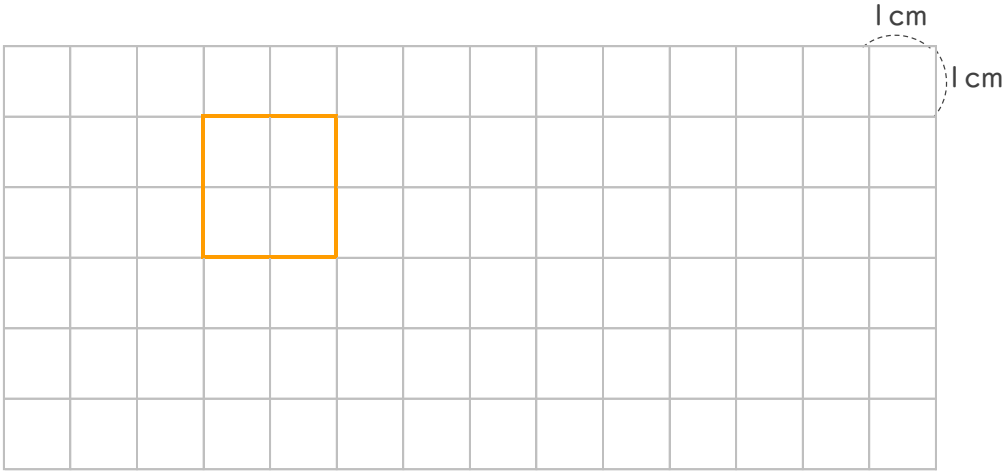

１つのへんの長さが ２cmの正方形。

③

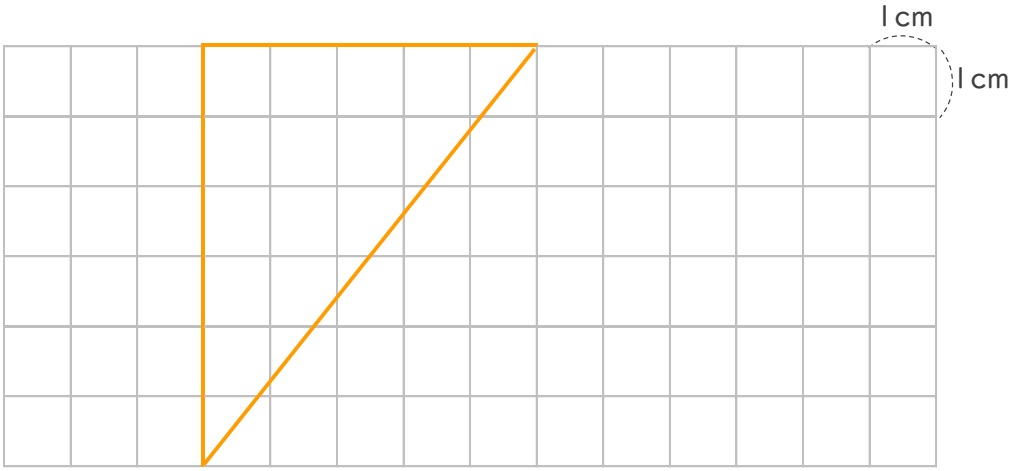

６cmのへんと ５cmのへんの間に、直角のかどがある直角三角形。

すらすらぷりんと