3けたの数 7 4

◎ 10を集めた数

日にち：　　月　　日

名まえ

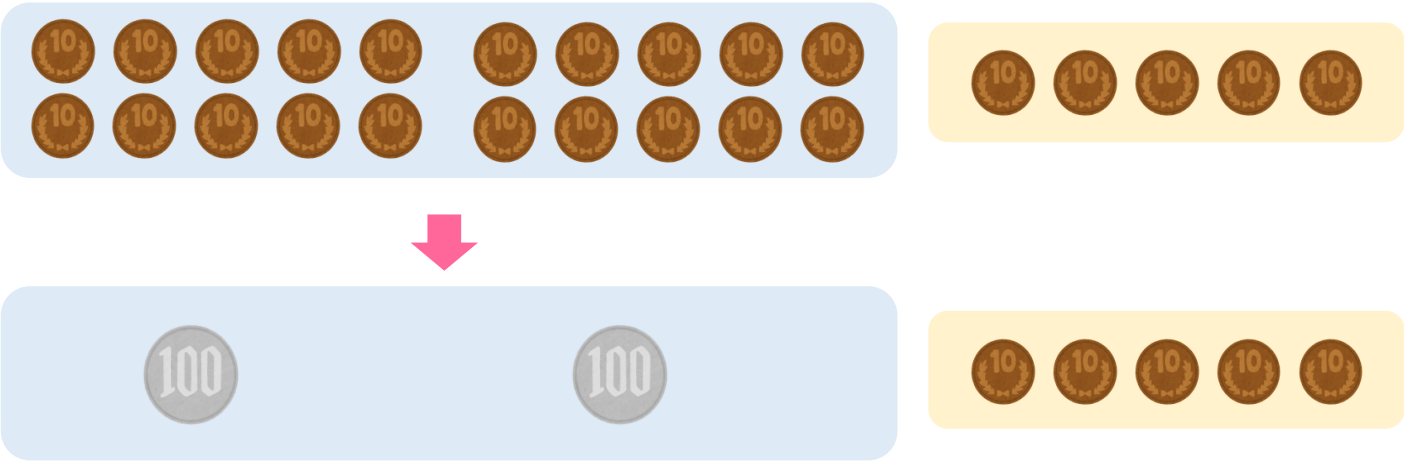

・ 10を 25こ あつめた 数はいくつ ですか。

10が 25こ
- 10が 20こ → [　]
- 10が 5こ → [　]

→ [　]

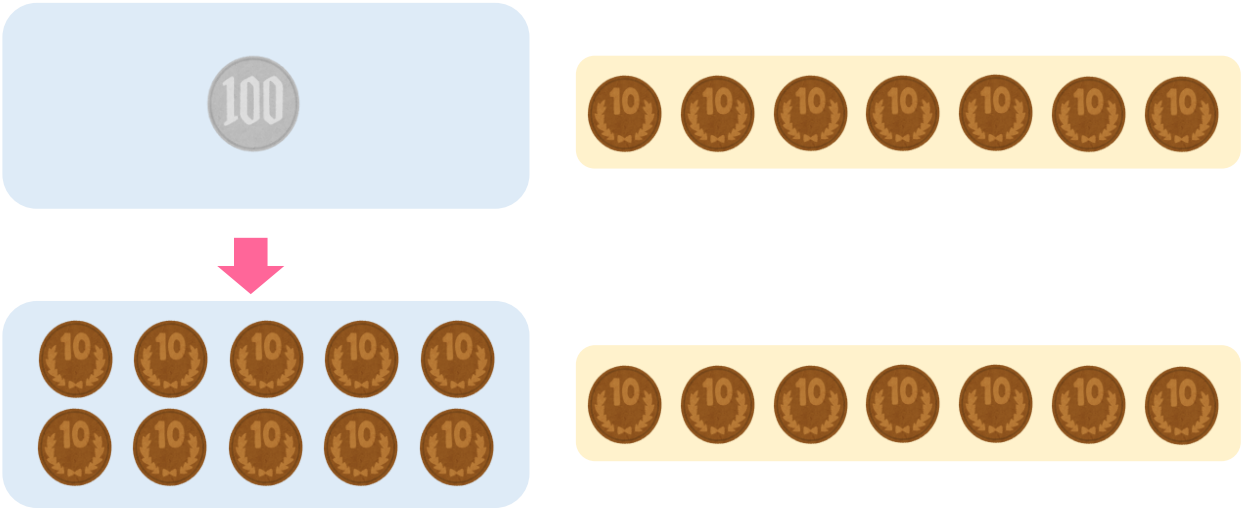

・ 170は、 10を 何こ あつめた 数ですか。

170
- 100 → 10が [　] こ
- 70 → 10が [　] こ

→ 10が [　] こ

すらすらぷりんと

3けたの数 7 4

◎ 10を集めた数

日にち：　　月　　日

名まえ

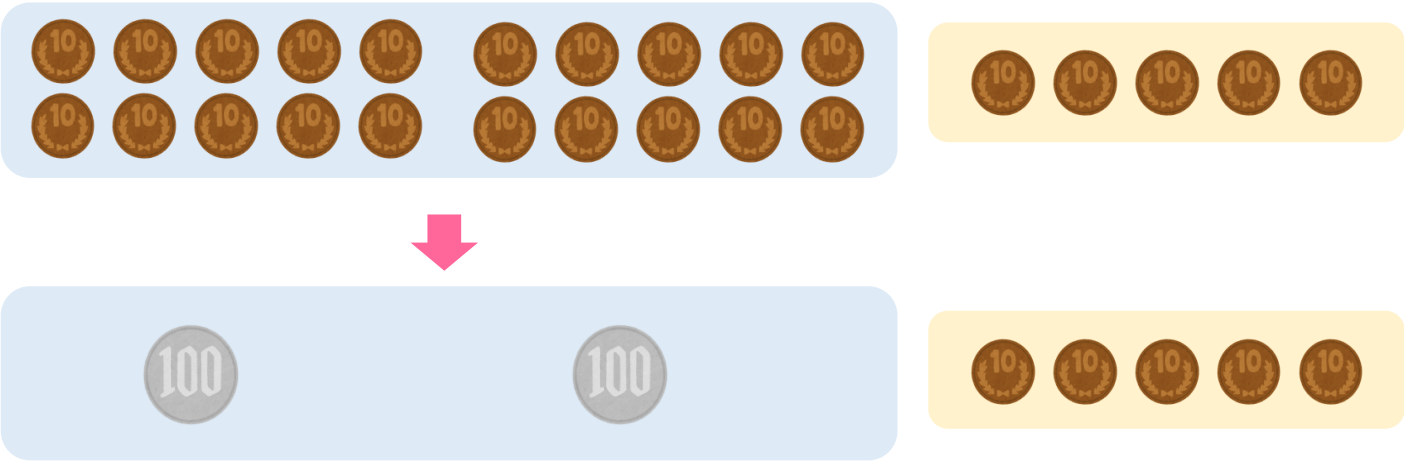

・ 10を 25こ あつめた 数はいくつ ですか。

10が 25こ ＜ 10が 20こ → 200 ／ 10が 5こ → 50 ＞ 250

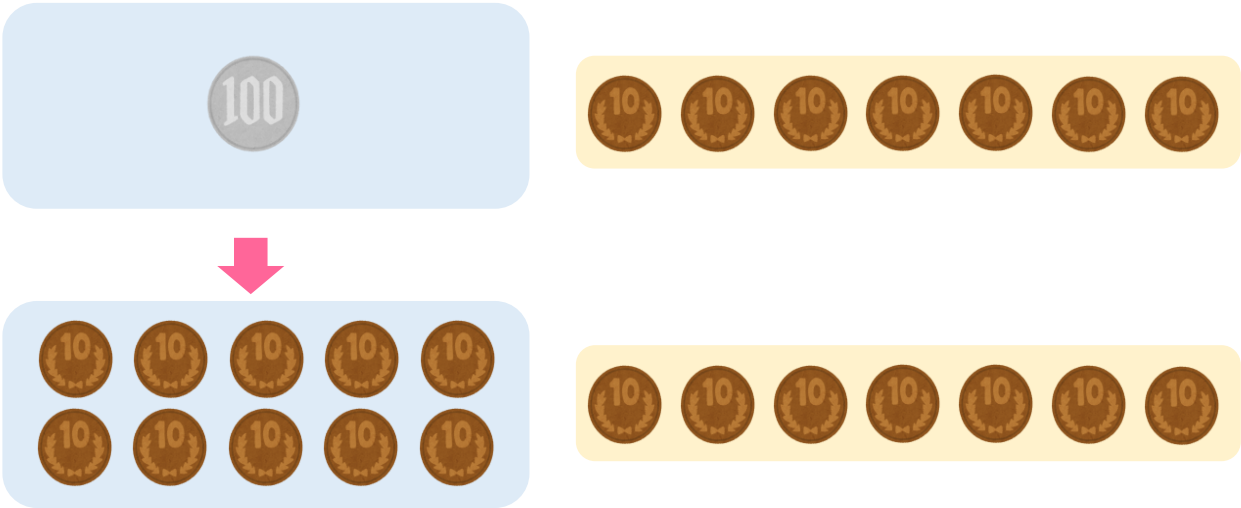

・ 170は、 10を 何こ あつめた 数ですか。

170 ＜ 100 → 10が 10 こ ／ 70 → 10が 7 こ ＞ 10が 17 こ

すらすらぷりんと