4けたの数 15

◎ 一万までの数の線

6

日にち：　　月　　日

名まえ

・ □ に あう 数を 書きましょう。　（うすい字はなぞりましょう。）

①

6500　7000　7500　8000　□　9000　9500　□

②

9300　9400　9500　9600　□　9800　9900　□

③

9930　□　9950　□　9970　9980　□　10000

④

9970　9980　9990　10000

9978　□　□

すらすらぷりんと

4けたの数 15 6

◎ 一万までの数の線

日にち：　　月　　日

名まえ

・□ に あう 数を 書きましょう。　（うすい字はなぞりましょう。）

①

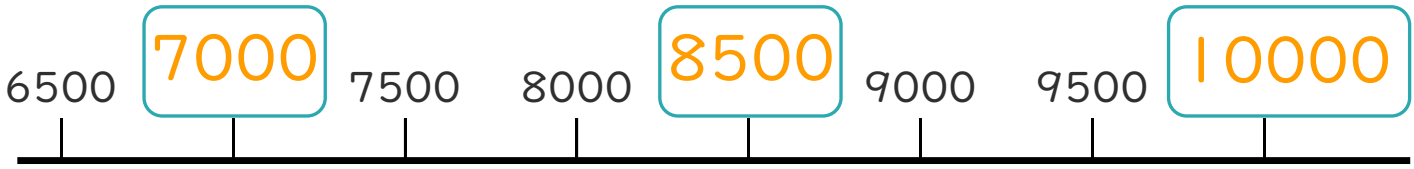

②

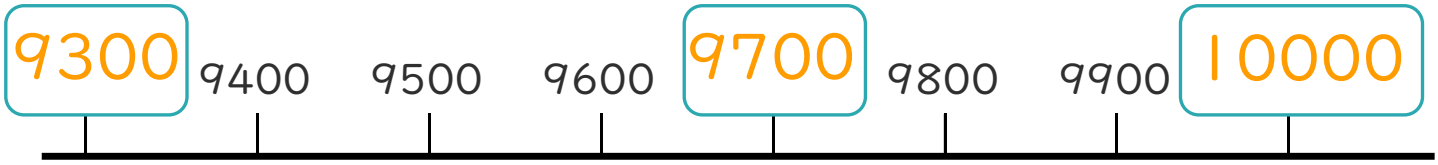

③

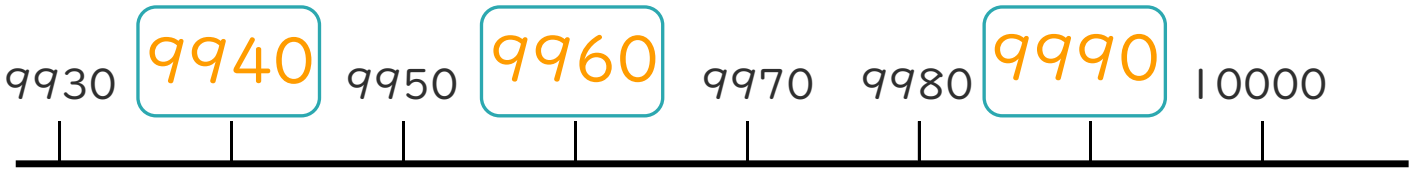

④

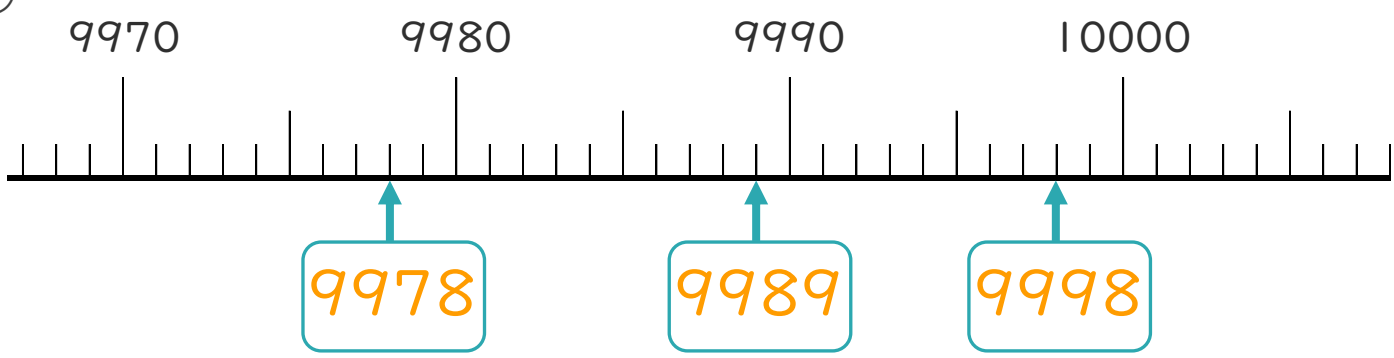

すらすらぷりんと