4けたの数 4

◎ 色紙のまい数を数字であらわそう

6

日にち：　　月　　日

名まえ

・ 色紙の 数を 数字で 書きましょう。

①

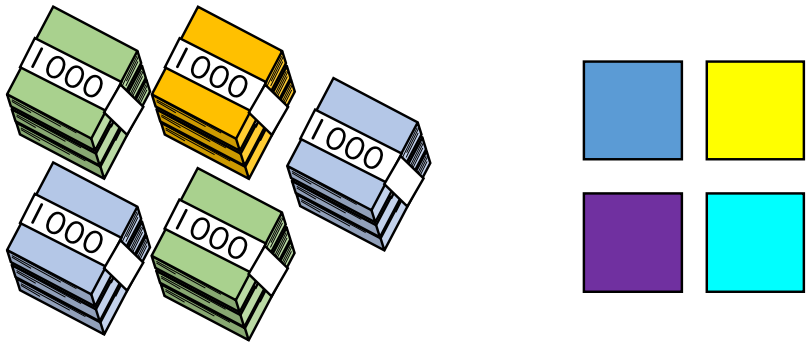

（　　まい）

②

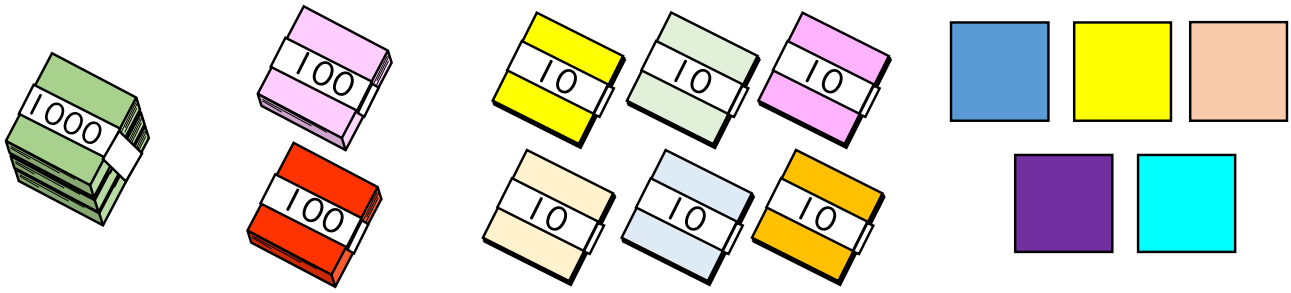

（　　まい）

③

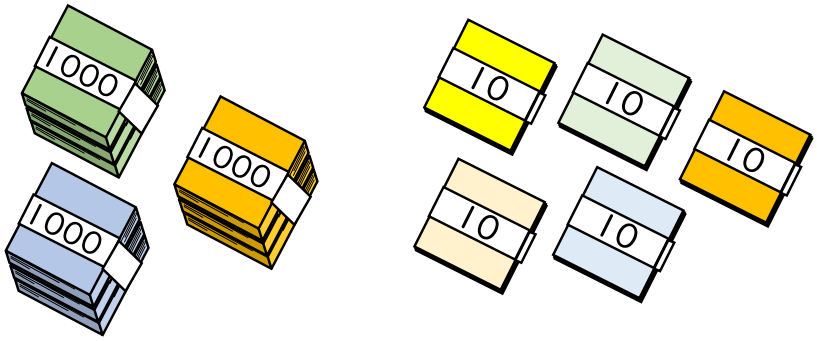

（　　まい）

すらすらぷりんと

4けたの数 4

◎ 色紙のまい数を数字であらわそう

6

日にち：　　月　　日

名まえ

・ 色紙の 数を 数字で 書きましょう。

①

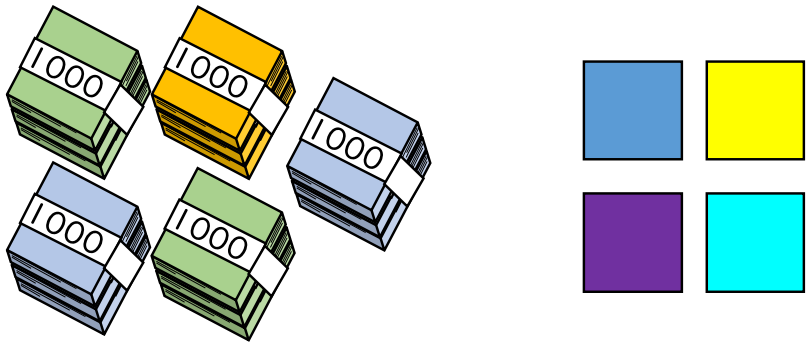

5004 まい

②

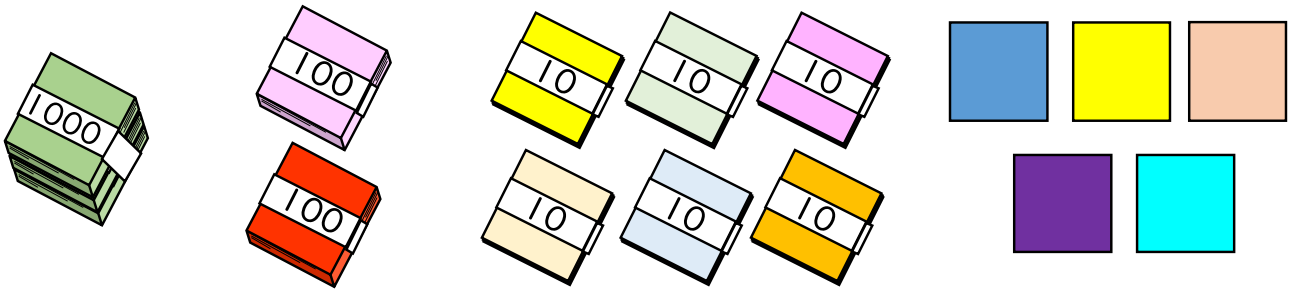

1265 まい

③

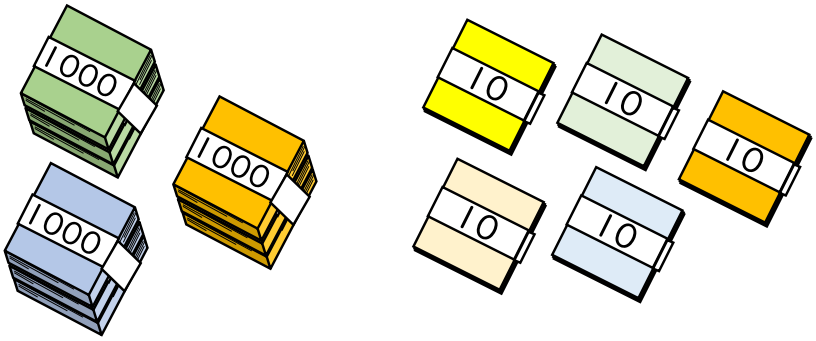

3050 まい

すらすらぷりんと