長方形と正方形 8

◎ 長方形や直角三角形をかいてみよう

6

日にち：　　月　　日

名まえ

・つぎの形をかきましょう。(うすい線はなぞりましょう。)

①

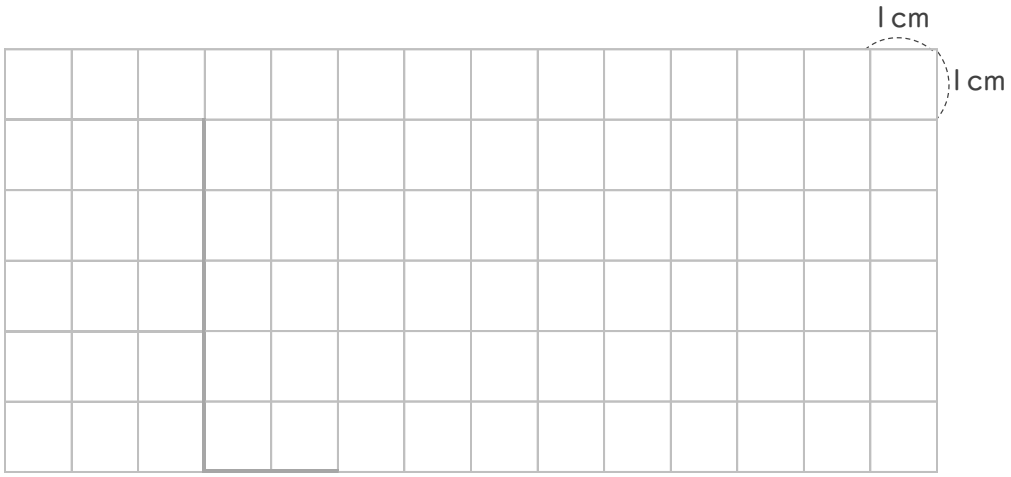

５cmのへんと ２cmのへんの間に、直角のかどがある直角三角形。

②

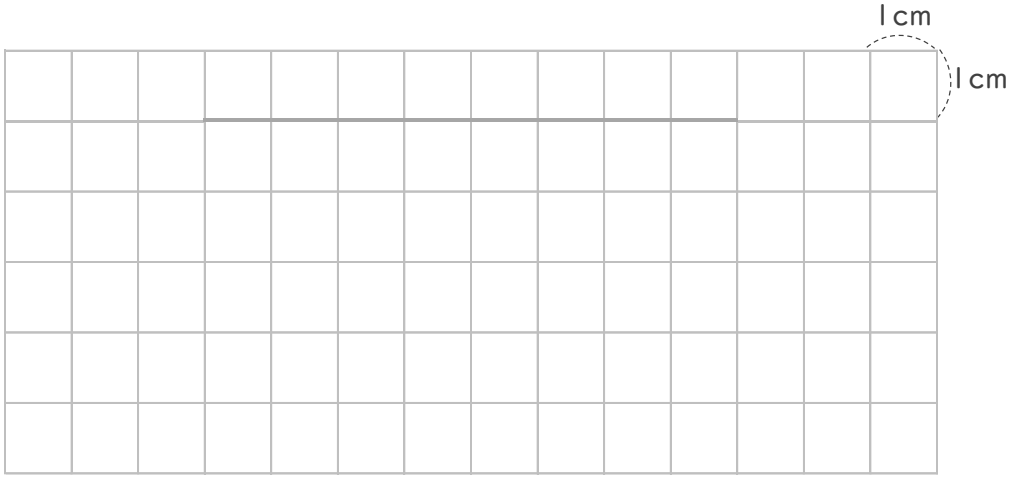

たて３cm、よこ８cmの長方形。

③

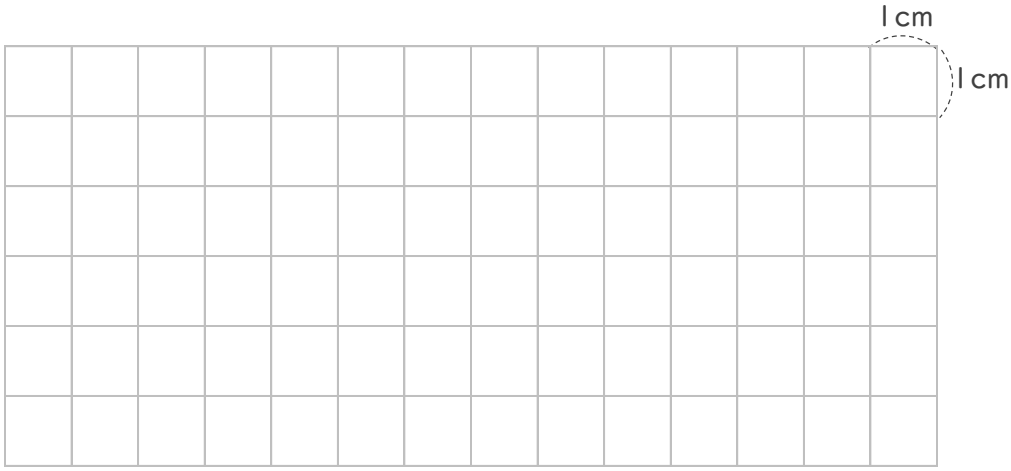

１つのへんの長さが ２cmの正方形。

すらすらぷりんと

長方形と正方形 8

◎ 長方形や直角三角形をかいてみよう

6

日にち：　　月　　日

名まえ

・つぎの形をかきましょう。(うすい線はなぞりましょう。)

①

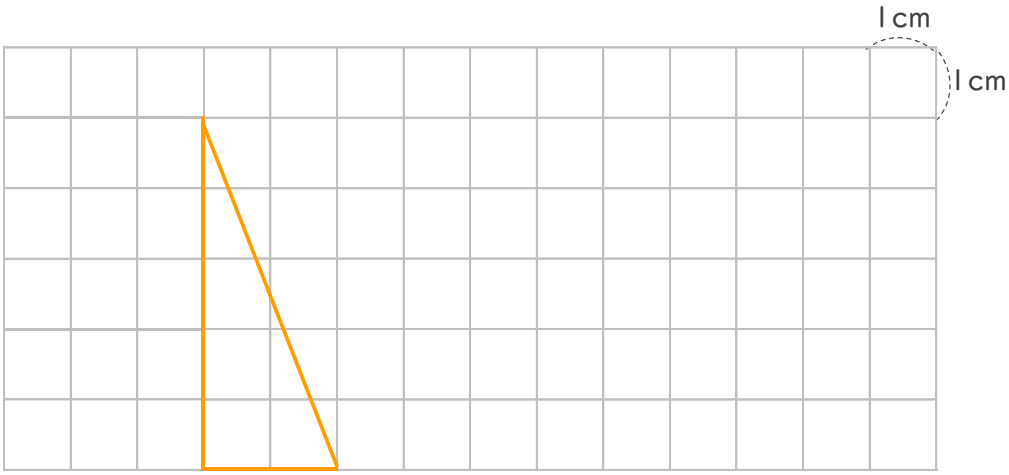

５cmのへんと ２cmのへんの間に、直角のかどがある直角三角形。

②

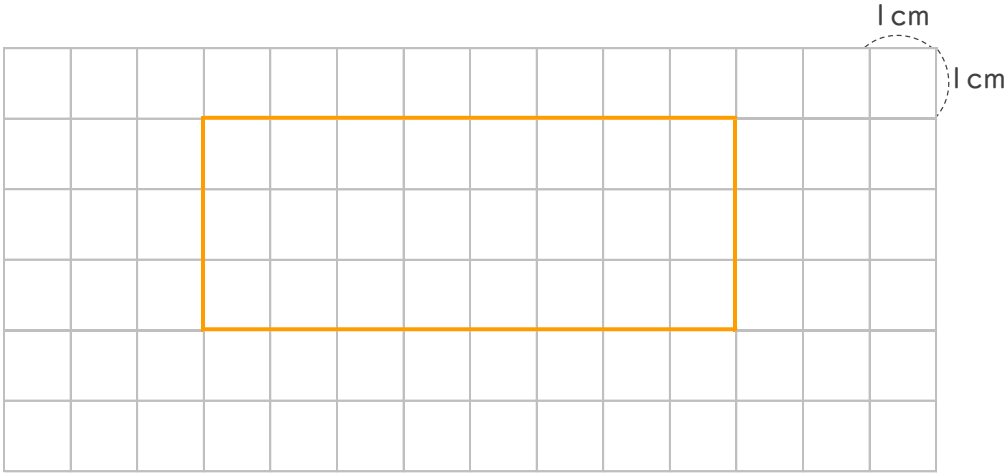

たて３cm、よこ８cmの長方形。

③

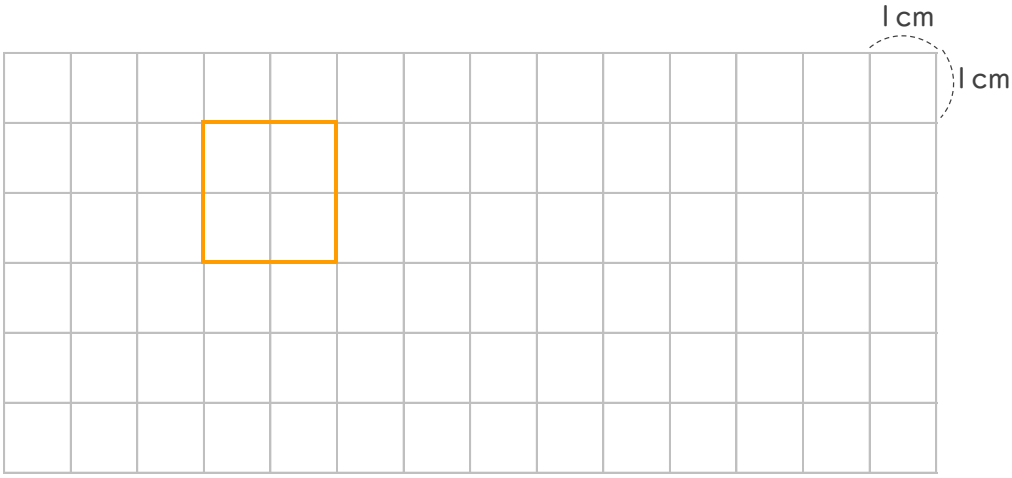

１つのへんの長さが ２cmの正方形。

すらすらぷりんと