4けたの数 4

◎ 色紙のまい数を数字であらわそう

7

日にち：　　月　　日

名まえ

・ 色紙の 数を 数字で 書きましょう。

①

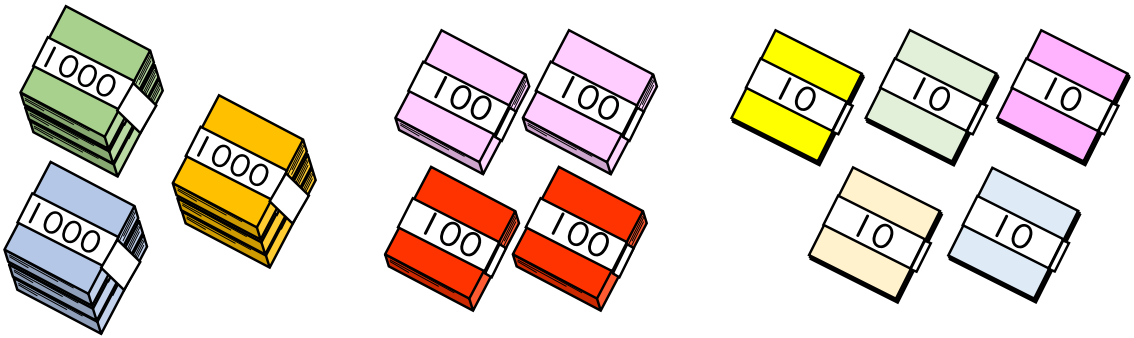

（　　まい）

②

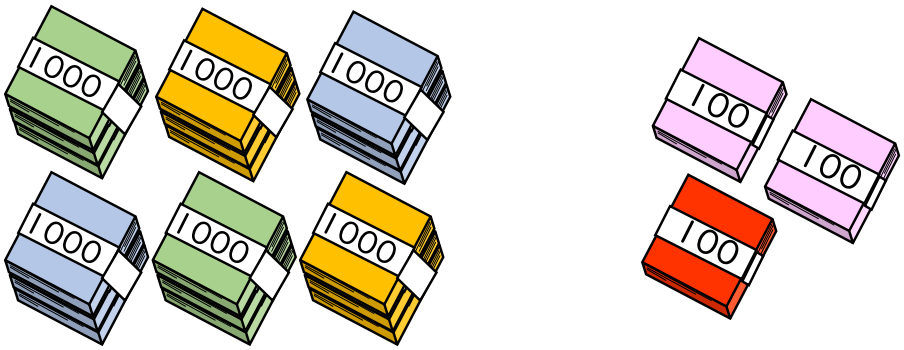

（　　まい）

③

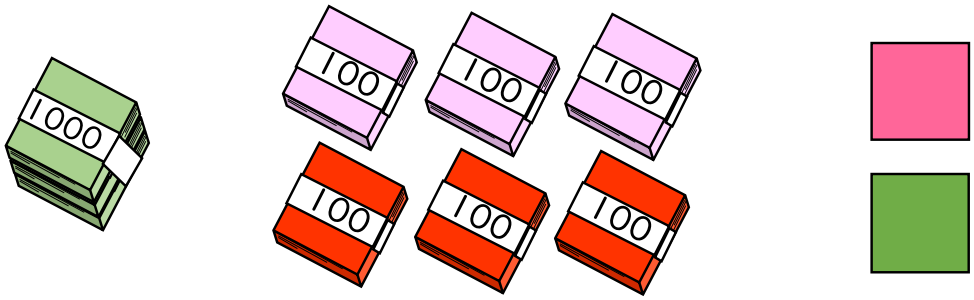

（　　まい）

すらすらぷりんと

4けたの数 4

◎ 色紙のまい数を数字であらわそう

7

日にち：　　月　　日

名まえ

・ 色紙の 数を 数字で 書きましょう。

①

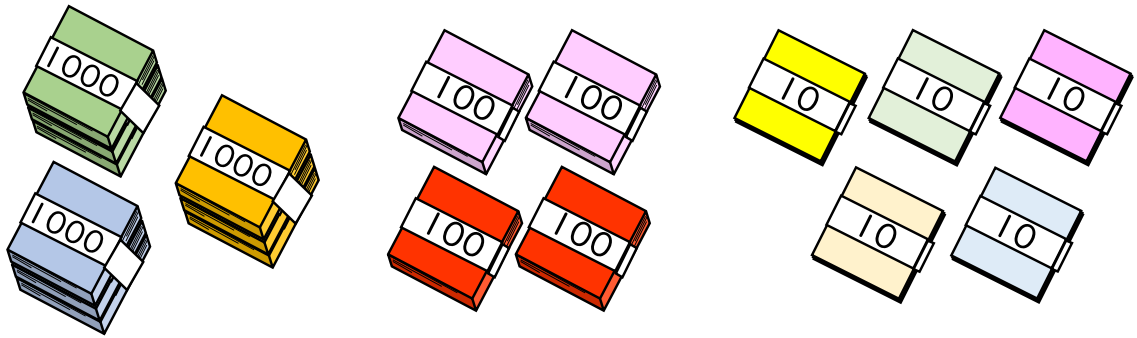

3450 まい

②

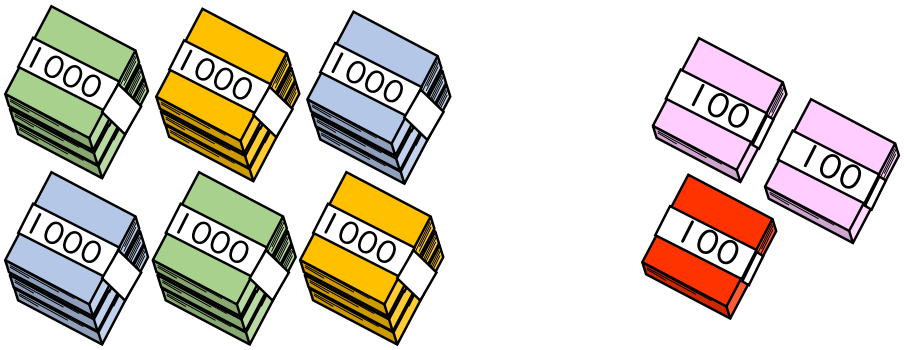

6300 まい

③

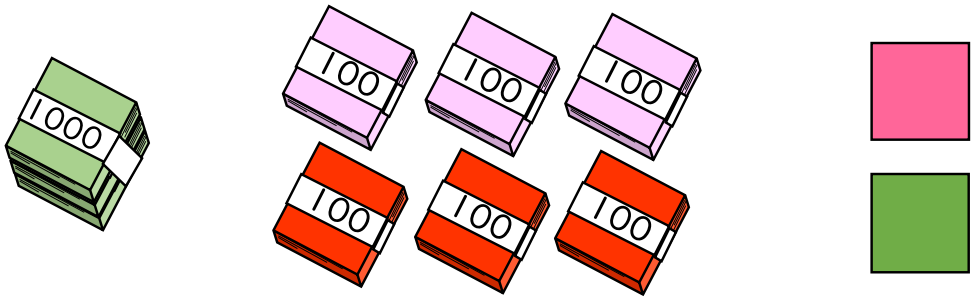

1602 まい

すらすらぷりんと