長方形と正方形 8

◎ 長方形や直角三角形をかいてみよう

8

日にち：　　月　　日

名まえ

・つぎの形をかきましょう。

①

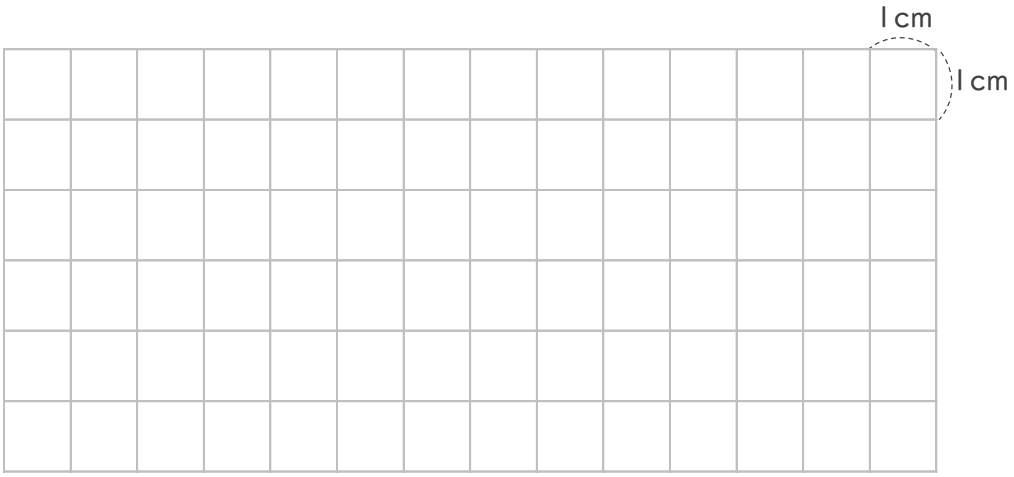

１つのへんの長さが ４cmの正方形。

②

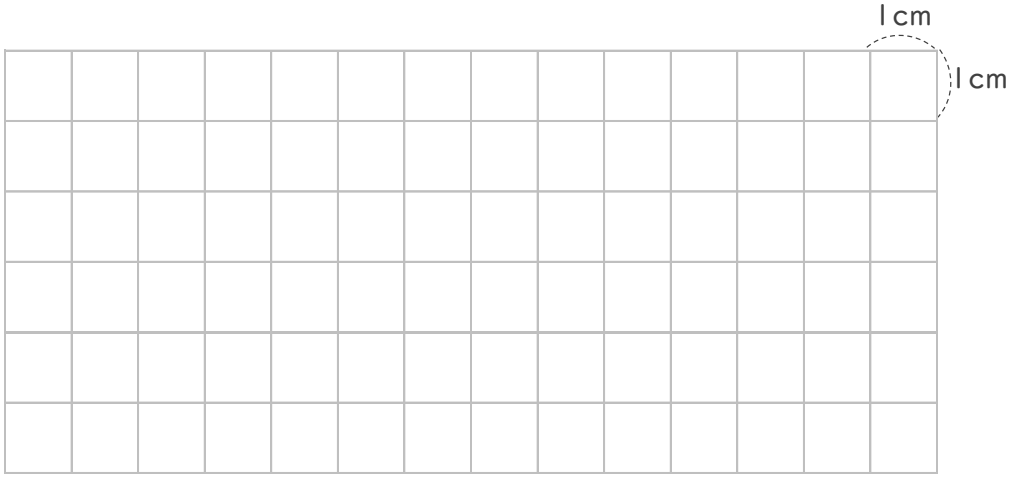

３cmのへんと ７cmのへんの間に、直角のかどがある直角三角形。

③

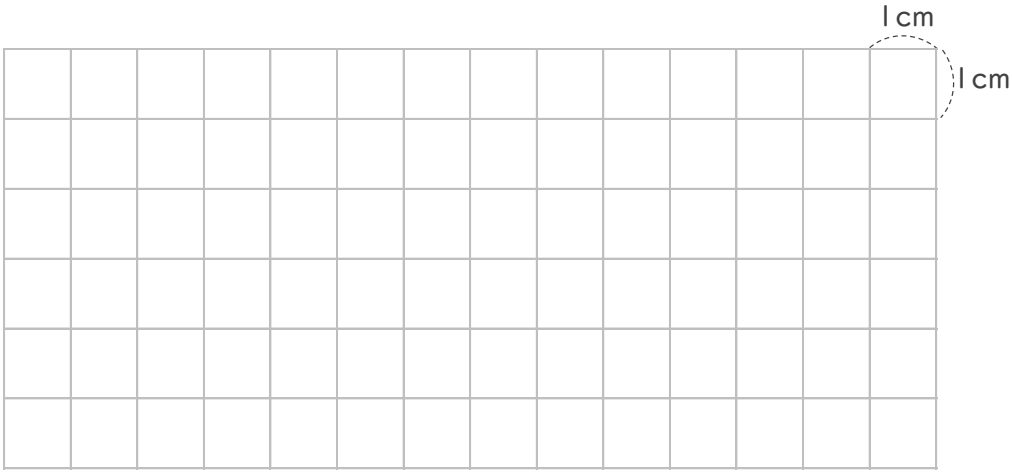

たて１cm、よこ８cmの長方形。

すらすらぷりんと

長方形と正方形 8

◎ 長方形や直角三角形をかいてみよう

8

日にち：　　月　　日

名まえ

・つぎの形をかきましょう。

①

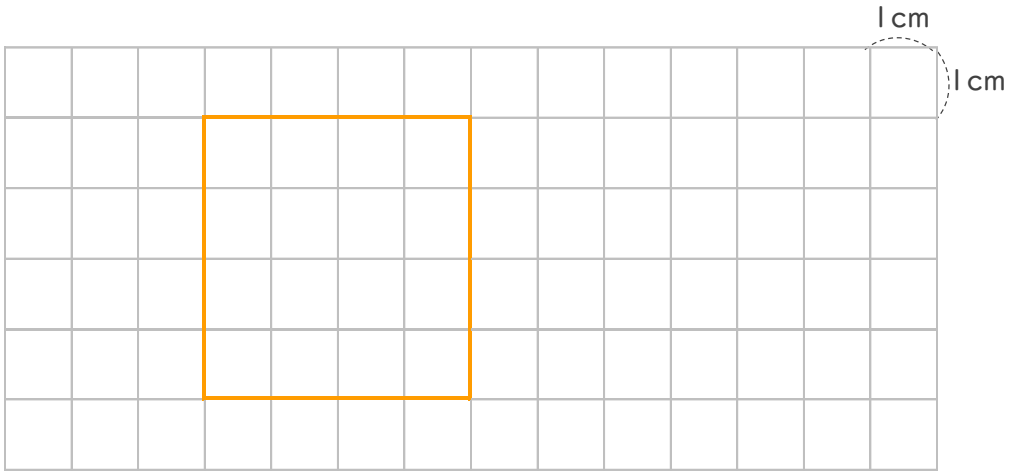

１つのへんの長さが ４cmの正方形。

②

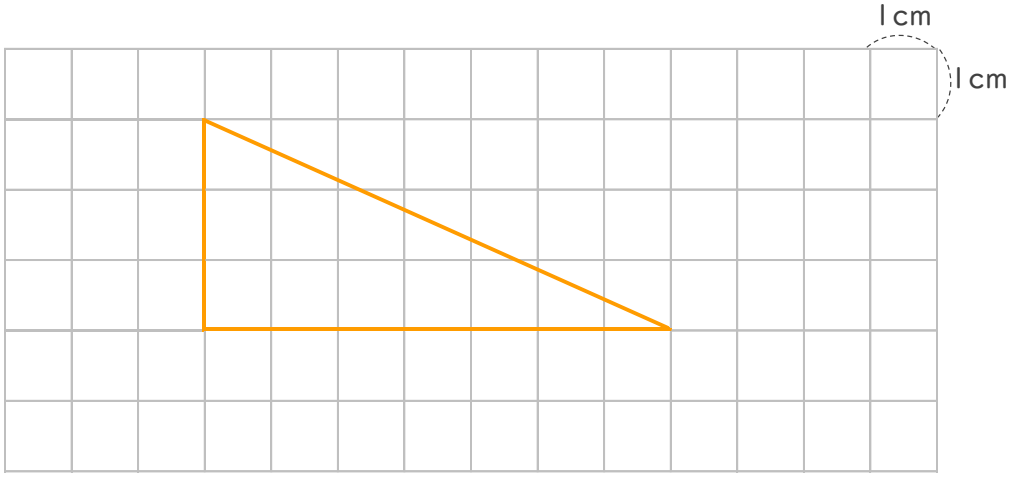

３cmのへんと ７cmのへんの間に、直角のかどがある直角三角形。

③

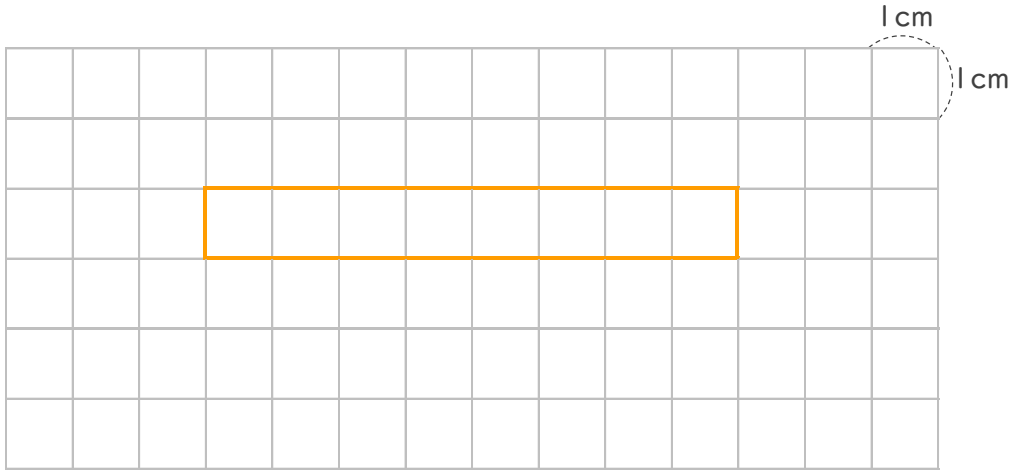

たて１cm、よこ８cmの長方形。

すらすらぷりんと