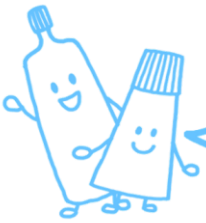

長いものの長さのはかり方と表し方 1

◎ まきじゃくの読み取り

日にち：　　月　　日

名まえ

・ 次のまきじゃくで、↓のめもりが表している長さを読み取りましょう。
（うすい字は なぞりましょう。）

①

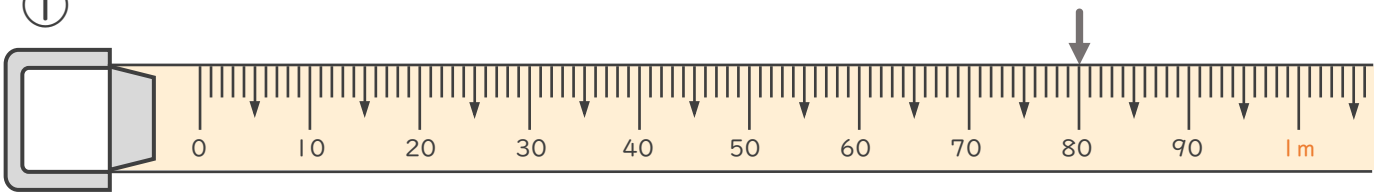

答え（　80cm　）

②

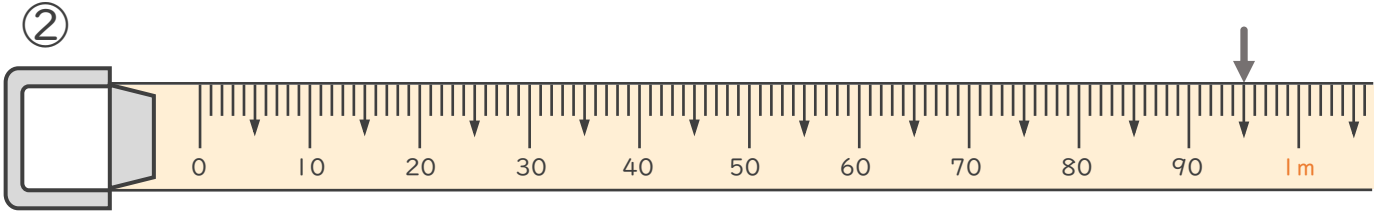

答え（　　cm　）

③

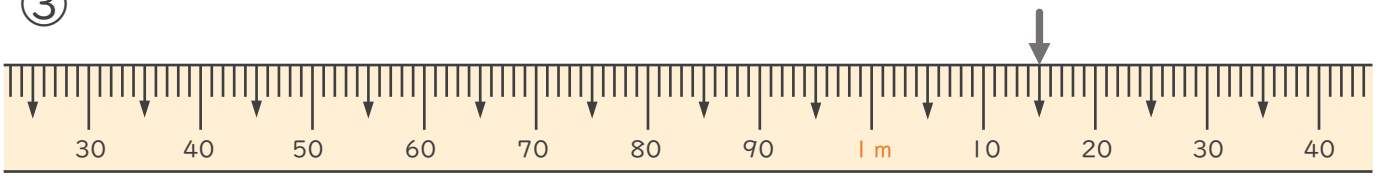

答え（1m15cm）

④

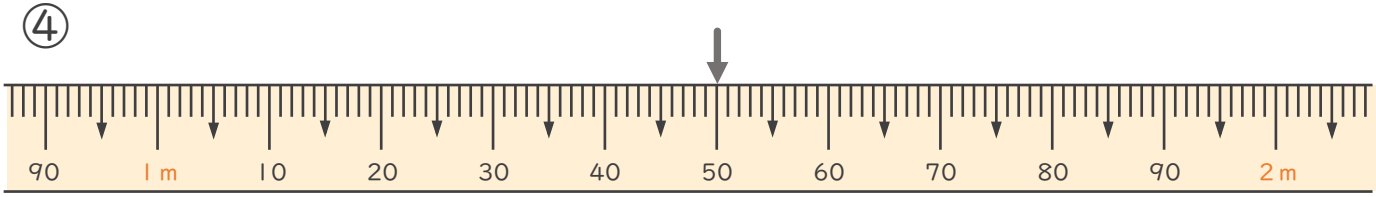

答え（　m　　cm）

① 例題

すらすらぷりんと

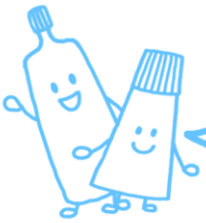

長いものの長さのはかり方と表し方 1 2

◎ まきじゃくの読み取り

日にち：　　月　　日

名まえ

・次のまきじゃくで、↓のめもりが表している長さを読み取りましょう。
（うすい字は なぞりましょう。）

①

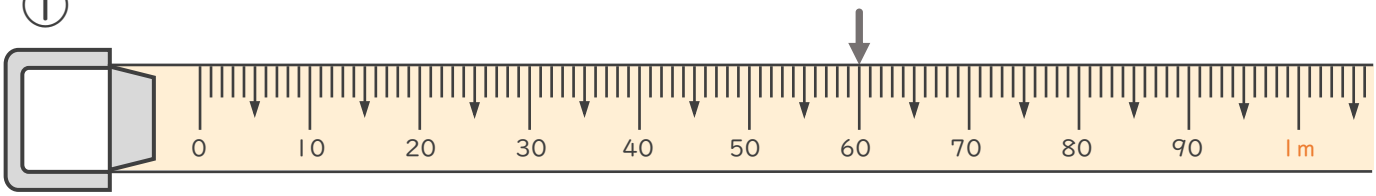

答え（　60cm　）

②

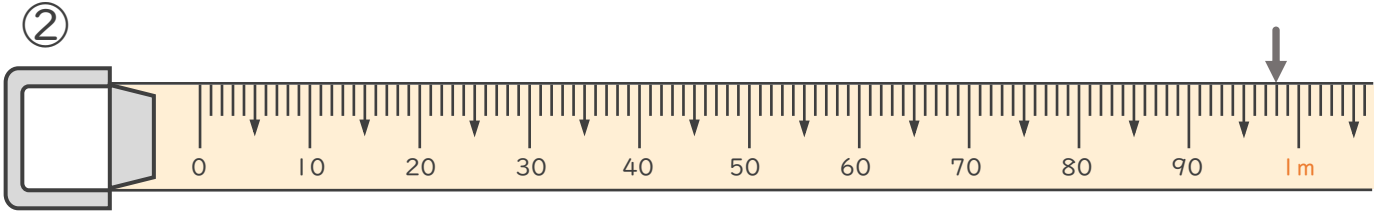

答え（　　）

③

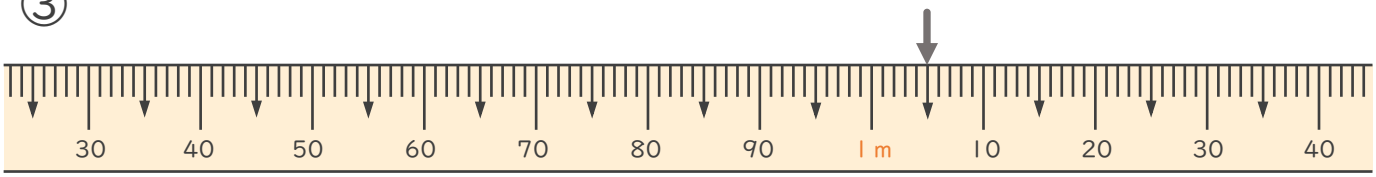

答え（　　）

④

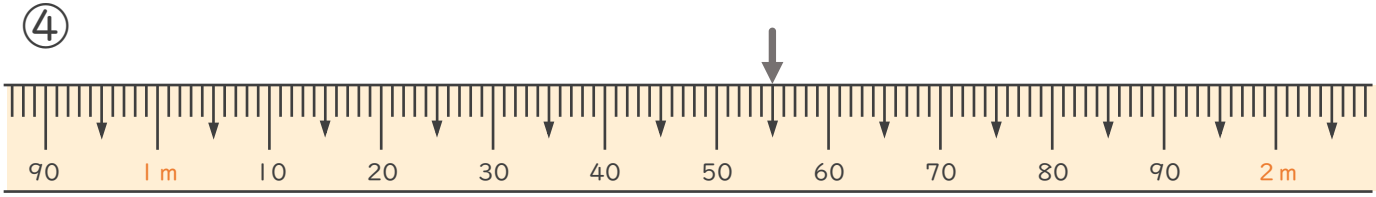

答え（　　）

すらすらぷりんと

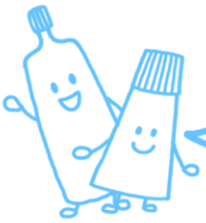

長いものの長さのはかり方と表し方 1 3

◎ まきじゃくの読み取り

日にち：　　月　　日

名まえ

・ 次のまきじゃくで、↓のめもりが表している長さを読み取りましょう。
（うすい字は なぞりましょう。）

①

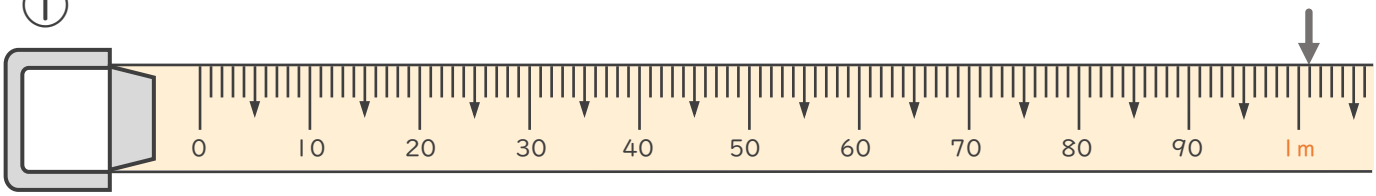

答え（　1m1cm　）

②

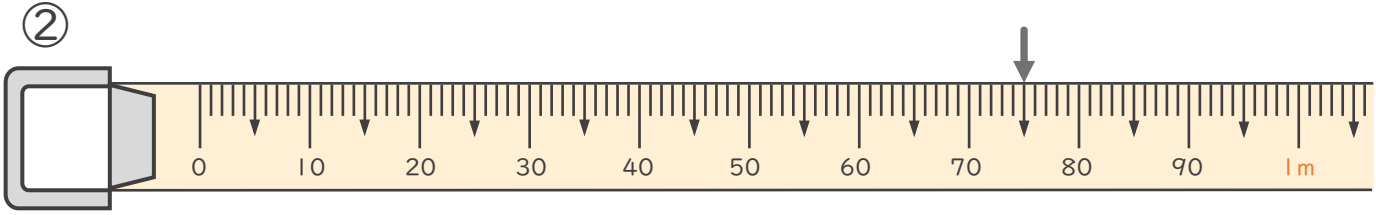

答え（　　）

③

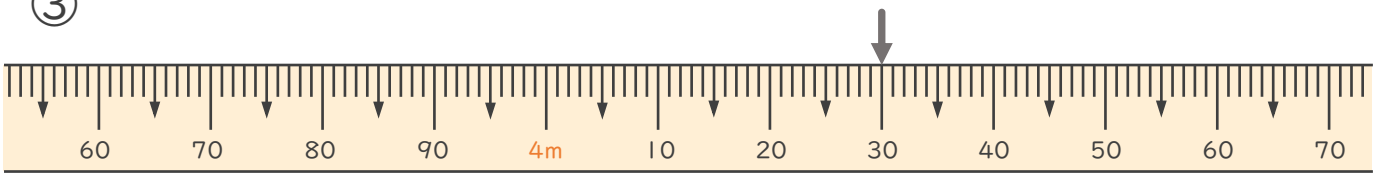

答え（　　）

④

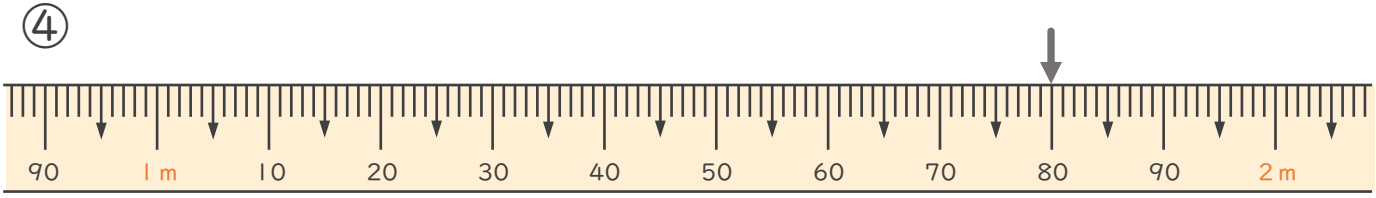

答え（　　）

すらすらぷりんと

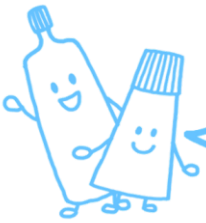

長いものの長さのはかり方と表し方 1

◎ まきじゃくの読み取り

4

日にち：　　月　　日

名まえ

・ 次のまきじゃくで、↓のめもりが表している長さを読み取りましょう。
（うすい字は なぞりましょう。）

①

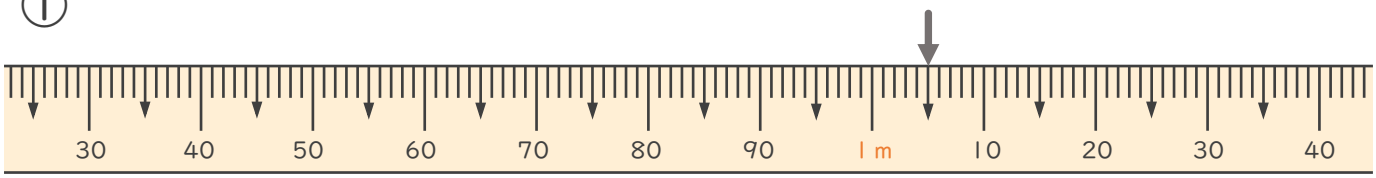

答え（ 1 m 5 cm ）

②

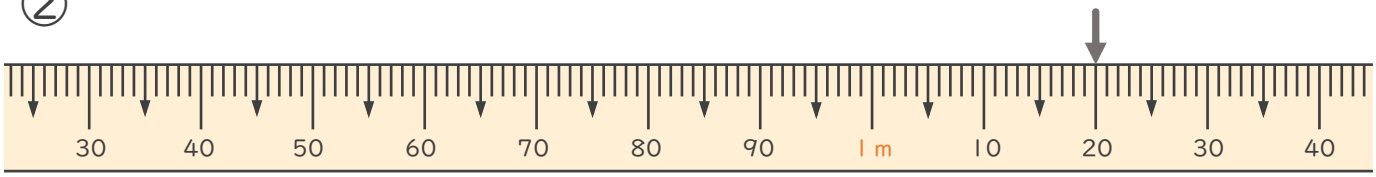

答え（　　）

③

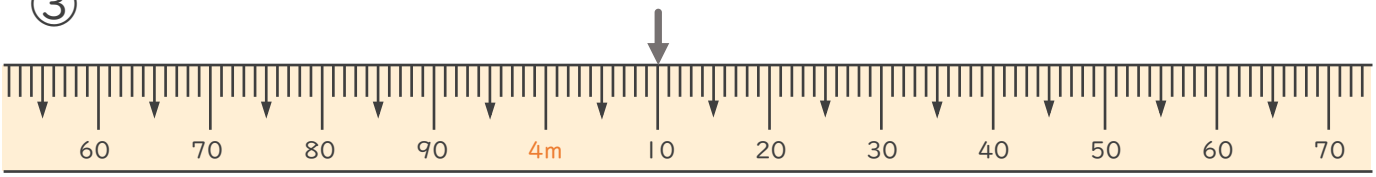

答え（　　）

④

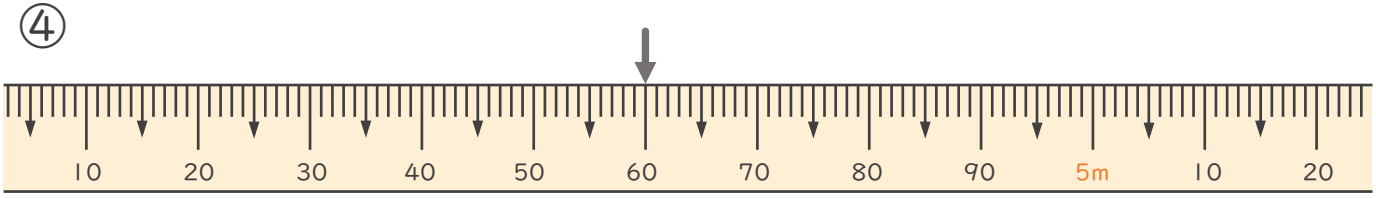

答え（　　）

すらすらぷりんと

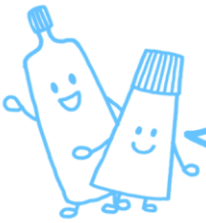

長いものの長さのはかり方と表し方 1 5

◎ まきじゃくの読み取り

日にち：　　月　　日

名まえ

・ 次のまきじゃくで、↓のめもりが表している長さを読み取りましょう。

①

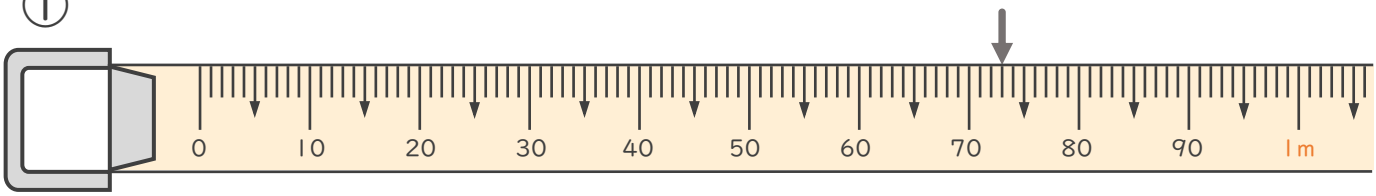

答え（　　）

②

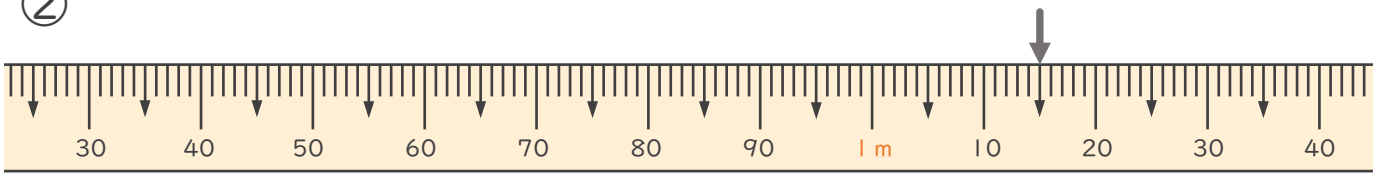

答え（　　）

③

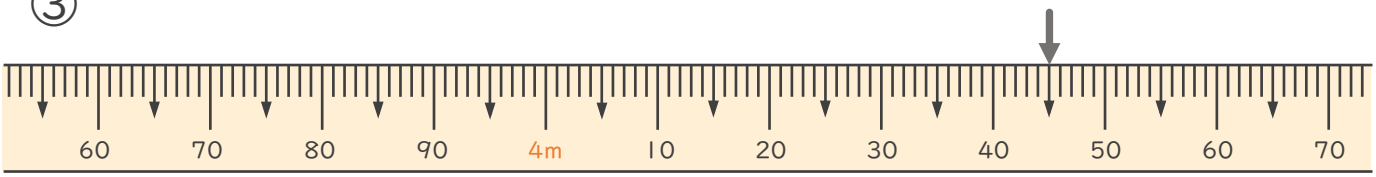

答え（　　）

④

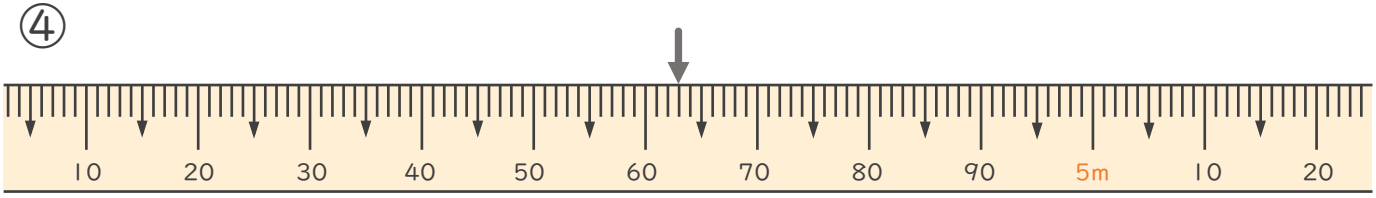

答え（　　）

すらすらぷりんと

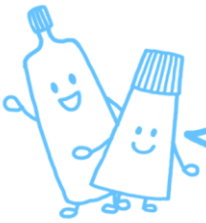

長いものの長さのはかり方と表し方 1 6

◎ まきじゃくの読み取り

日にち：　　月　　日

名まえ

・ 次のまきじゃくで、↓のめもりが表している長さを読み取りましょう。

①

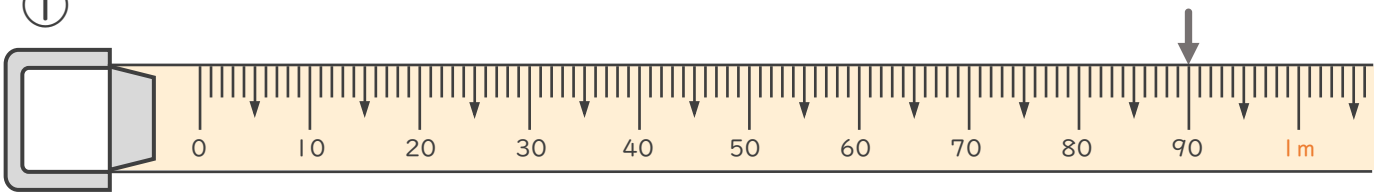

答え（　　）

②

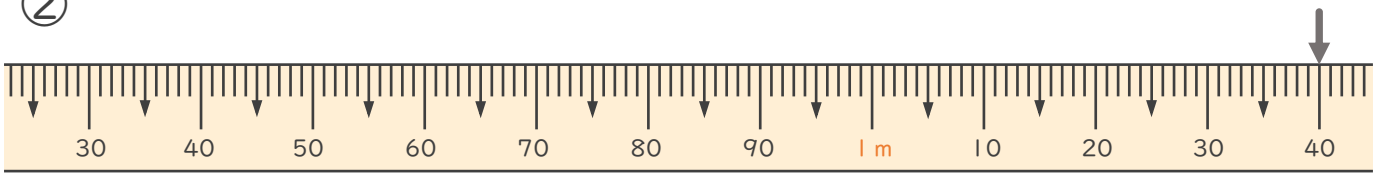

答え（　　）

③

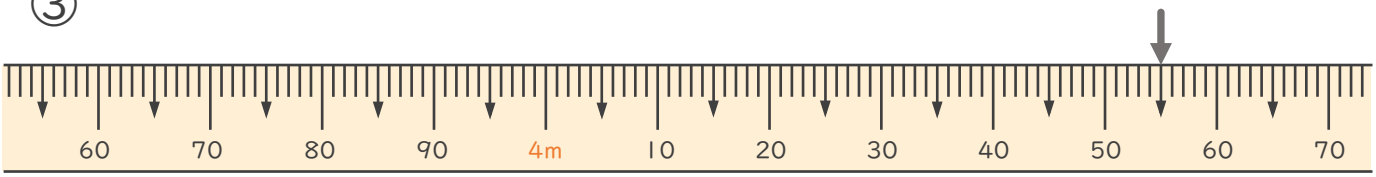

答え（　　）

④

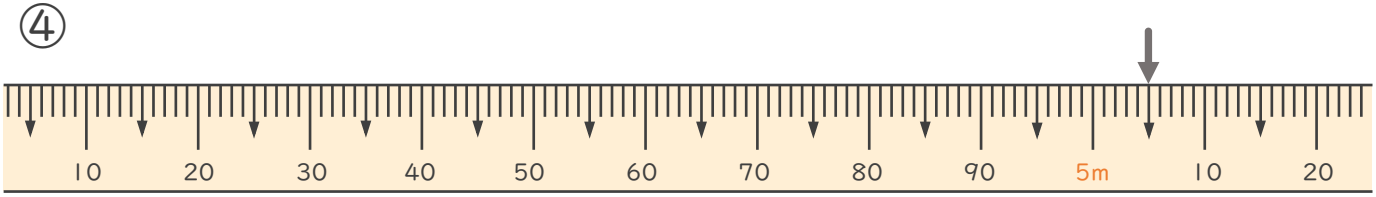

答え（　　）

すらすらぷりんと

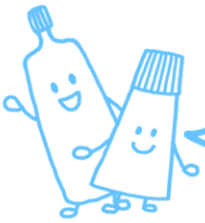

長いものの長さのはかり方と表し方 1

◎ まきじゃくの読み取り

7

日にち：　　月　　日

名まえ

・ 次のまきじゃくで、↓のめもりが表している長さを読み取りましょう。

①

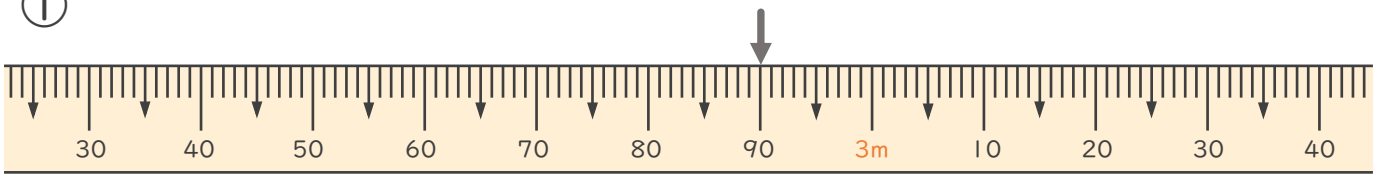

答え（　　）

②

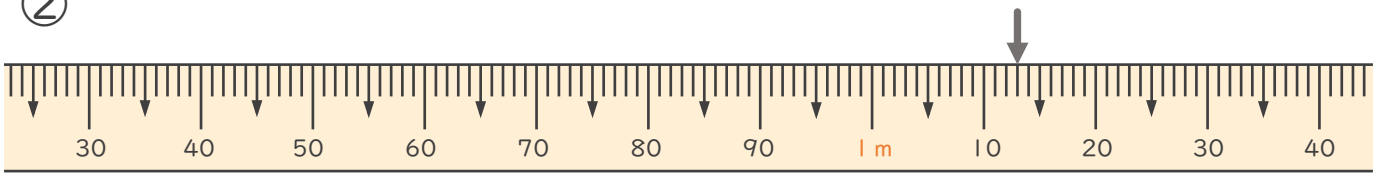

答え（　　）

③

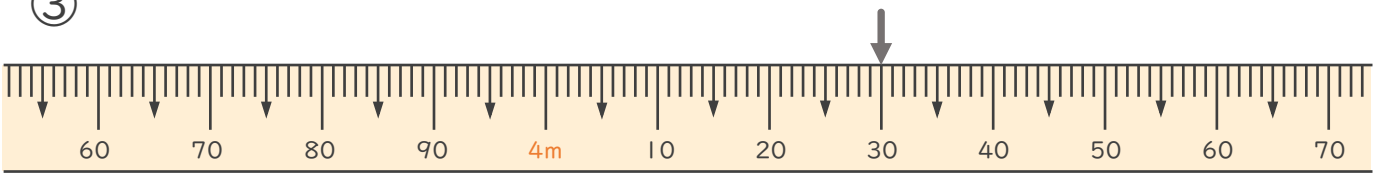

答え（　　）

④

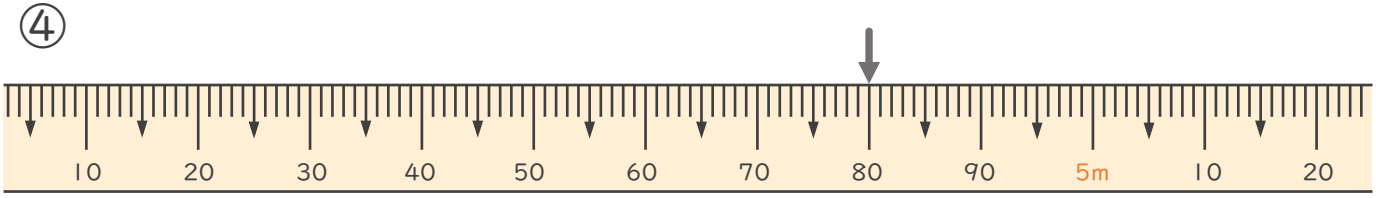

答え（　　）

すらすらぷりんと

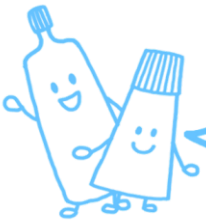

長いものの長さのはかり方と表し方 1 ⑧

◎ まきじゃくの読み取り

日にち：　　月　　日

名まえ

・ 次のまきじゃくで、↓のめもりが表している長さを読み取りましょう。

①

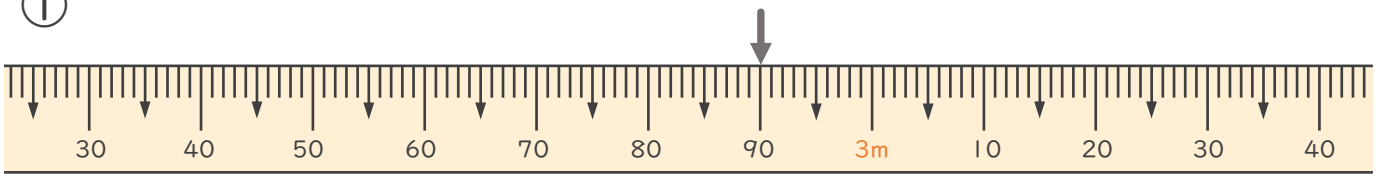

答え（　　）

②

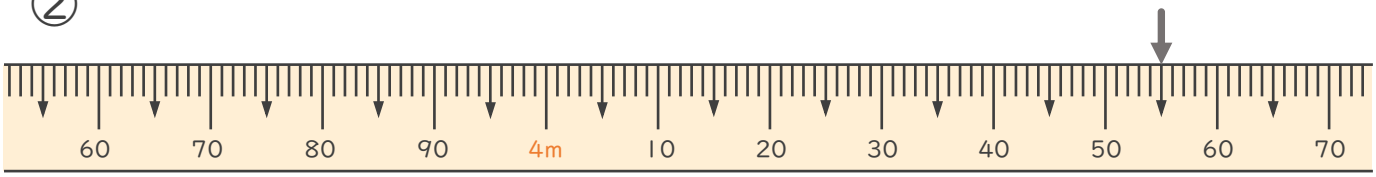

答え（　　）

③

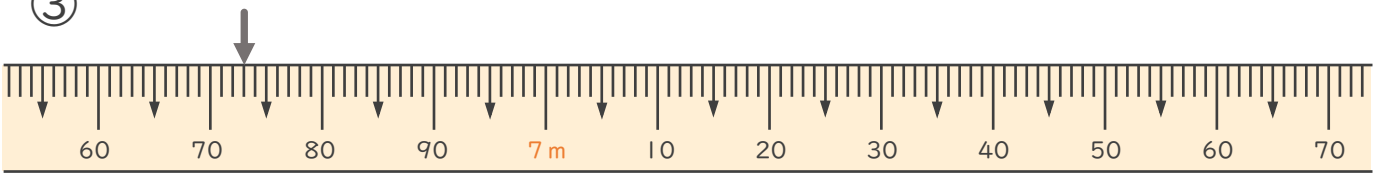

答え（　　）

④

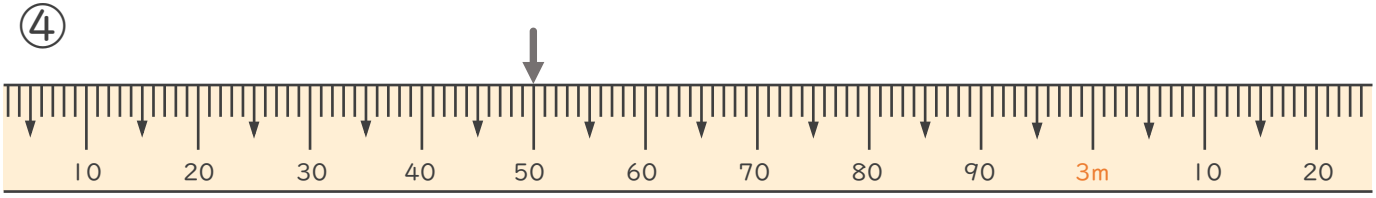

答え（　　）

すらすらぷりんと

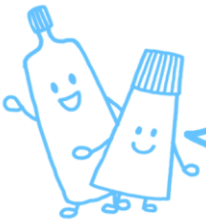

長いものの長さのはかり方と表し方 1 ⑨

◎ まきじゃくの読み取り

日にち：　　月　　日

名まえ

・ 次のまきじゃくで、↓のめもりが表している長さを読み取りましょう。

①

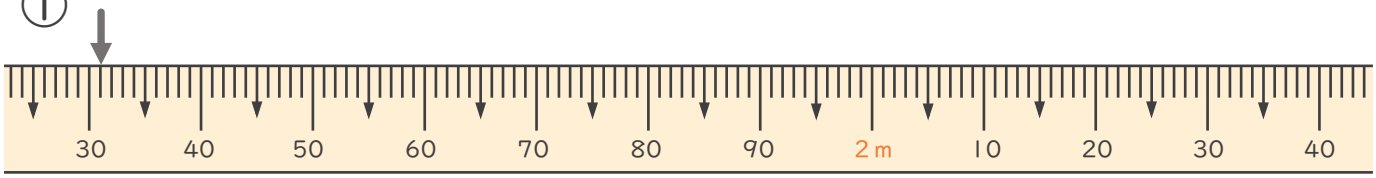

答え（　　）

②

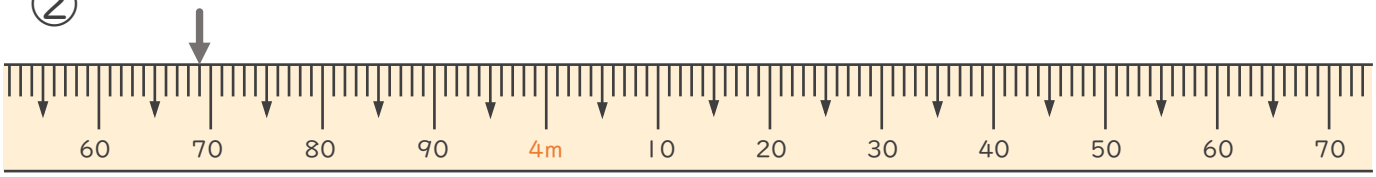

答え（　　）

③

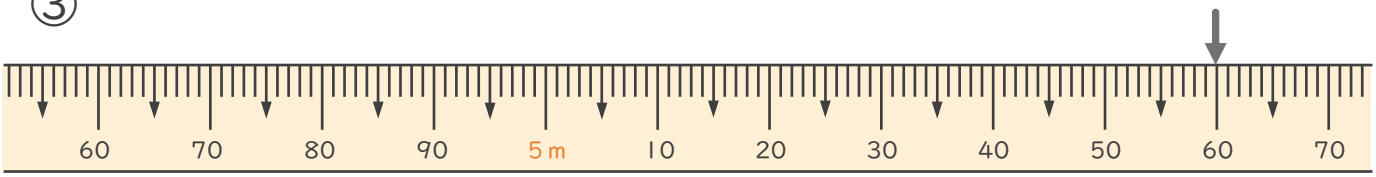

答え（　　）

④

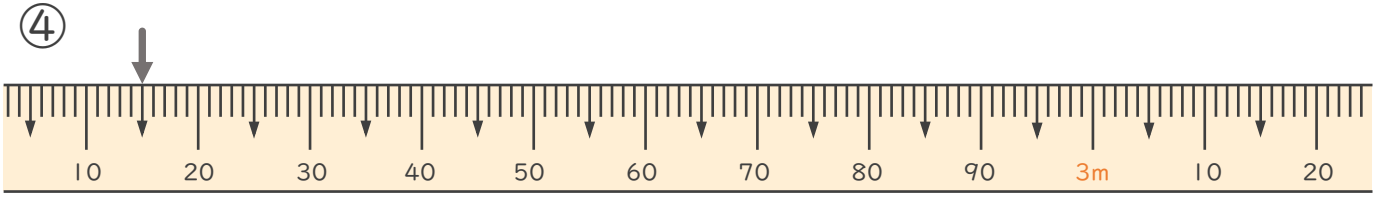

答え（　　）

すらすらぷりんと

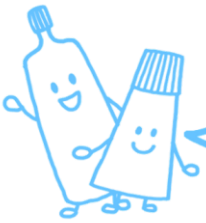

長いものの長さのはかり方と表し方 1 10

◎ まきじゃくの読み取り

日にち：　　月　　日

名まえ

・次のまきじゃくで、↓のめもりが表している長さを読み取りましょう。

①

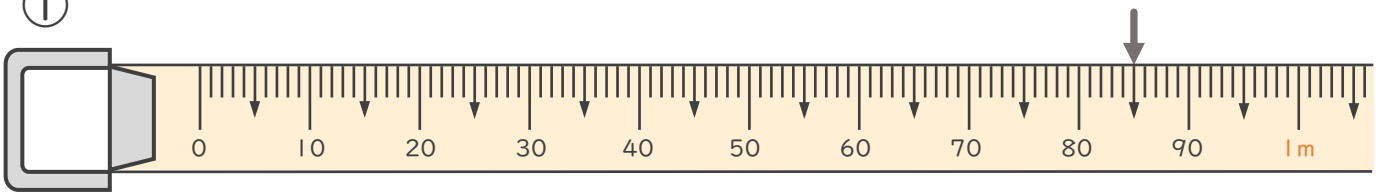

答え（　　）

②

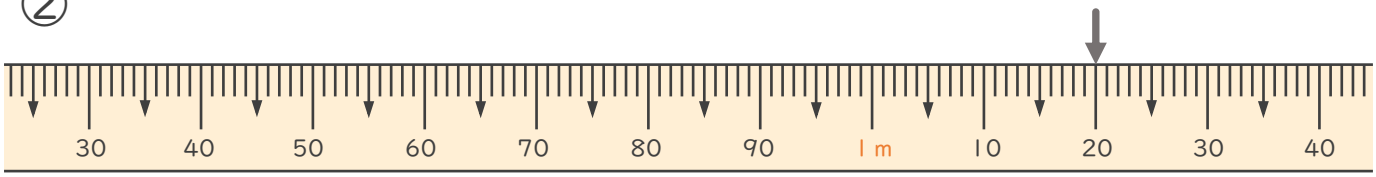

答え（　　）

③

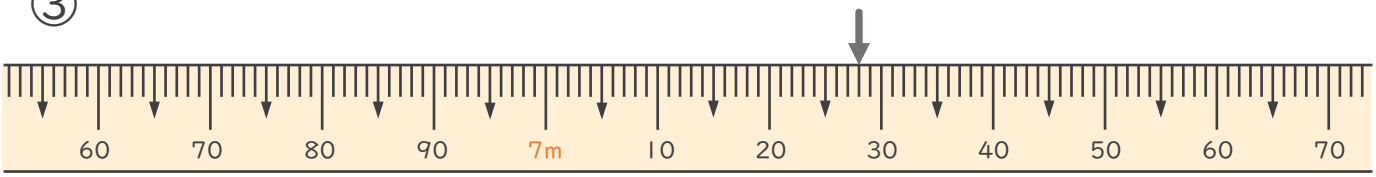

答え（　　）

④

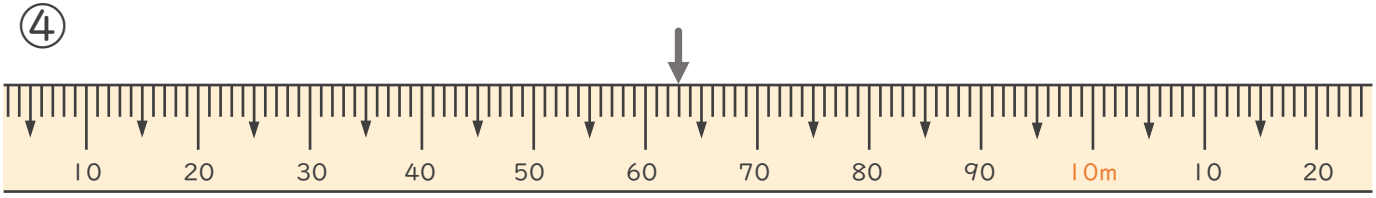

答え（　　）

すらすらぷりんと

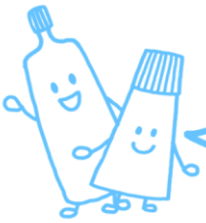

長いものの長さのはかり方と表し方 1 11

◎ まきじゃくの読み取り

日にち：　　月　　日

名まえ

・次のまきじゃくで、↓のめもりが表している長さを読み取りましょう。

①

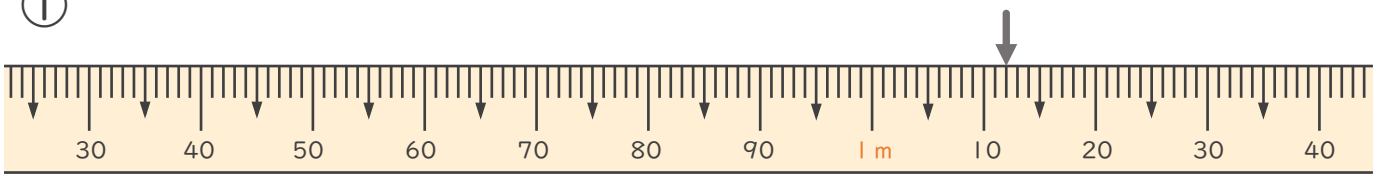

答え（　　）

②

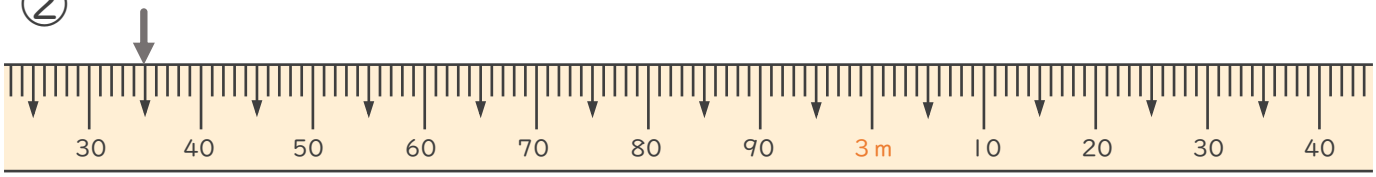

答え（　　）

③

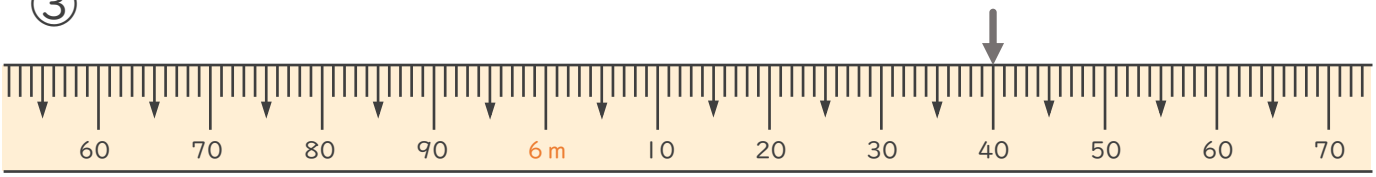

答え（　　）

④

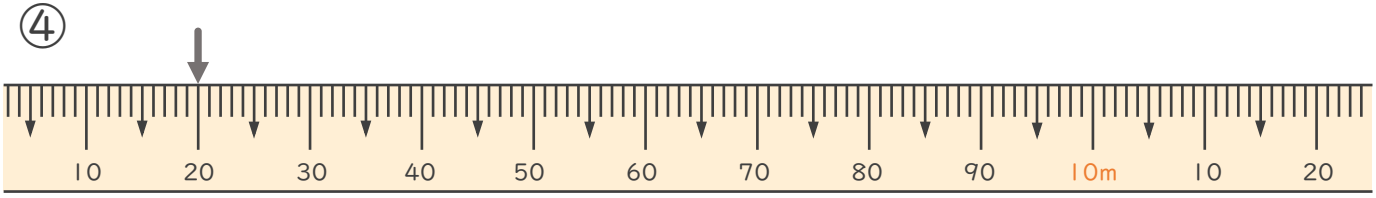

答え（　　）

すらすらぷりんと

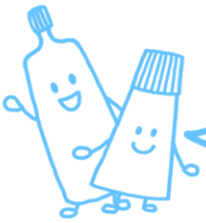

長いものの長さのはかり方と表し方 1 12

◎ まきじゃくの読み取り

日にち：　　月　　日

名まえ

・ 次のまきじゃくで、↓のめもりが表している長さを読み取りましょう。

①

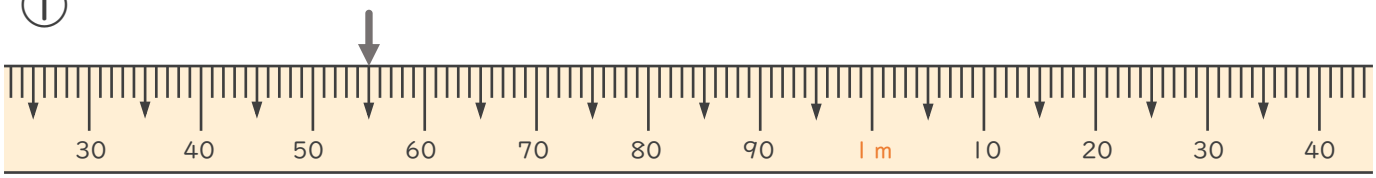

答え（　　）

②

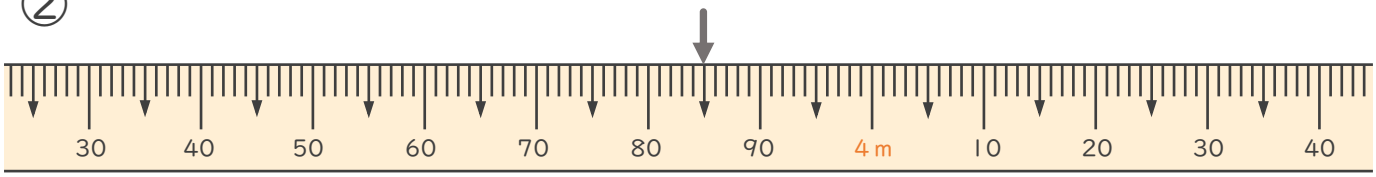

答え（　　）

③

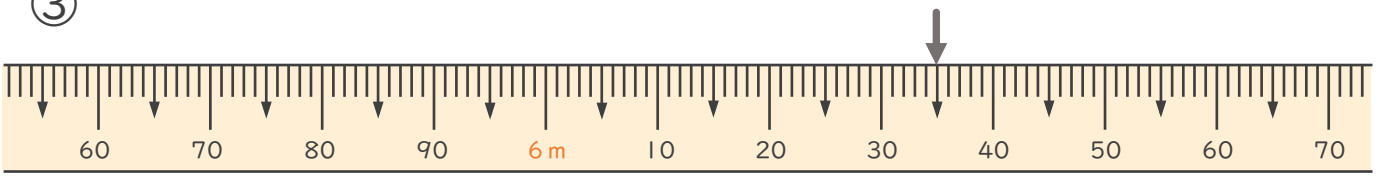

答え（　　）

④

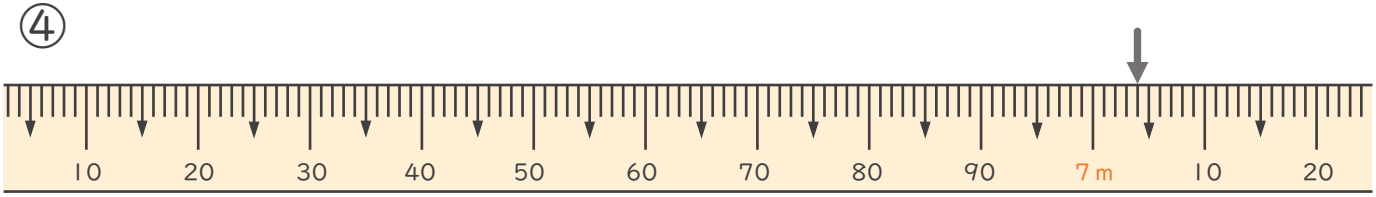

答え（　　）

すらすらぷりんと

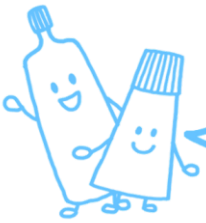

長いものの長さのはかり方と表し方 1 13

◎ まきじゃくの読み取り

日にち：　　月　　日

名まえ

・次のまきじゃくで、↓のめもりが表している長さを読み取りましょう。

①

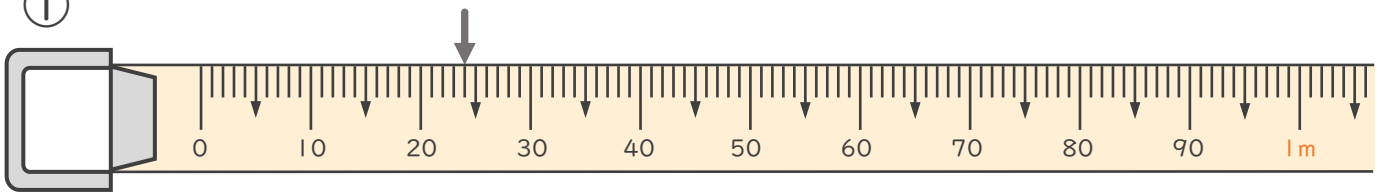

答え（　　）

②

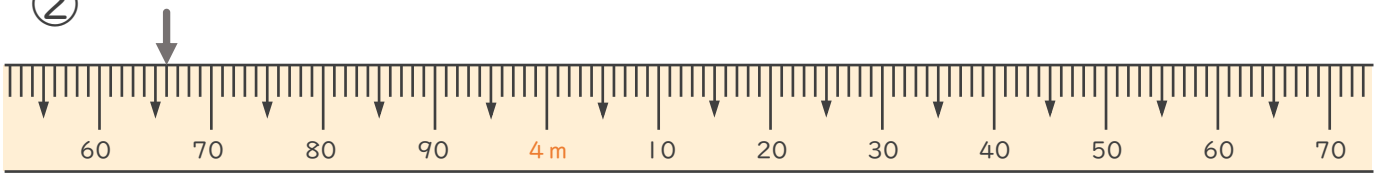

答え（　　）

③

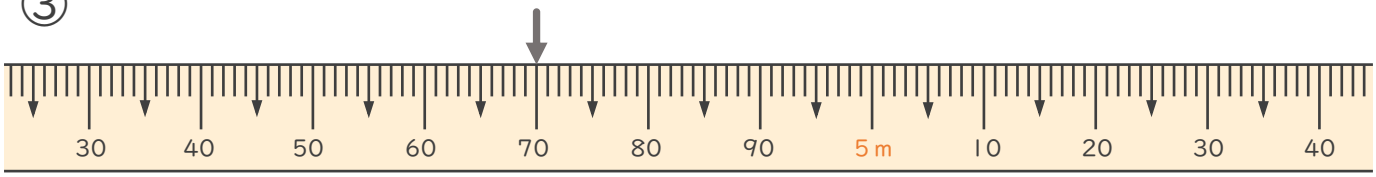

答え（　　）

④

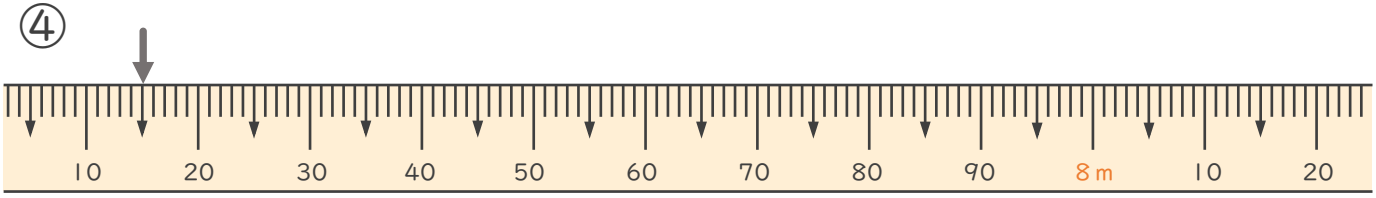

答え（　　）

すらすらぷりんと

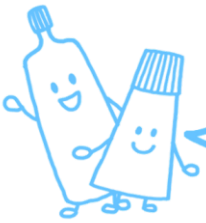

長いものの長さのはかり方と表し方 1 14

◎ まきじゃくの読み取り

日にち：　　月　　日

名まえ

・ 次のまきじゃくで、↓のめもりが表している長さを読み取りましょう。

①

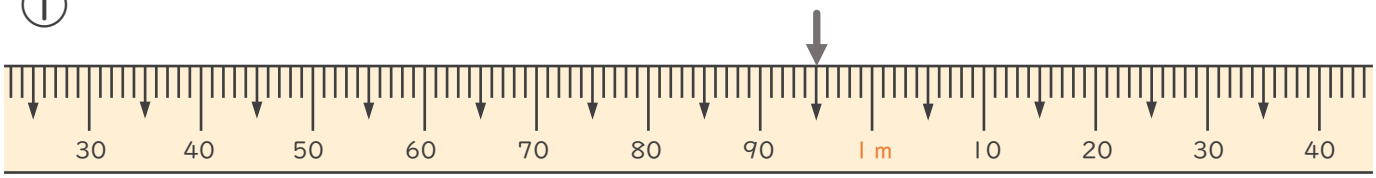

答え（　　）

②

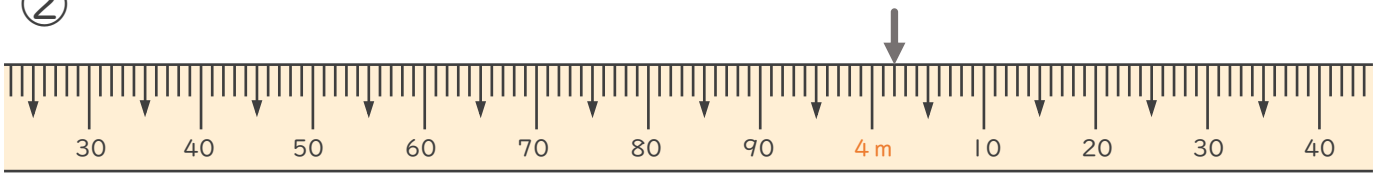

答え（　　）

③

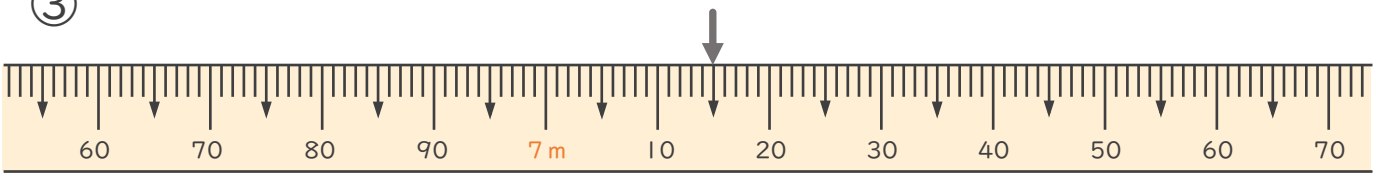

答え（　　）

④

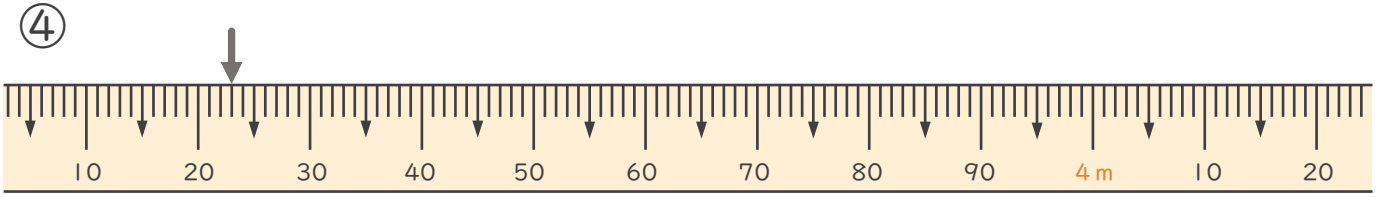

答え（　　）

すらすらぷりんと

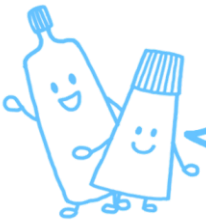

長いものの長さのはかり方と表し方 1 15

◎ まきじゃくの読み取り

めざせ75点！ てん

名まえ

・次のまきじゃくで、↓のめもりが表している長さを読み取りましょう。（各25点）

①

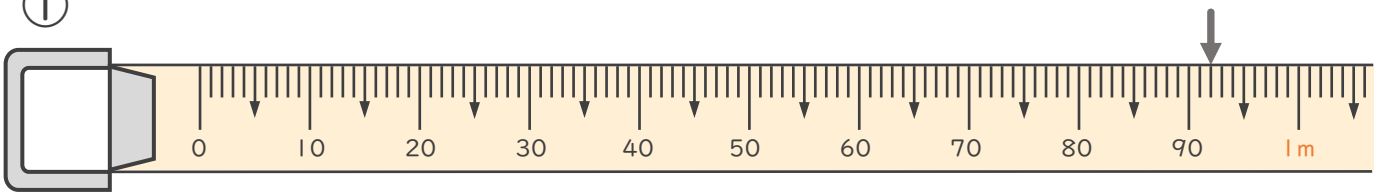

答え（　　）

②

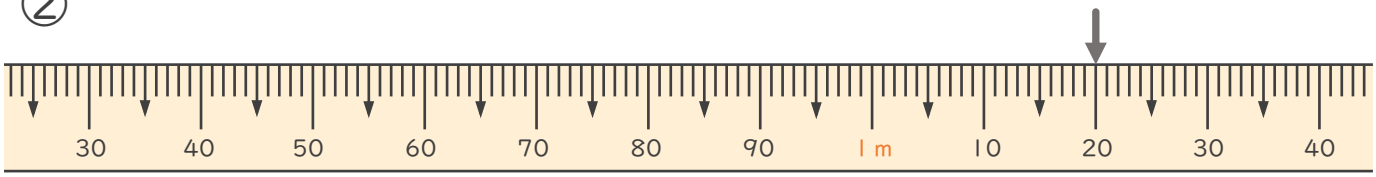

答え（　　）

③

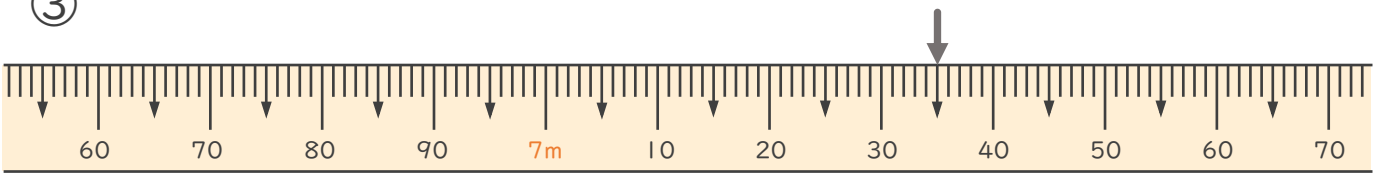

答え（　　）

④

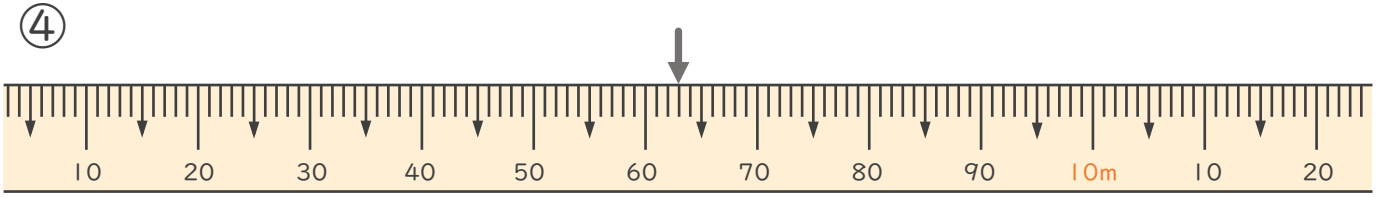

答え（　　）

すらすらぷりんと

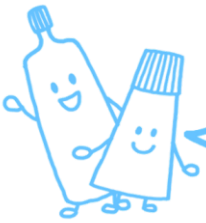

長いものの長さのはかり方と表し方 1 16

◎ まきじゃくの読み取り

めざせ75点！ てん

名まえ

・次のまきじゃくで、↓のめもりが表している長さを読み取りましょう。（各25点）

①

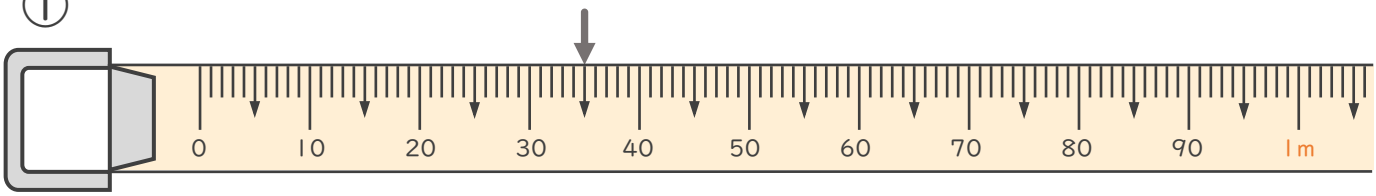

答え（　　）

②

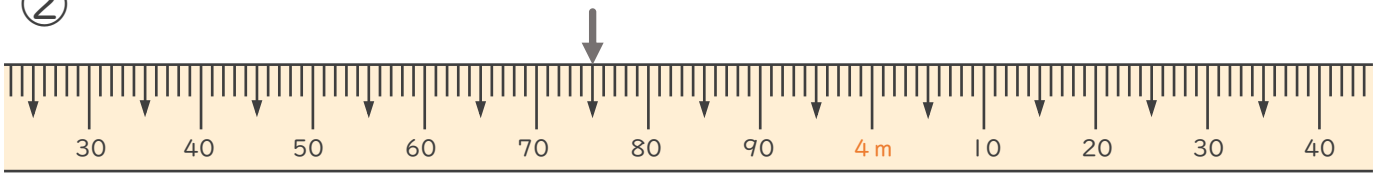

答え（　　）

③

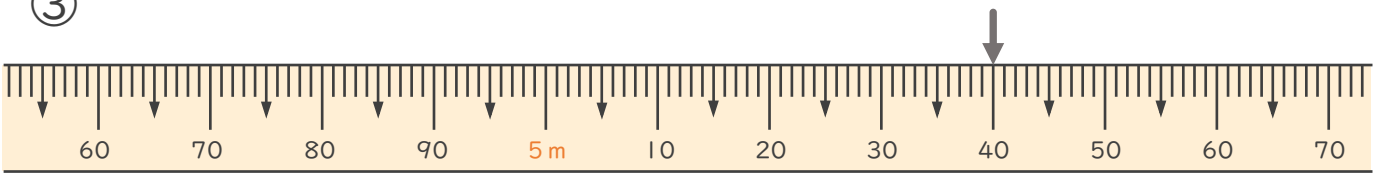

答え（　　）

④

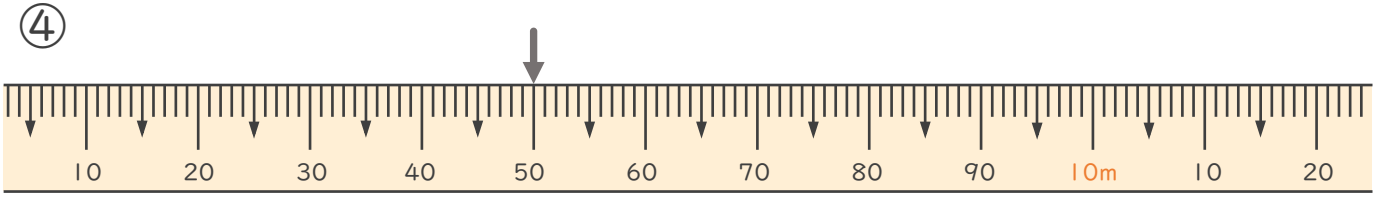

答え（　　）

すらすらぷりんと

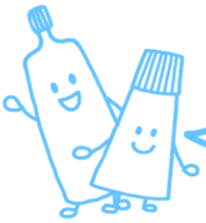

長いものの長さのはかり方と表し方 1

◎ まきじゃくの読み取り

日にち：　　月　　日

名まえ

・ 次のまきじゃくで、↓のめもりが表している長さを読み取りましょう。
（うすい字は なぞりましょう。）

①

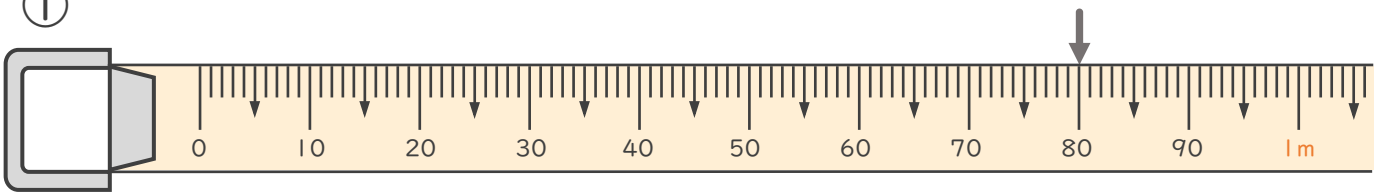

答え（ 80cm ）

②

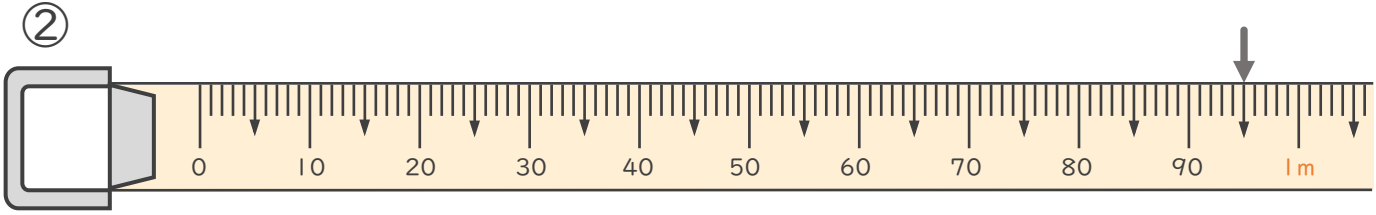

答え（ 95cm ）

③

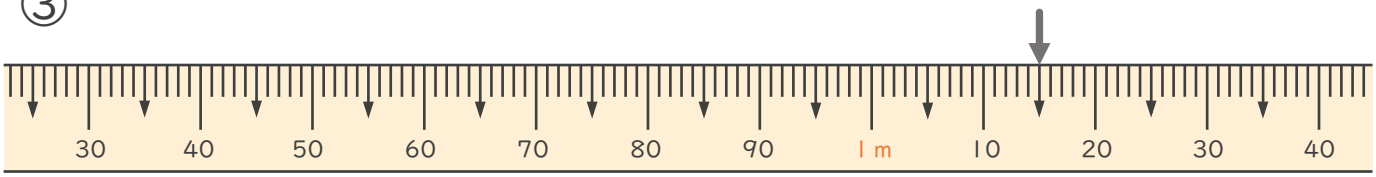

答え（ 1m15cm ）

④

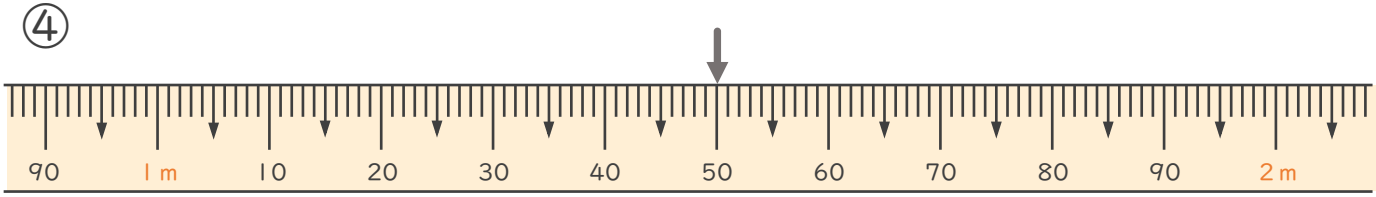

答え（ 1m50cm ）

① 例題 答え

すらすらぷりんと

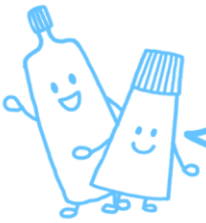

長いものの長さのはかり方と表し方 1 2

◎ まきじゃくの読み取り

日にち：　　月　　日

名まえ

・ 次のまきじゃくで、↓のめもりが表している長さを読み取りましょう。
（うすい字は なぞりましょう。）

①

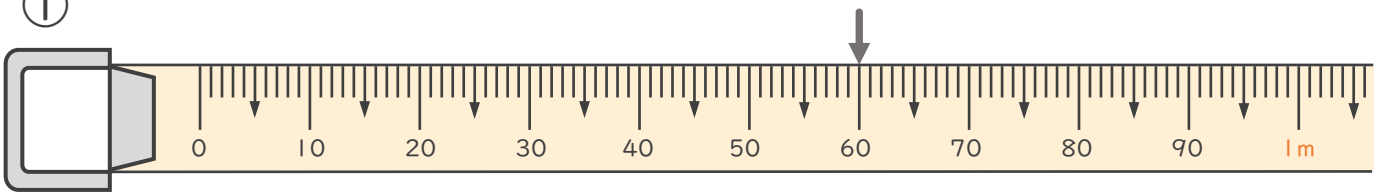

答え（ 60cm ）

②

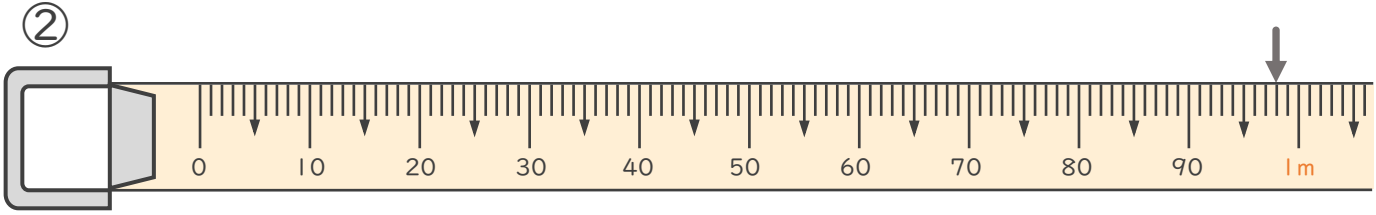

答え（ 98cm ）

③

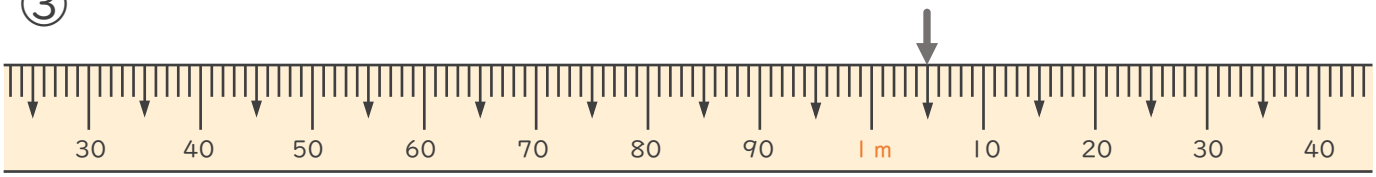

答え（ 1m5cm ）

④

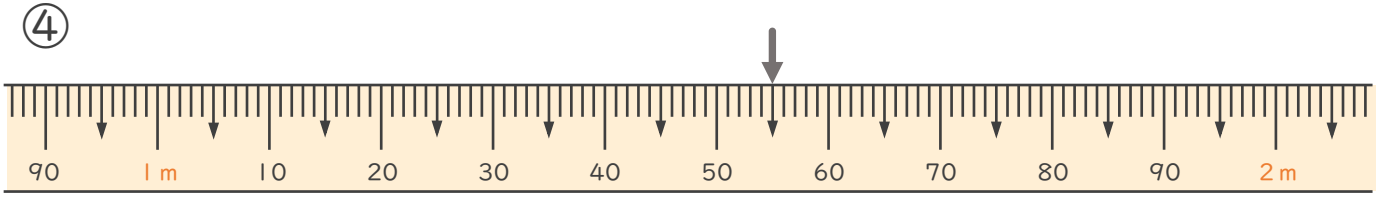

答え（ 1m55cm ）

すらすらぷりんと

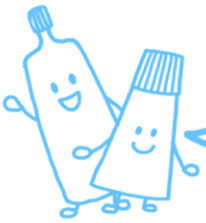

長いものの長さのはかり方と表し方 1 3

◎ まきじゃくの読み取り

日にち：　　月　　日

名まえ

・ 次のまきじゃくで、↓のめもりが表している長さを読み取りましょう。
（うすい字は なぞりましょう。）

①

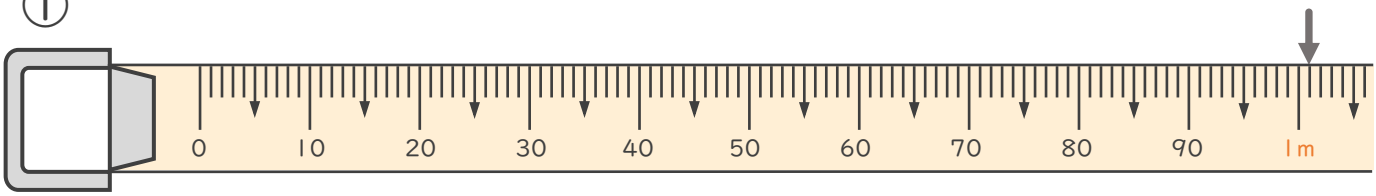

答え（ 1m1cm ）

②

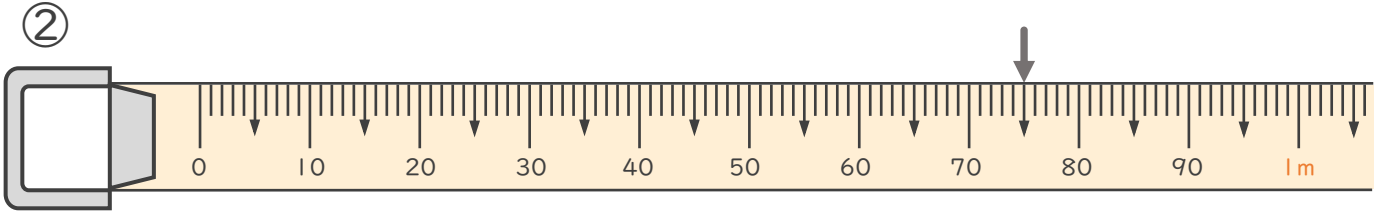

答え（ 75cm ）

③

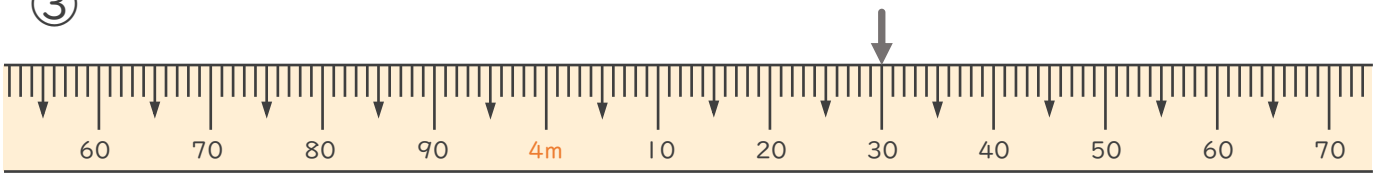

答え（ 4m30cm ）

④

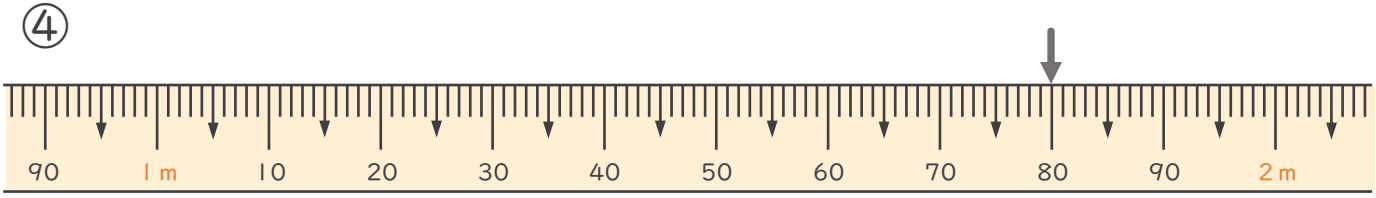

答え（ 1m80cm ）

すらすらぷりんと

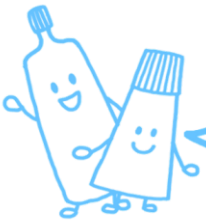

長いものの長さのはかり方と表し方 1 4

◎ まきじゃくの読み取り

日にち：　　月　　日

名まえ

・ 次のまきじゃくで、↓のめもりが表している長さを読み取りましょう。
（うすい字は なぞりましょう。）

①

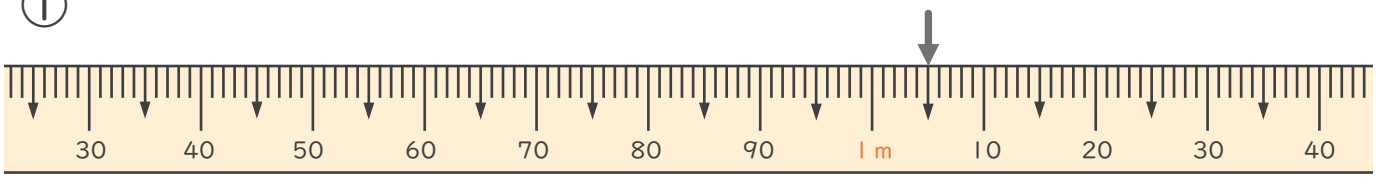

答え（ 1 m 5 c m ）

②

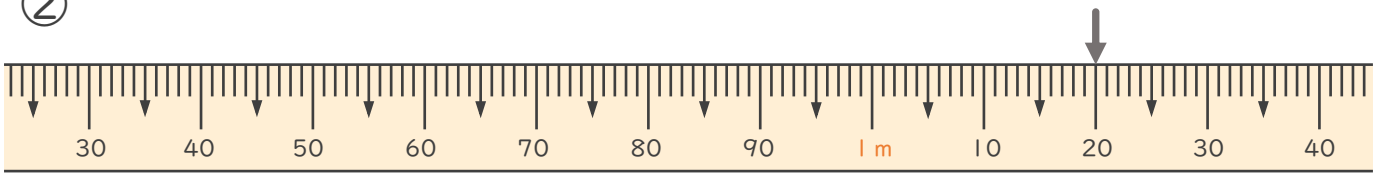

答え（ 1 m 2 0 c m ）

③

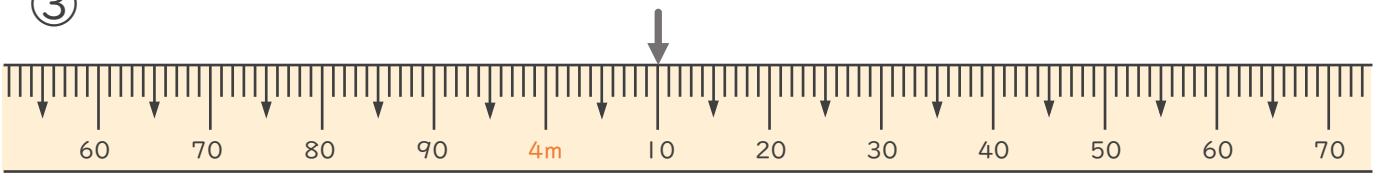

答え（ 4 m 1 0 c m ）

④

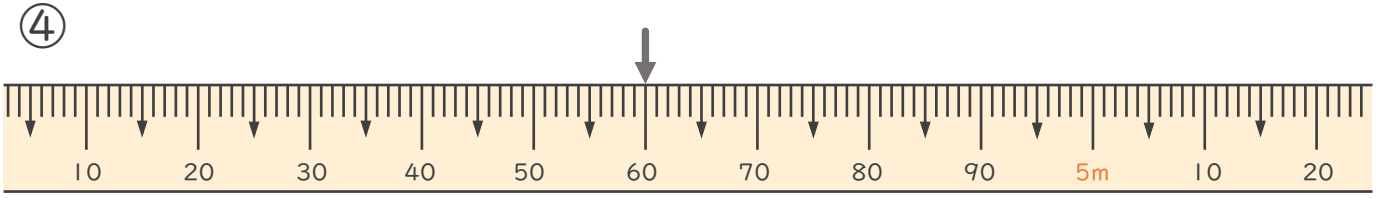

答え（ 4 m 6 0 c m ）

すらすらぷりんと

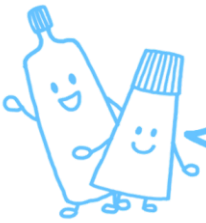

長いものの長さのはかり方と表し方 1 5

◎ まきじゃくの読み取り

日にち：　　月　　日

名まえ

・ 次のまきじゃくで、↓のめもりが表している長さを読み取りましょう。

①

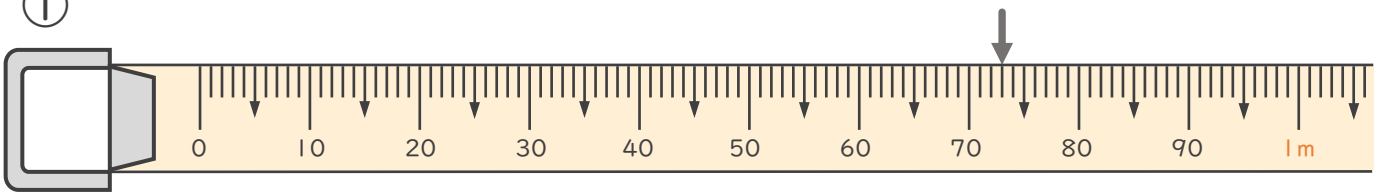

答え（ 73cm ）

②

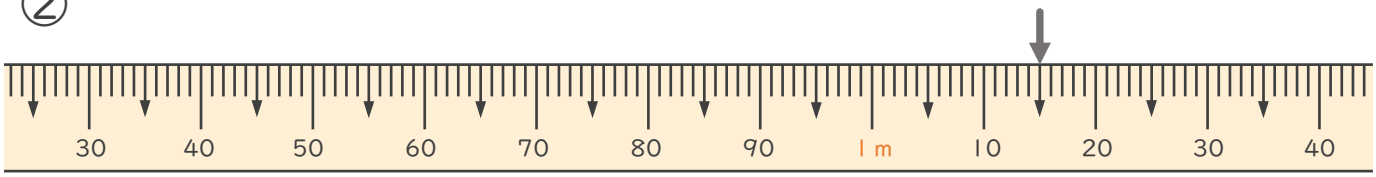

答え（ 1m15cm ）

③

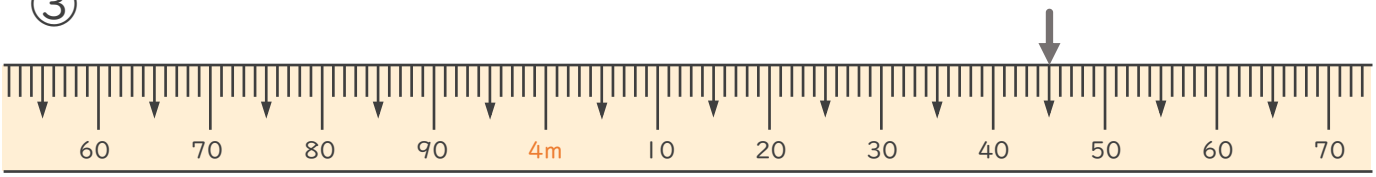

答え（ 4m45cm ）

④

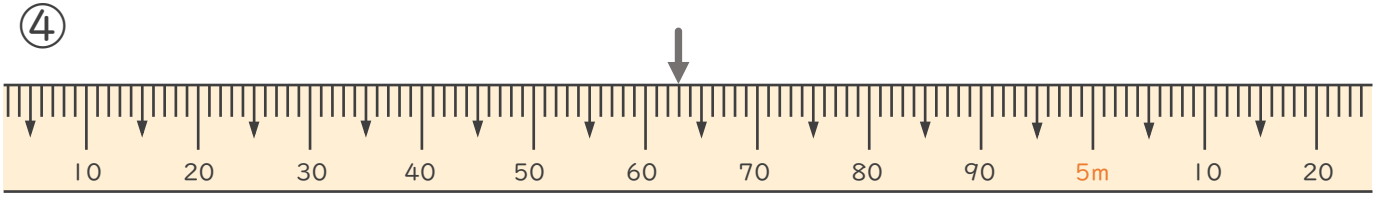

答え（ 4m63cm ）

すらすらぷりんと

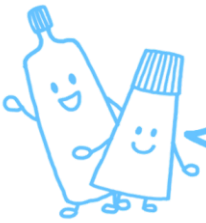

長いものの長さのはかり方と表し方 1 6

◎ まきじゃくの読み取り

日にち：　　月　　日

名まえ

・次のまきじゃくで、↓のめもりが表している長さを読み取りましょう。

①

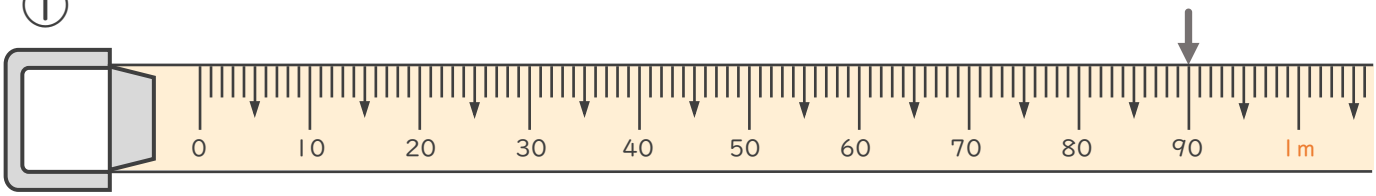

答え（　90cm　）

②

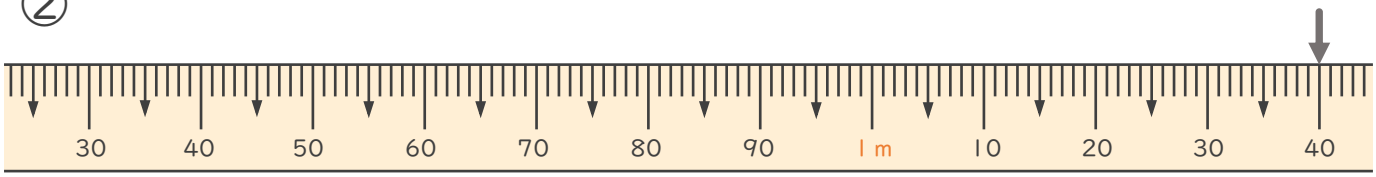

答え（1m40cm）

③

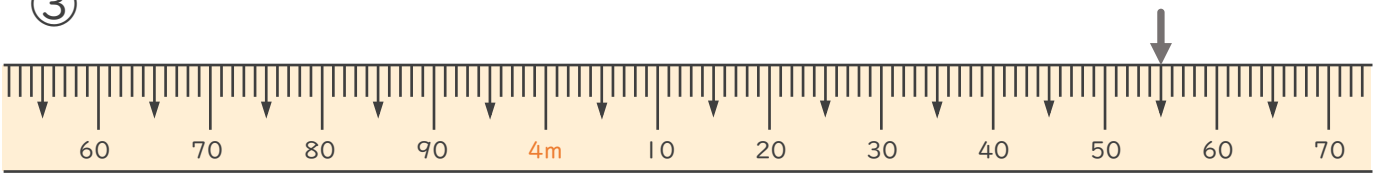

答え（4m55cm）

④

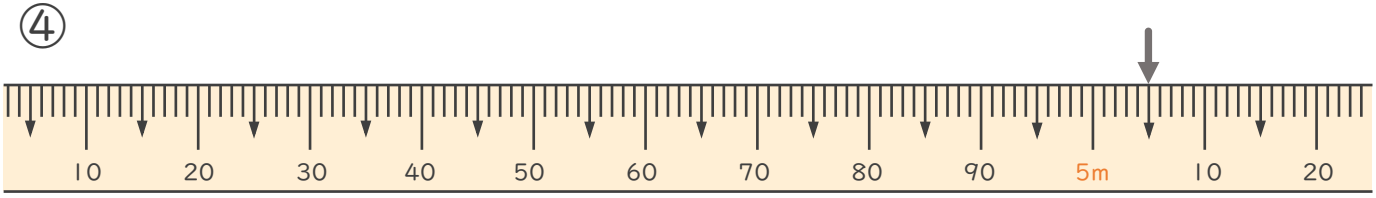

答え（　5m5cm　）

すらすらぷりんと

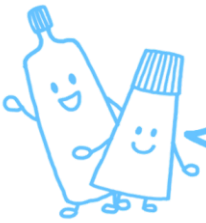

長いものの長さのはかり方と表し方 1 ⑦

◎ まきじゃくの読み取り

日にち：　　月　　日

名まえ

・ 次のまきじゃくで、↓のめもりが表している長さを読み取りましょう。

①

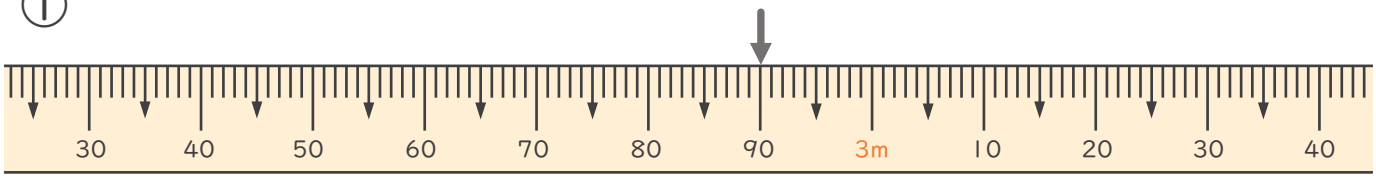

答え（ 2m90cm ）

②

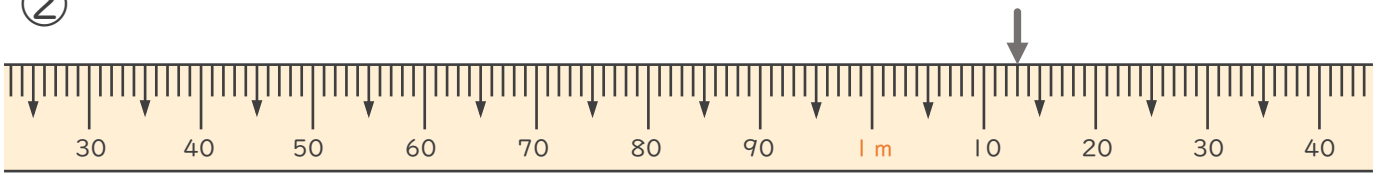

答え（ 1m13cm ）

③

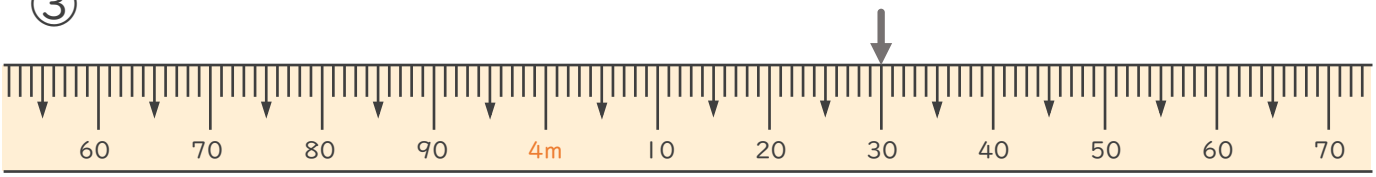

答え（ 4m30cm ）

④

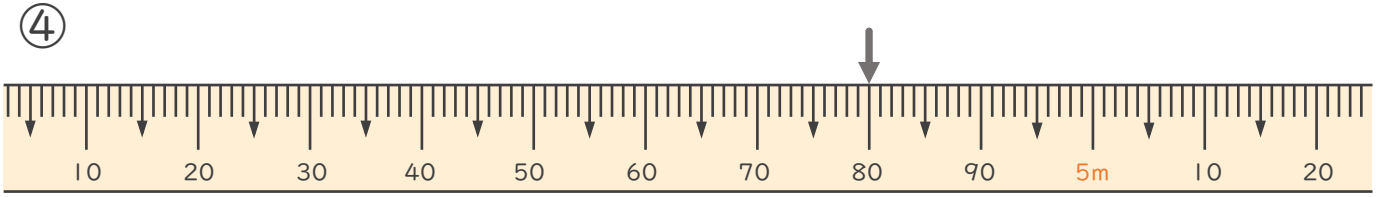

答え（ 4m80cm ）

すらすらぷりんと

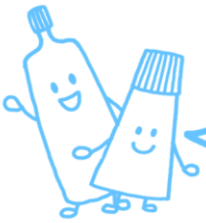

長いものの長さのはかり方と表し方 1 8

◎ まきじゃくの読み取り

日にち：　　月　　日

名まえ

・ 次のまきじゃくで、↓のめもりが表している長さを読み取りましょう。

①

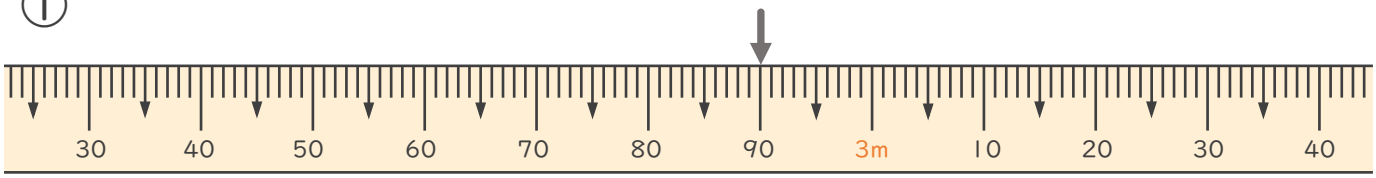

答え（ 2m90cm ）

②

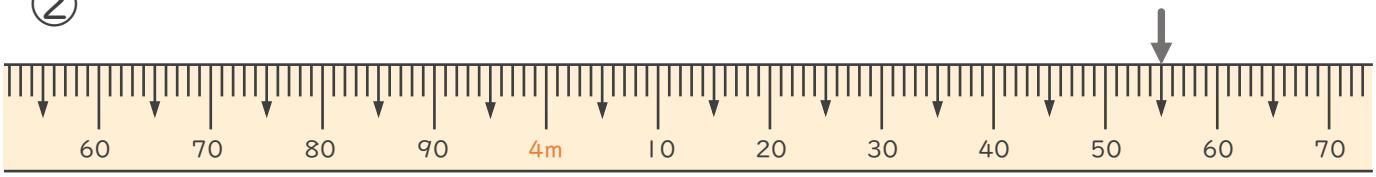

答え（ 4m55cm ）

③

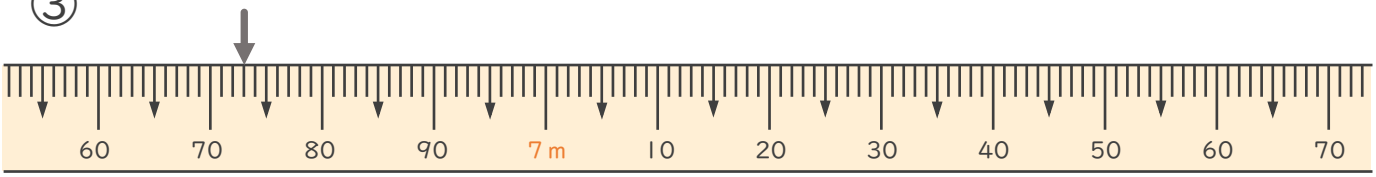

答え（ 6m73cm ）

④

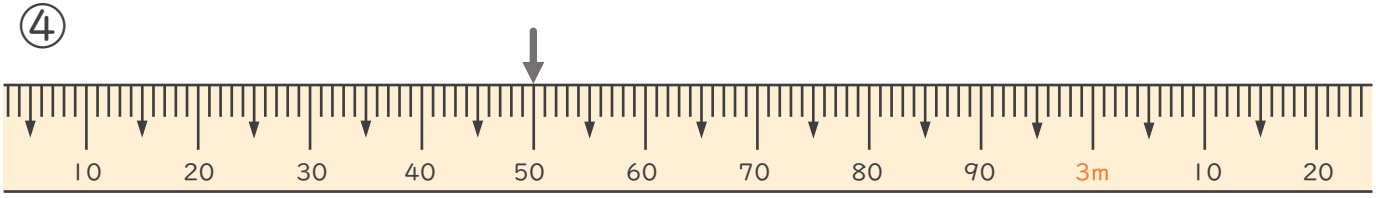

答え（ 2m50cm ）

すらすらぷりんと

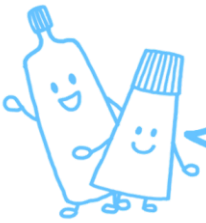

長いものの長さのはかり方と表し方 1 ⑨

◎ まきじゃくの読み取り

日にち：　　月　　日

名まえ

・ 次のまきじゃくで、↓のめもりが表している長さを読み取りましょう。

①

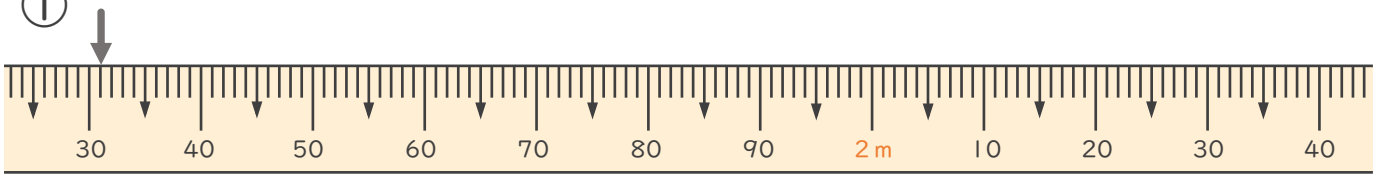

答え（ 1 m 3 1 c m ）

②

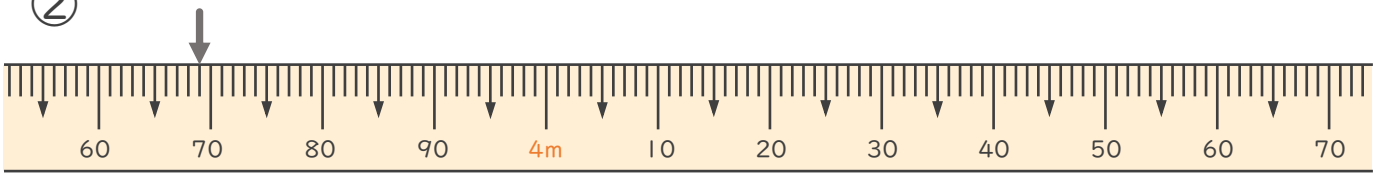

答え（ 3 m 6 9 c m ）

③

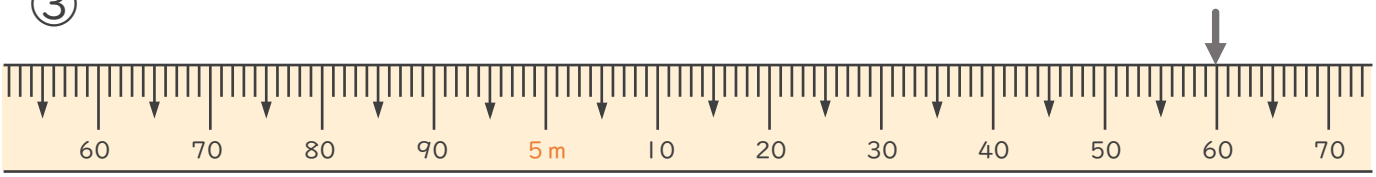

答え（ 5 m 6 0 c m ）

④

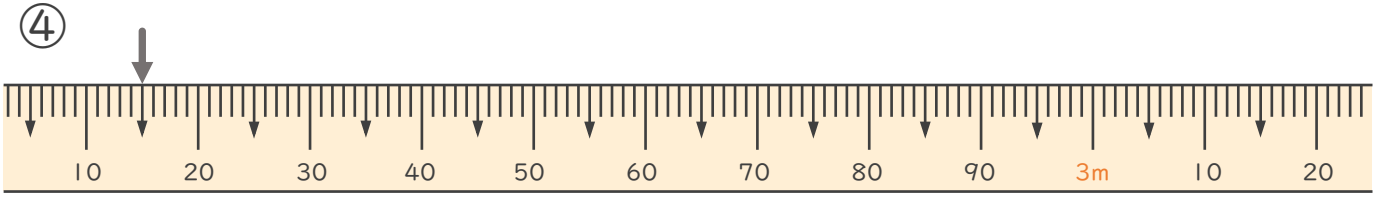

答え（ 2 m 1 5 c m ）

すらすらぷりんと

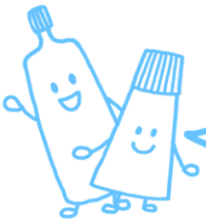

長いものの長さのはかり方と表し方 1 10

◎ まきじゃくの読み取り

日にち：　　月　　日

名まえ

・次のまきじゃくで、↓のめもりが表している長さを読み取りましょう。

①

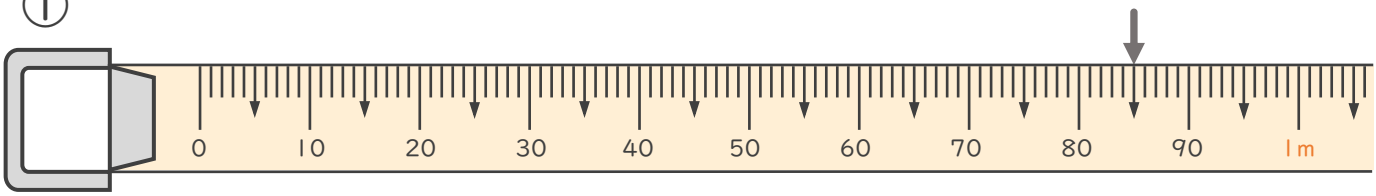

答え（　85cm　）

②

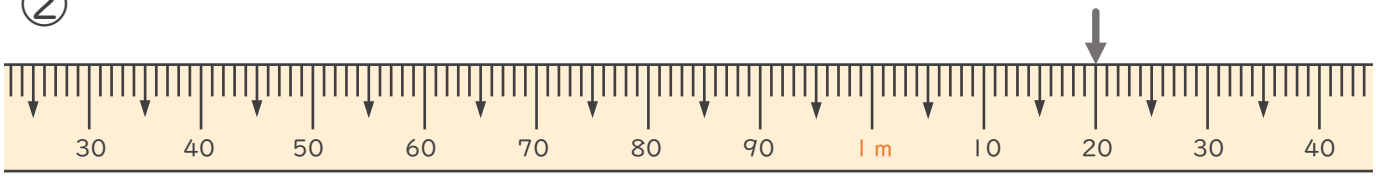

答え（1m20cm）

③

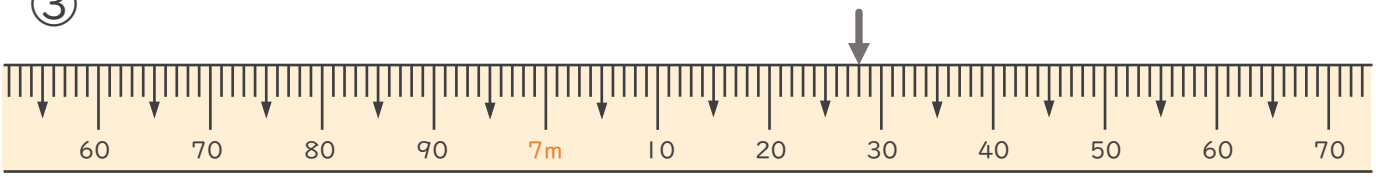

答え（7m28cm）

④

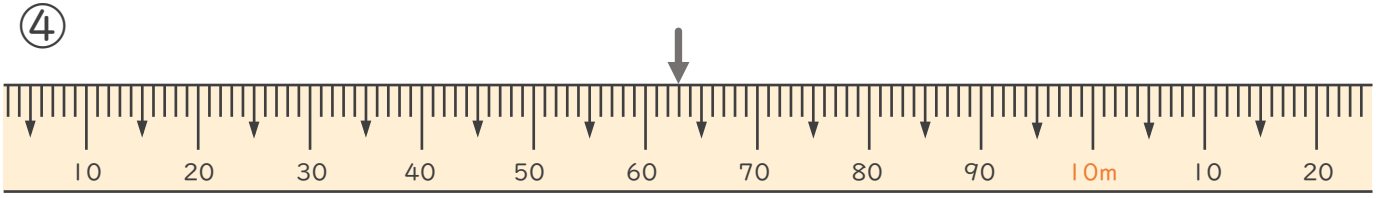

答え（9m63cm）

すらすらぷりんと

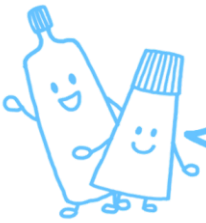

長いものの長さのはかり方と表し方 1 11

◎ まきじゃくの読み取り

日にち：　　月　　日

名まえ

・次のまきじゃくで、↓のめもりが表している長さを読み取りましょう。

①

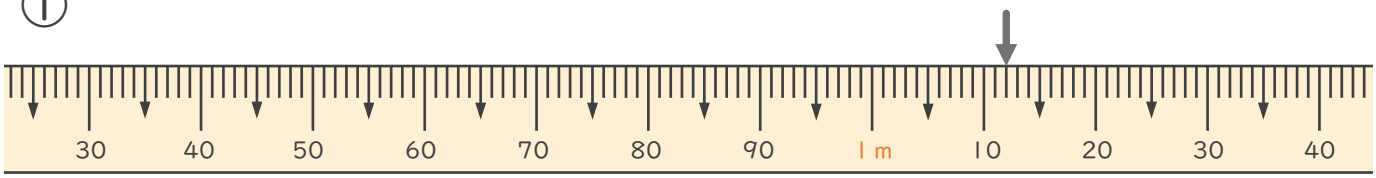

答え（ 1 m 1 2 c m ）

②

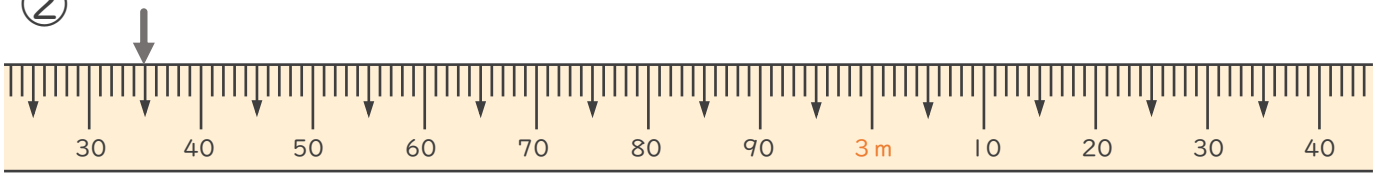

答え（ 2 m 3 5 c m ）

③

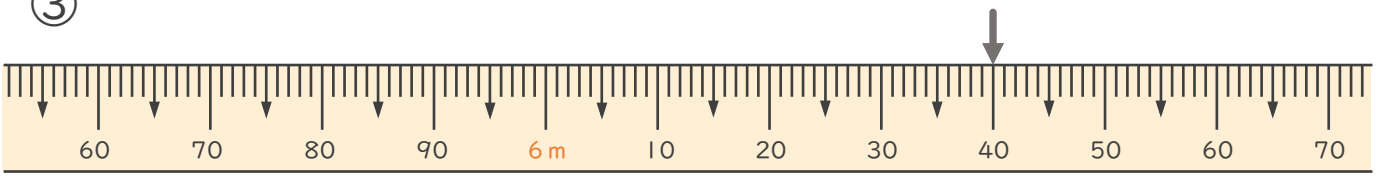

答え（ 6 m 4 0 c m ）

④

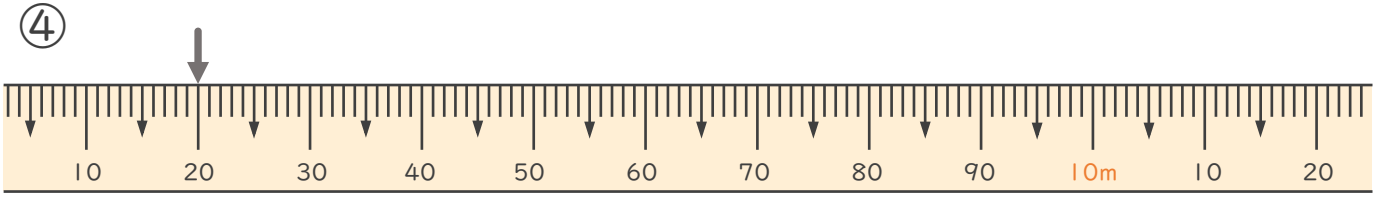

答え（ 9 m 2 0 c m ）

すらすらぷりんと

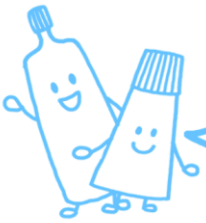

長いものの長さのはかり方と表し方 1 12

◎ まきじゃくの読み取り

日にち：　　月　　日

名まえ

・次のまきじゃくで、↓のめもりが表している長さを読み取りましょう。

①

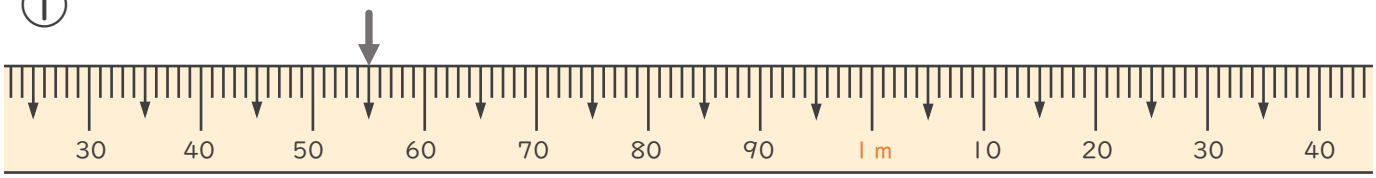

答え（　55cm　）

②

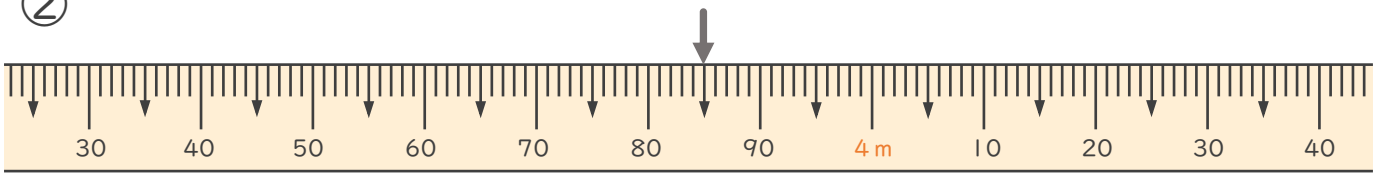

答え（3m85cm）

③

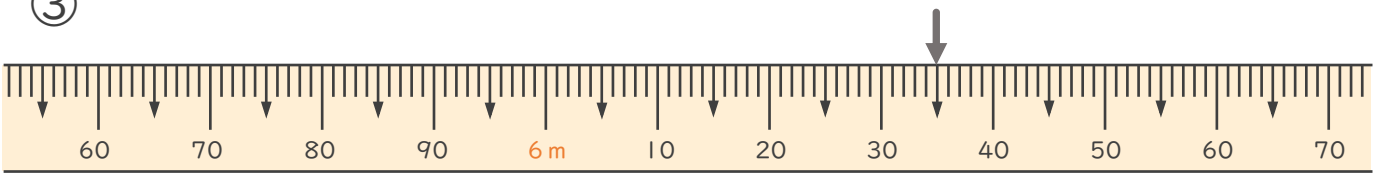

答え（6m35cm）

④

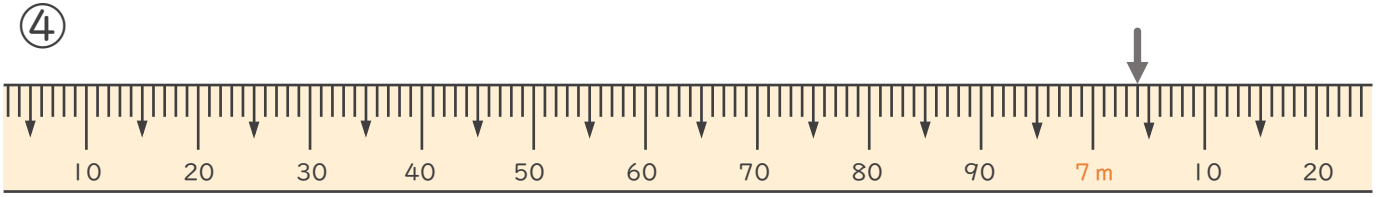

答え（　7m4cm　）

すらすらぷりんと

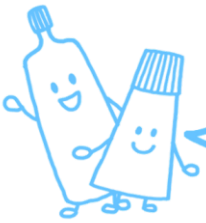

長いものの長さのはかり方と表し方 1 13

◎ まきじゃくの読み取り

日にち：　　月　　日

名まえ

・次のまきじゃくで、↓のめもりが表している長さを読み取りましょう。

①

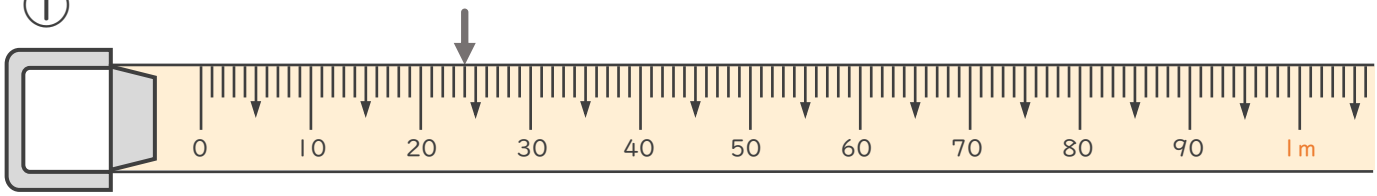

答え（　24cm　）

②

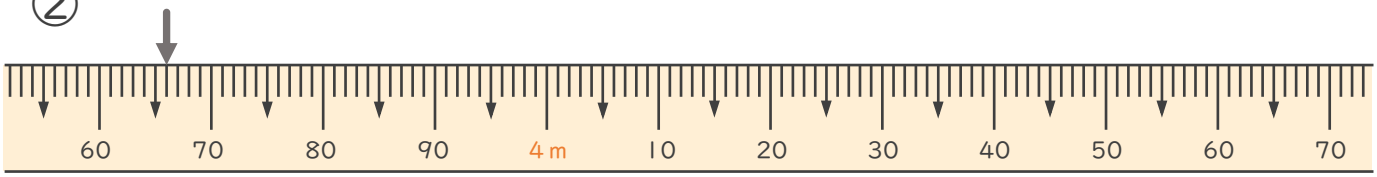

答え（3m66cm）

③

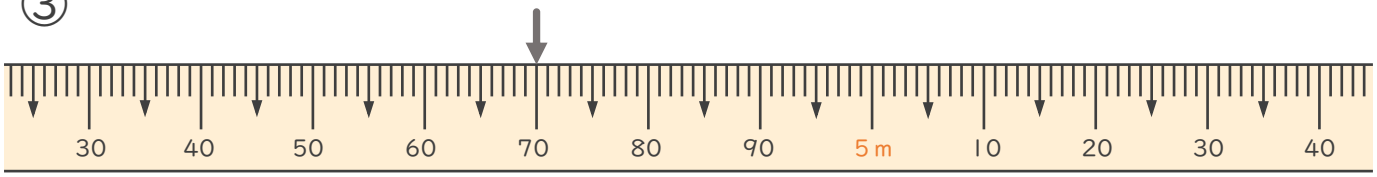

答え（4m70cm）

④

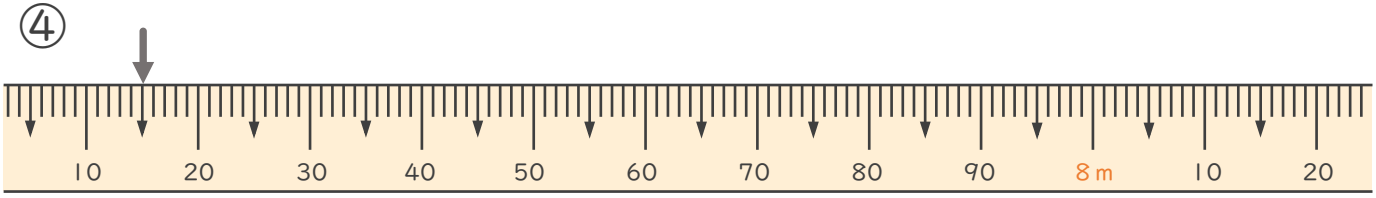

答え（7m15cm）

すらすらぷりんと

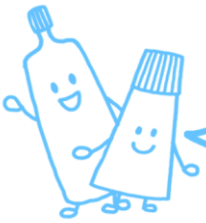

長いものの長さのはかり方と表し方 1 14

◎ まきじゃくの読み取り

日にち：　　月　　日

名まえ

・次のまきじゃくで、↓のめもりが表している長さを読み取りましょう。

①

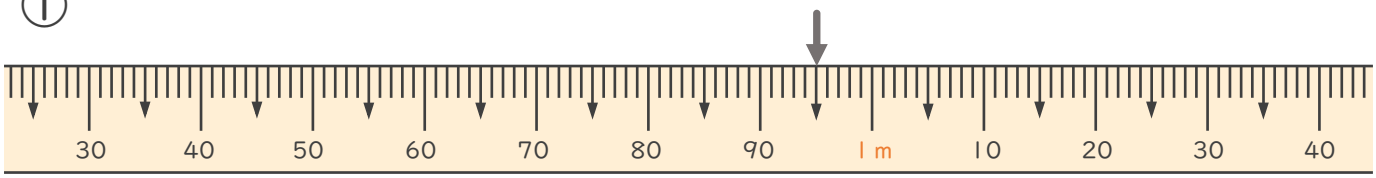

答え（　95cm　）

②

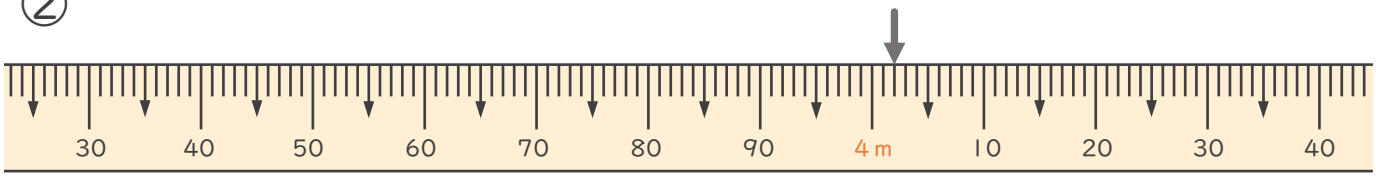

答え（　4m2cm　）

③

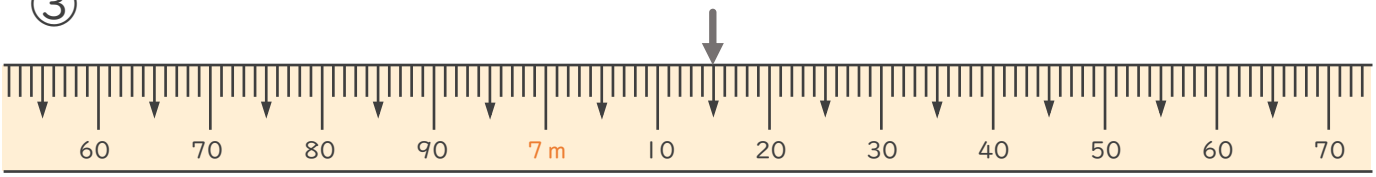

答え（　7m15cm　）

④

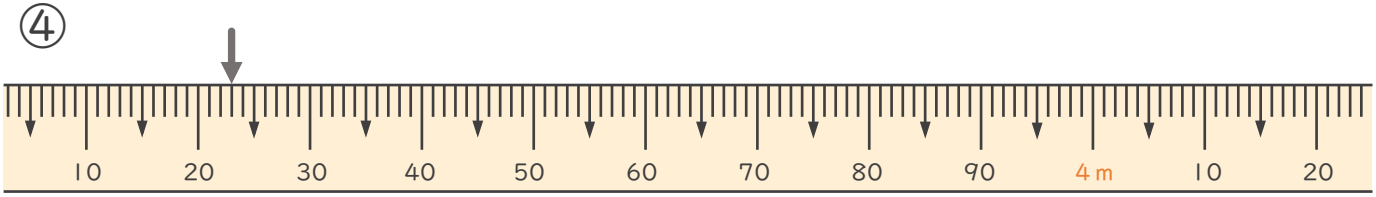

答え（　3m23cm　）

すらすらぷりんと

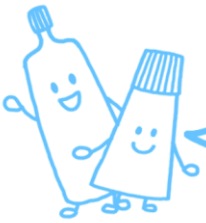

長いものの長さのはかり方と表し方 1 15

◎ まきじゃくの読み取り

めざせ75点！ てん

名まえ

・次のまきじゃくで、↓のめもりが表している長さを読み取りましょう。（各25点）

①

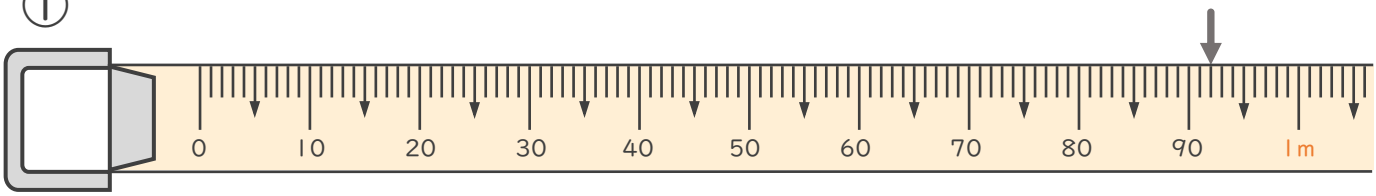

答え（ 92cm ）

②

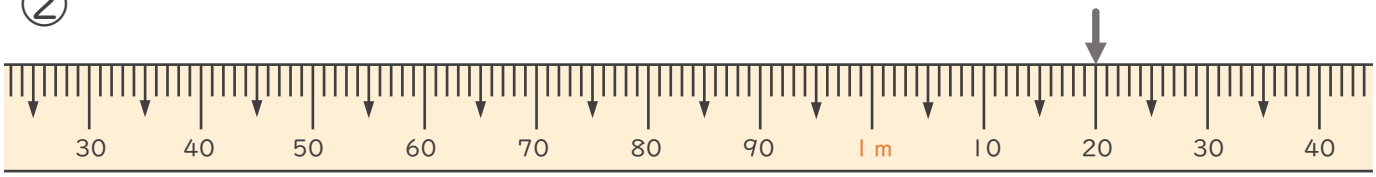

答え（ 1m20cm ）

③

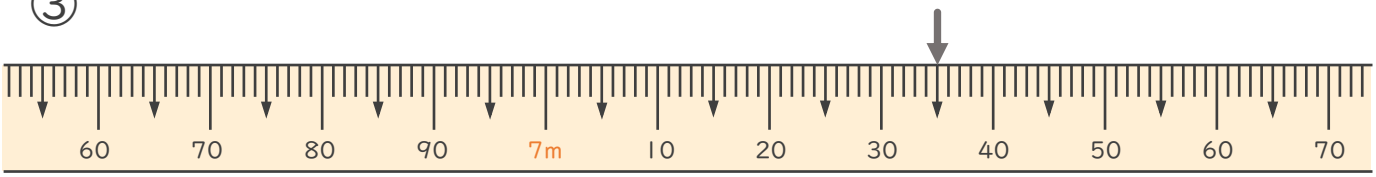

答え（ 7m35cm ）

④

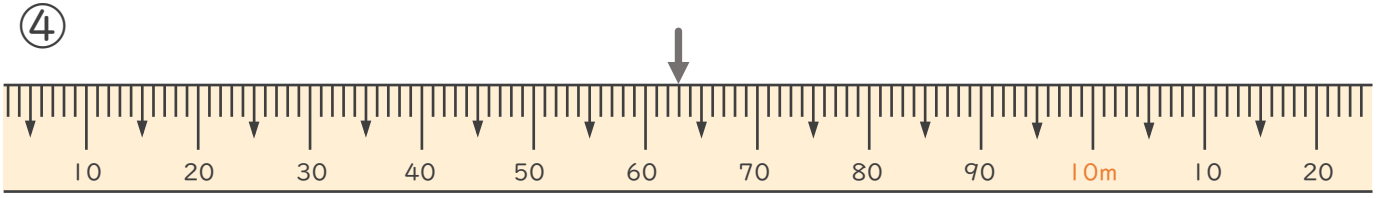

答え（ 9m63cm ）

すらすらぷりんと

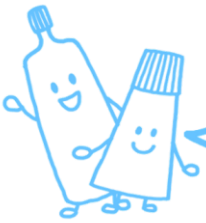

長いものの長さのはかり方と表し方 1 16

◎ まきじゃくの読み取り

めざせ75点！ てん

名まえ

・次のまきじゃくで、↓のめもりが表している長さを読み取りましょう。（各25点）

①

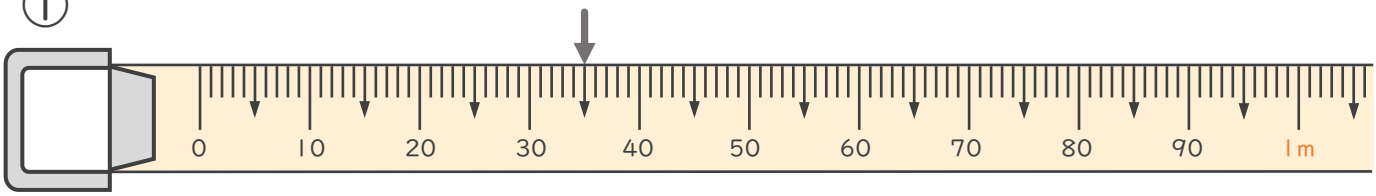

答え（ 35cm ）

②

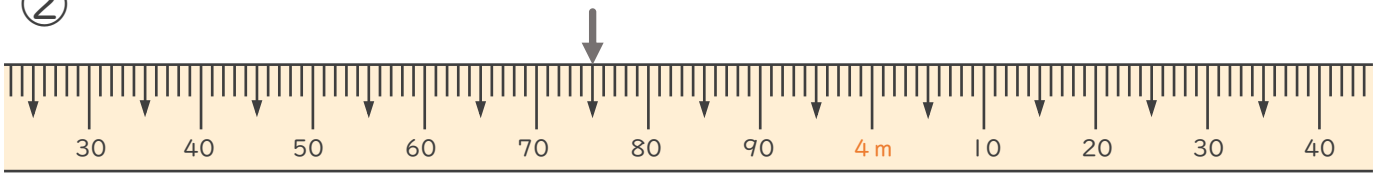

答え（ 3m75cm ）

③

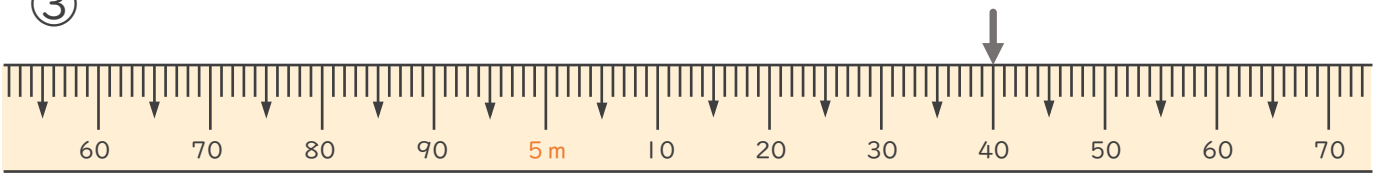

答え（ 5m40cm ）

④

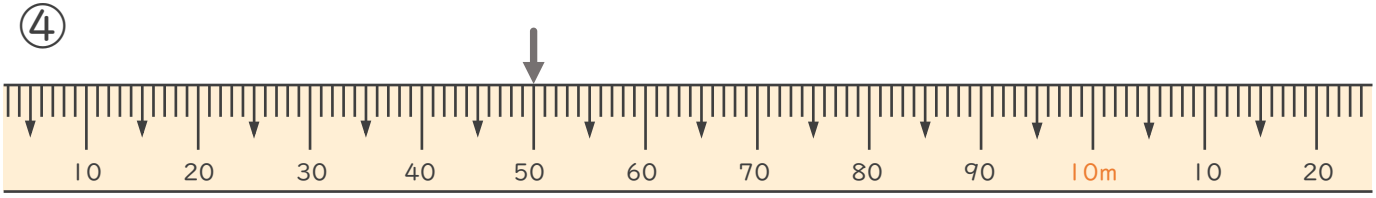

答え（ 9m50cm ）

すらすらぷりんと