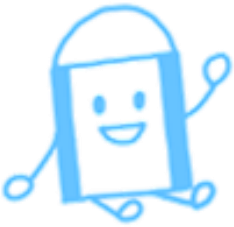

円と球 6

◎ コンパスを使った いろいろな作図

12

日にち：　　月　　日

名まえ

①

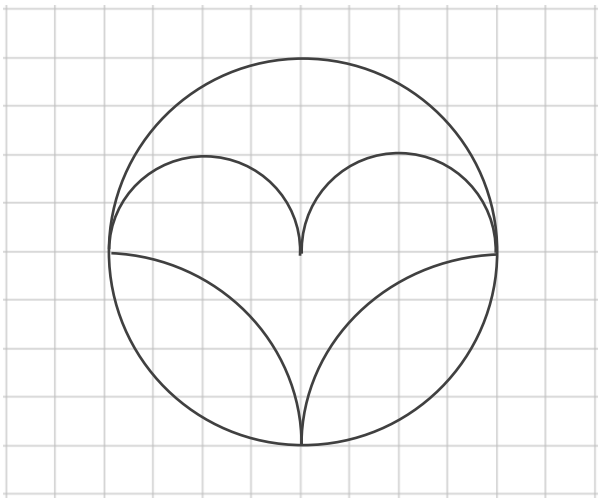

コンパスを使って、次のもようをかきましょう。

②

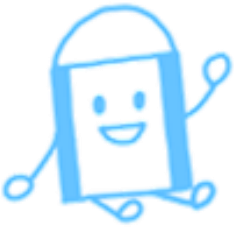

直径が9cmの円をかきましょう。

すらすらぷりんと

円と球 6

◎ コンパスを使った いろいろな作図

12

日にち：　　月　　日

名まえ

①

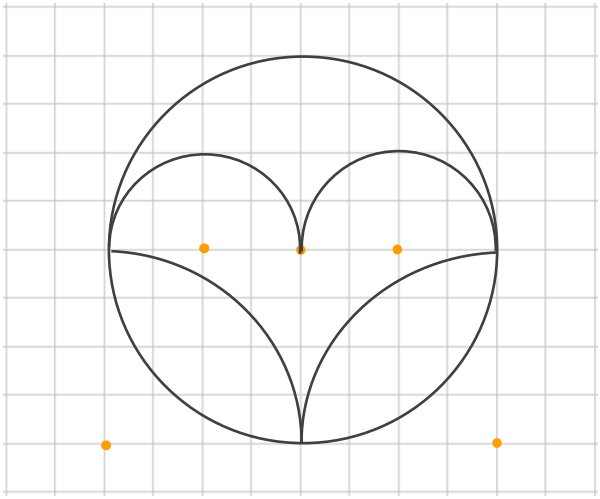

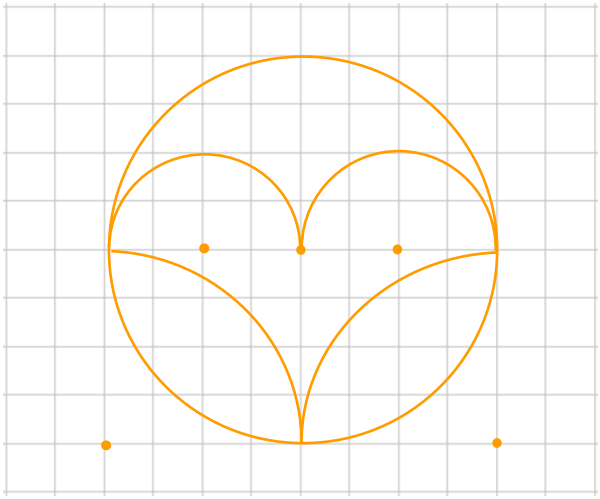

コンパスを使って、次のもようをかきましょう。

②

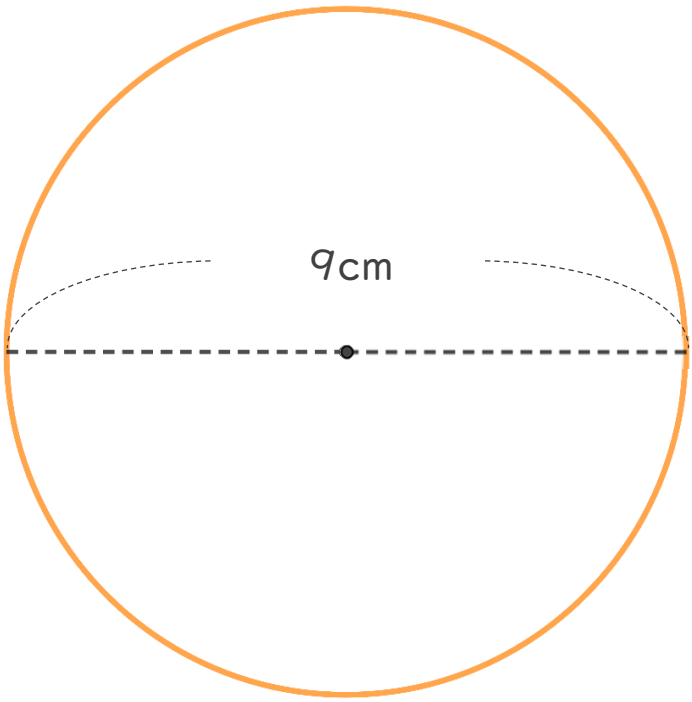

直径が9cmの円をかきましょう。

半径は 4 cm 5 mm

円をかいたら
直径が9cmかも
チェックしよう！

すらすらぷりんと