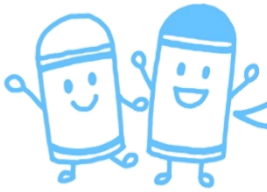

大きい数のしくみ 10

◎ 1000 万の位の数直線

14

日にち：　　月　　日

名まえ

・□に あう 数を 書きましょう。

①

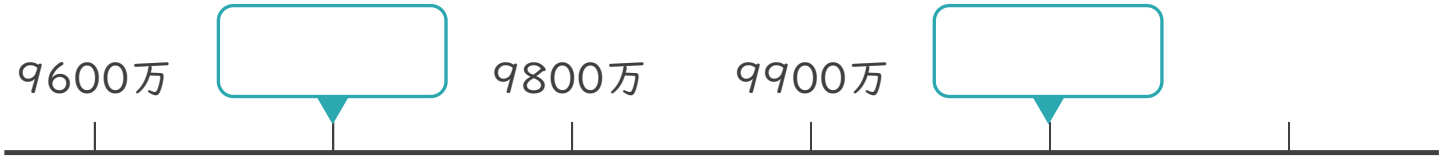

②

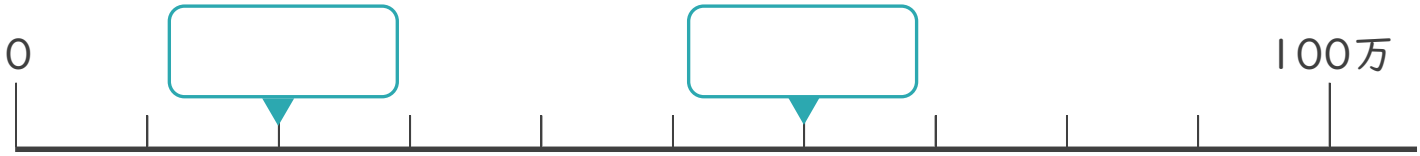

③

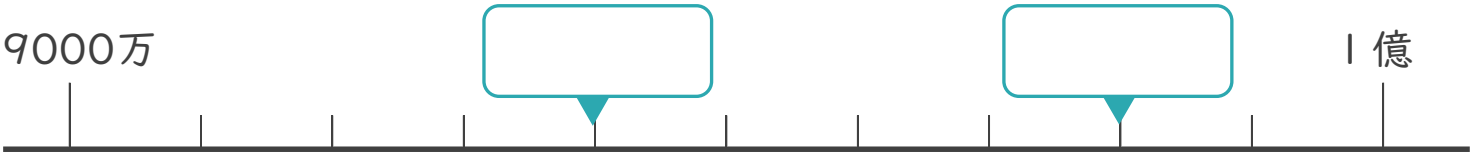

④

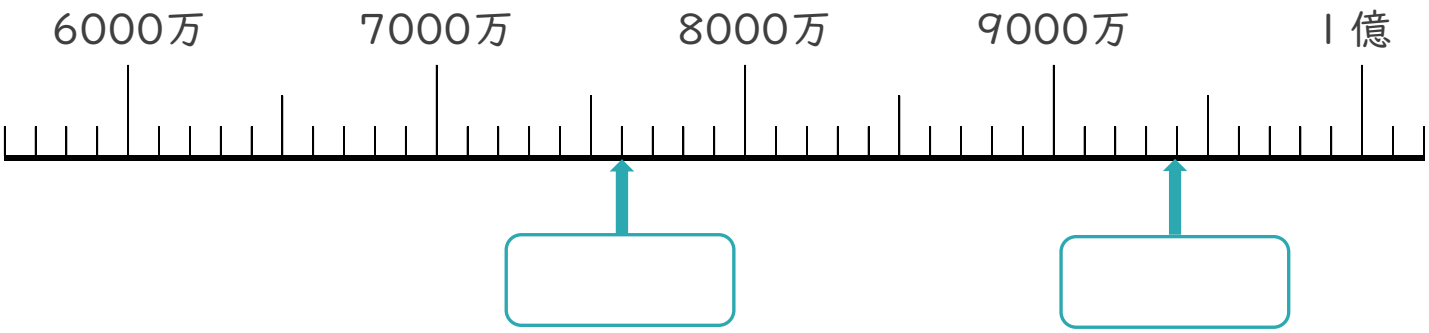

すらすらぷりんと

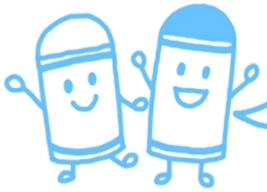

大きい数のしくみ 10 14

◎ 1000 万の位の数直線

日にち：　　月　　日

名まえ

・□ に あう 数を 書きましょう。

①

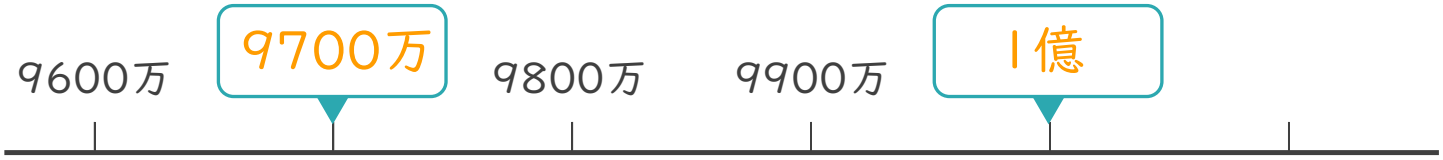

②

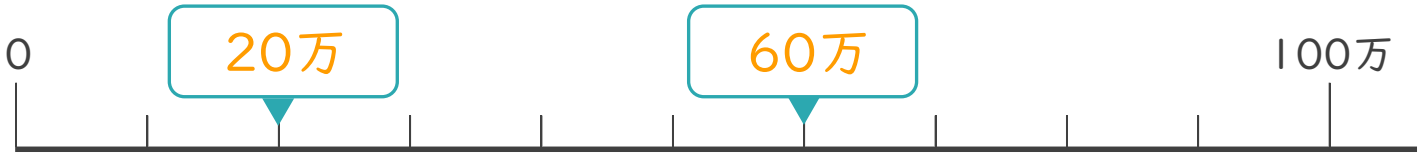

③

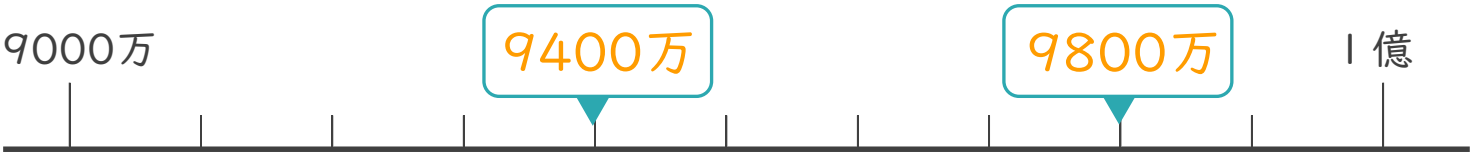

④

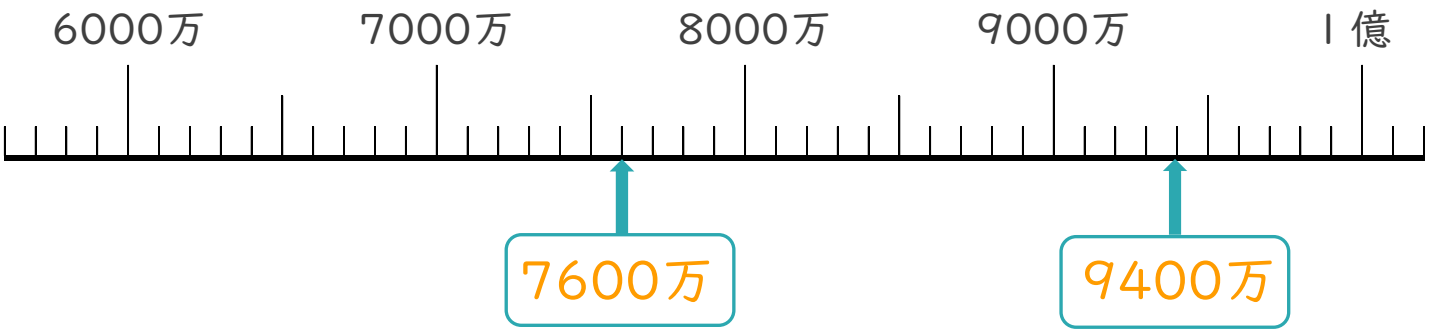

すらすらぷりんと