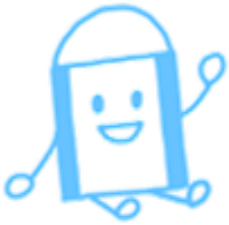

円と球 6

◎ コンパスを使った いろいろな作図

3

日にち：　　月　　日

名まえ

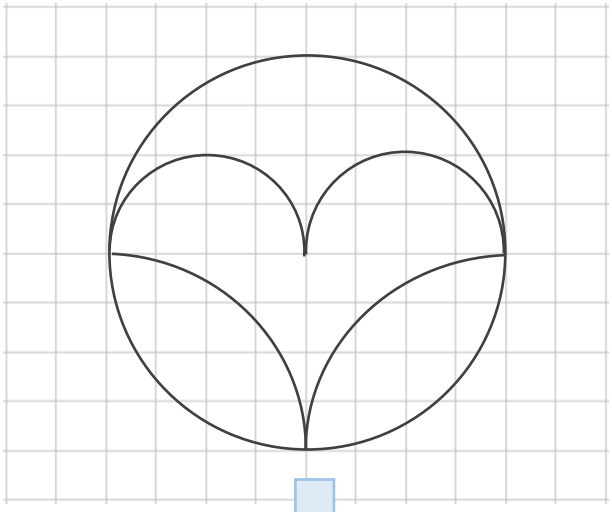

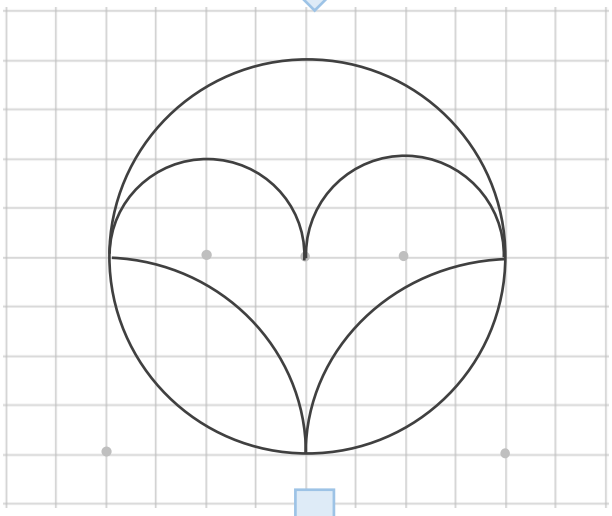

・コンパスを使って、次のもようをかきましょう。
(うすい字はなぞりましょう。)

①

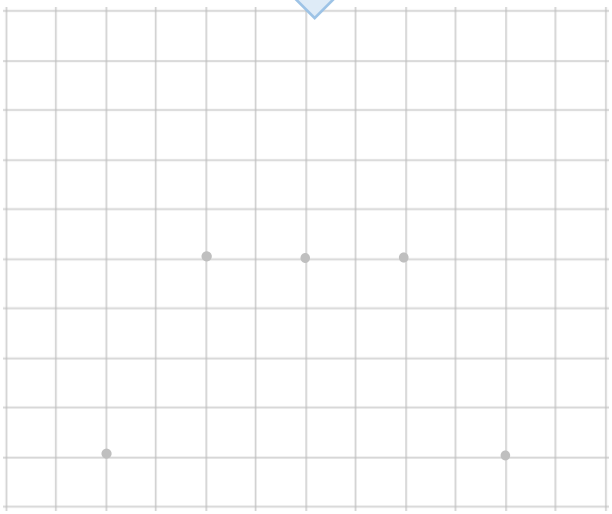

円の中心を
見つけるんだ！

②

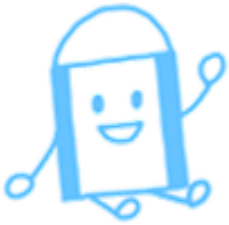

円をかこう！

すらすらぷりんと

円と球 6

◎ コンパスを使った いろいろな作図

3

日にち：　　月　　日

名まえ

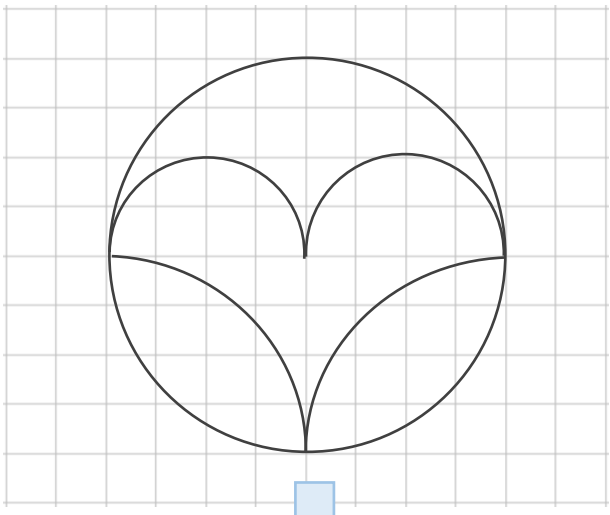

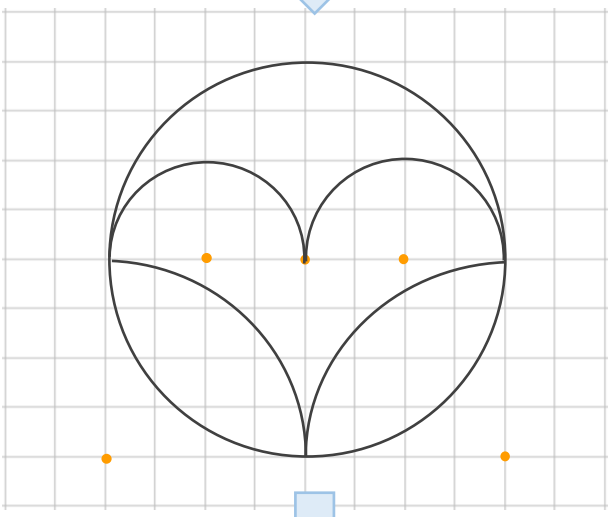

・コンパスを使って、次のもようをかきましょう。
(うすい字はなぞりましょう。)

①

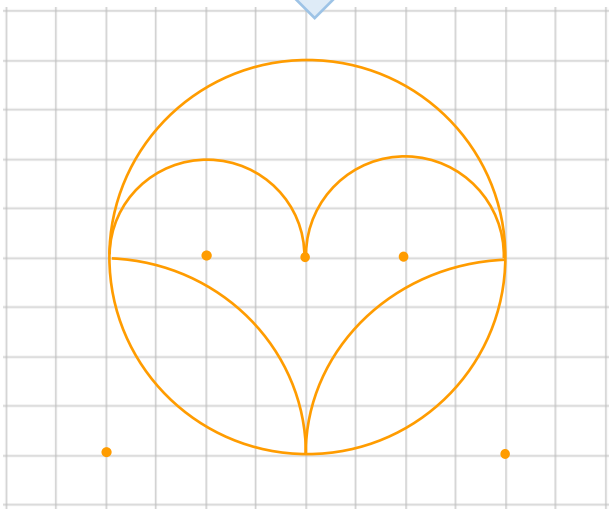

円の中心を
見つけるんだ！

② 円をかこう！

すらすらぷりんと