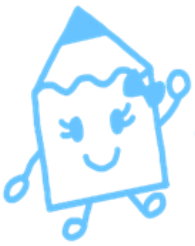

分数 2

◎ 分数の長さの読み取り

3

日にち：　　月　　日

名まえ

・色をぬったところの長さは、何mでしょう。

①

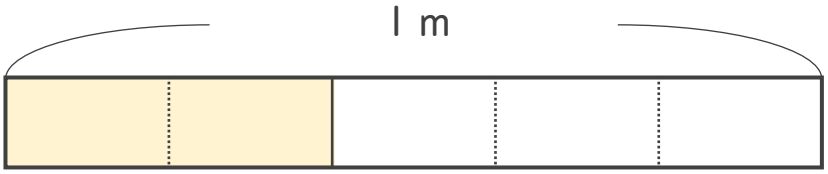

こたえ：$\frac{2}{5}$ m

②

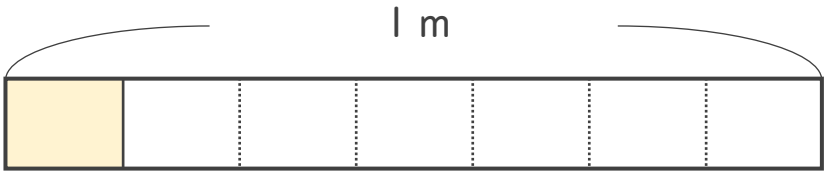

こたえ：　　m

③

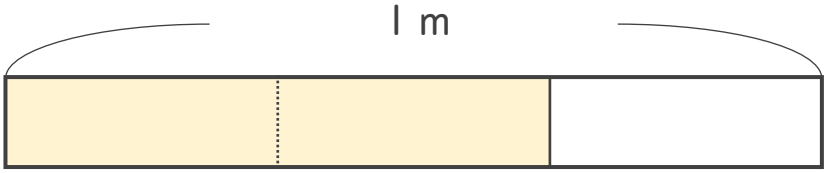

こたえ：　　m

④

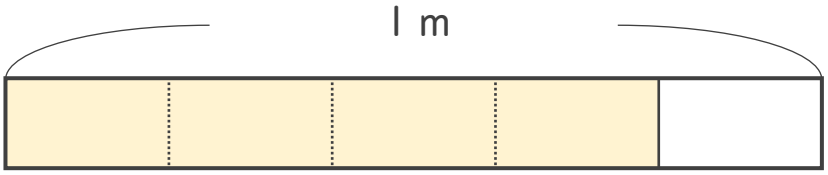

こたえ：　　m

⑤

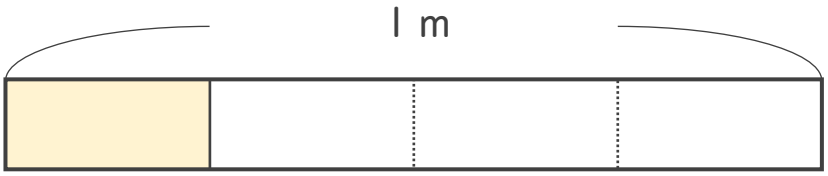

こたえ：　　m

⑥

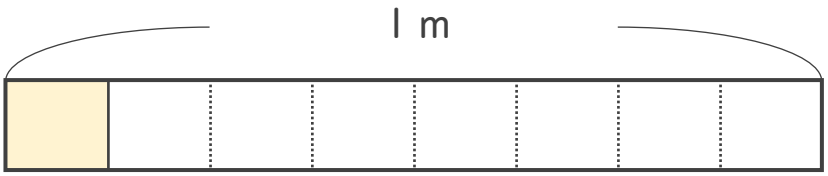

こたえ：　　m

⑦

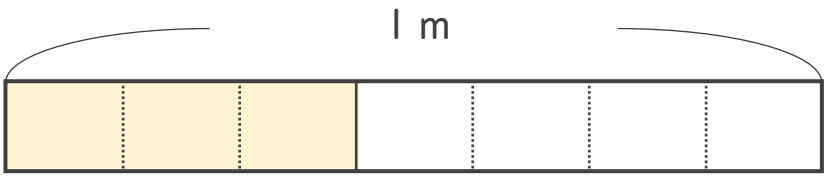

こたえ：　　m

すらすらぷりんと

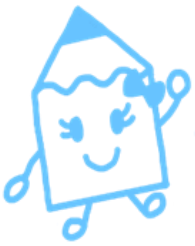

分数 2

◎ 分数の長さの読み取り 3

日にち：　　月　　日

名まえ

・色をぬったところの長さは、何mでしょう。

① 1 m

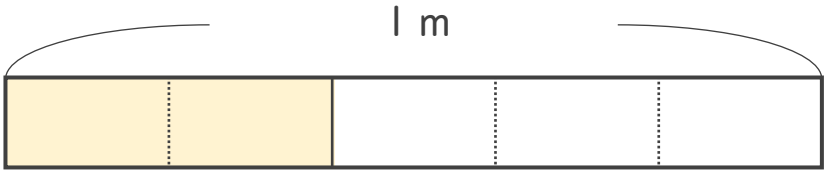

こたえ：$\frac{2}{5}$ m

② 1 m

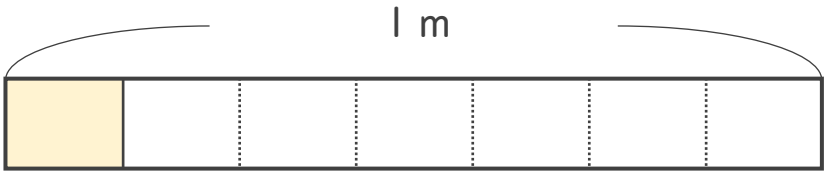

こたえ：$\frac{1}{7}$ m

③ 1 m

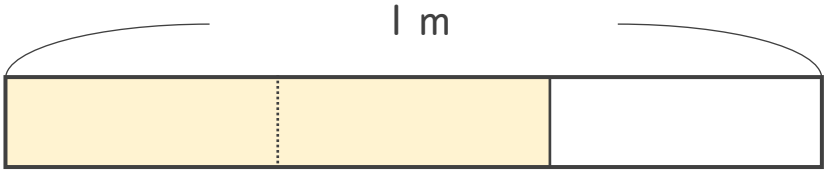

こたえ：$\frac{2}{3}$ m

④ 1 m

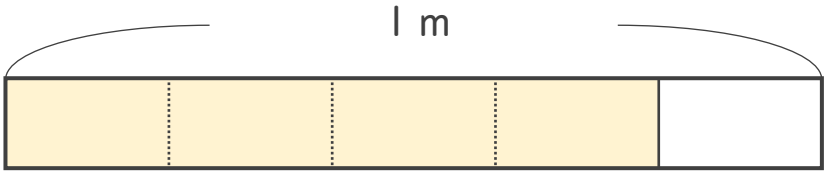

こたえ：$\frac{4}{5}$ m

⑤ 1 m

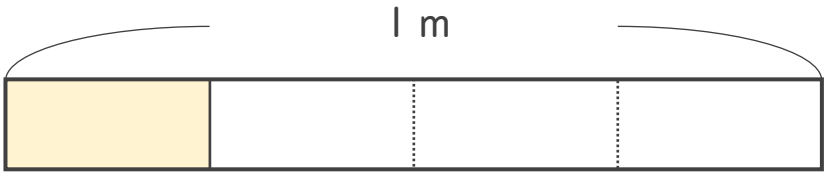

こたえ：$\frac{1}{4}$ m

⑥ 1 m

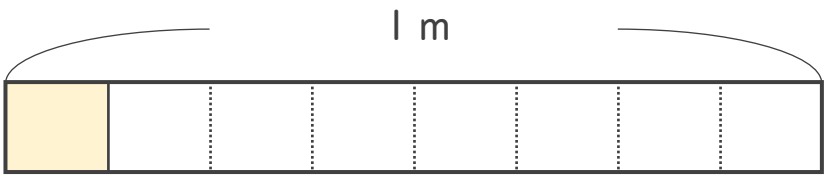

こたえ：$\frac{1}{8}$ m

⑦ 1 m

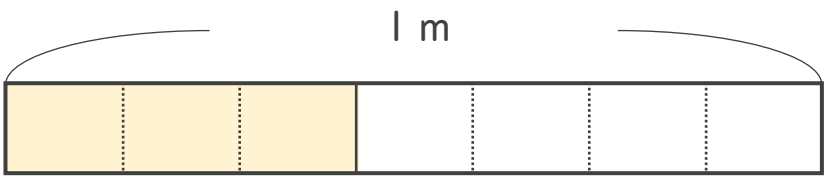

こたえ：$\frac{3}{7}$ m

すらすらぷりんと