三角形と角 3

◎ コンパスを使った
二等辺三角形のかき方

5

日にち：　　月　　日

名まえ

・ 次の二等辺三角形をかきましょう。（うすい線はなぞりましょう。）

①

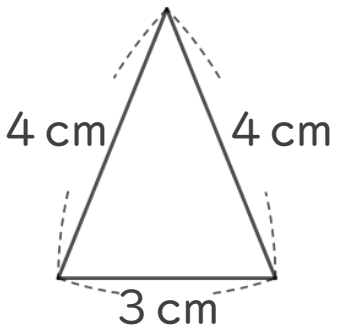

②

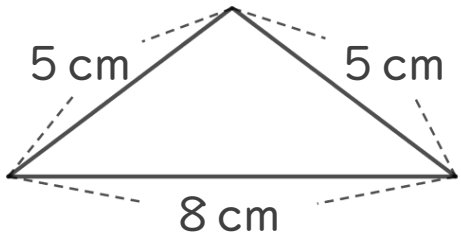

③

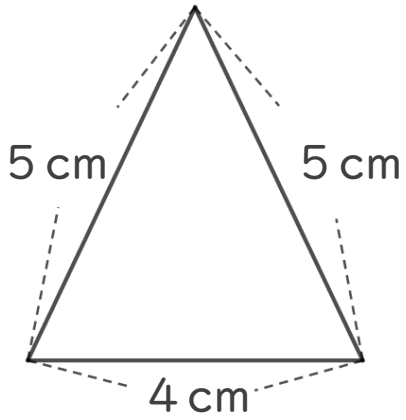

すらすらぷりんと

三角形と角 3

◎ コンパスを使った
二等辺三角形のかき方

5

日にち：　　月　　日

名まえ

・ 次の二等辺三角形をかきましょう。（うすい線はなぞりましょう。）

①

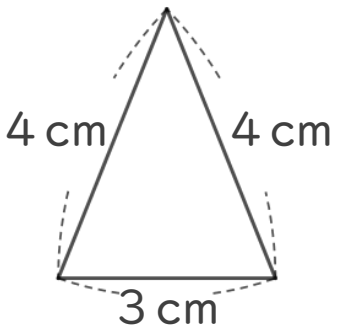

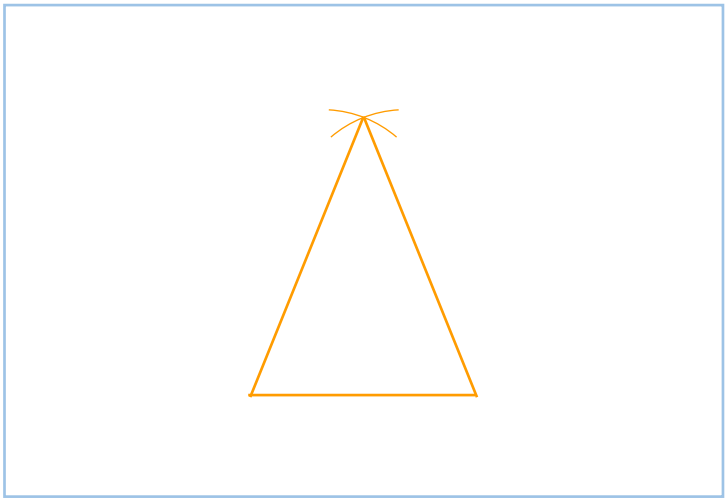

②

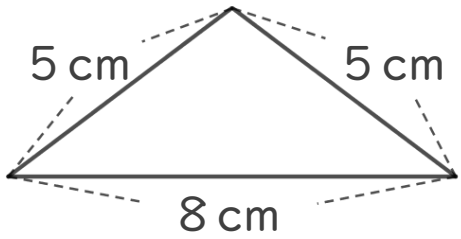

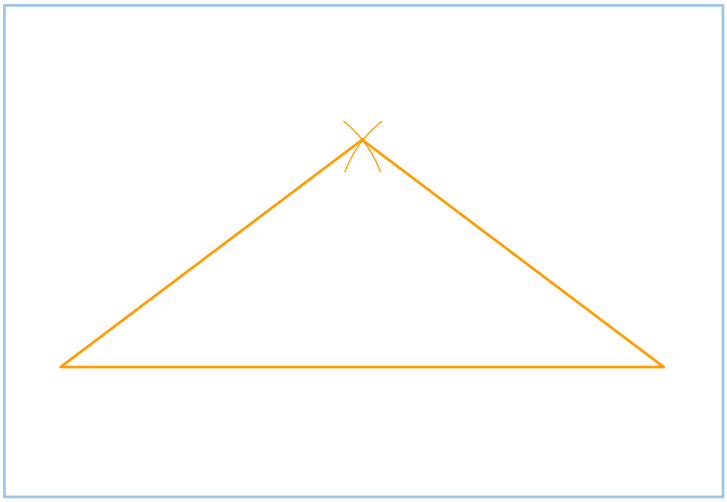

③

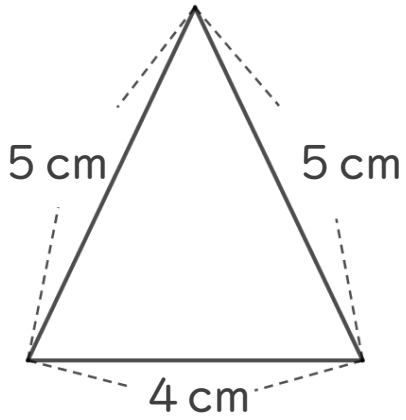

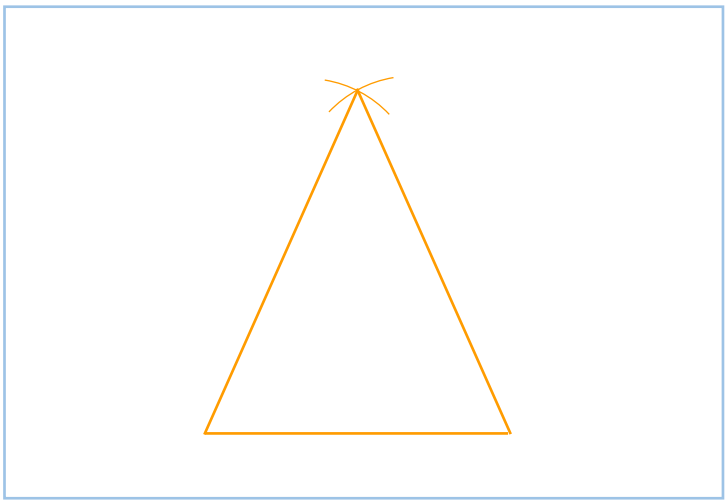

すらすらぷりんと