# 三角形と角 3

◎ コンパスを使った
二等辺三角形のかき方

5

日にち：　　月　　日

名まえ

・次の二等辺三角形をかきましょう。(うすい線はしっかりなぞろう。)

①

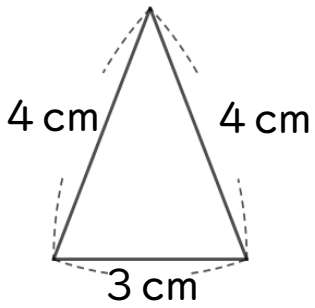


②

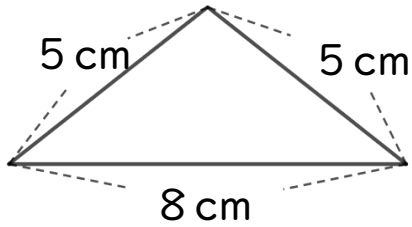


③

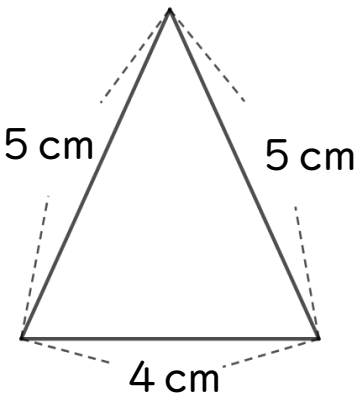




すらすらぷりんと

# 三角形と角 3

◎ コンパスを使った
二等辺三角形のかき方

5

日にち：　　月　　日

名まえ

・次の二等辺三角形をかきましょう。(うすい線はしっかりなぞろう。)

①

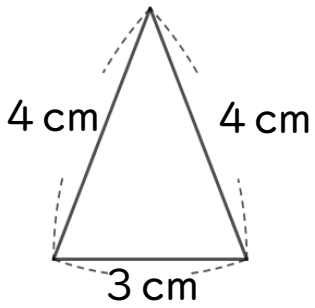


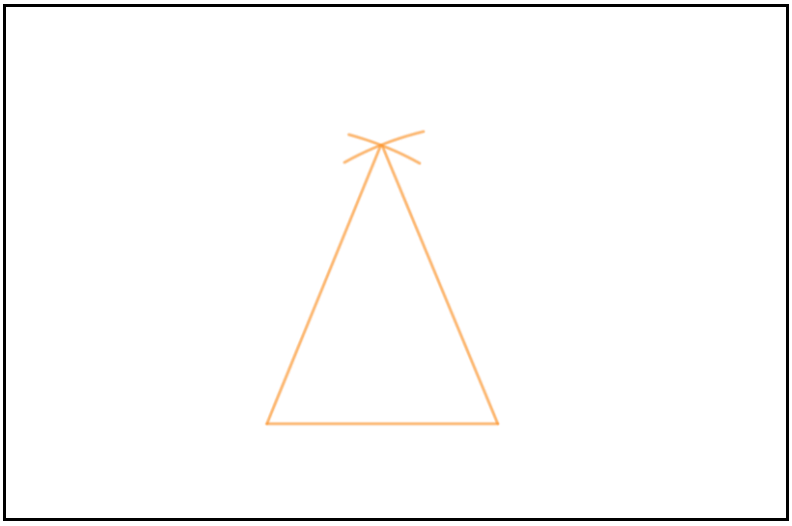

②

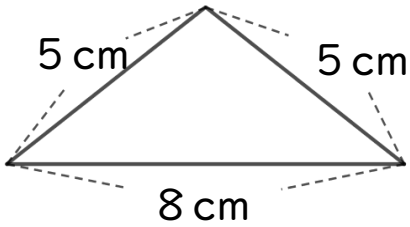


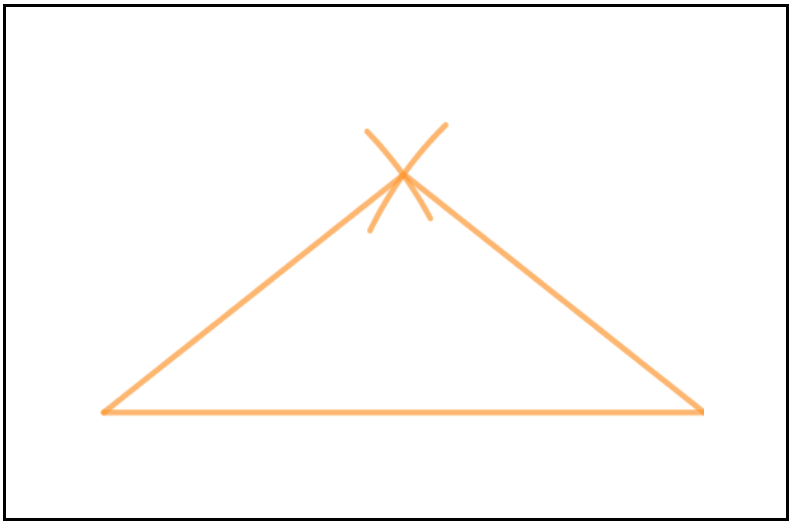

③

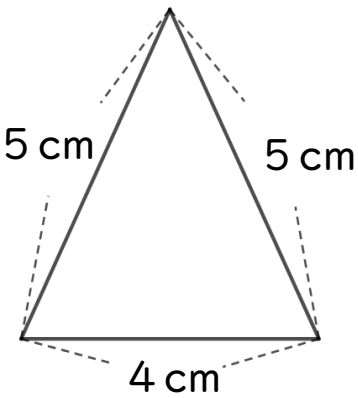


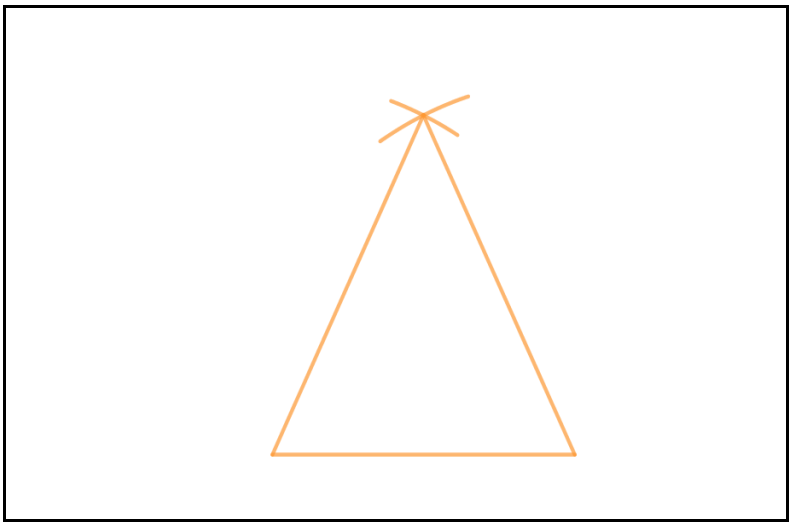



すらすらぷりんと