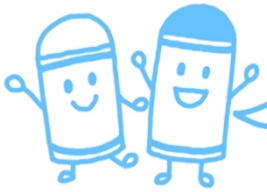

大きい数のしくみ 10

◎ 1000 万の位の数直線

5

日にち：　　月　　日

名まえ

・ □ に あう 数を 書きましょう。（うすい字はなぞりましょう。）

①

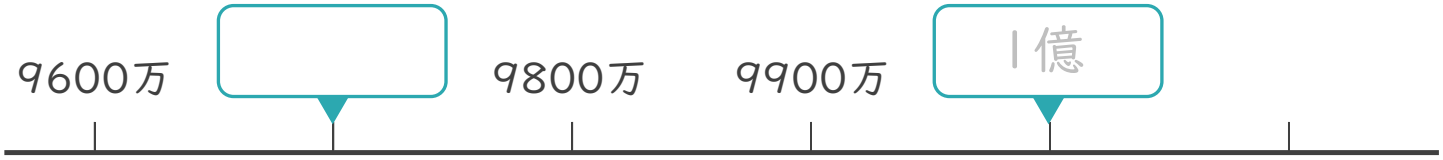

②

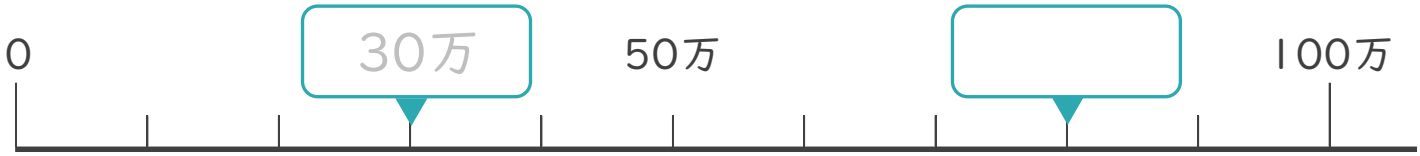

③

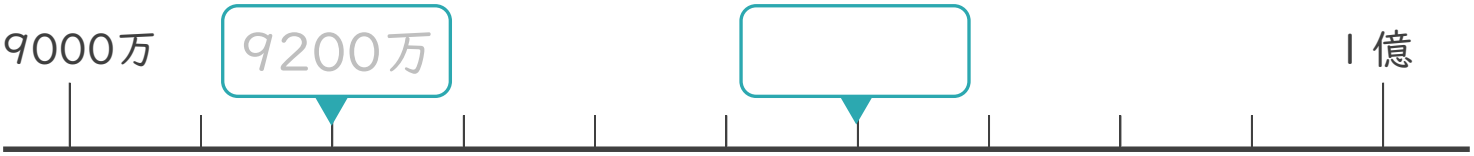

④

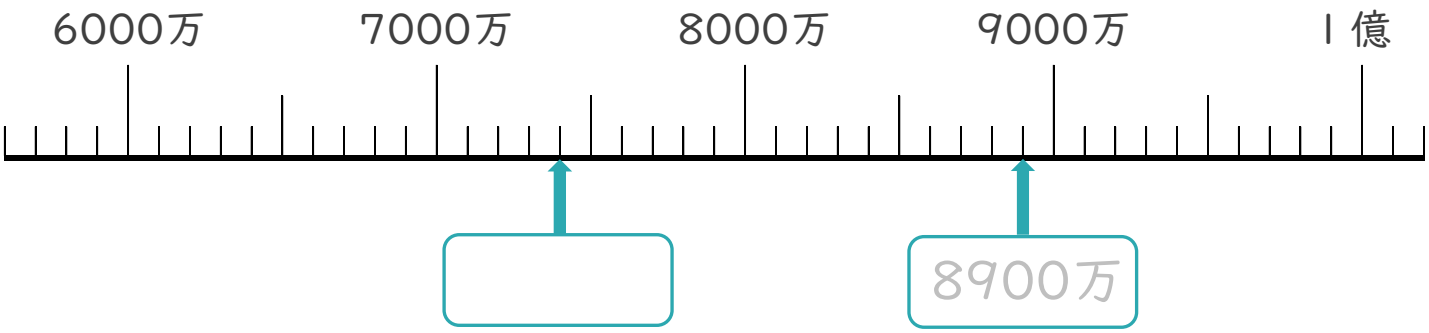

すらすらぷりんと

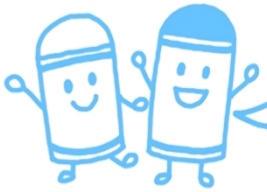

大きい数のしくみ 10

◎ 1000 万の位の数直線

5

日にち：　　月　　日

名まえ

・□に あう 数を 書きましょう。（うすい字はなぞりましょう。）

①

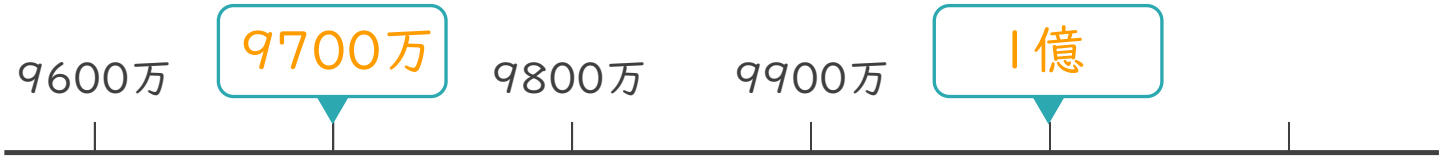

②

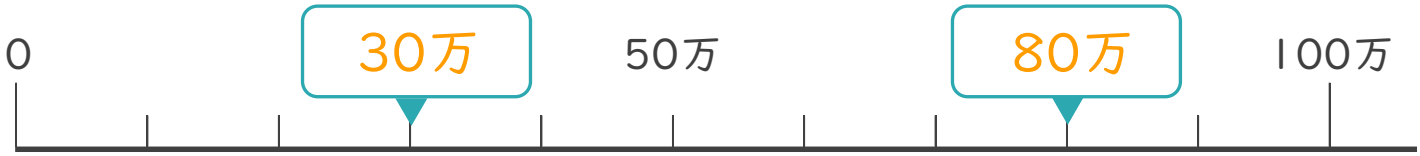

③

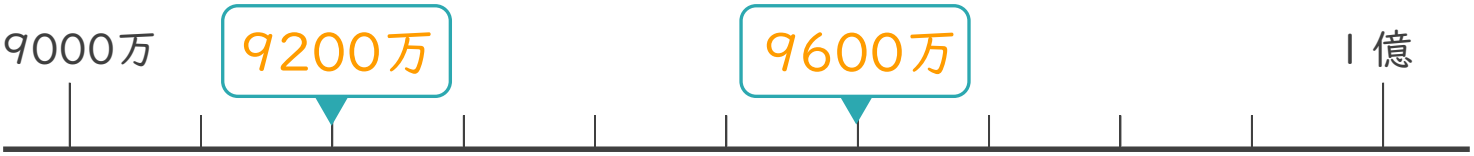

④

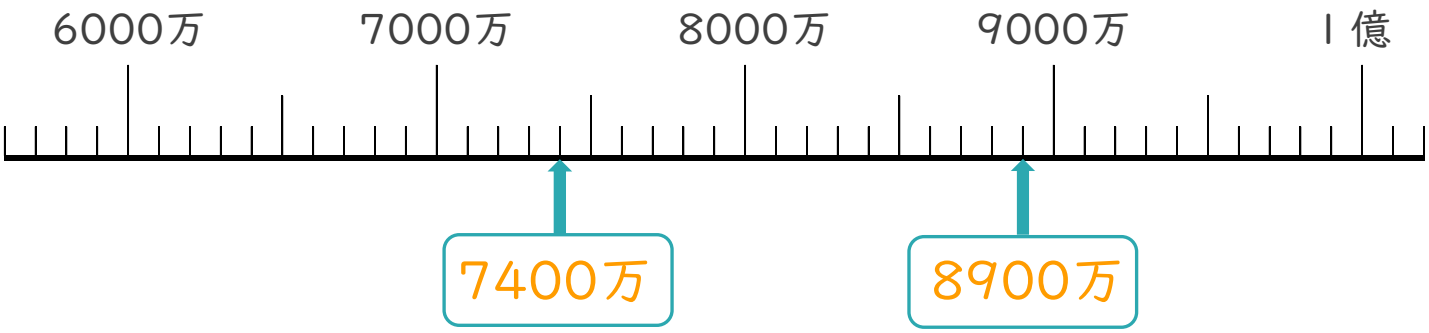

すらすらぷりんと