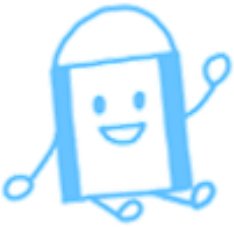

円と球 6

◎ コンパスを使った
いろいろな作図

9

日にち：　　月　　日

名まえ

・コンパスを使って、次のもようをかきましょう。

①

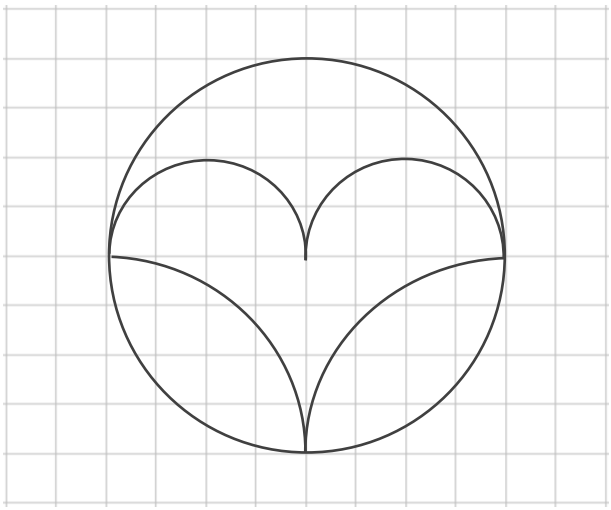

②

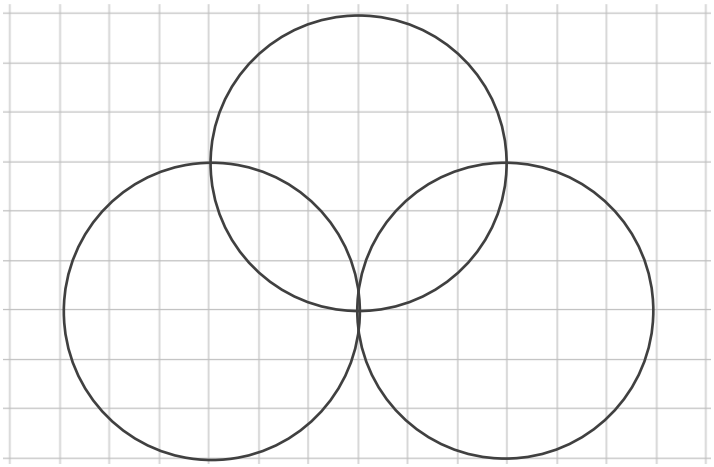

すらすらぷりんと

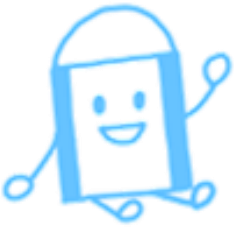

円と球 6

◎ コンパスを使った いろいろな作図

9

日にち：　　月　　日

名まえ

・コンパスを使って、次のもようをかきましょう。

①

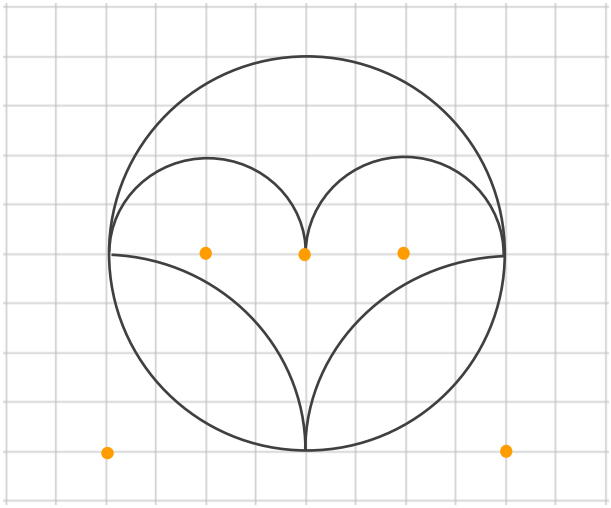

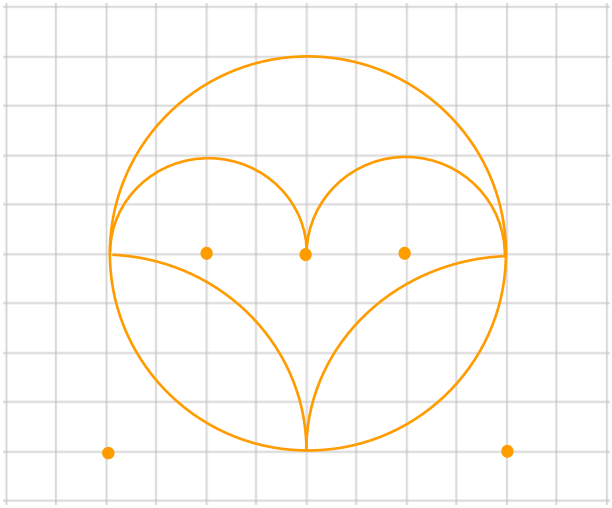

②

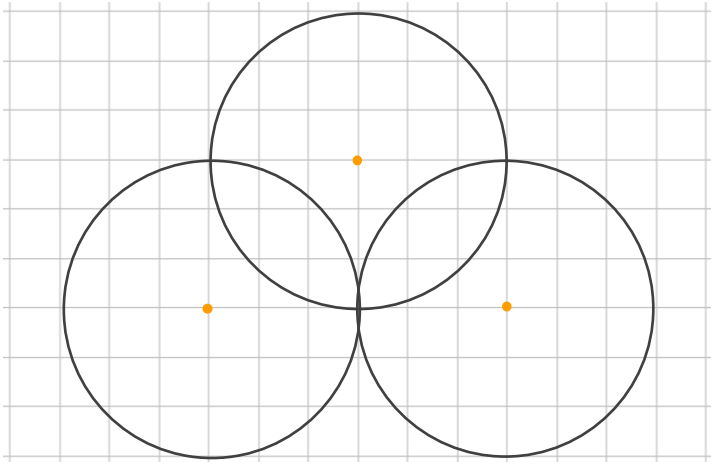

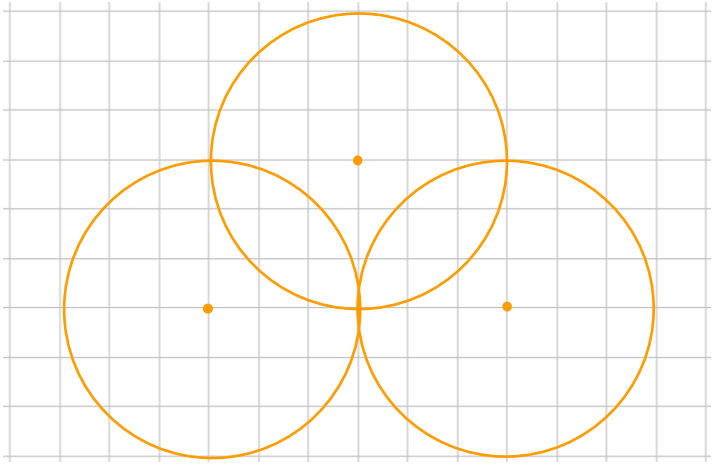

すらすらぷりんと