大きな数 5

◎ 大きな数の数直線

1

日にち：　　月　　日

名まえ

・ 下の数直線で、□ にあてはまる数を書きましょう。

（うすい字はなぞりましょう。）

①

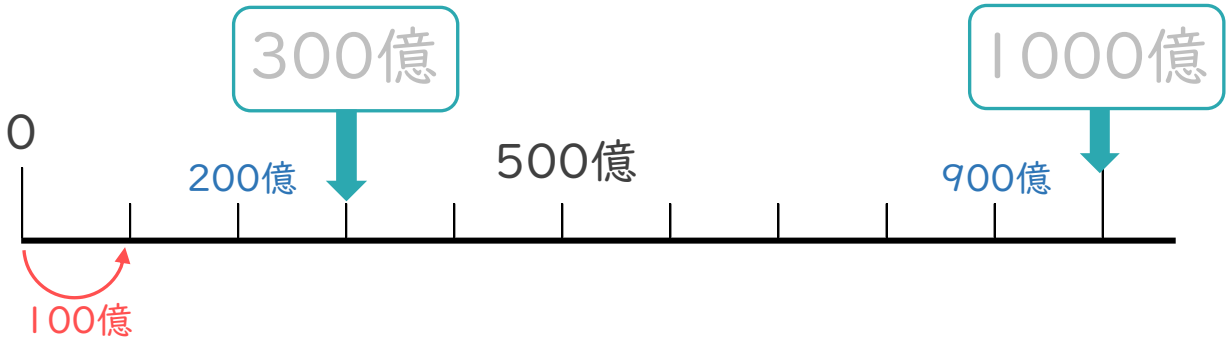

②

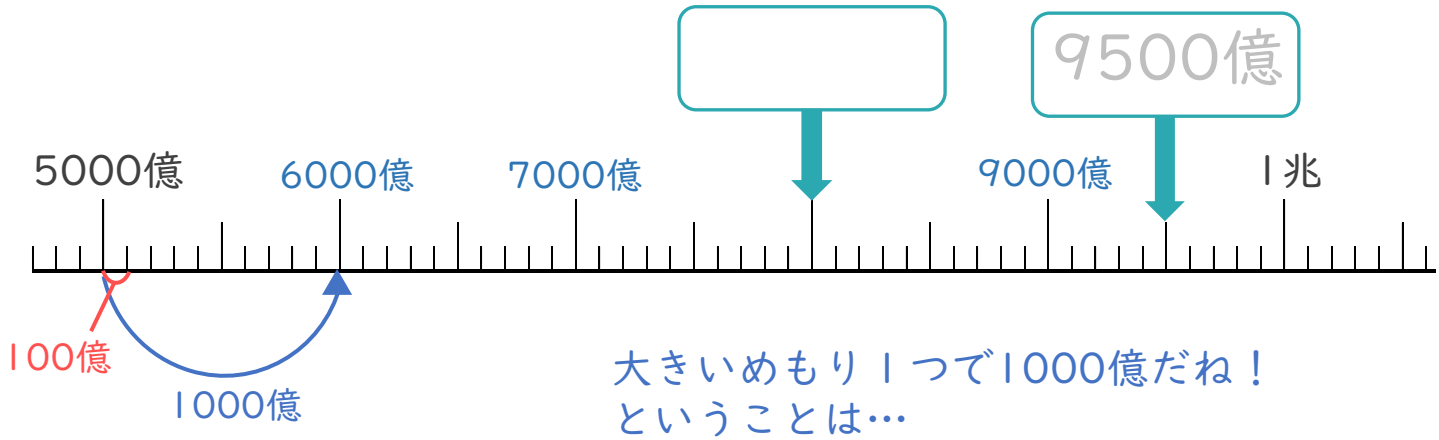

大きいめもり１つで1000億だね！
ということは…
一番小さいめもり１つで100億だ！

③

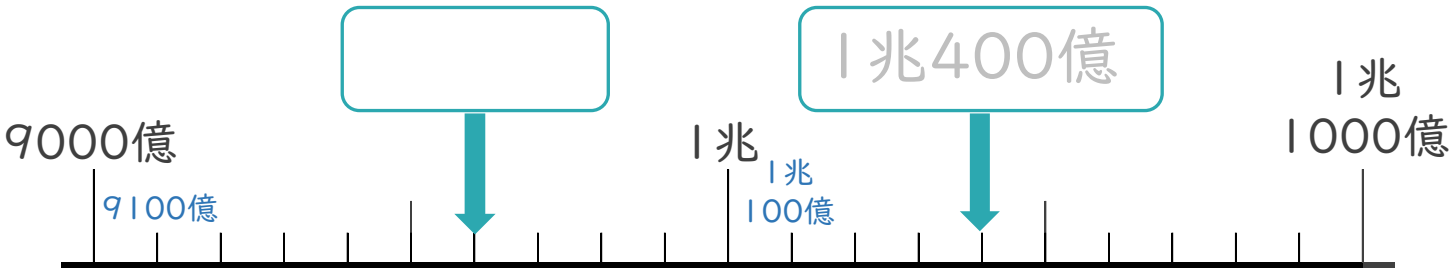

① 例題

すらすらぷりんと

大きな数 5

◎ 大きな数の数直線

2

日にち：　　月　　日

名まえ

・ 下の数直線で、□ にあてはまる数を書きましょう。

（うすい字はなぞりましょう。）

①

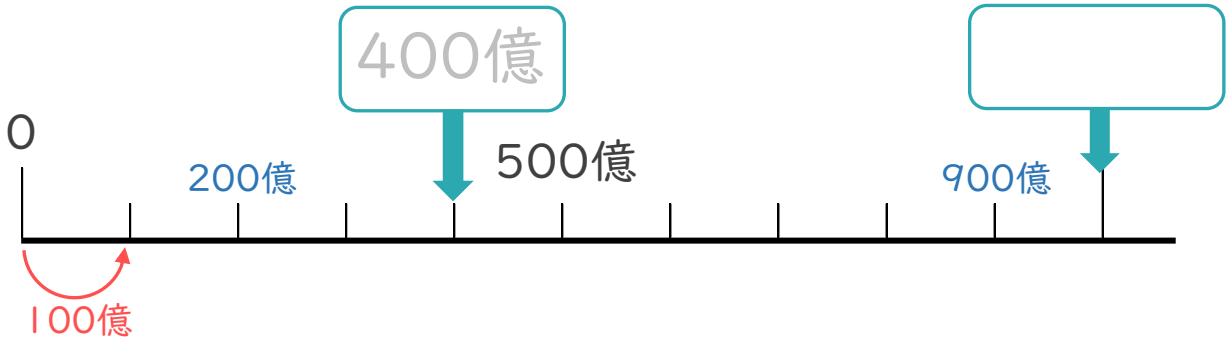

②

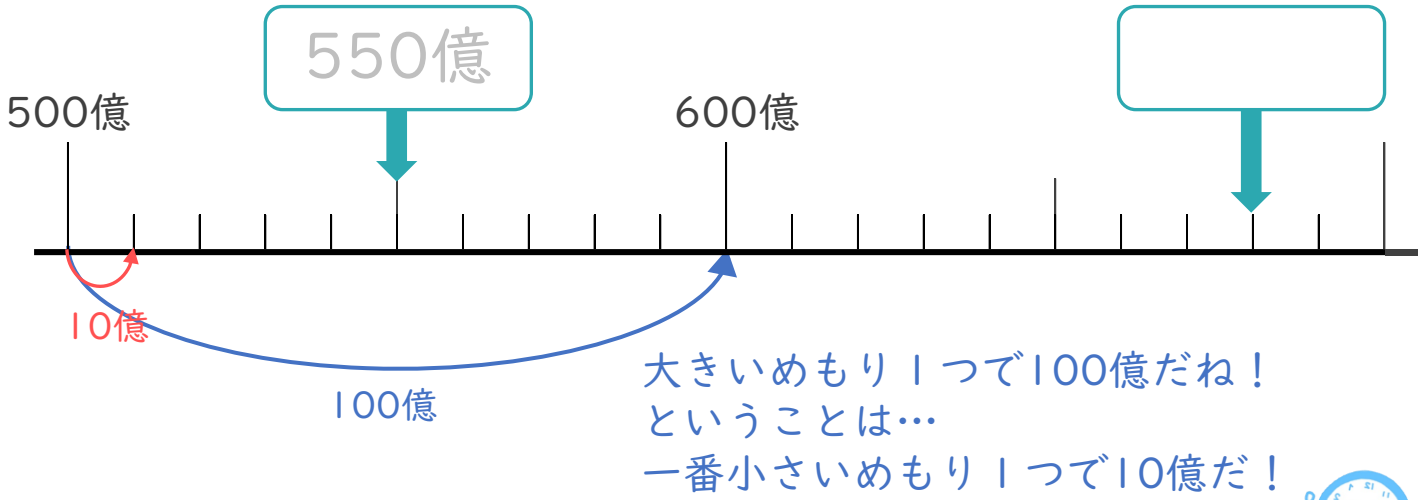

③

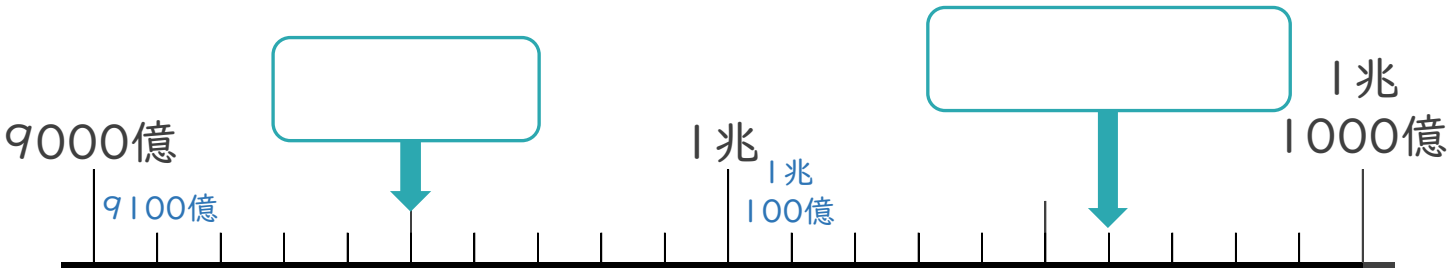

すらすらぷりんと

大きな数 5

◎ 大きな数の数直線

3

日にち：　　月　　日

名まえ

・ 下の数直線で、□ にあてはまる数を書きましょう。

（うすい字はなぞりましょう。）

①

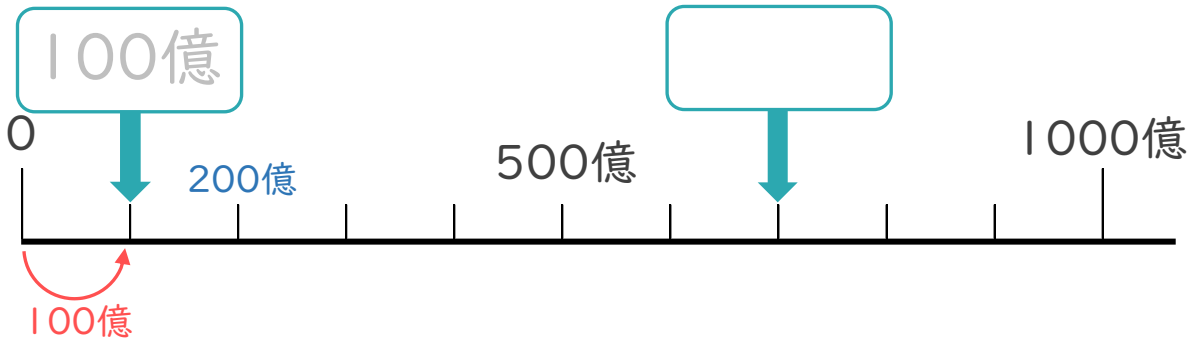

②

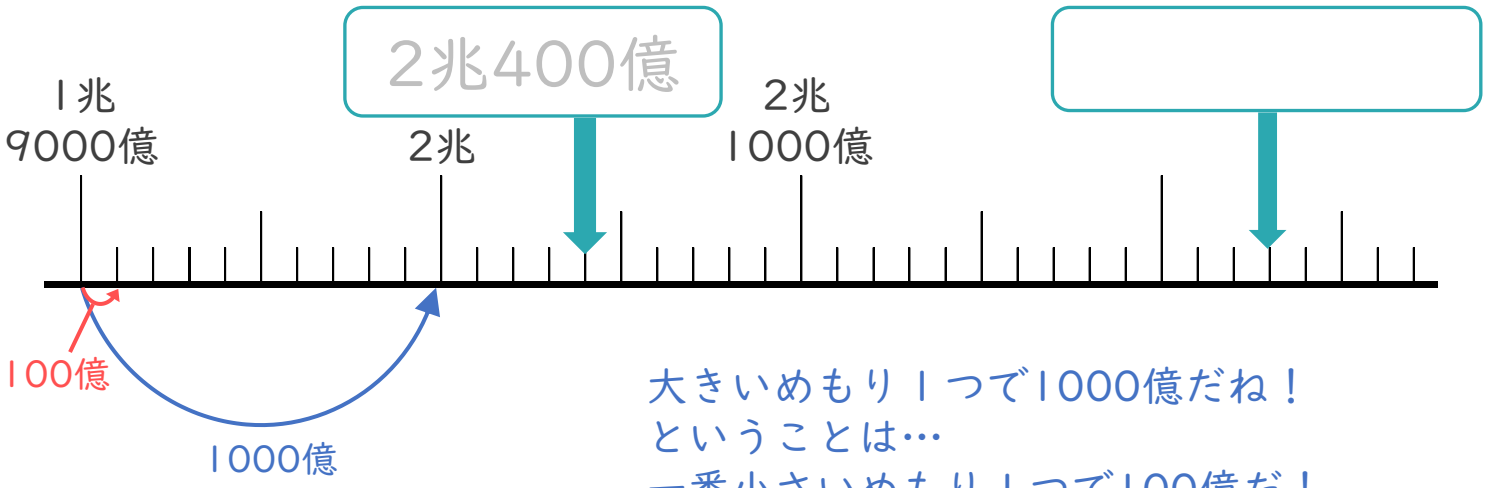

大きいめもり１つで1000億だね！
ということは…
一番小さいめもり１つで100億だ！

③

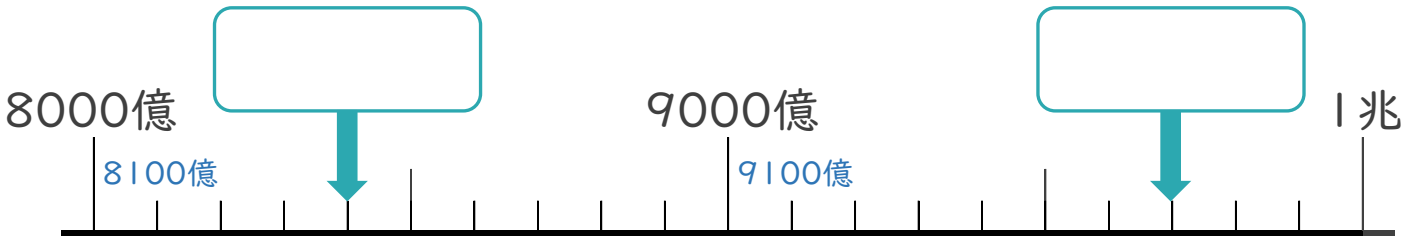

すらすらぷりんと

大きな数 5

◎ 大きな数の数直線

4

日にち：　　月　　日

名まえ

・ 下の数直線で、□ にあてはまる数を書きましょう。

①

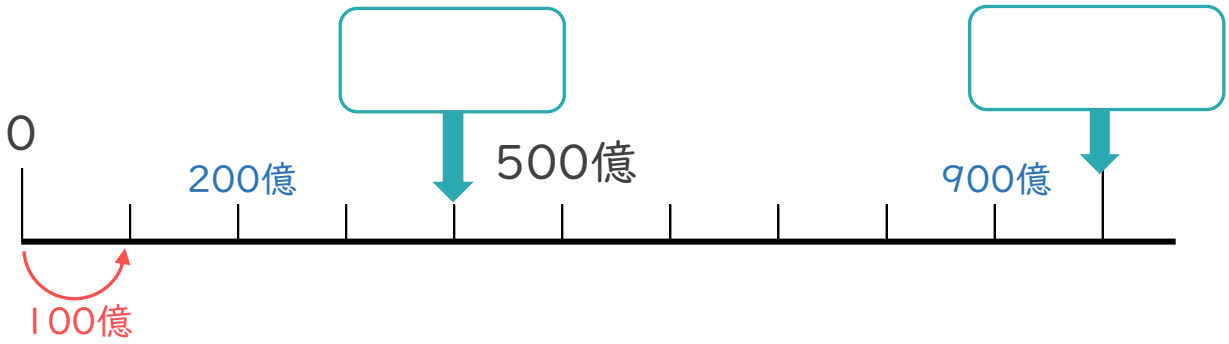

②

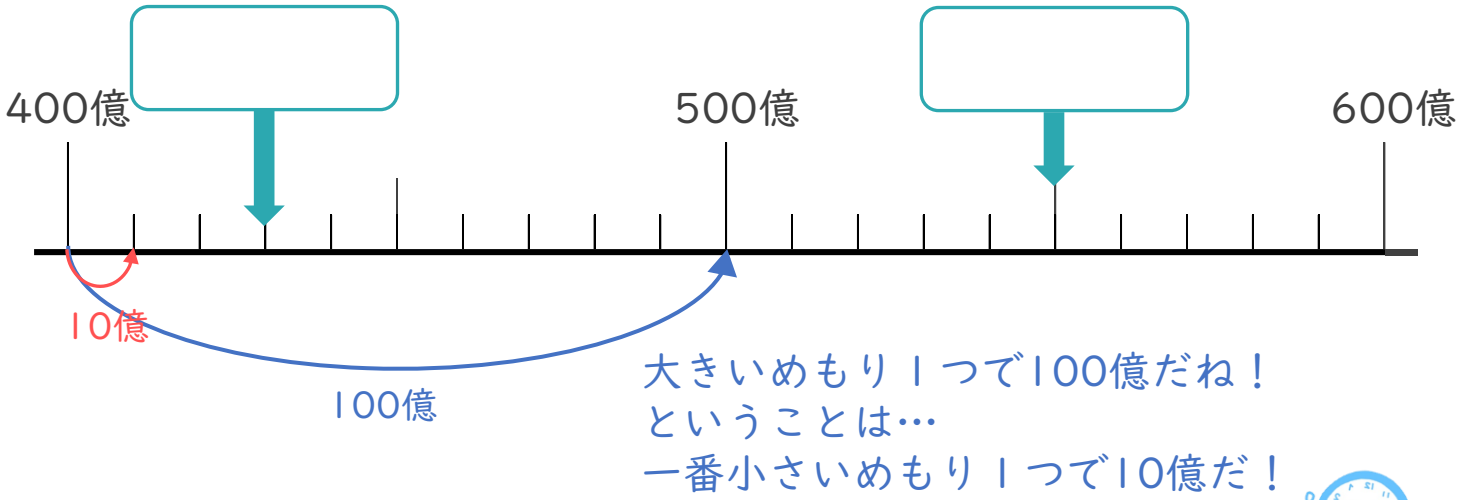

③

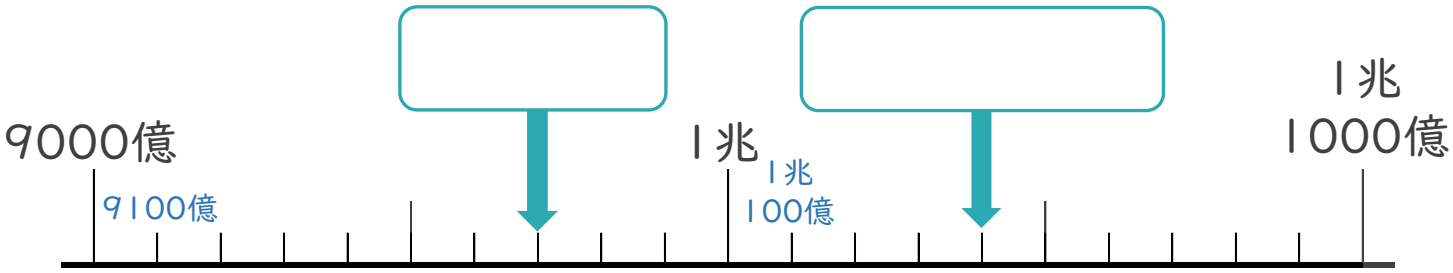

すらすらぷりんと

大きな数 5

◎ 大きな数の数直線

5

日にち：　　月　　日

名まえ

・ 下の数直線で、□ にあてはまる数を書きましょう。

（うすい字はなぞりましょう。）

①

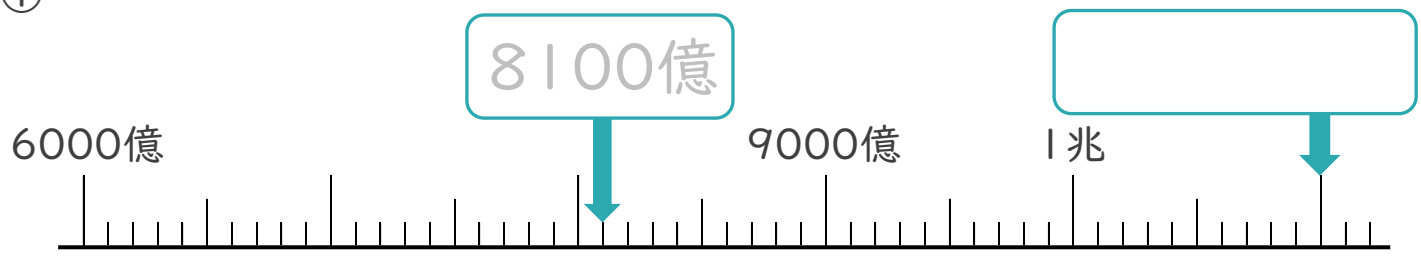

②

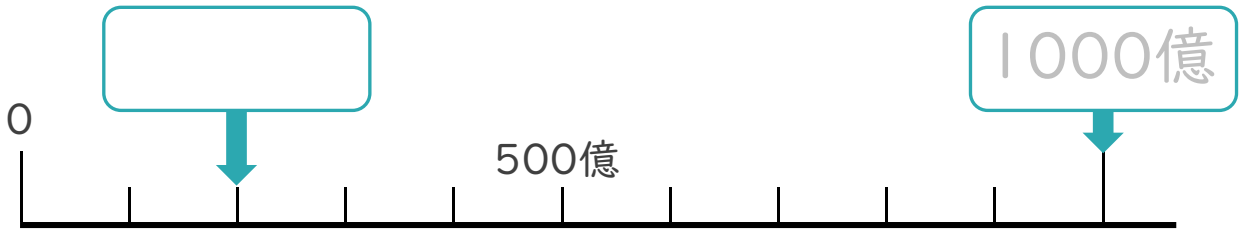

③

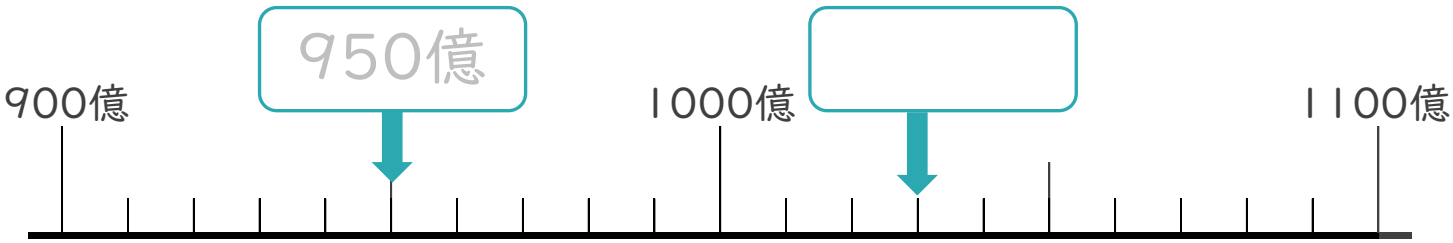

④

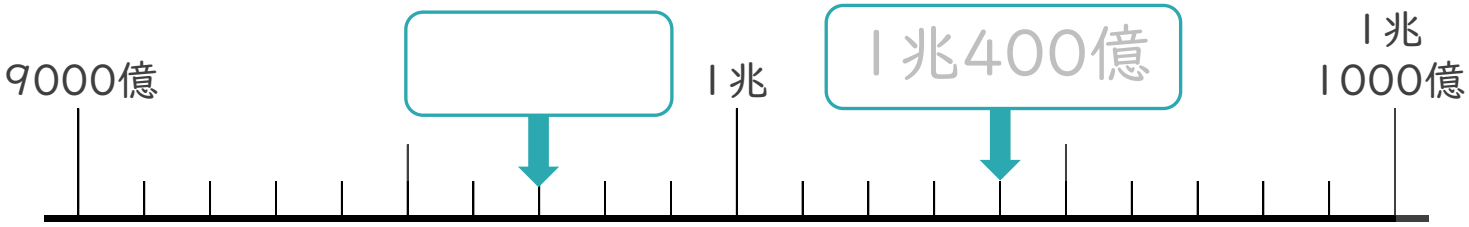

すらすらぷりんと

大きな数 5

◎ 大きな数の数直線

6

日にち：　　月　　日

名まえ

・ 下の数直線で、□ にあてはまる数を書きましょう。

（うすい字はなぞりましょう。）

①

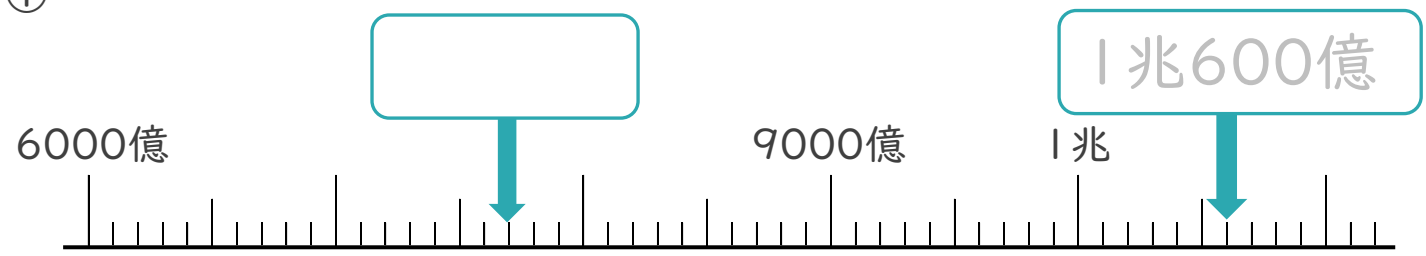

②

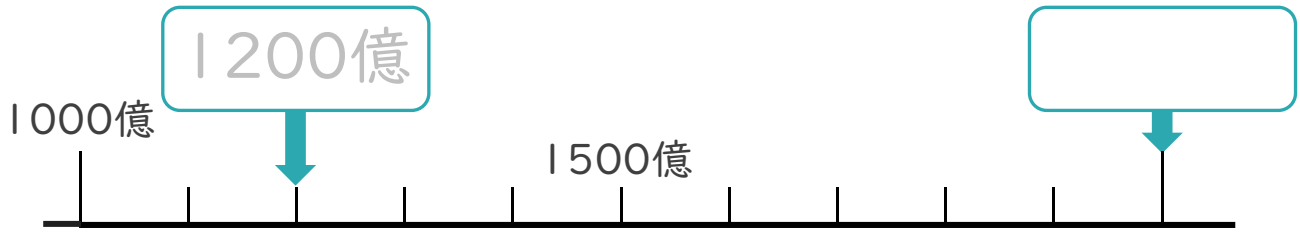

③

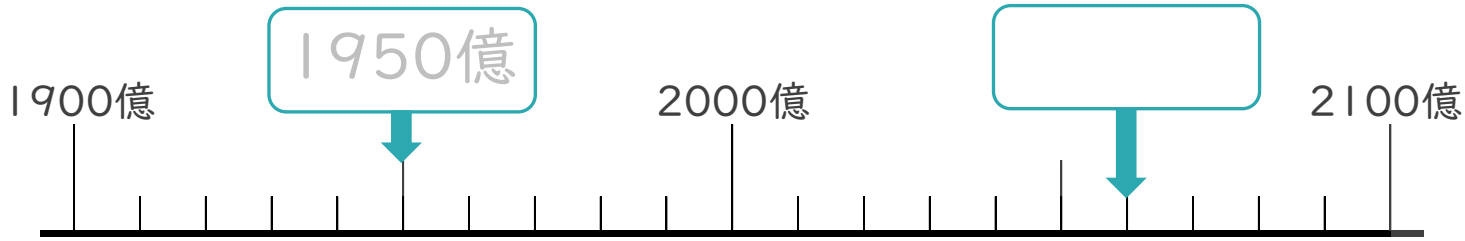

④

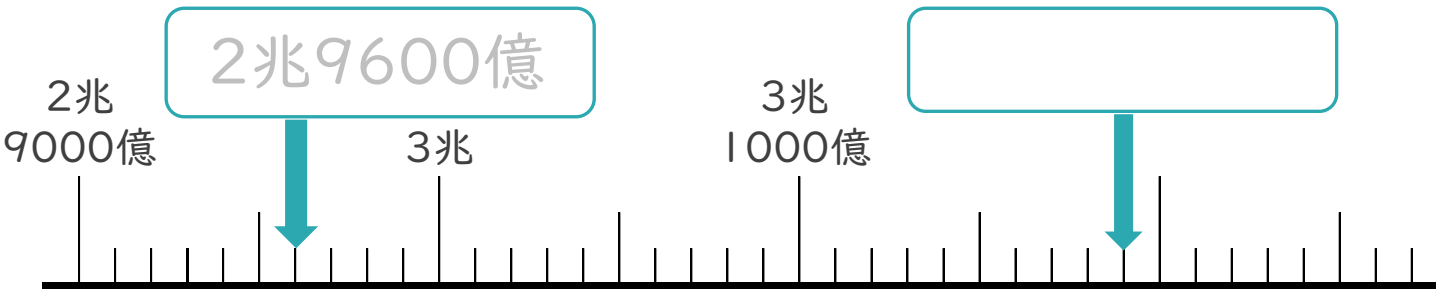

すらすらぷりんと

大きな数 5

◎ 大きな数の数直線

7

日にち：　　月　　日

名まえ

・下の数直線で、□にあてはまる数を書きましょう。

①

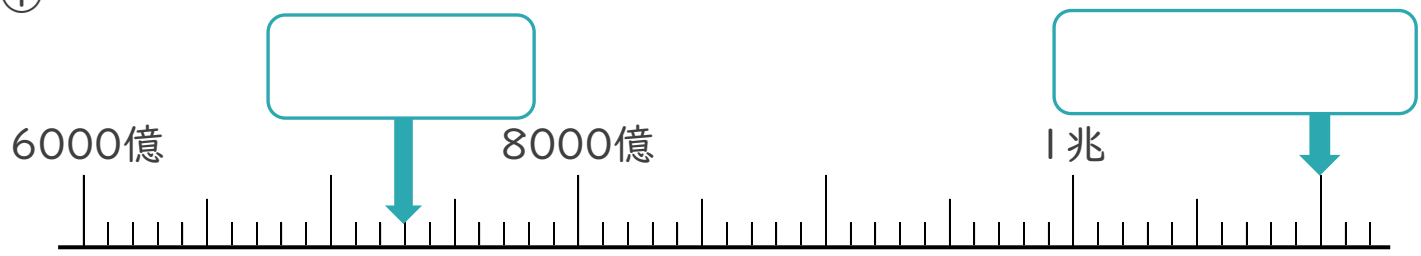

②

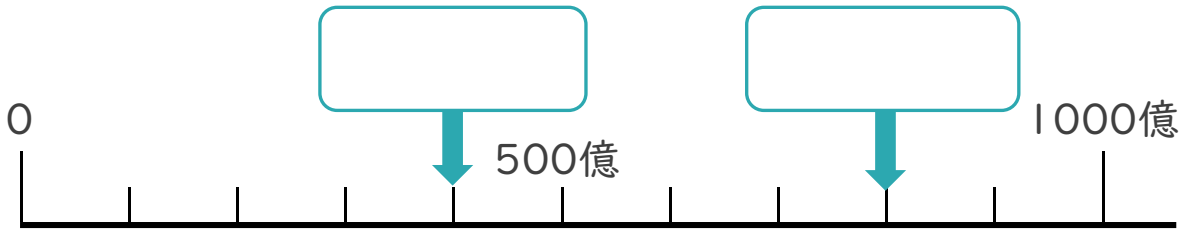

③

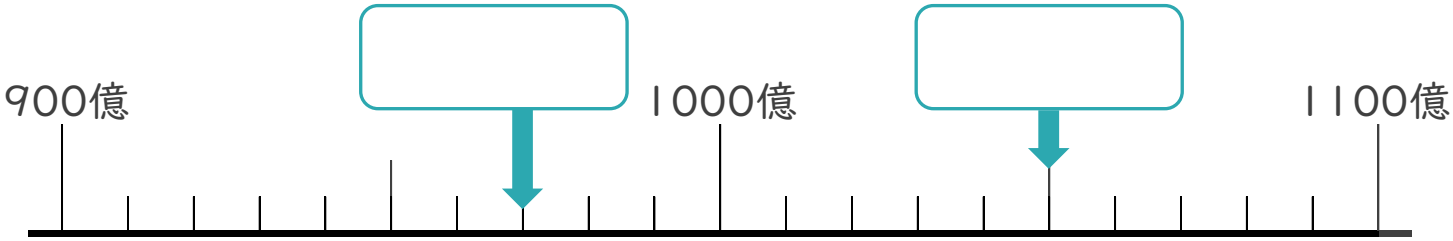

④

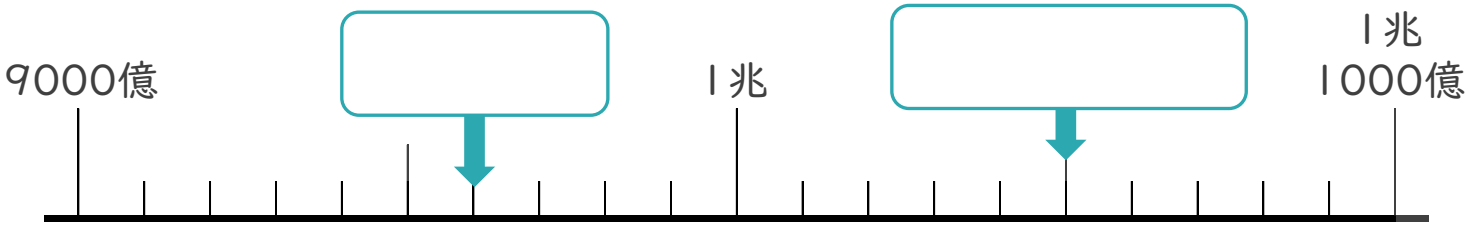

すらすらぷりんと

大きな数 5

◎ 大きな数の数直線

8

日にち：　　月　　日

名まえ

・ 下の数直線で、□ にあてはまる数を書きましょう。

①

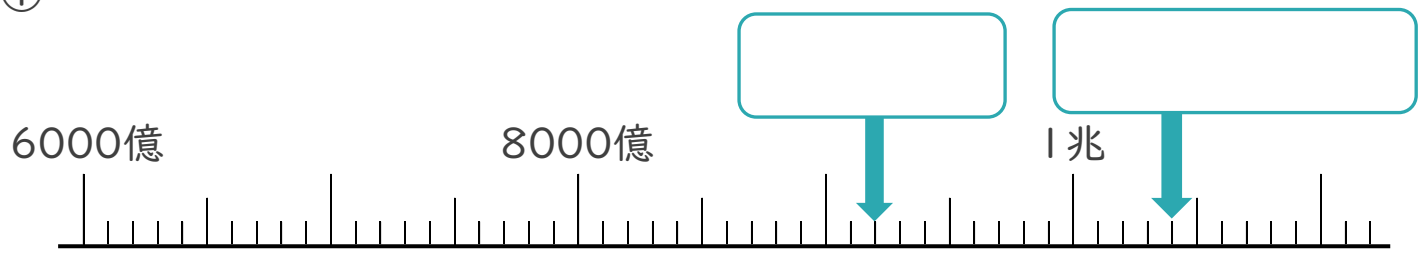

②

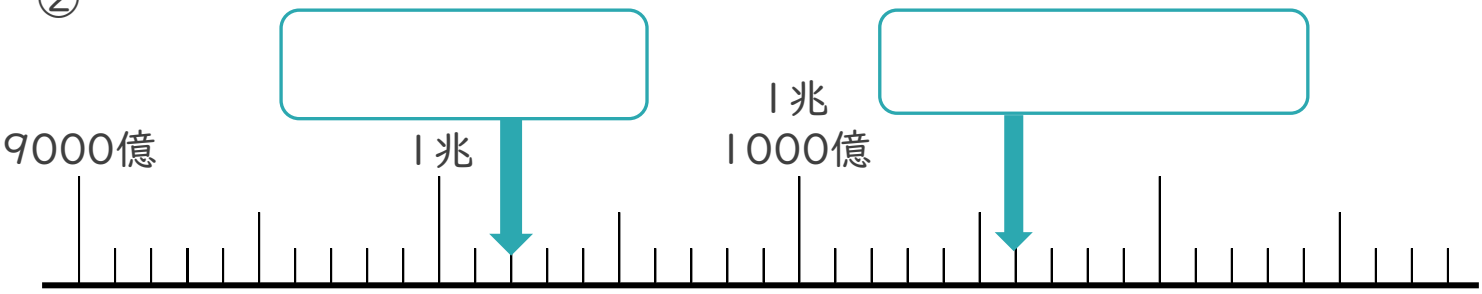

③

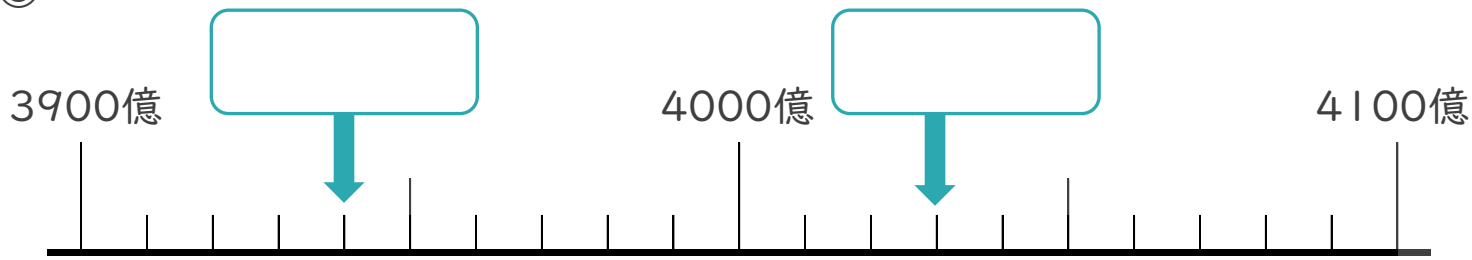

④

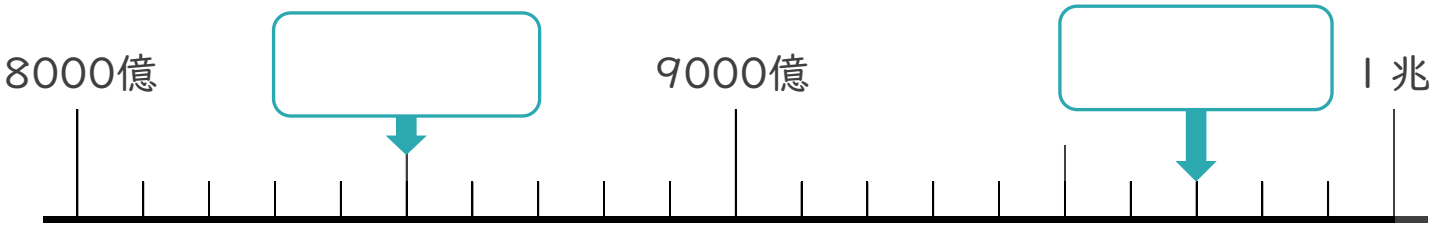

すらすらぷりんと

大きな数 5

◎ 大きな数の数直線

9

日にち：　　月　　日

名まえ

・ 下の数直線で、□ にあてはまる数を書きましょう。

①

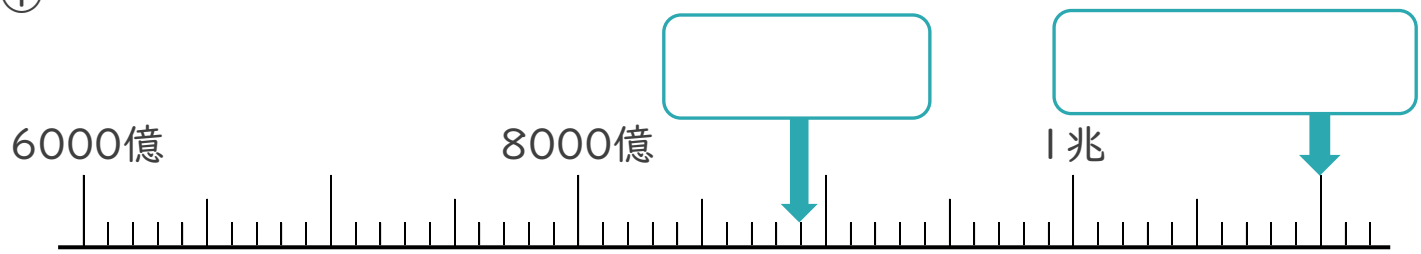

②

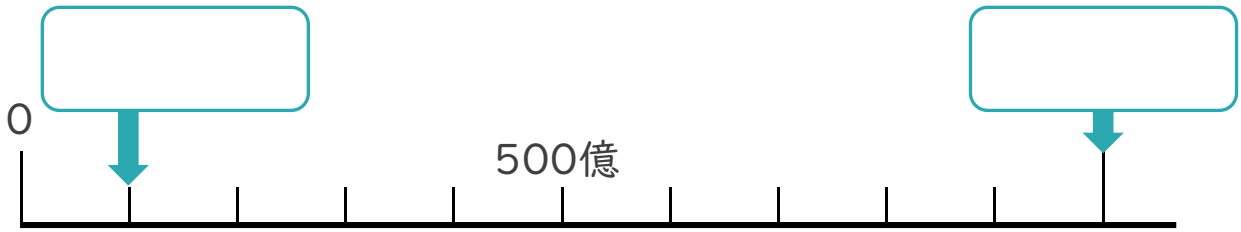

③

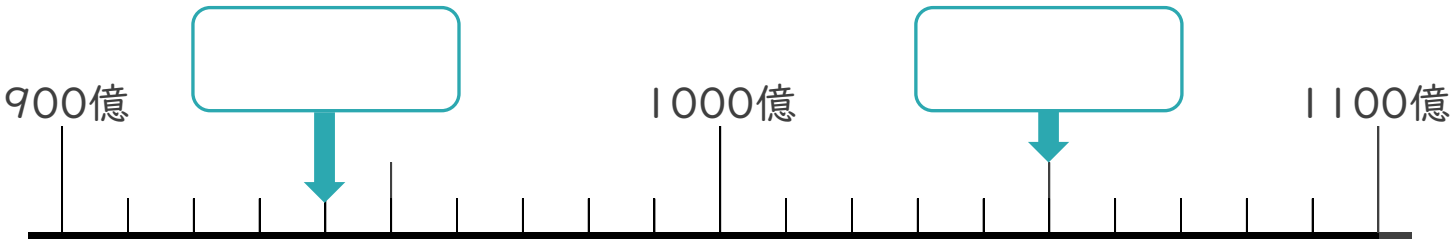

④

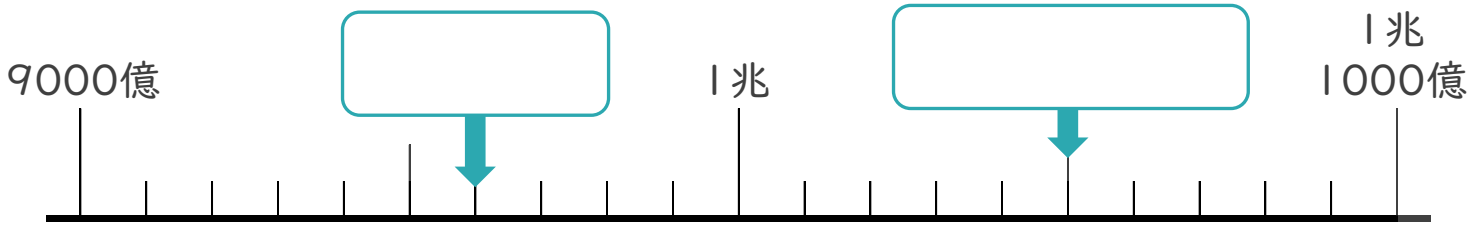

すらすらぷりんと

大きな数 5

◎ 大きな数の数直線

10

日にち：　　月　　日

名まえ

1 下の数直線で、□にあてはまる数を書きましょう。

①

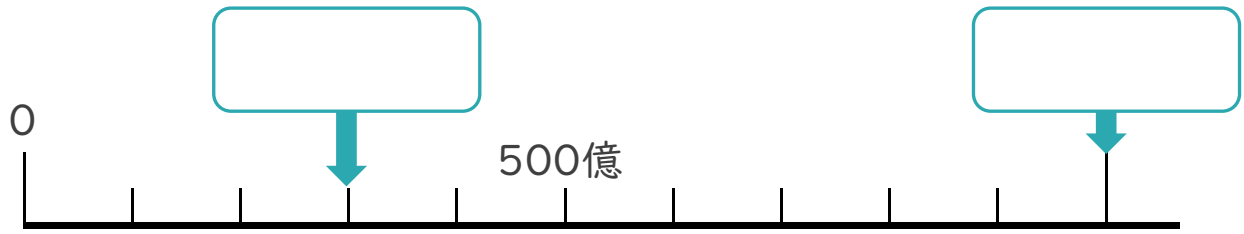

②

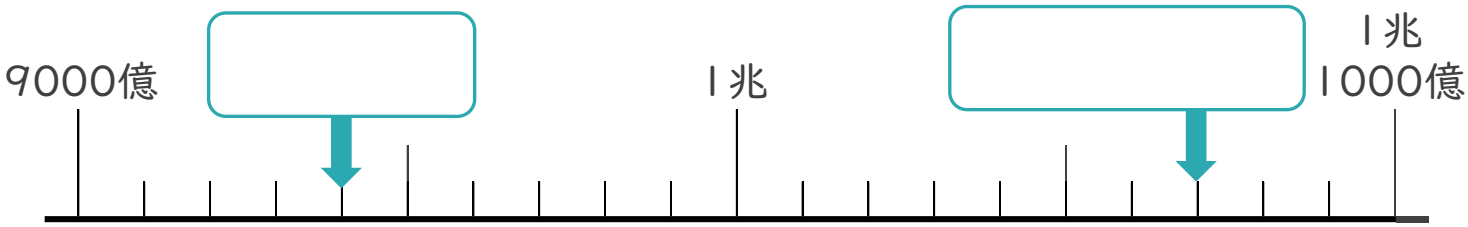

2 □にあう数を書きましょう。

①

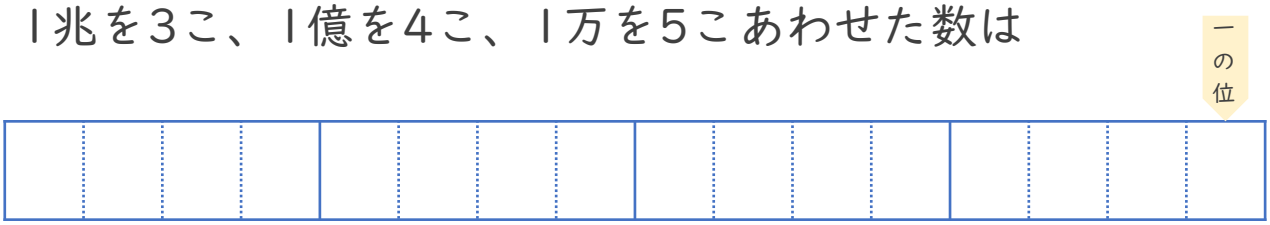

1兆を3こ、1億を4こ、1万を5こあわせた数は

です。

②

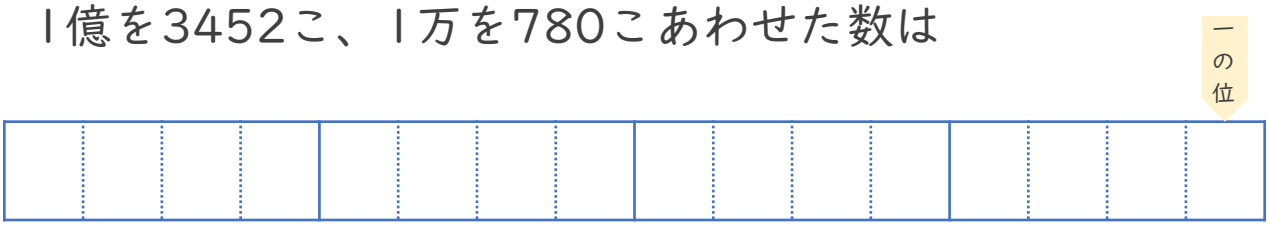

1億を3452こ、1万を780こあわせた数は

です。

すらすらぷりんと

大きな数 5

◎ 大きな数の数直線

11

日にち：　　月　　日

名まえ

1 下の数直線で、□にあてはまる数を書きましょう。

①

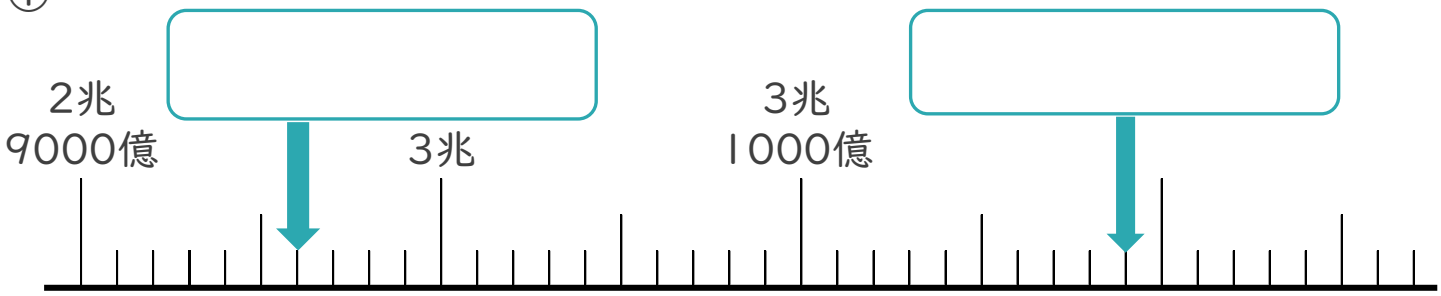

②

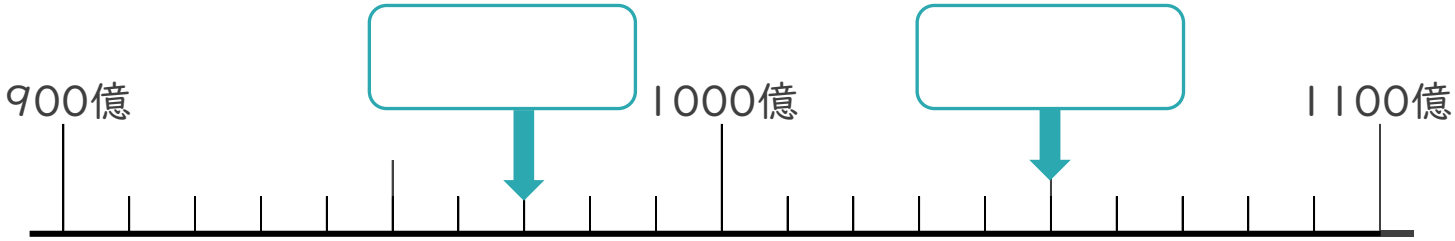

2 □にあう数を書きましょう。

①

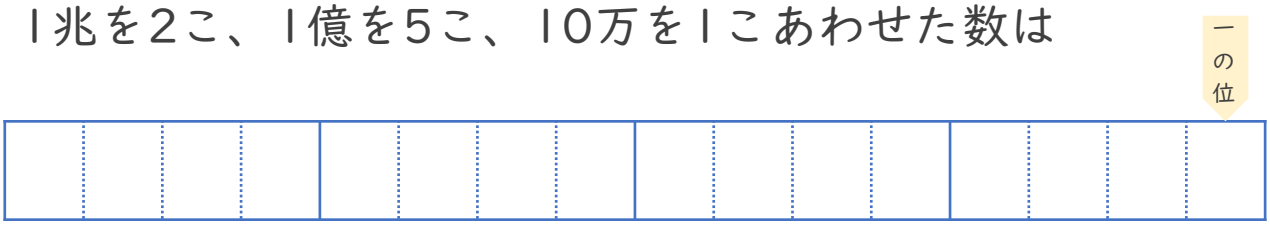

1兆を2こ、1億を5こ、10万を1こあわせた数は

です。

②

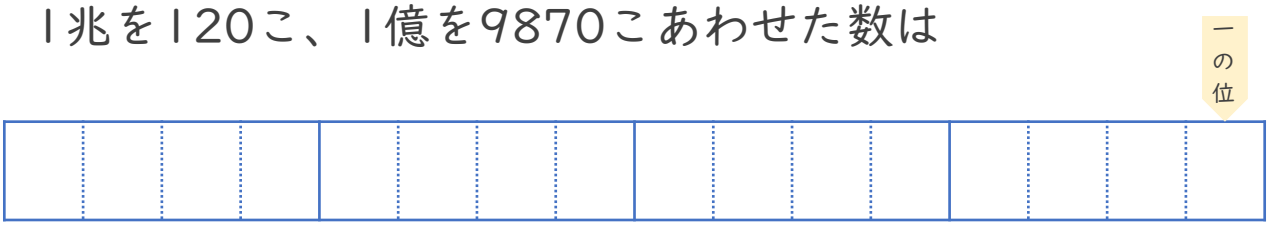

1兆を120こ、1億を9870こあわせた数は

です。

すらすらぷりんと

大きな数 5

◎ 大きな数の数直線

12

日にち：　　月　　日

名まえ

1 下の数直線で、□にあてはまる数を書きましょう。

①

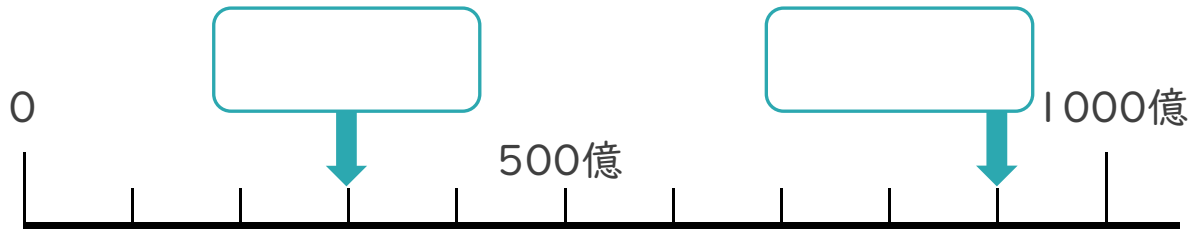

②

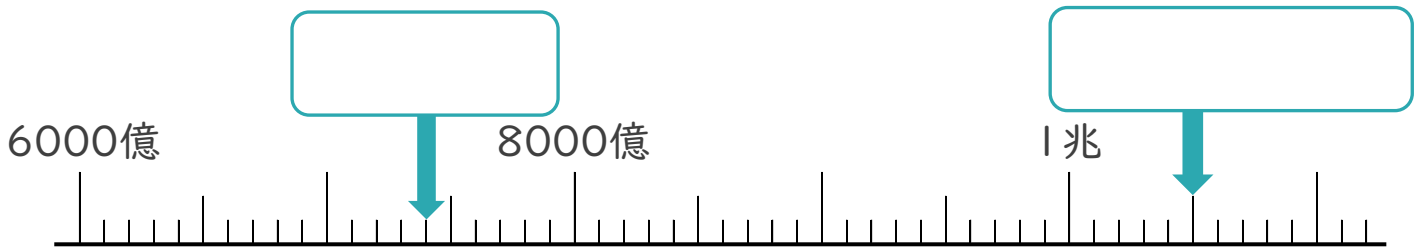

2 □にあう数を書きましょう。

① 10兆を7こ、100億を5こ、1万を8こあわせた数は

一の位

です。

② 1億を256こ、1万を7028こあわせた数は

一の位

です。

すらすらぷりんと

大きな数 5

◎ 大きな数の数直線

13

日にち：　　月　　日

名まえ

1 下の数直線で、□にあてはまる数を書きましょう。

①

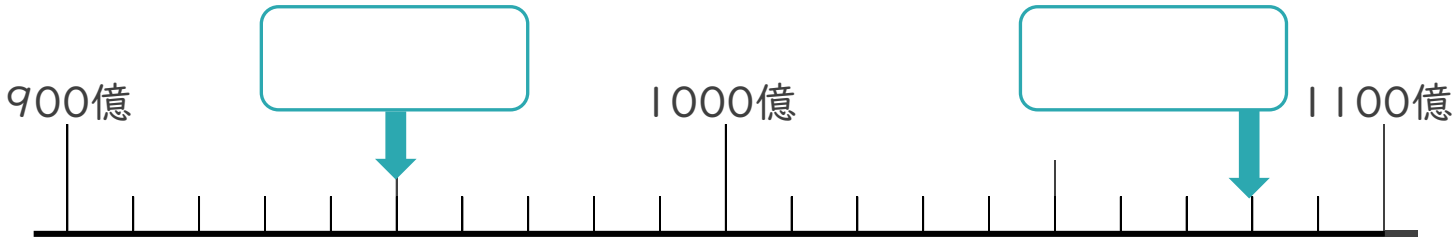

②

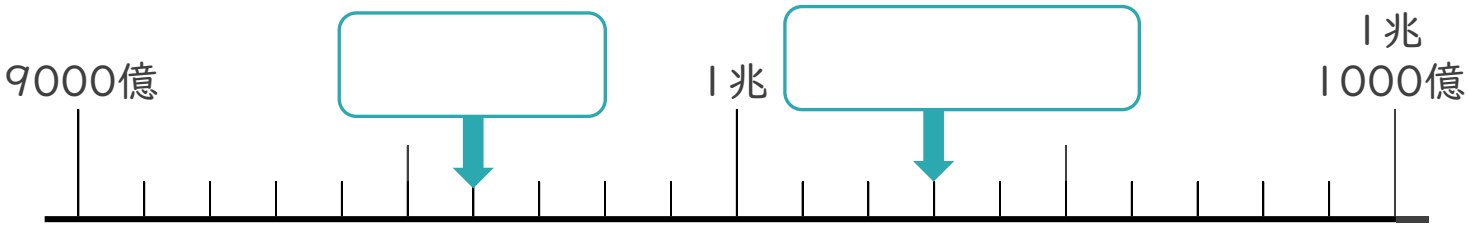

2 □にあう数を書きましょう。

① 10兆を5こ、100億を2こ、100万を6こあわせた数は

一の位

です。

② 1兆を856こ、1億を92こあわせた数は

一の位

です。

すらすらぷりんと

大きな数 5

◎ 大きな数の数直線

14

日にち：　　月　　日

名まえ

1 下の数直線で、□にあてはまる数を書きましょう。

①

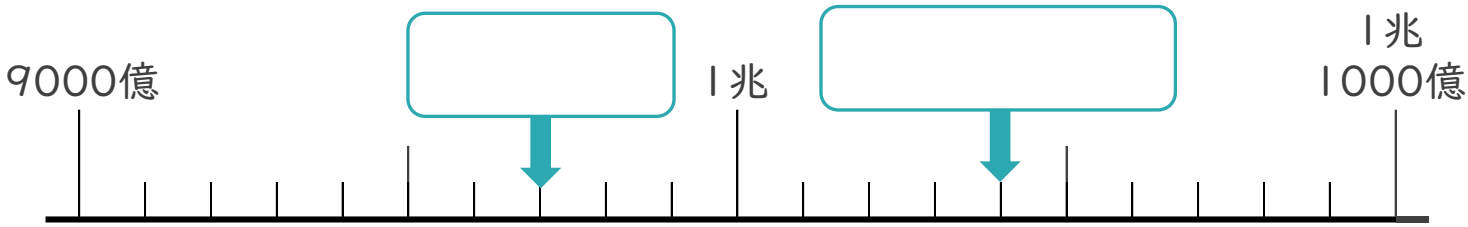

②

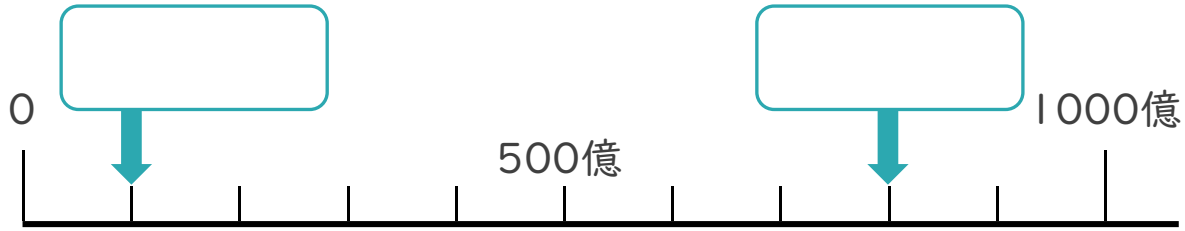

2 □にあう数を書きましょう。

① 1兆を6こ、1億を2こ、1万を7こあわせた数は

一の位

です。

② 1億を981こ、1万を5000こあわせた数は

一の位

です。

すらすらぷりんと

大きな数 5

◎ 大きな数の数直線

15

めざせ90点！　　てん

名まえ

1 下の数直線で、□にあてはまる数を書きましょう。(各20点)

①

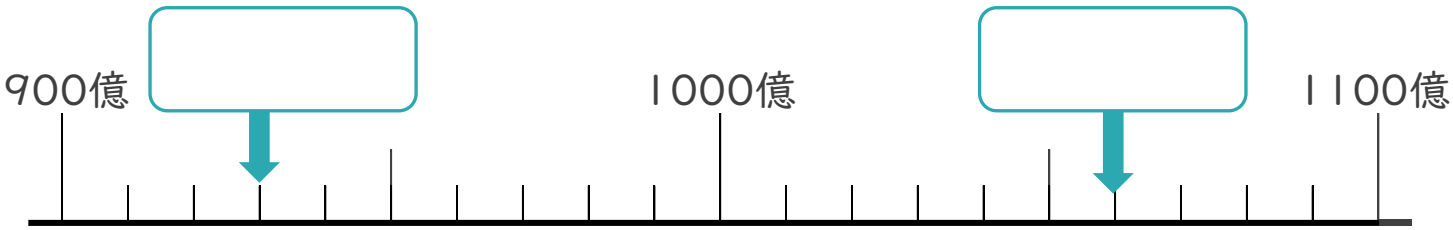

②

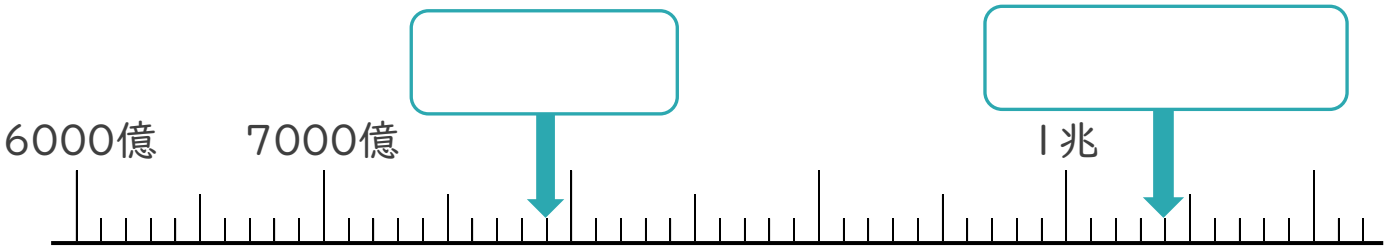

2 □にあう数を書きましょう。(各10点)

①

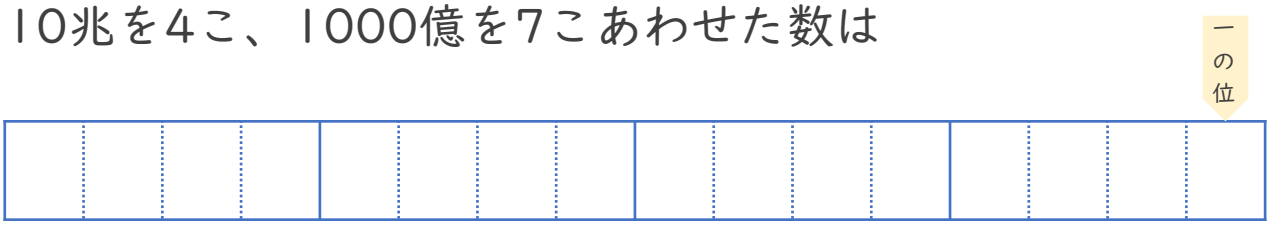

10兆を4こ、1000億を7こあわせた数は

です。

②

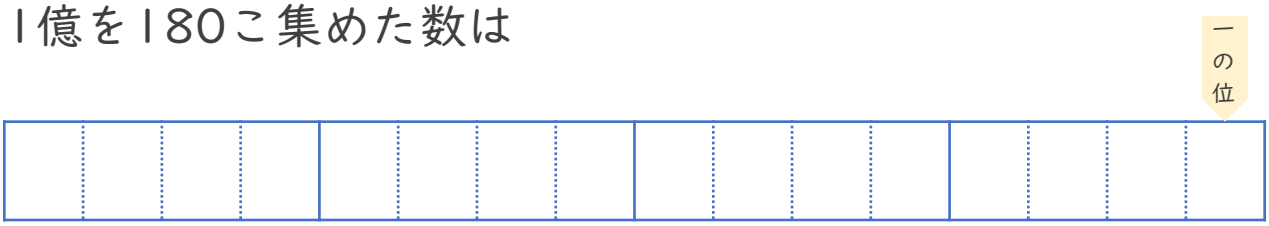

1億を180こ集めた数は

です。

すらすらぷりんと

大きな数 5

◎ 大きな数の数直線

16

めざせ90点！　　てん

名まえ

1 下の数直線で、□にあてはまる数を書きましょう。(各20点)

①

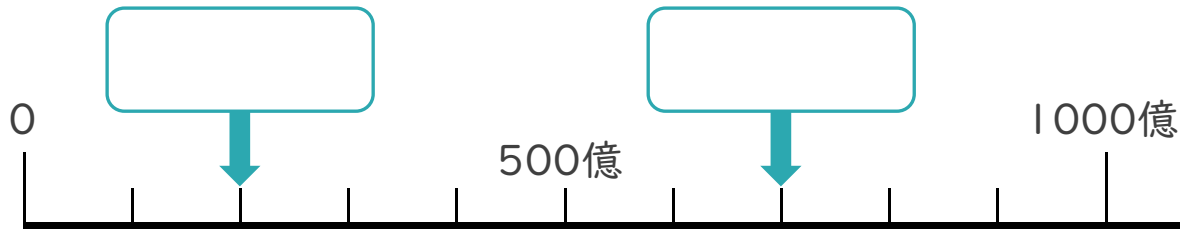

②

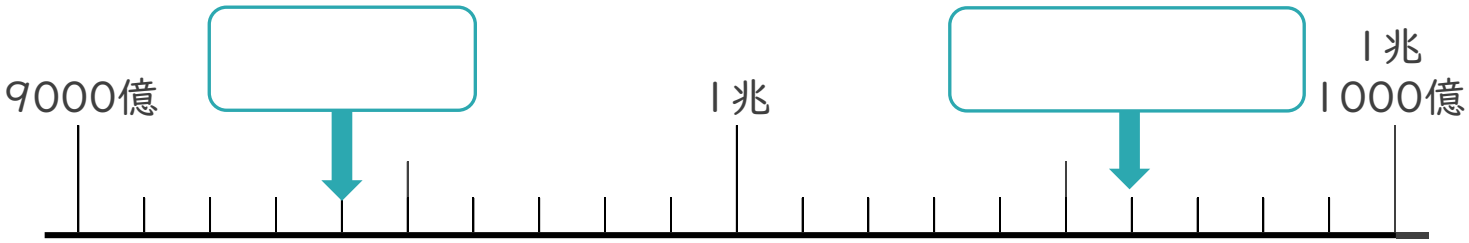

2 □にあう数を書きましょう。(各10点)

①

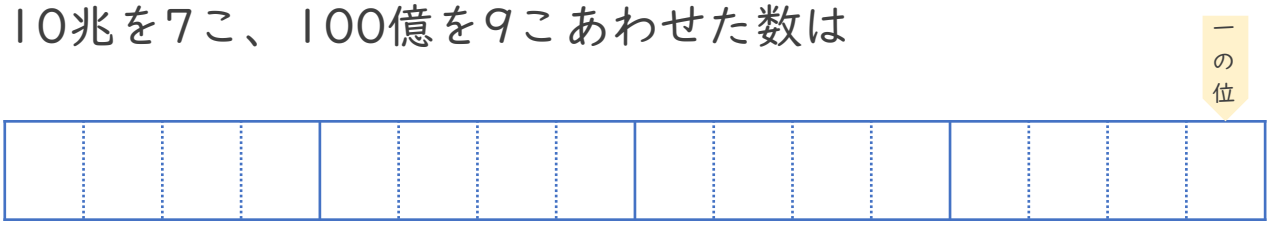

10兆を7こ、100億を9こあわせた数は

です。

②

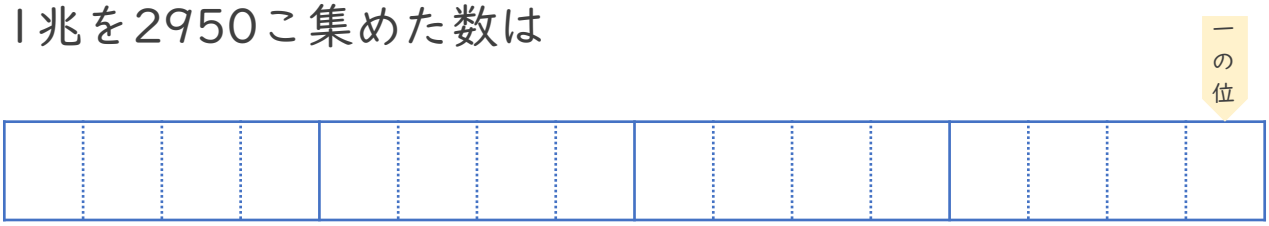

1兆を2950こ集めた数は

です。

すらすらぷりんと

大きな数 5

◎ 大きな数の数直線

1

日にち：　　月　　日

名まえ

・ 下の数直線で、□ にあてはまる数を書きましょう。

（うすい字はなぞりましょう。）

①

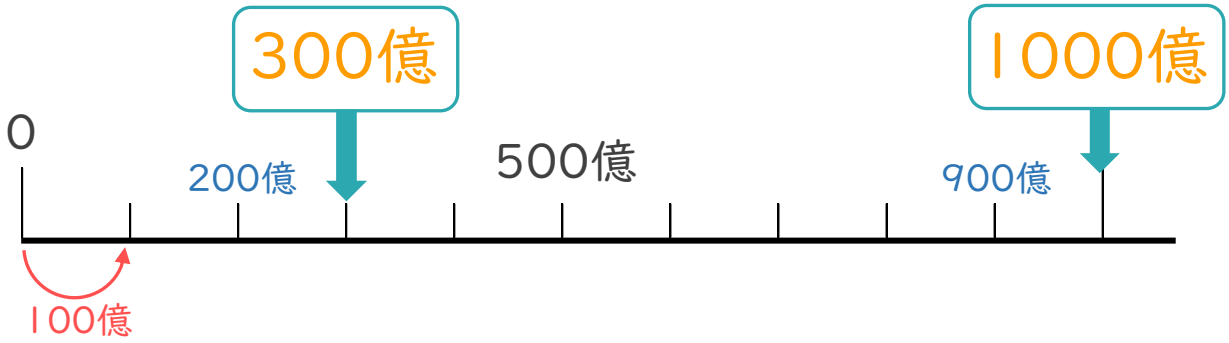

②

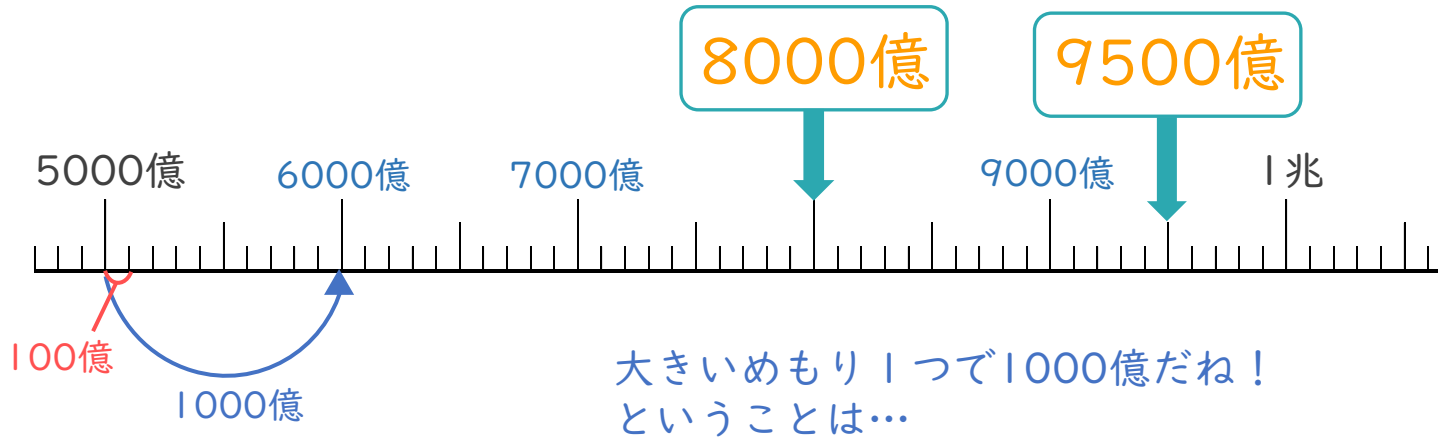

大きいめもり１つで1000億だね！
ということは…
一番小さいめもり１つで100億だ！

③

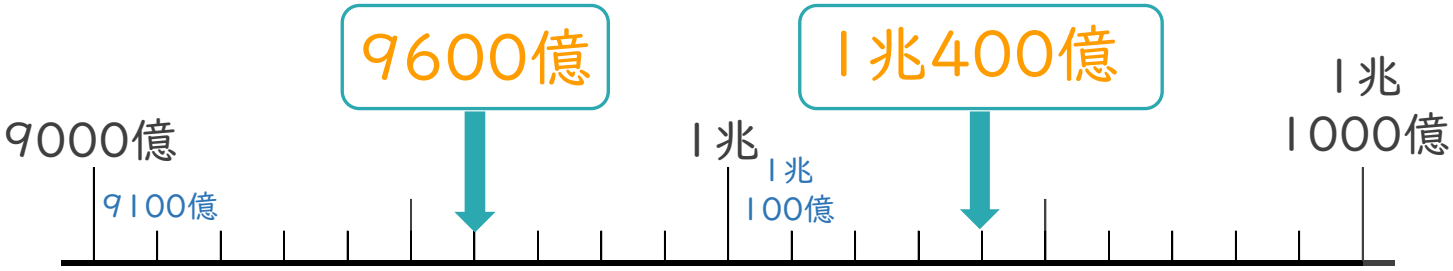

① 例題 答え

すらすらぷりんと

大きな数 5

◎ 大きな数の数直線

2

日にち：　　月　　日

名まえ

・ 下の数直線で、□ にあてはまる数を書きましょう。

（うすい字はなぞりましょう。）

①

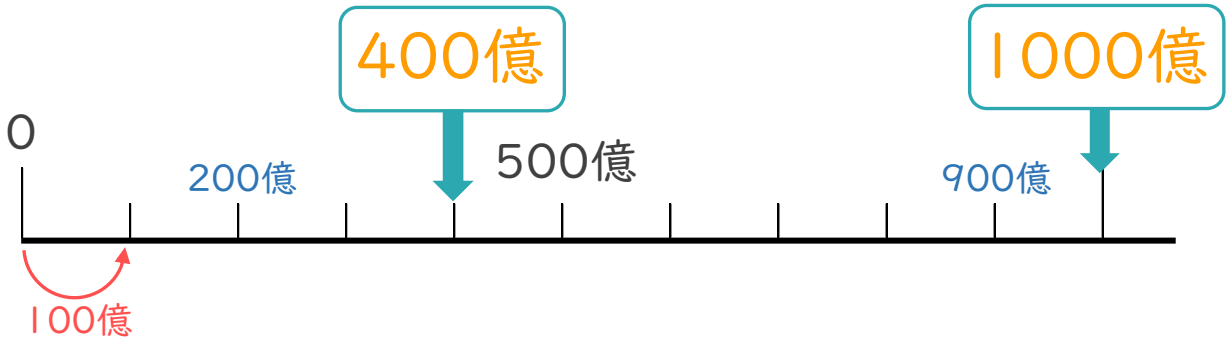

②

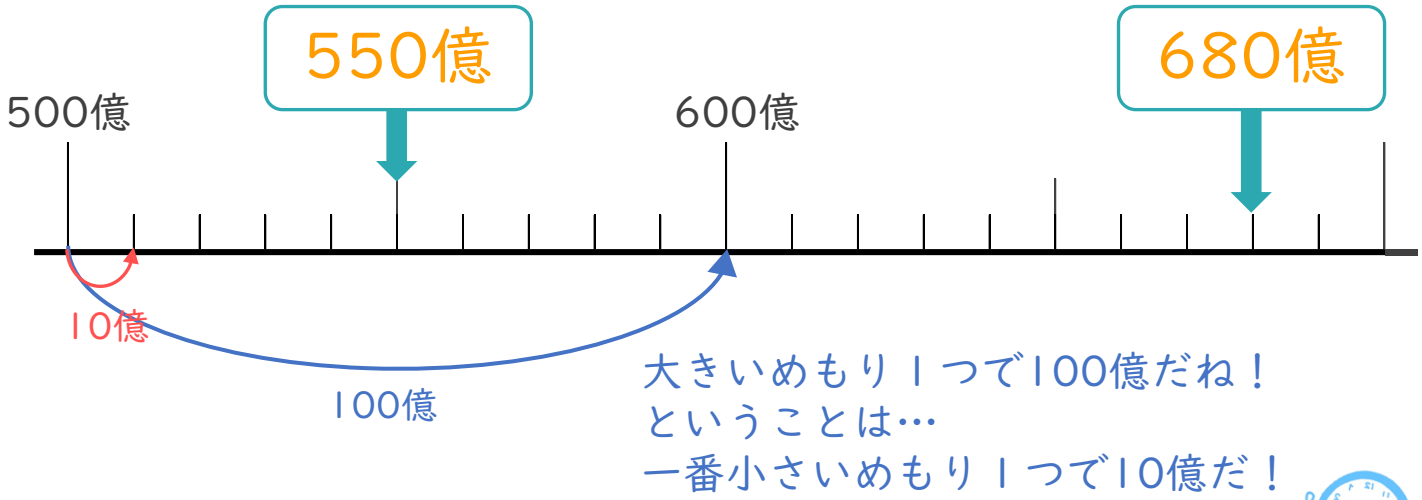

③

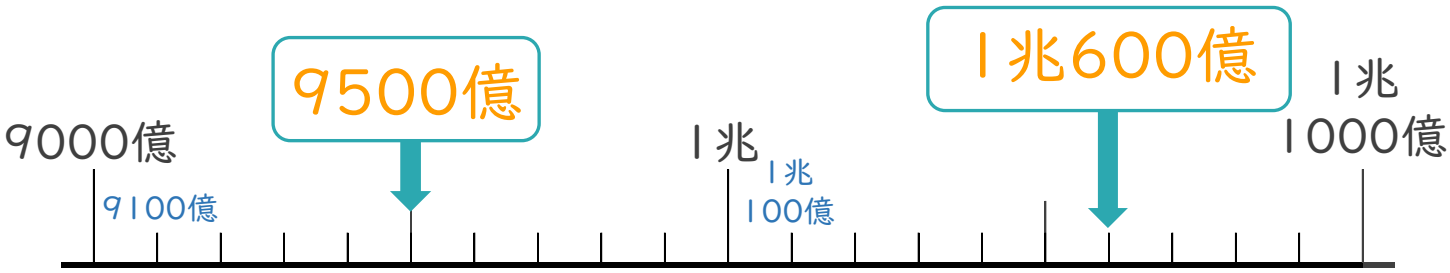

すらすらぷりんと

大きな数 5 ③

◎ 大きな数の数直線

日にち：　　月　　日

名まえ

・ 下の数直線で、□ にあてはまる数を書きましょう。
（うすい字はなぞりましょう。）

①

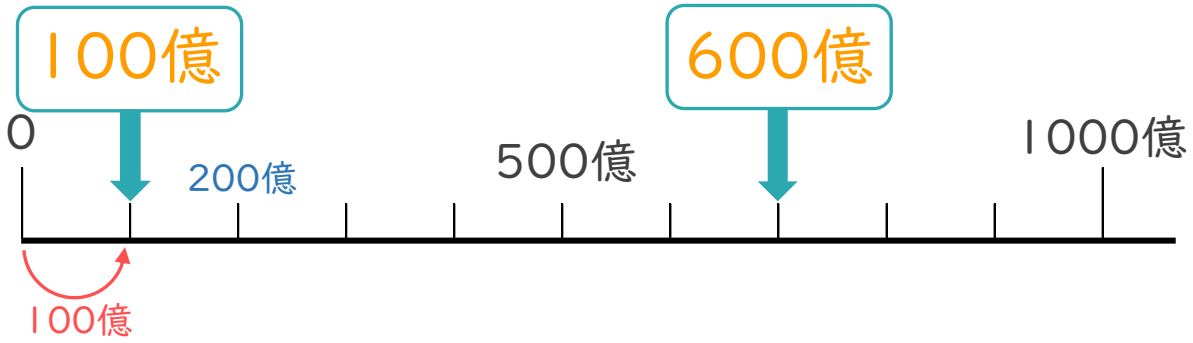

②

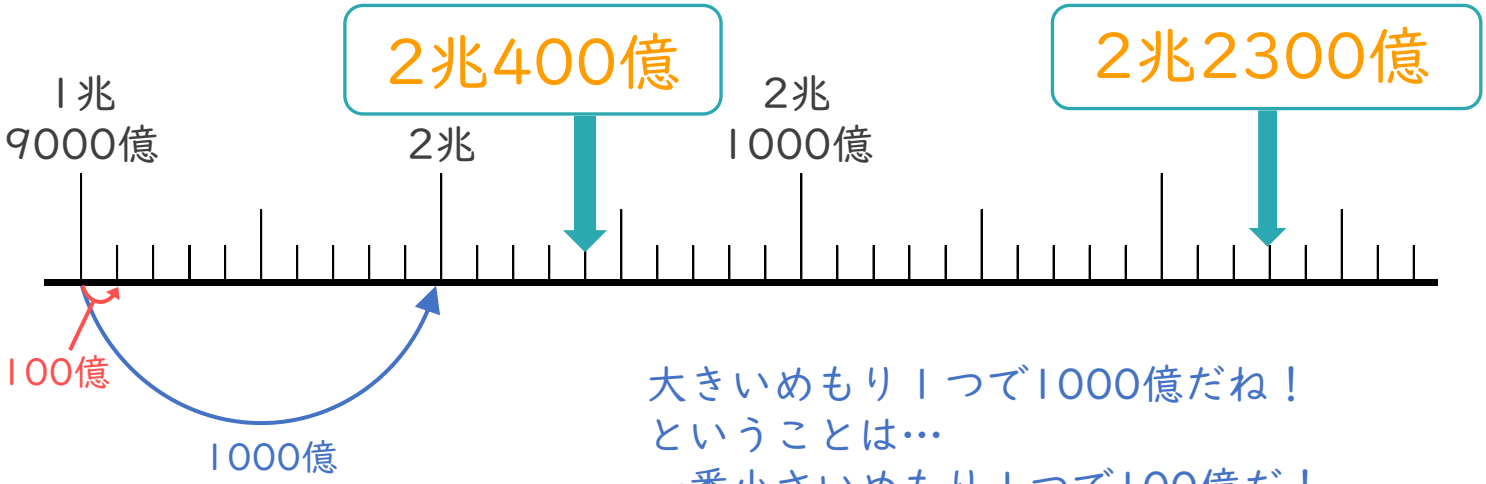

大きいめもり１つで1000億だね！
ということは…
一番小さいめもり１つで100億だ！

③

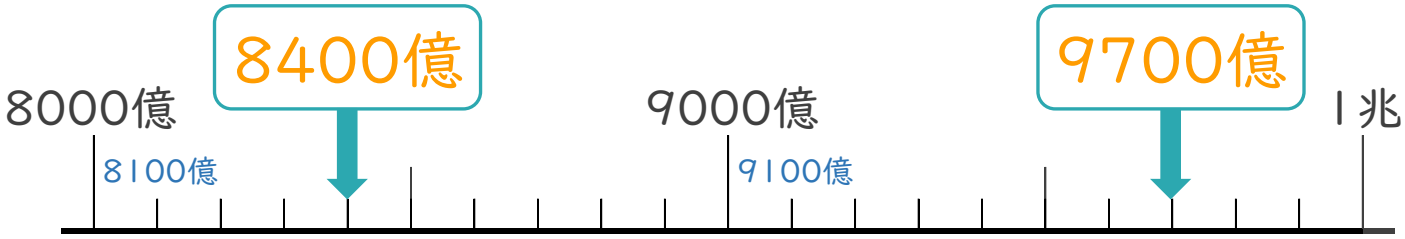

③ 確認 答え

すらすらぷりんと

大きな数 5

◎ 大きな数の数直線

4

日にち：　　月　　日

名まえ

・ 下の数直線で、□ にあてはまる数を書きましょう。

①

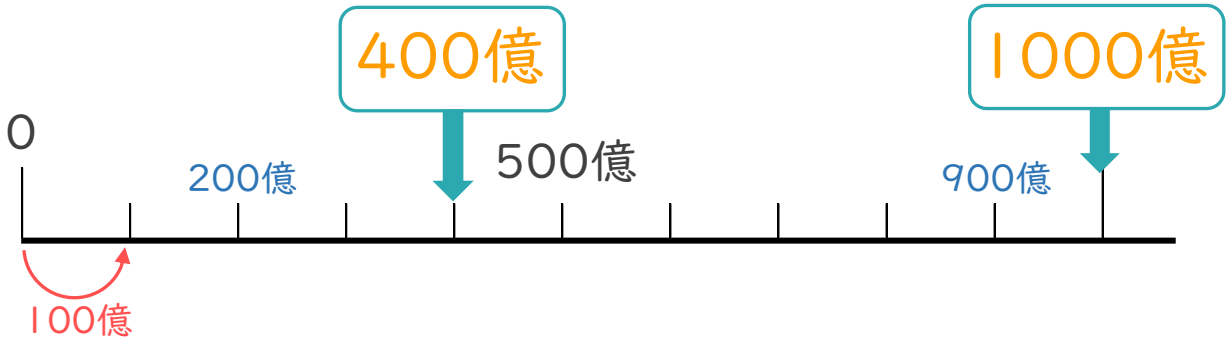

②

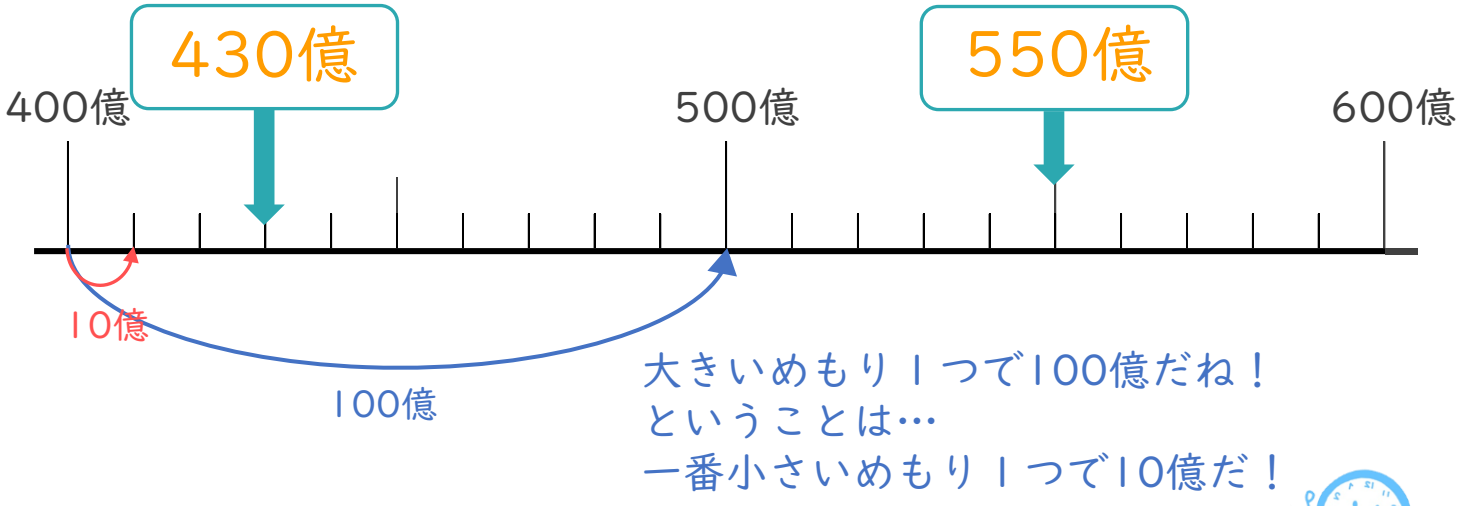

③

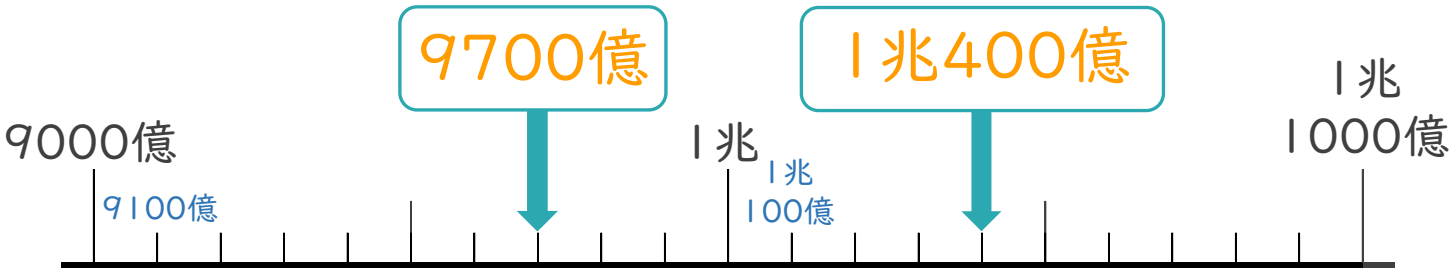

すらすらぷりんと

大きな数 5

◎ 大きな数の数直線

5

日にち：　　月　　日

名まえ

・ 下の数直線で、□ にあてはまる数を書きましょう。

（うすい字はなぞりましょう。）

①

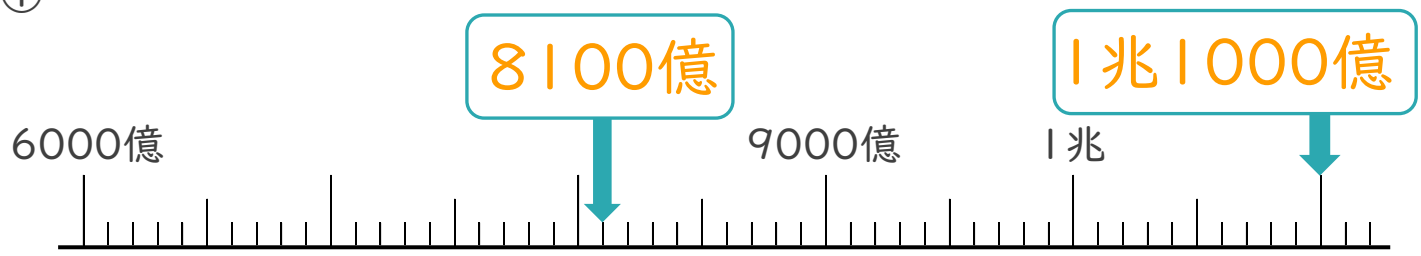

②

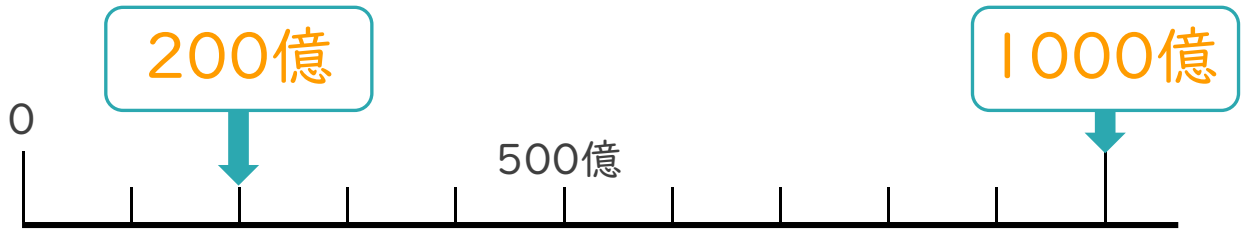

③

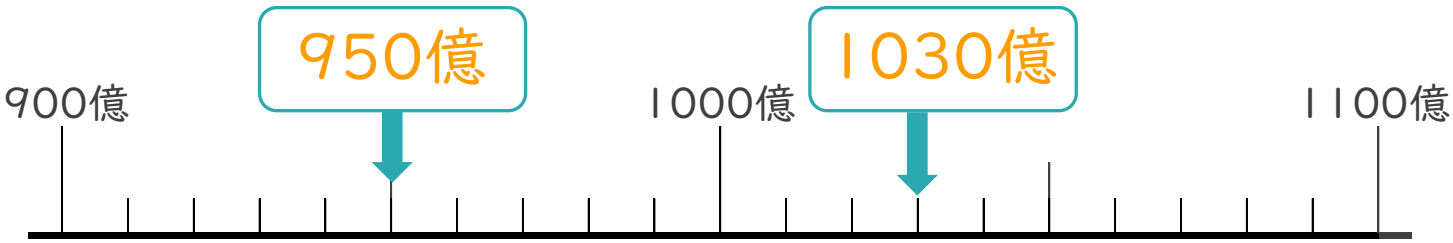

④

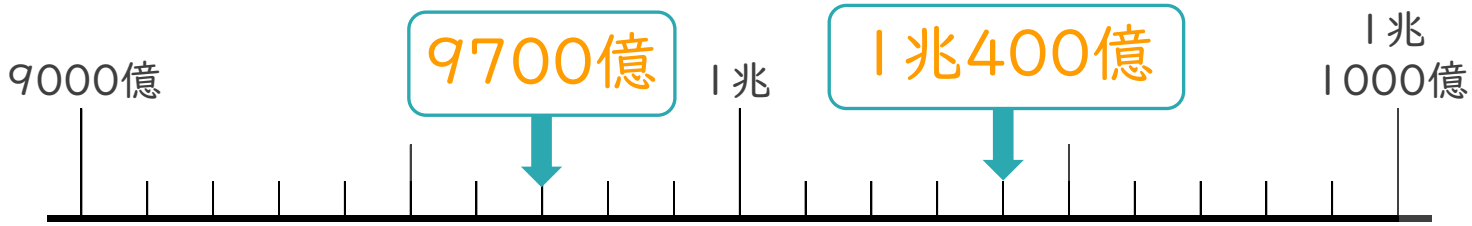

すらすらぷりんと

大きな数 5

◎ 大きな数の数直線

6

日にち：　　月　　日

名まえ

・ 下の数直線で、□ にあてはまる数を書きましょう。

（うすい字はなぞりましょう。）

①

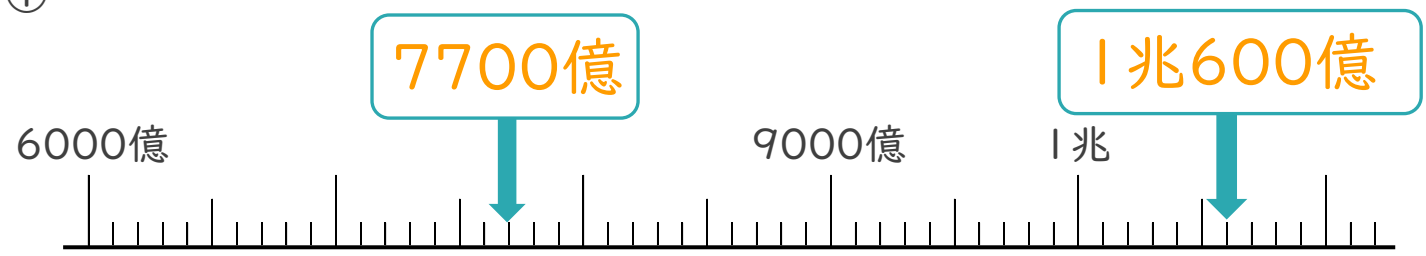

②

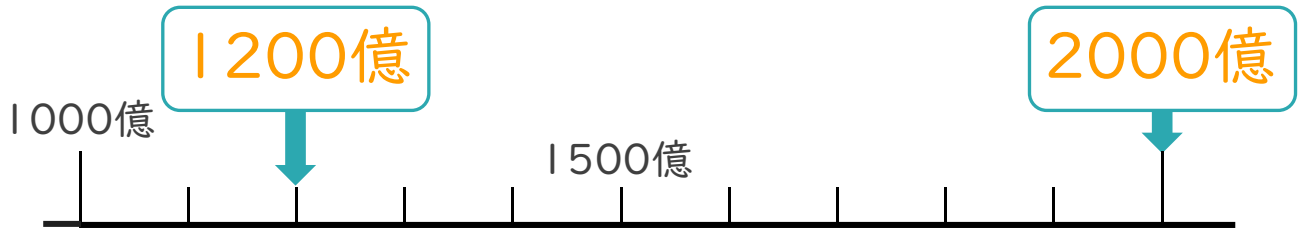

③

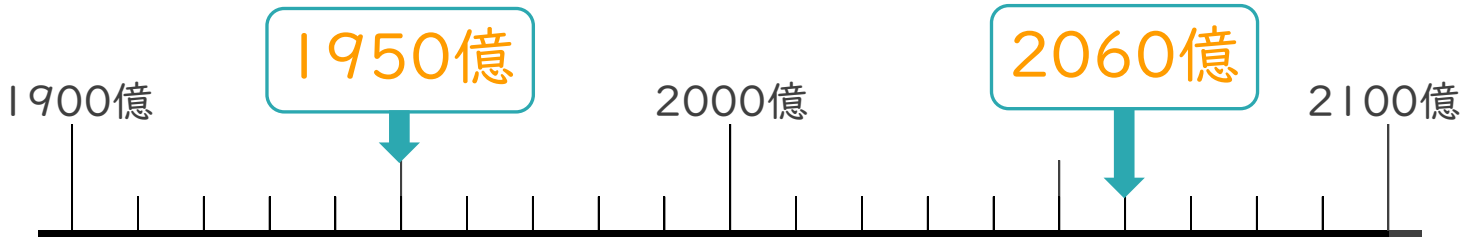

④

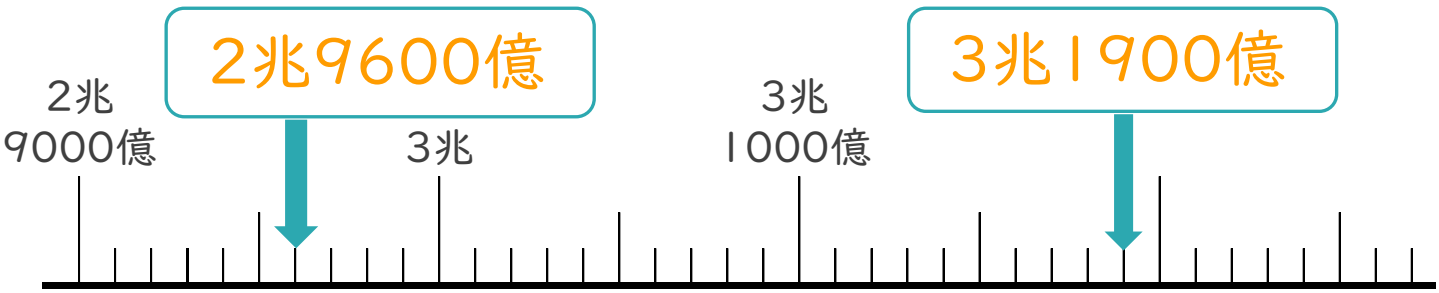

すらすらぷりんと

大きな数 5

◎ 大きな数の数直線

7

日にち：　　月　　日

名まえ

・ 下の数直線で、□ にあてはまる数を書きましょう。

①

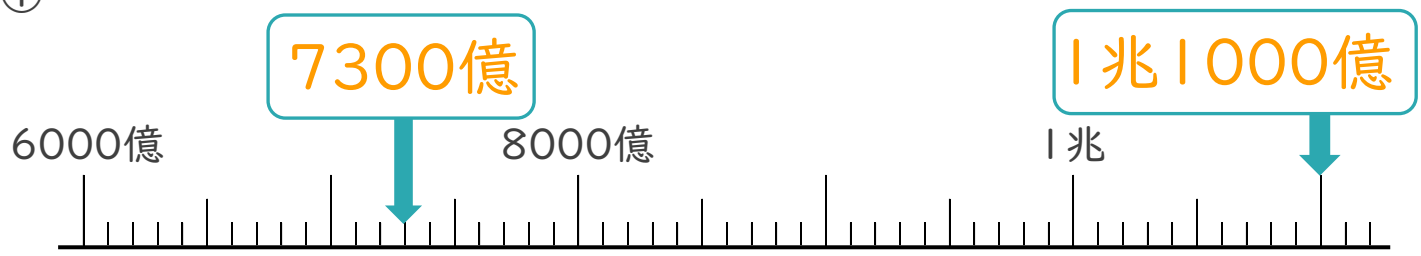

②

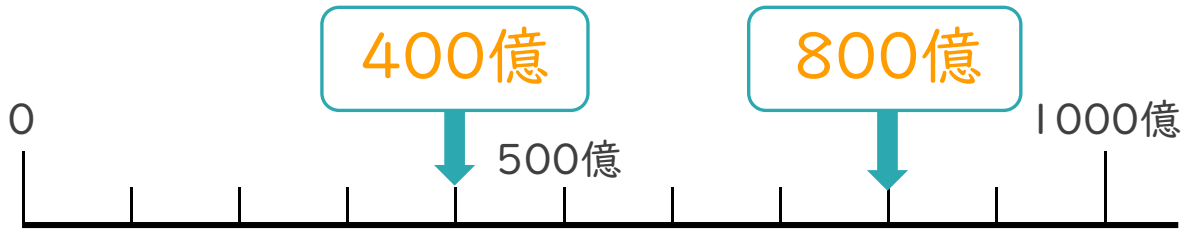

③

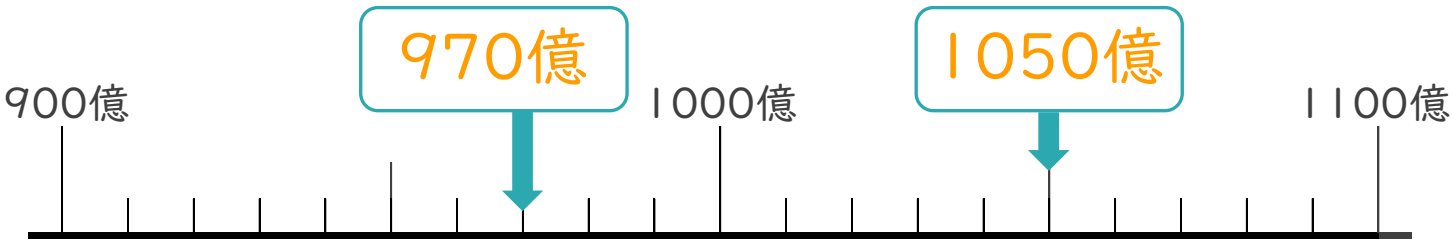

④

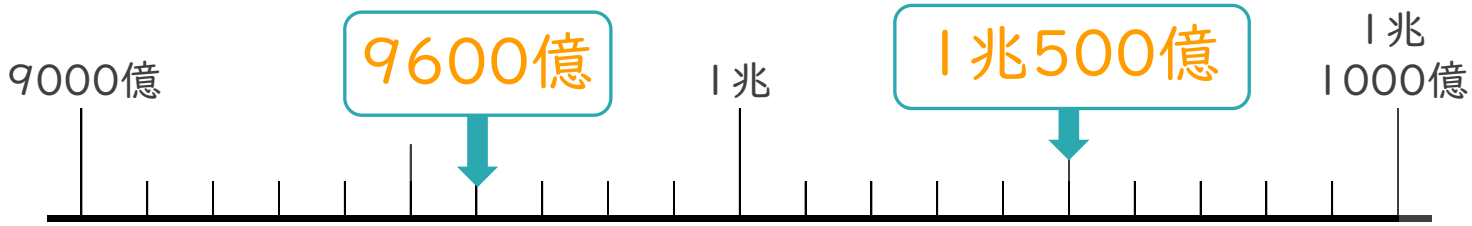

すらすらぷりんと

大きな数 5

◎ 大きな数の数直線

8

日にち：　　月　　日

名まえ

・ 下の数直線で、□ にあてはまる数を書きましょう。

①

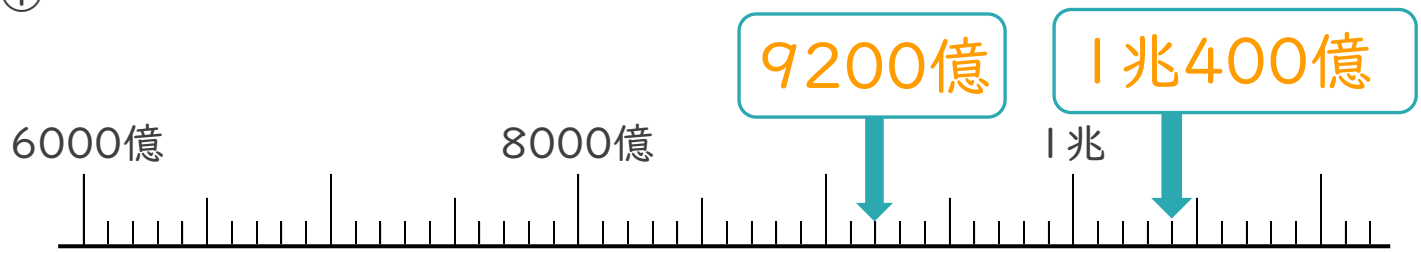

②

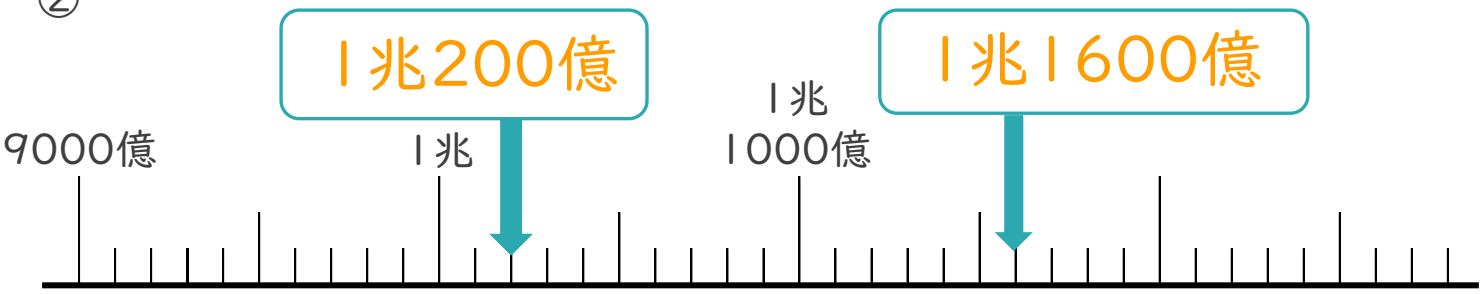

③

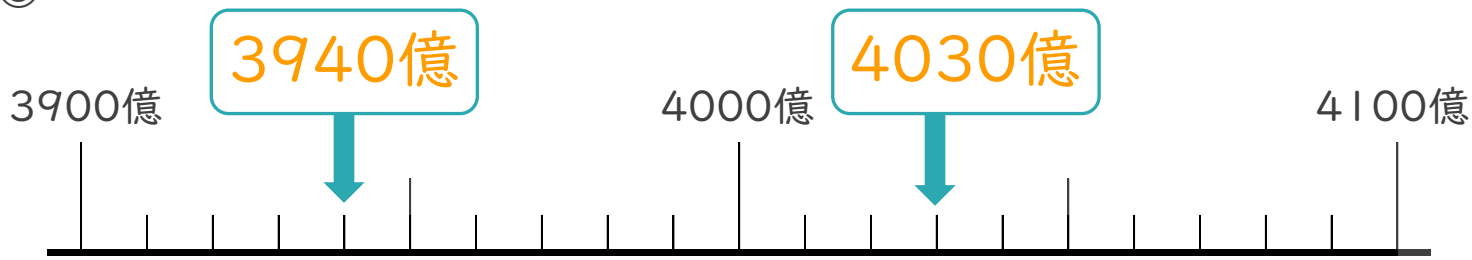

④

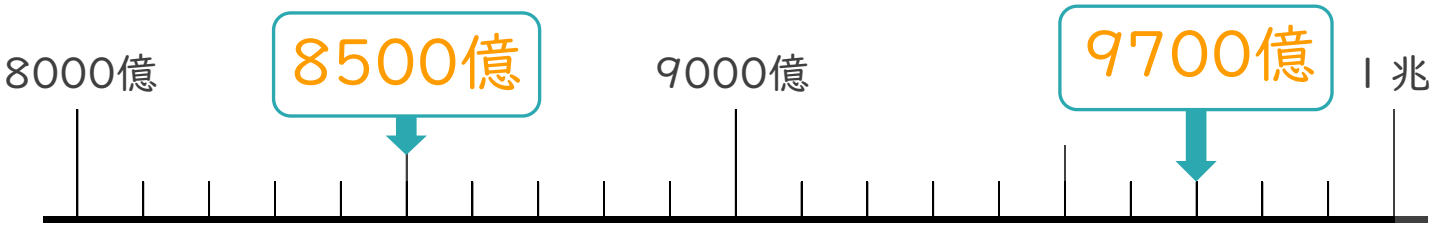

すらすらぷりんと

大きな数 5

◎ 大きな数の数直線

9

日にち：　　月　　日

名まえ

・ 下の数直線で、□ にあてはまる数を書きましょう。

①

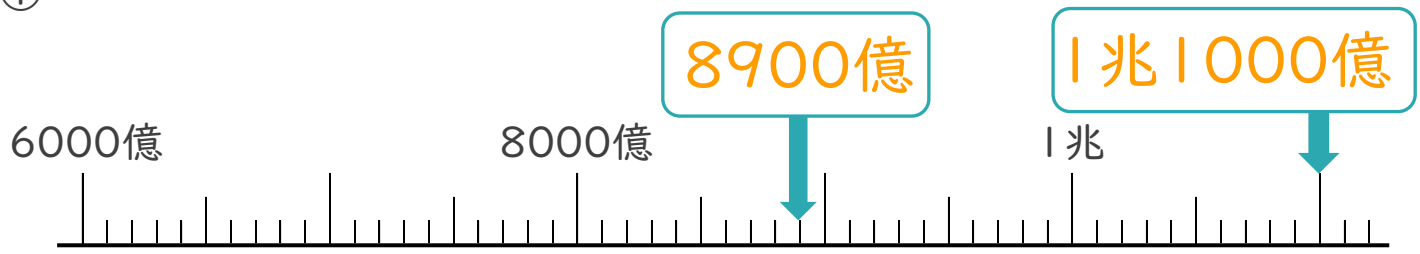

②

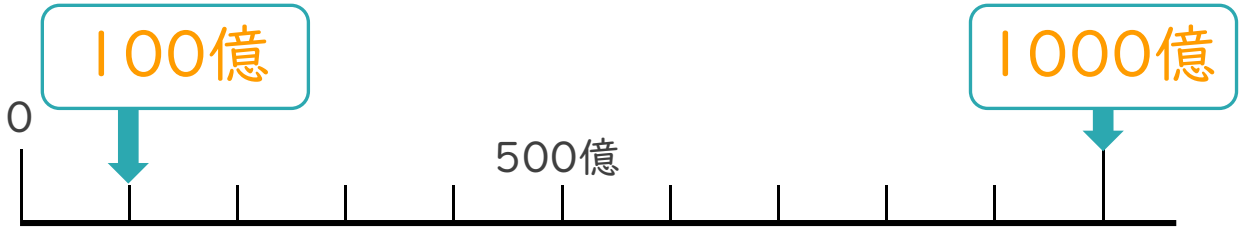

③

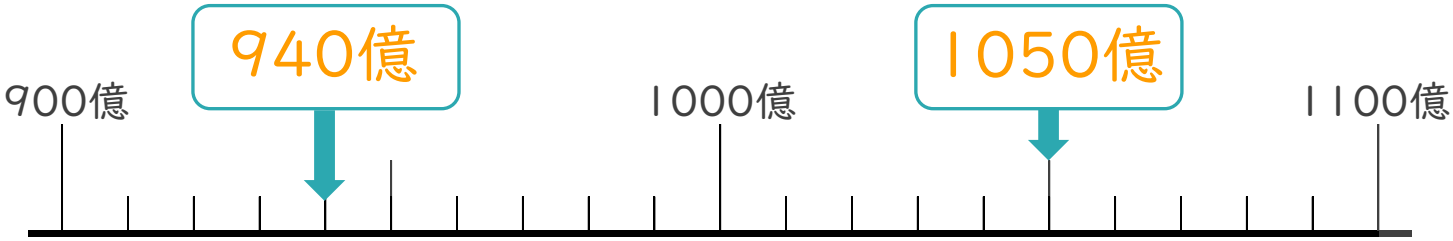

④

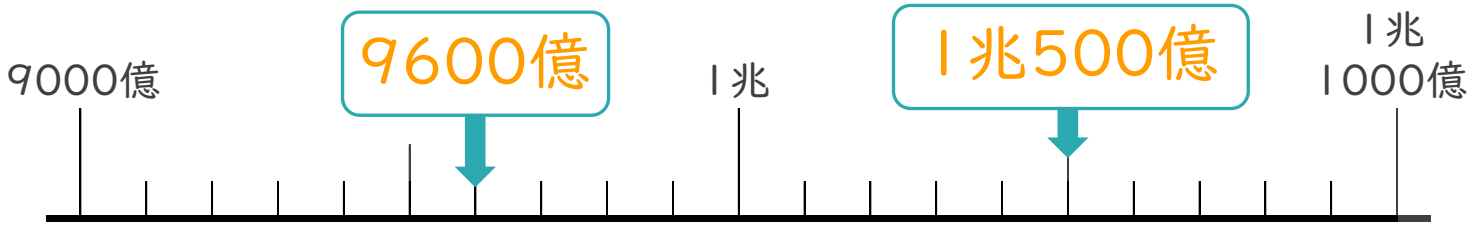

すらすらぷりんと

大きな数 5

◎ 大きな数の数直線

10

日にち：　　月　　日

名まえ

1 下の数直線で、□にあてはまる数を書きましょう。

①

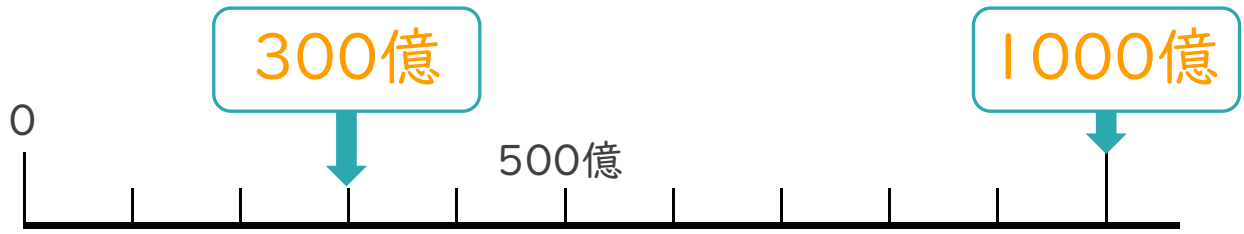

②

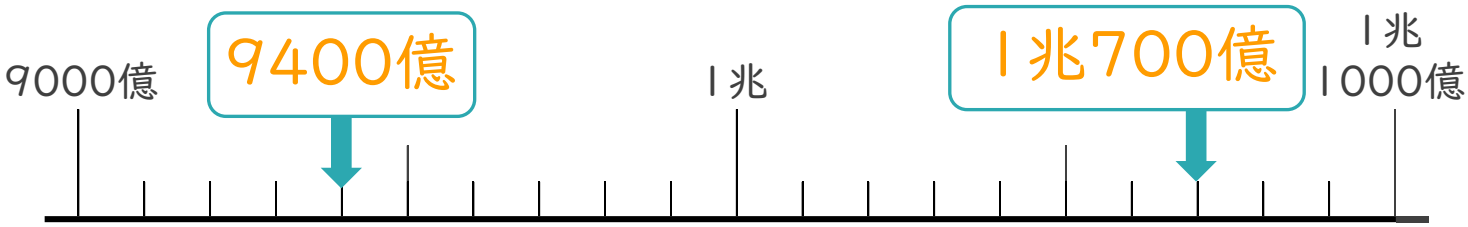

2 □にあう数を書きましょう。

① 1兆を3こ、1億を4こ、1万を5こあわせた数は

			3	0	0	0	4	0	0	0	5	0	0	0	0

（一の位）

です。

② 1億を3452こ、1万を780こあわせた数は

				3	4	5	2	0	7	8	0	0	0	0	0

（一の位）

です。

すらすらぷりんと

大きな数 5

◎ 大きな数の数直線

11

日にち：　　月　　日

名まえ

1 下の数直線で、□にあてはまる数を書きましょう。

①

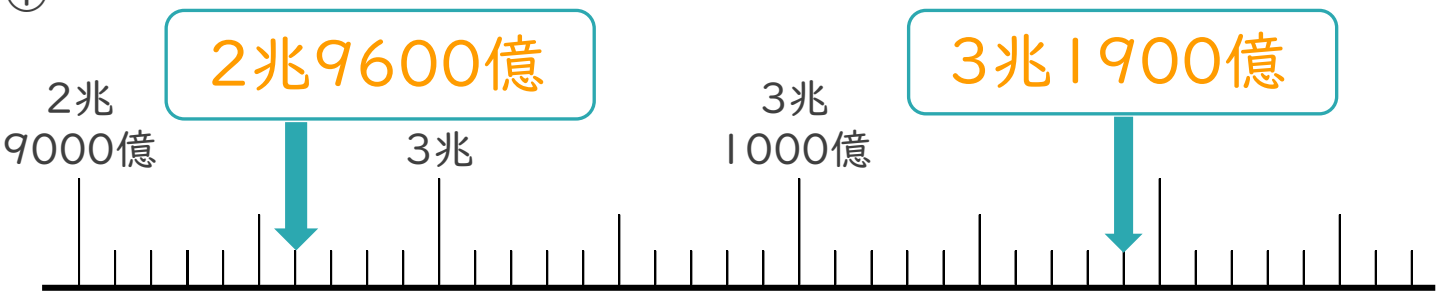

②

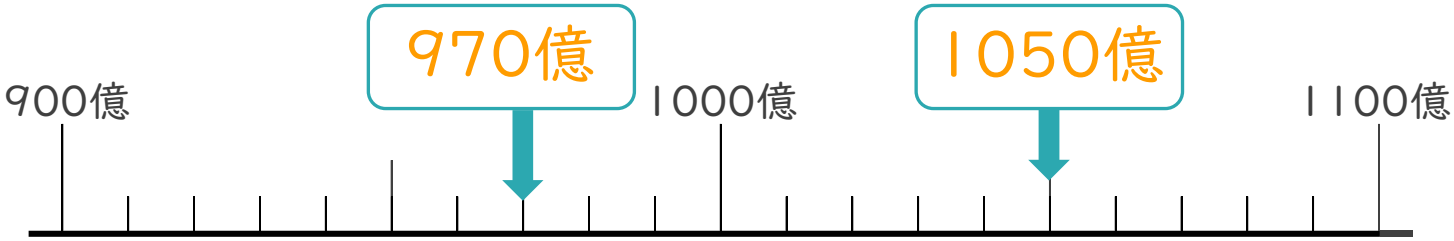

2 □にあう数を書きましょう。

① 1兆を2こ、1億を5こ、10万を1こあわせた数は

			2	0	0	0	5	0	0	1	0	0	0	0	0

一の位

です。

② 1兆を120こ、1億を9870こあわせた数は

	1	2	0	9	8	7	0	0	0	0	0	0	0	0	0

一の位

です。

すらすらぷりんと

大きな数 5

◎ 大きな数の数直線

12

日にち：　　月　　日

名まえ

1 下の数直線で、□にあてはまる数を書きましょう。

①

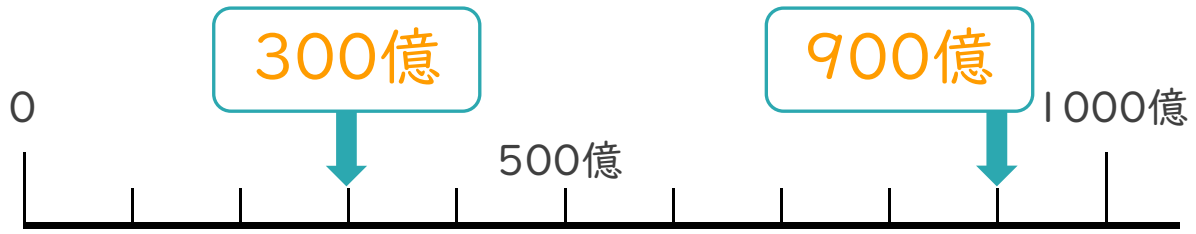

②

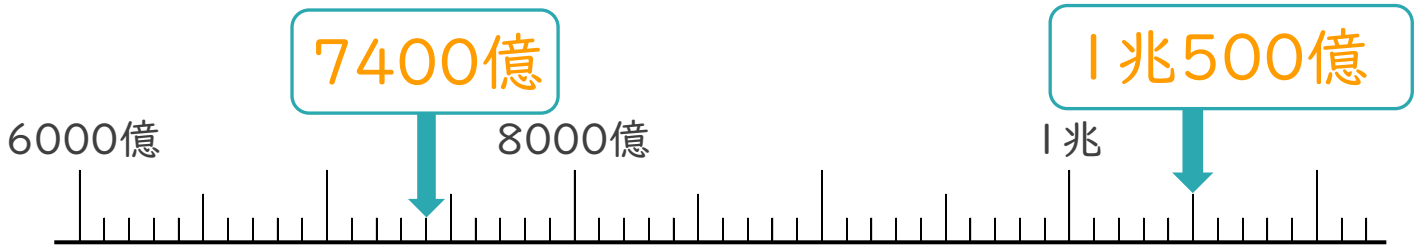

2 □にあう数を書きましょう。

① 10兆を7こ、100億を5こ、1万を8こあわせた数は

		7	0	0	5	0	0	0	0	0	8	0	0	0	0	

一の位

です。

② 1億を256こ、1万を7028こあわせた数は

					2	5	6	7	0	2	8	0	0	0	0	

一の位

です。

すらすらぷりんと

大きな数 5

◎ 大きな数の数直線

13

日にち：　　月　　日

名まえ

1 下の数直線で、□にあてはまる数を書きましょう。

①

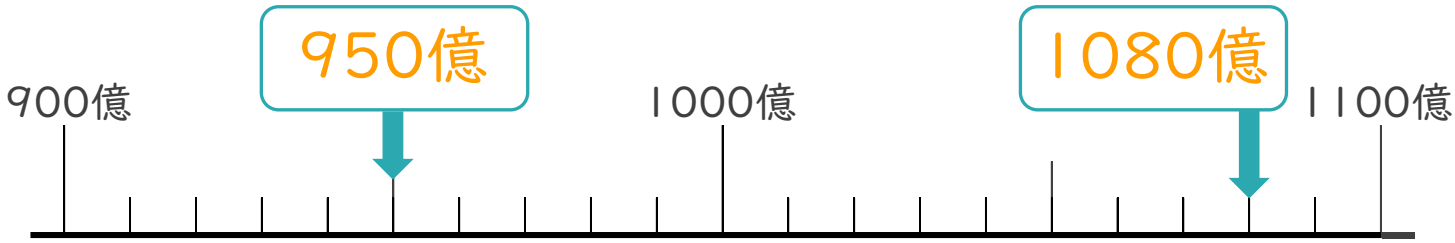

②

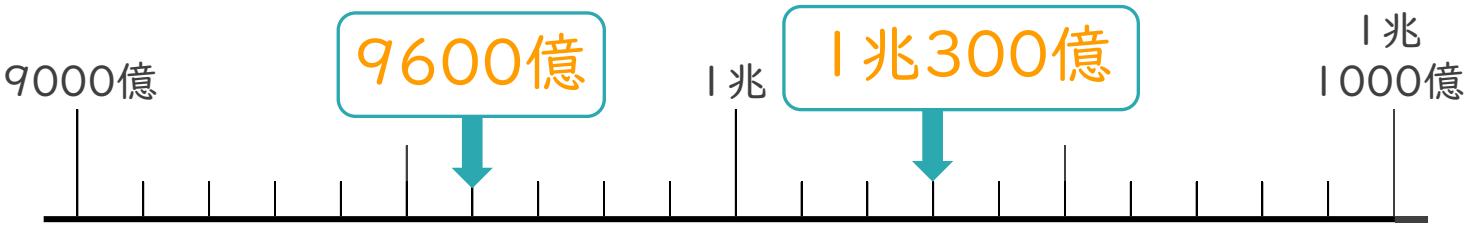

2 □にあう数を書きましょう。

① 10兆を5こ、100億を2こ、100万を6こあわせた数は

		5	0	0	2	0	0	0	6	0	0	0	0	0	0	一の位

です。

② 1兆を856こ、1億を92こあわせた数は

	8	5	6	0	0	9	2	0	0	0	0	0	0	0	0	一の位

です。

すらすらぷりんと

大きな数 5

◎ 大きな数の数直線

14

日にち：　　月　　日

名まえ

1 下の数直線で、□にあてはまる数を書きましょう。

①

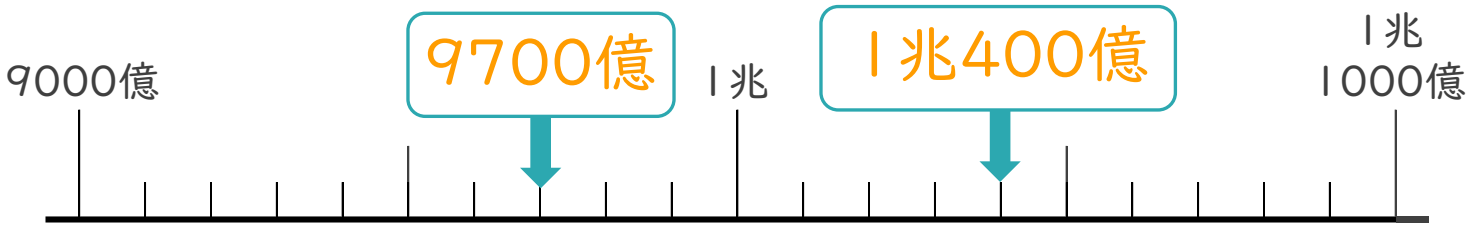

②

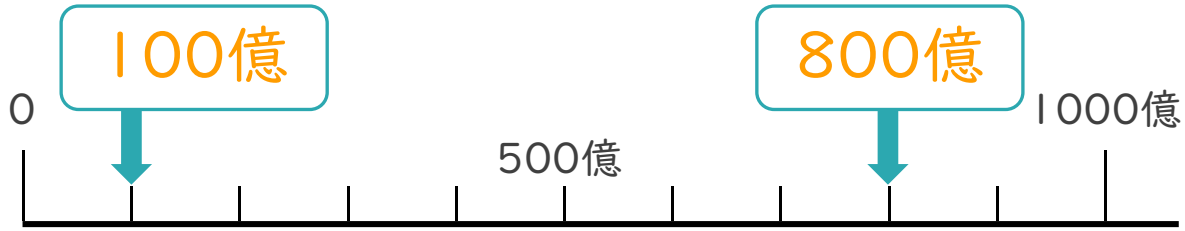

2 □にあう数を書きましょう。

① 1兆を6こ、1億を2こ、1万を7こあわせた数は

			6	0	0	0	2	0	0	0	7	0	0	0	0

一の位

です。

② 1億を981こ、1万を5000こあわせた数は

					9	8	1	5	0	0	0	0	0	0	0

一の位

です。

すらすらぷりんと

大きな数 5

◎ 大きな数の数直線

15

めざせ90点！　　てん

名まえ

1 下の数直線で、□にあてはまる数を書きましょう。(各20点)

①

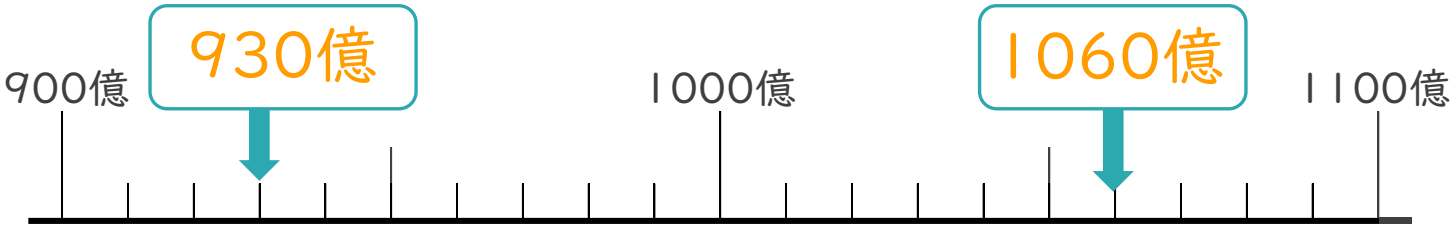

②

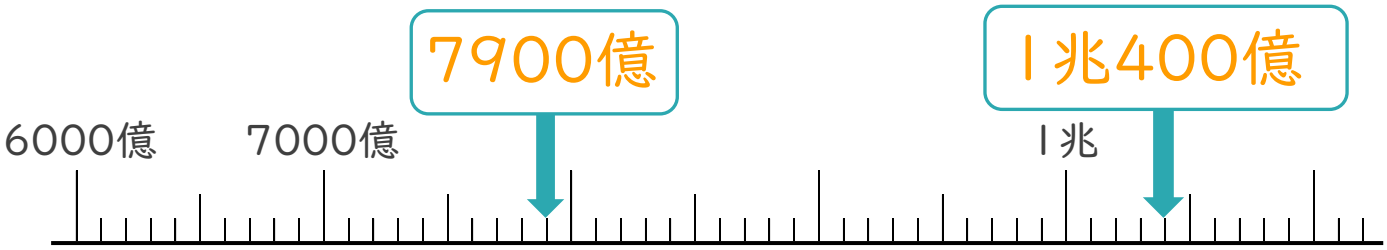

2 □にあう数を書きましょう。(各10点)

① 10兆を4こ、1000億を7こあわせた数は

		4	0	7	0	0	0	0	0	0	0	0	0	0	0

一の位

です。

② 1億を180こ集めた数は

					1	8	0	0	0	0	0	0	0	0	0

一の位

です。

すらすらぷりんと

大きな数 5

◎ 大きな数の数直線

16

めざせ90点！ てん

名まえ

1 下の数直線で、□にあてはまる数を書きましょう。(各20点)

①

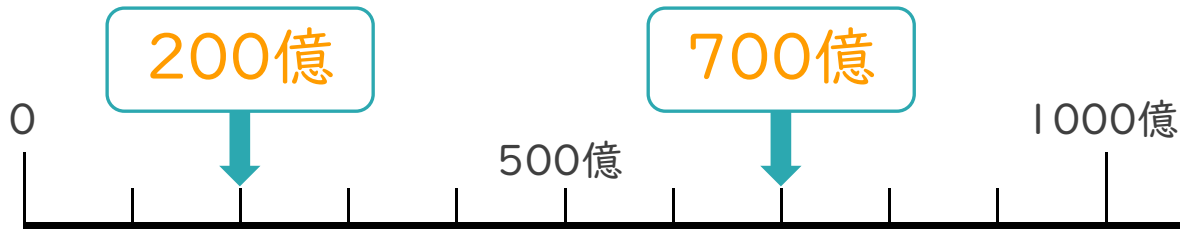

②

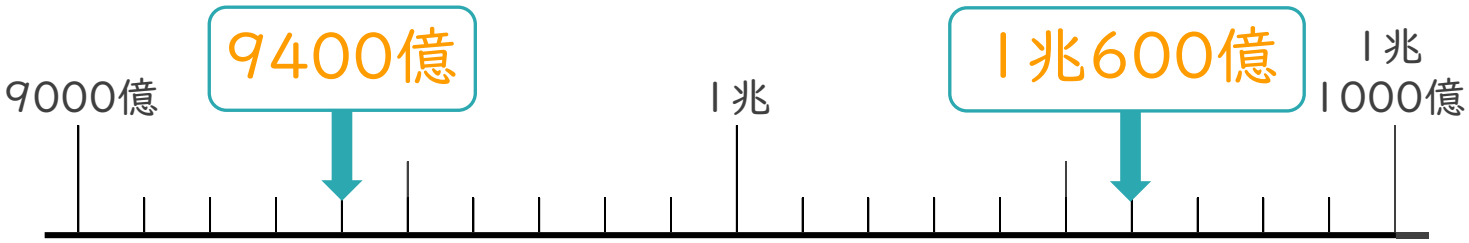

2 □にあう数を書きましょう。(各10点)

① 10兆を7こ、100億を9こあわせた数は

		7	0	0	9	0	0	0	0	0	0	0	0	0	0

一の位

です。

② 1兆を2950こ集めた数は

2	9	5	0	0	0	0	0	0	0	0	0	0	0	0	0

一の位

です。

すらすらぷりんと