垂直，平行と四角形 17

◎マス目を使って
ひし形をかく

1

日にち：　　月　　日

名まえ

1　対角線の長さが8cmと6cmのひし形をかきましょう。（うすい線はなぞろう。）

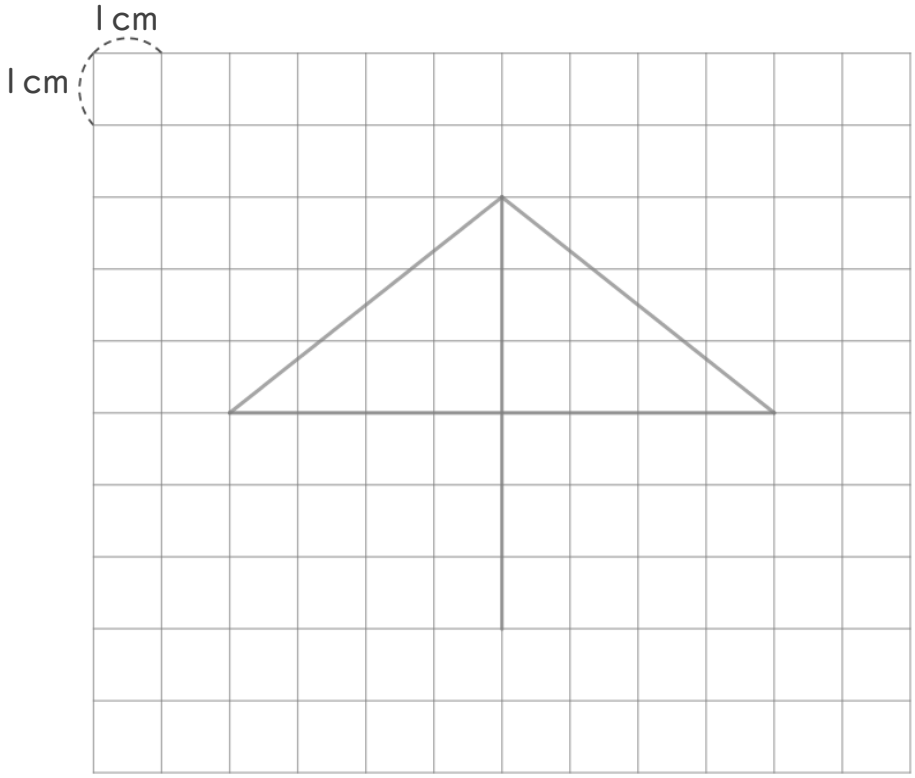

2　対角線の長さが6cmと4cmのひし形をかきましょう。（うすい線はなぞろう。）

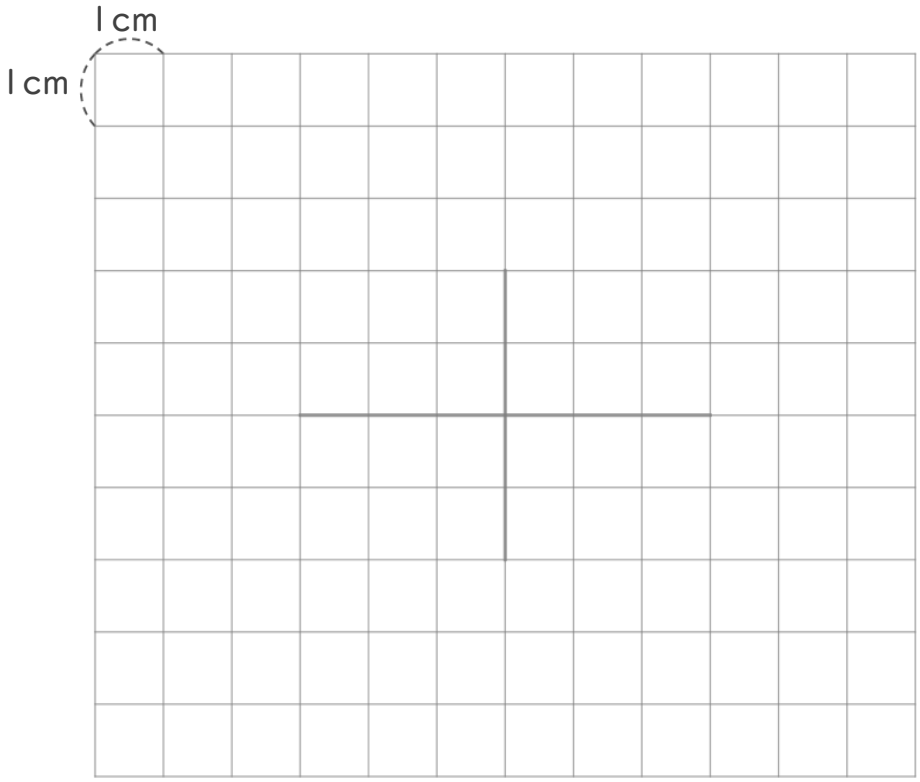

① 例題

すらすらぷりんと

垂直，平行と四角形 17

◎ マス目を使って ひし形をかく

1

日にち：　　月　　日

名まえ

1　対角線の長さが8cmと6cmのひし形をかきましょう(うすい線はなぞろう。)

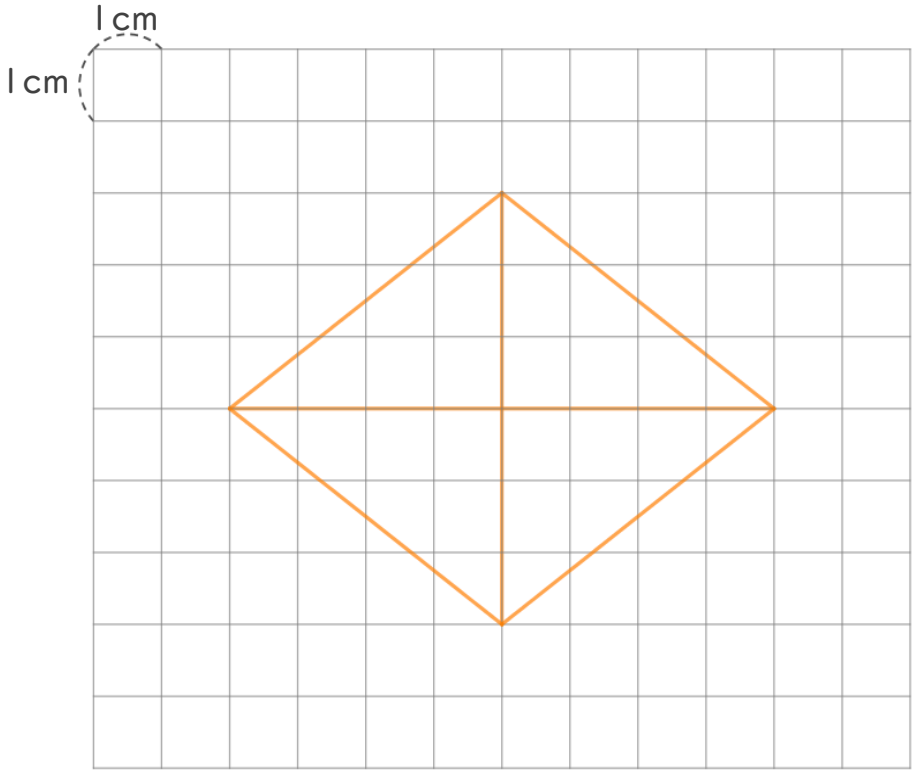

2　対角線の長さが6cmと4cmのひし形をかきましょう(うすい線はなぞろう。)

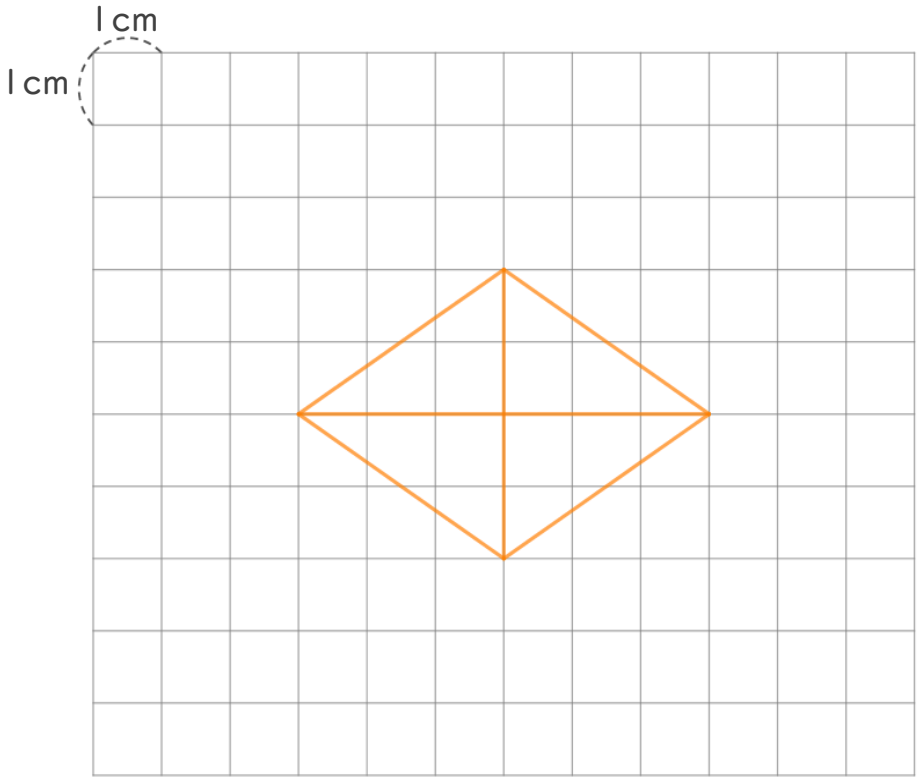

① 例題 答え

すらすらぷりんと