垂直，平行と四角形 17

◎マス目を使って ひし形をかく

16

目指せ50点！ てん

名まえ

1　対角線の長さが2cmと6cmのひし形をかきましょう。(50点)

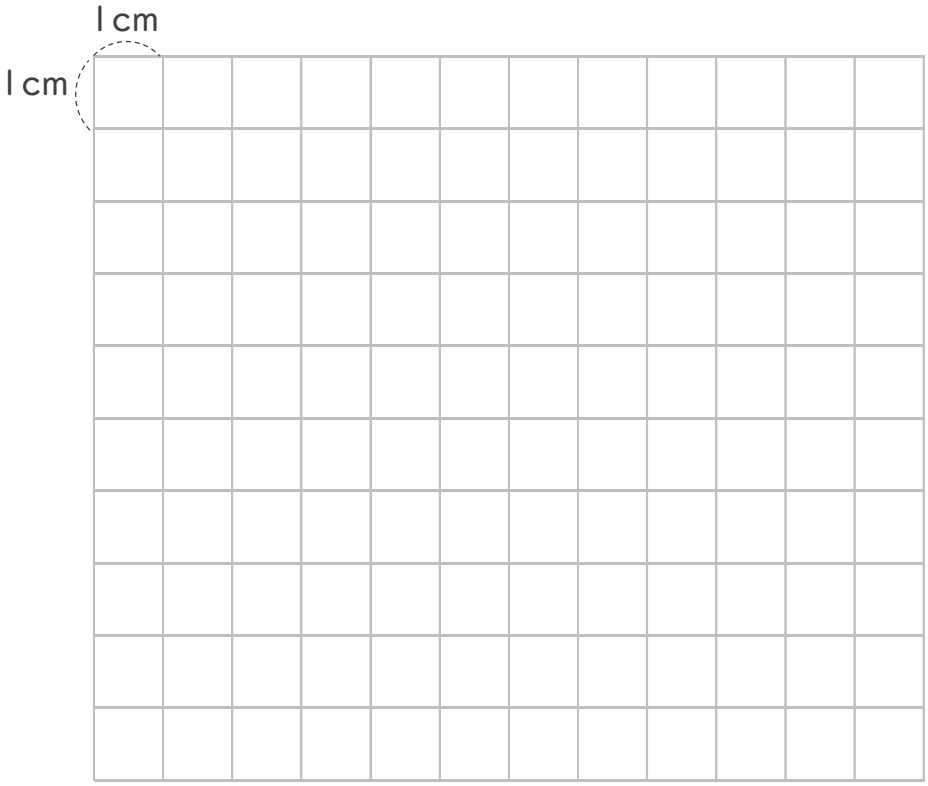

2　コンパスを使って、ひし形をかきましょう。(50点)

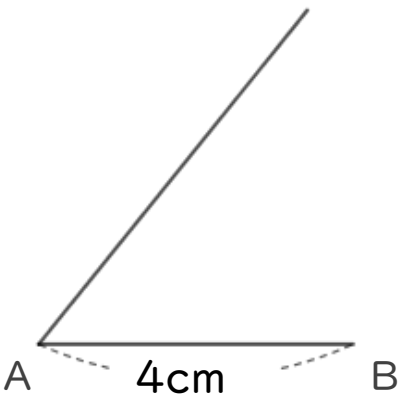

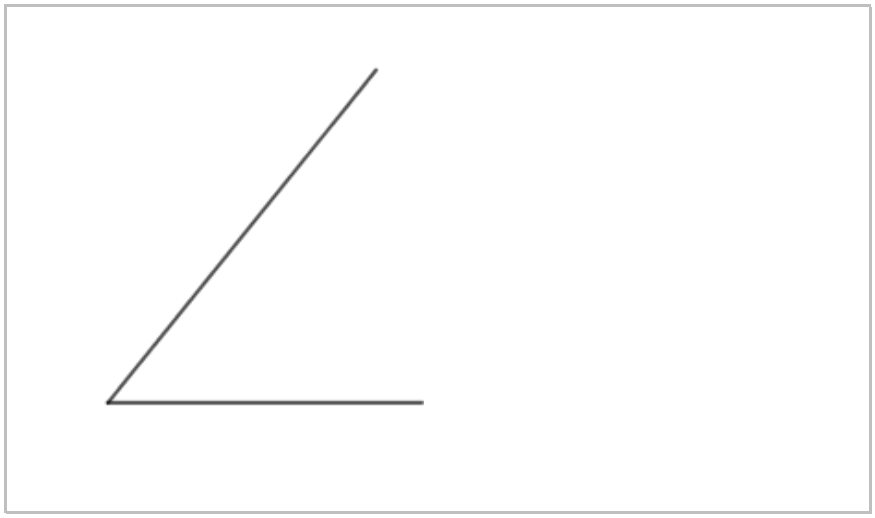

すらすらぷりんと

垂直，平行と四角形 17

◎マス目を使って ひし形をかく

16

目指せ50点！ てん

名まえ

1　対角線の長さが2cmと6cmのひし形をかきましょう。(50点)

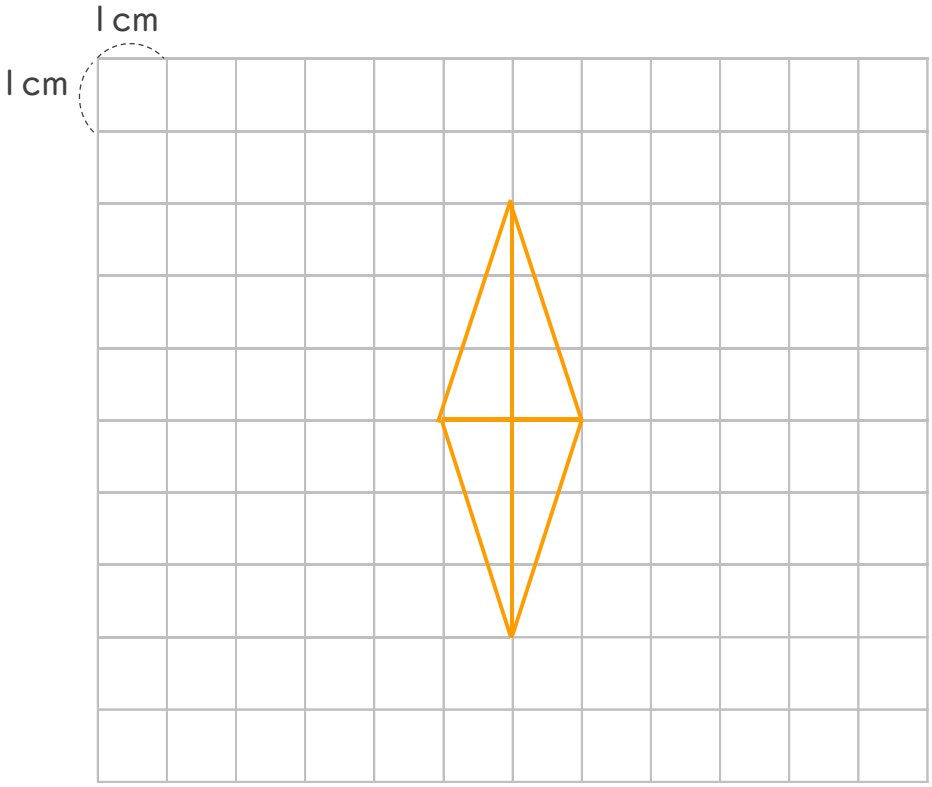

2　コンパスを使って、ひし形をかきましょう。(50点)

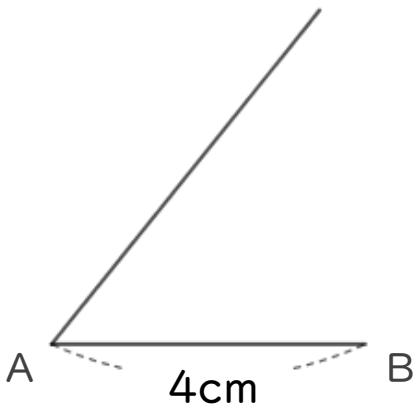

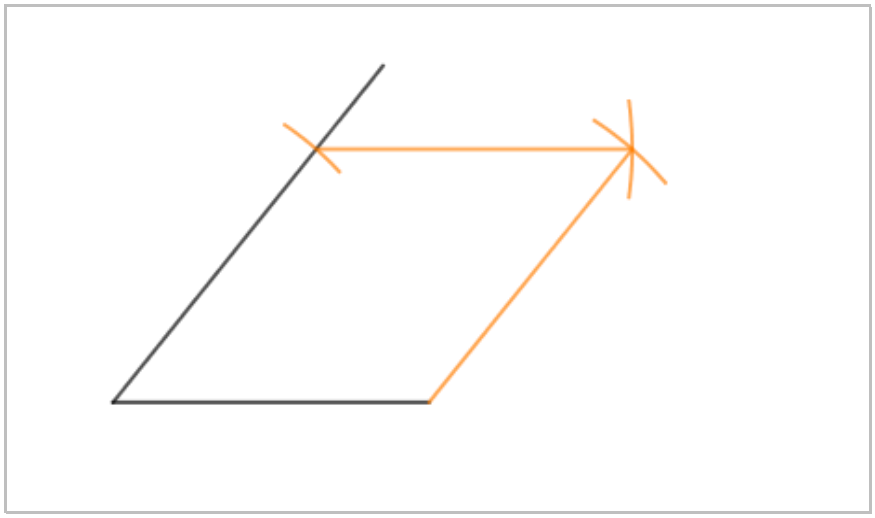

すらすらぷりんと