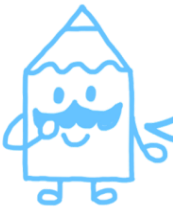

垂直，平行と四角形 17

◎マス目を使って ひし形をかく

3

日にち：　　月　　日

名まえ

1　対角線の長さが6cmと4cmのひし形をかきましょう。（うすい線はなぞろう。）

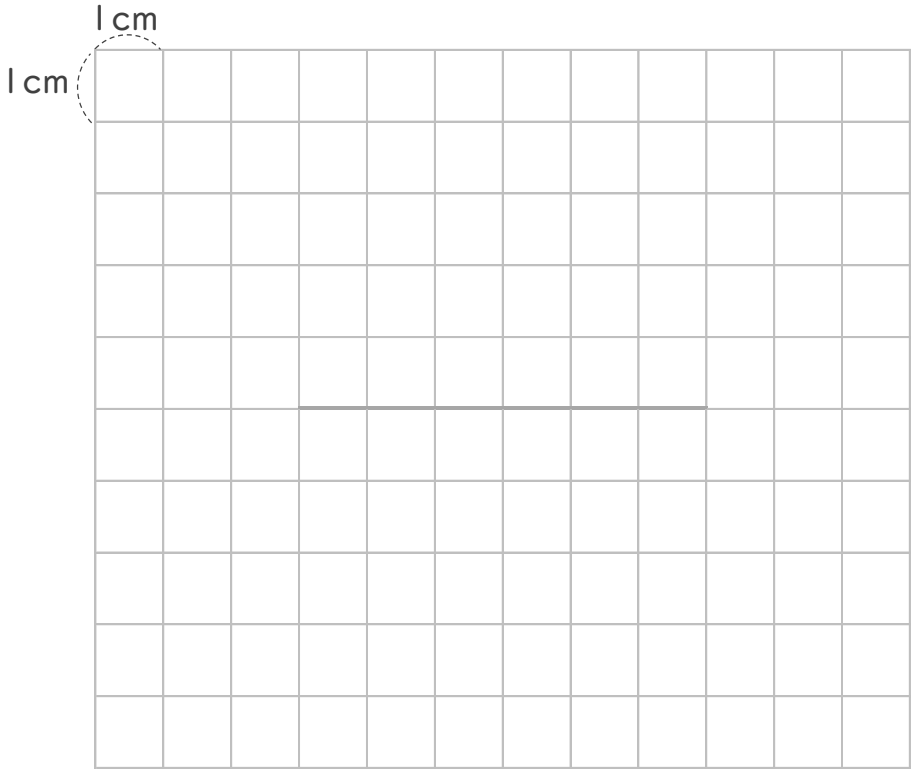

2　対角線の長さが8cmと2cmのひし形をかきましょう。（うすい線はなぞろう。）

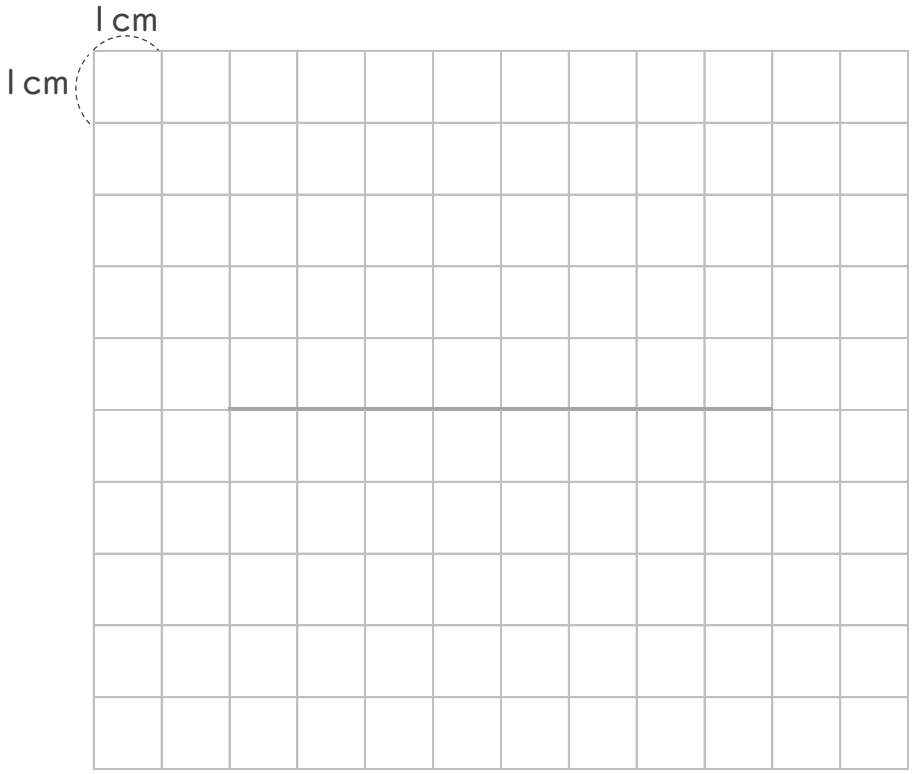

すらすらぷりんと

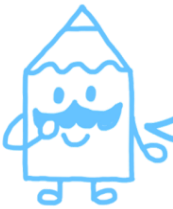

垂直，平行と四角形 17

◎マス目を使って ひし形をかく

3

日にち：　　月　　日

名まえ

1　対角線の長さが6cmと4cmのひし形をかきましょう。（うすい線はなぞろう。）

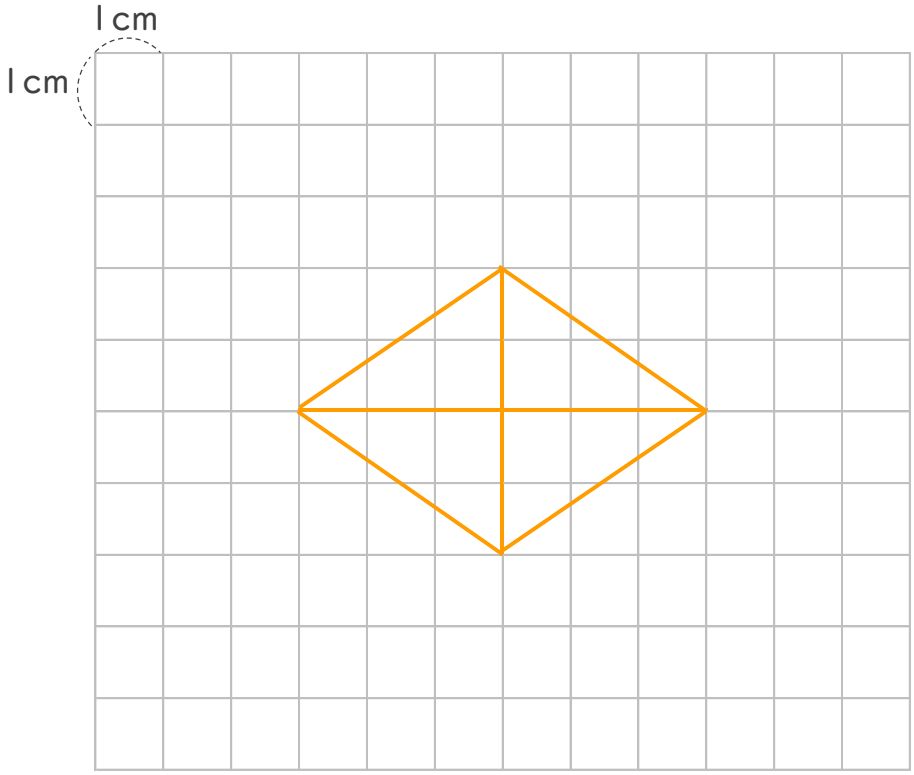

2　対角線の長さが8cmと2cmのひし形をかきましょう。（うすい線はなぞろう。）

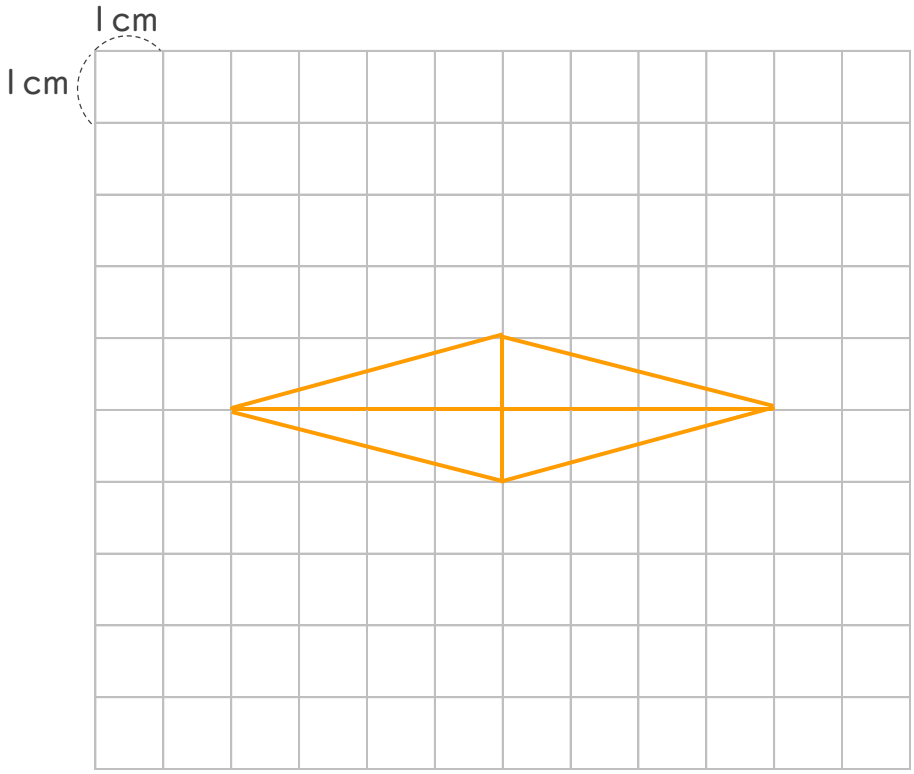

すらすらぷりんと