垂直，平行と四角形 17

◎マス目を使って ひし形をかく

4

日にち：　　月　　日

名まえ

1　対角線の長さが2cmと6cmのひし形をかきましょう。（うすい線はなぞろう。）

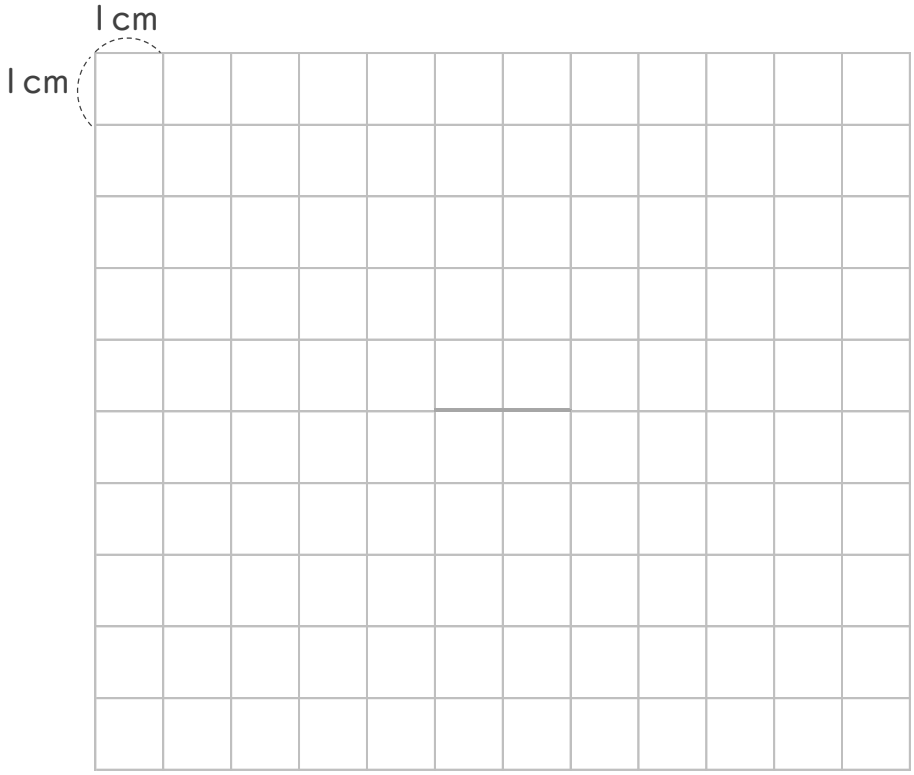

2　対角線の長さが10cmと8cmのひし形をかきましょう。（うすい線はなぞろう。）

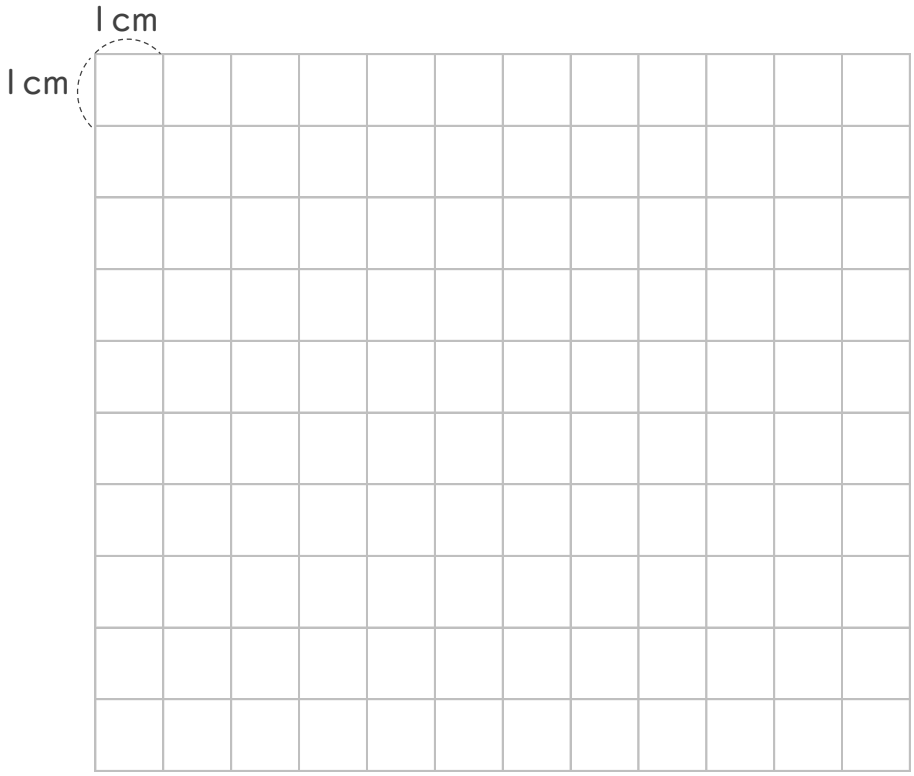

すらすらぷりんと

垂直，平行と四角形 17

◎マス目を使って ひし形をかく

4

日にち：　　月　　日

名まえ

1　対角線の長さが2cmと6cmのひし形をかきましょう。（うすい線はなぞろう。）

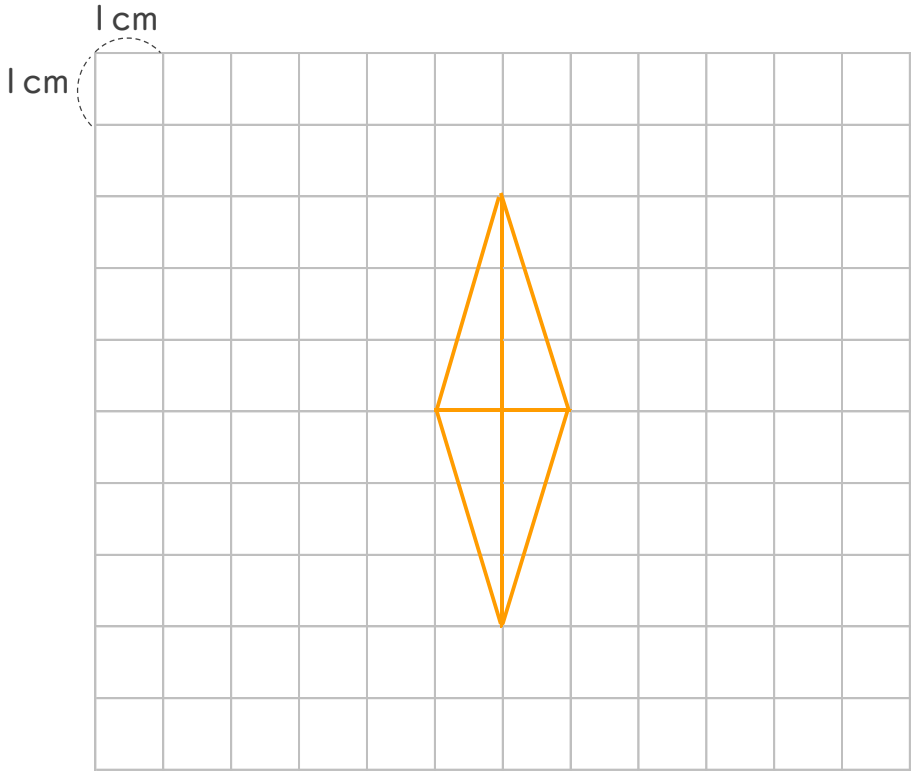

2　対角線の長さが10cmと8cmのひし形をかきましょう。（うすい線はなぞろう。）

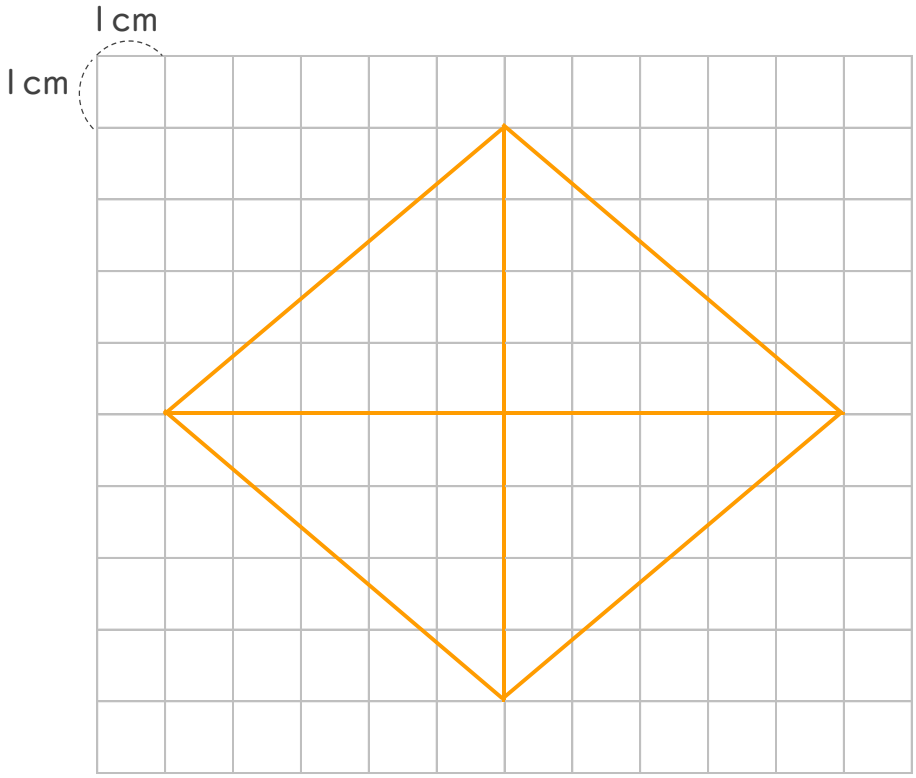

すらすらぷりんと