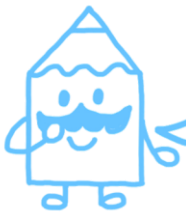

垂直，平行と四角形 17

◎マス目を使って ひし形をかく

5

日にち：　　月　　日

名まえ

1 対角線の長さが10cmと6cmのひし形をかきましょう。

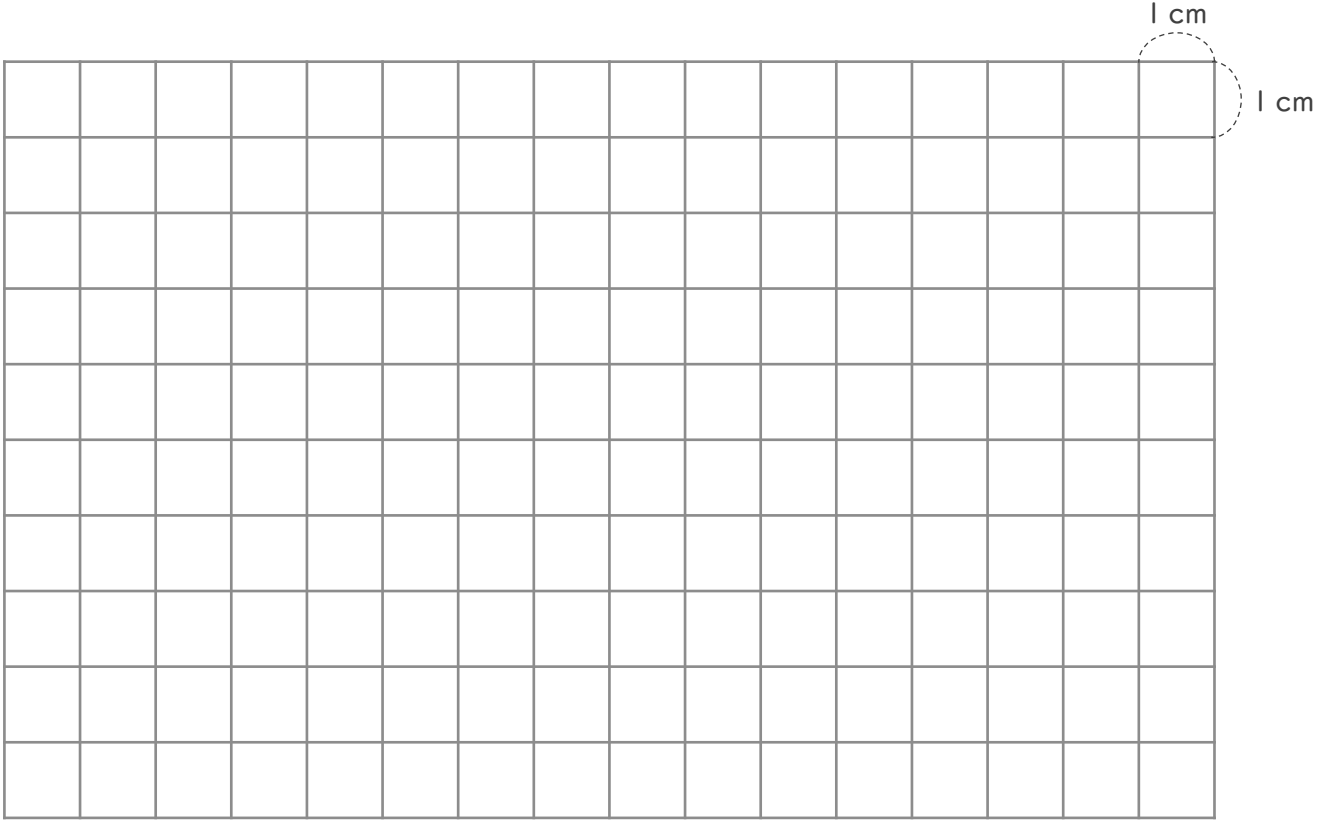

2 対角線の長さが4cmと10cmのひし形をかきましょう。

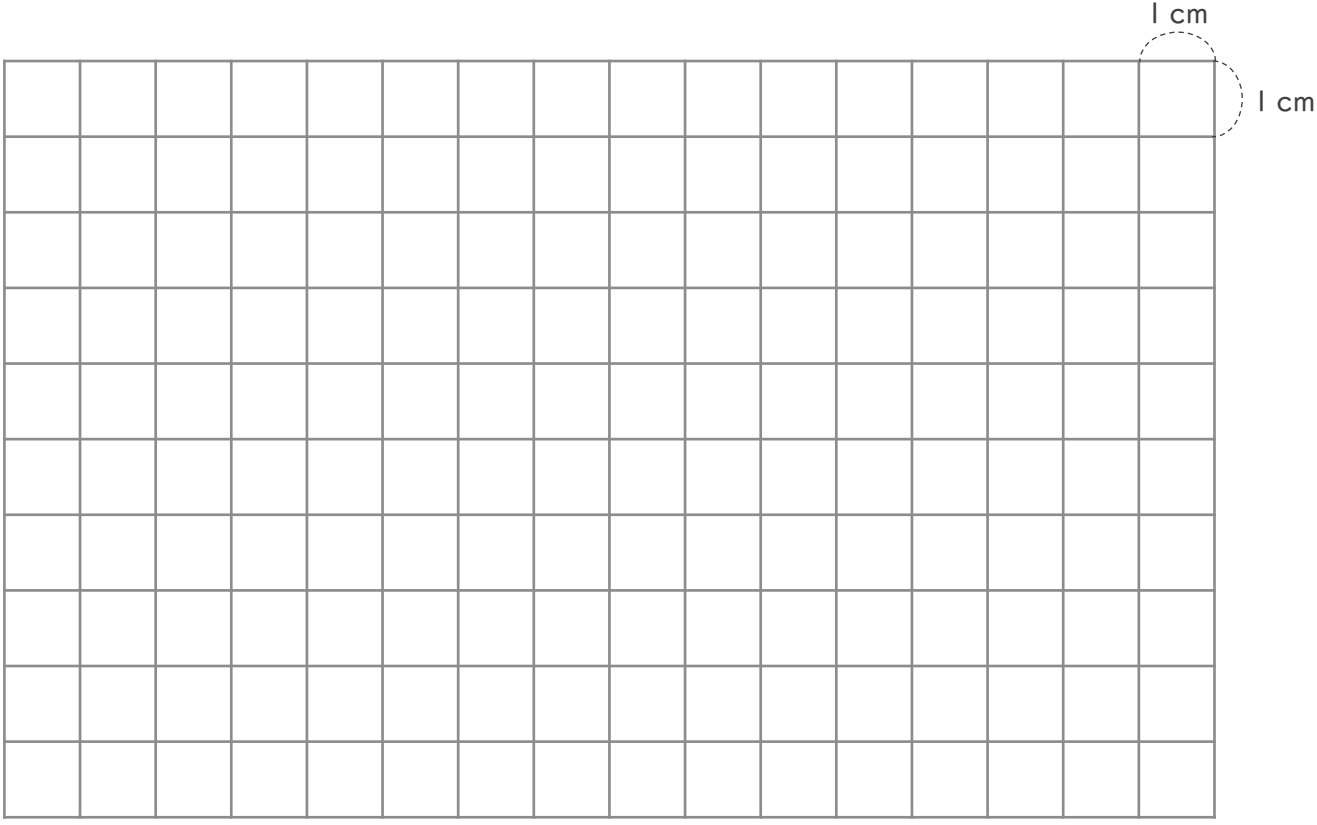

すらすらぷりんと

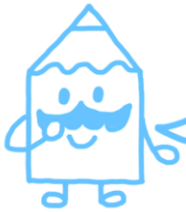

垂直，平行と四角形 17

◎マス目を使って ひし形をかく

5

日にち：　　月　　日

名まえ

1 対角線の長さが10cmと6cmのひし形をかきましょう。

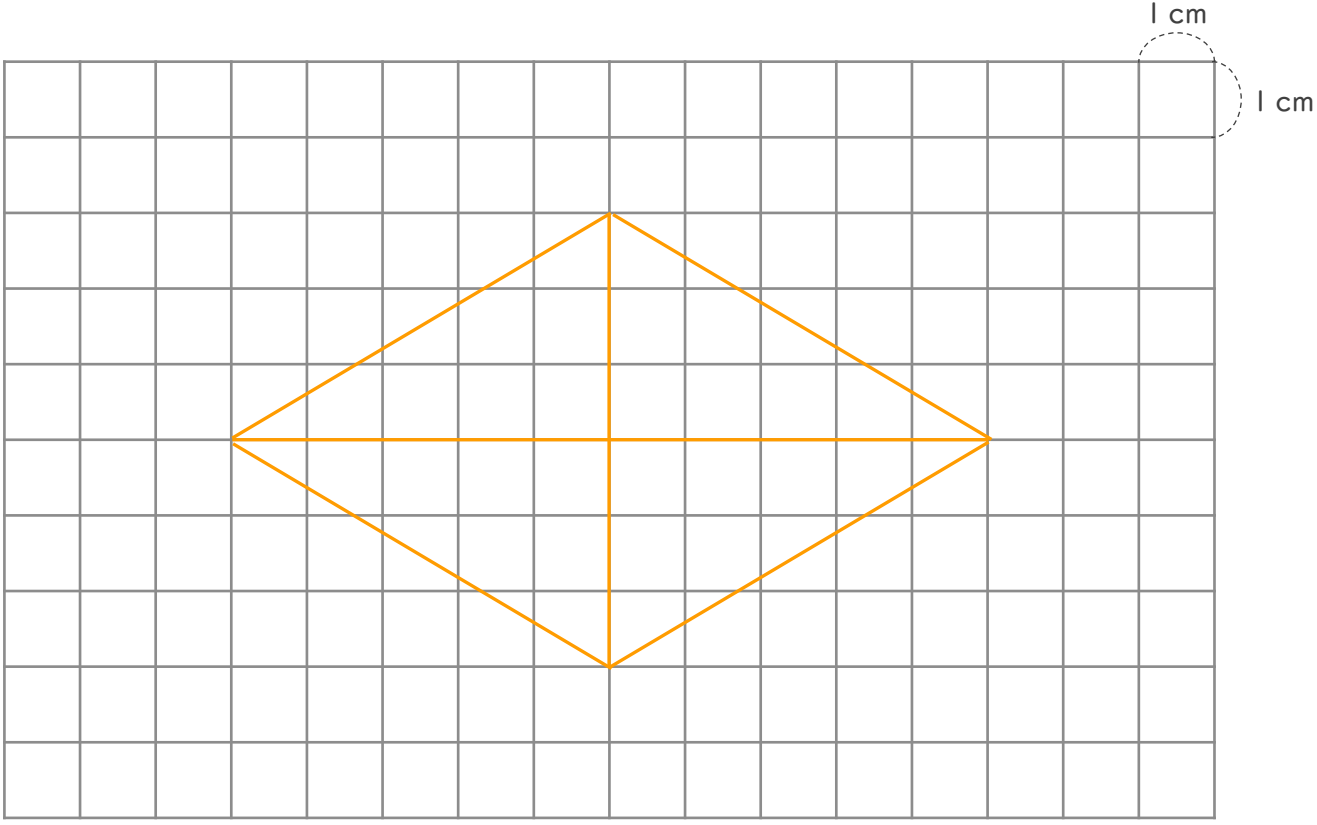

2 対角線の長さが4cmと10cmのひし形をかきましょう。

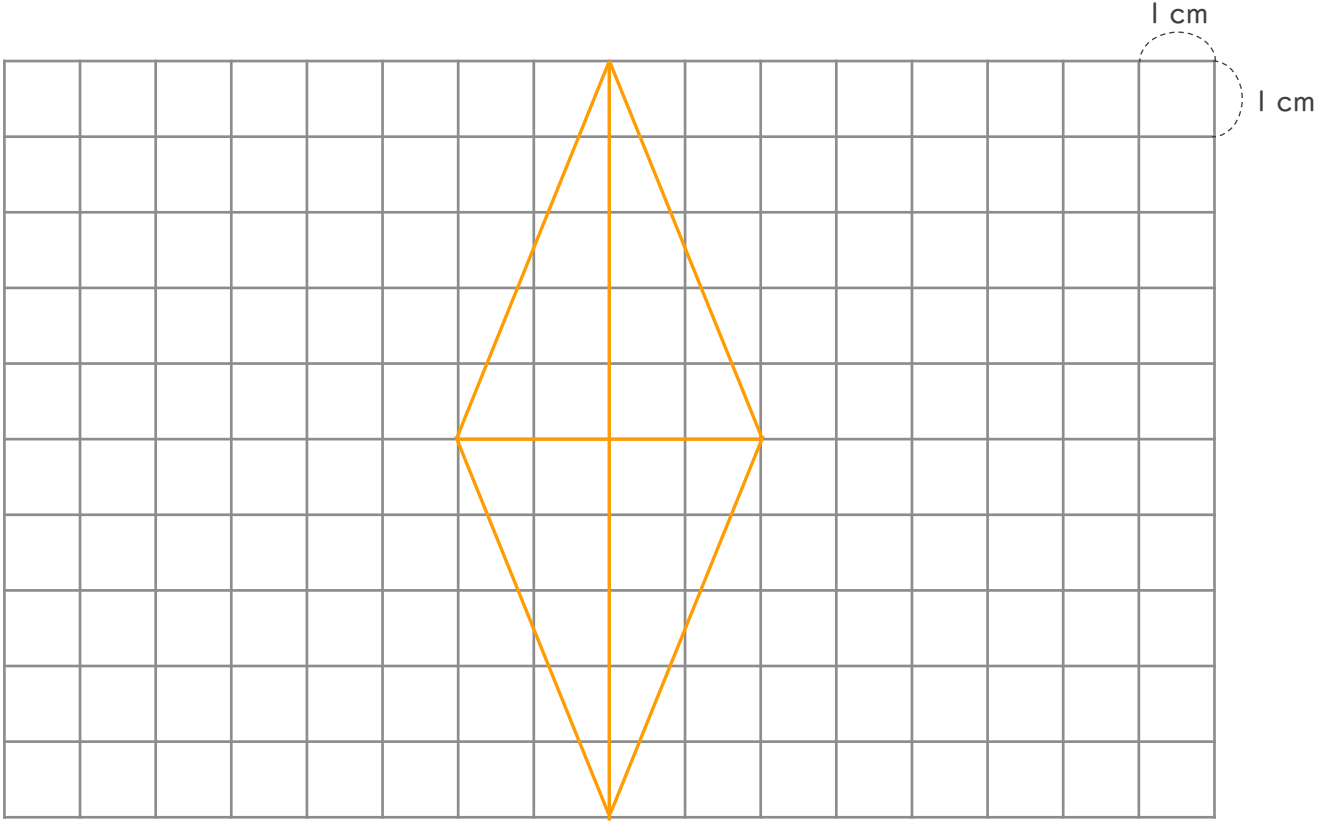

すらすらぷりんと