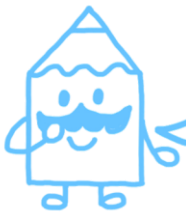

垂直，平行と四角形 17

◎マス目を使って ひし形をかく

6

日にち：　　月　　日

名まえ

1 対角線の長さが６cmと８cmのひし形をかきましょう。

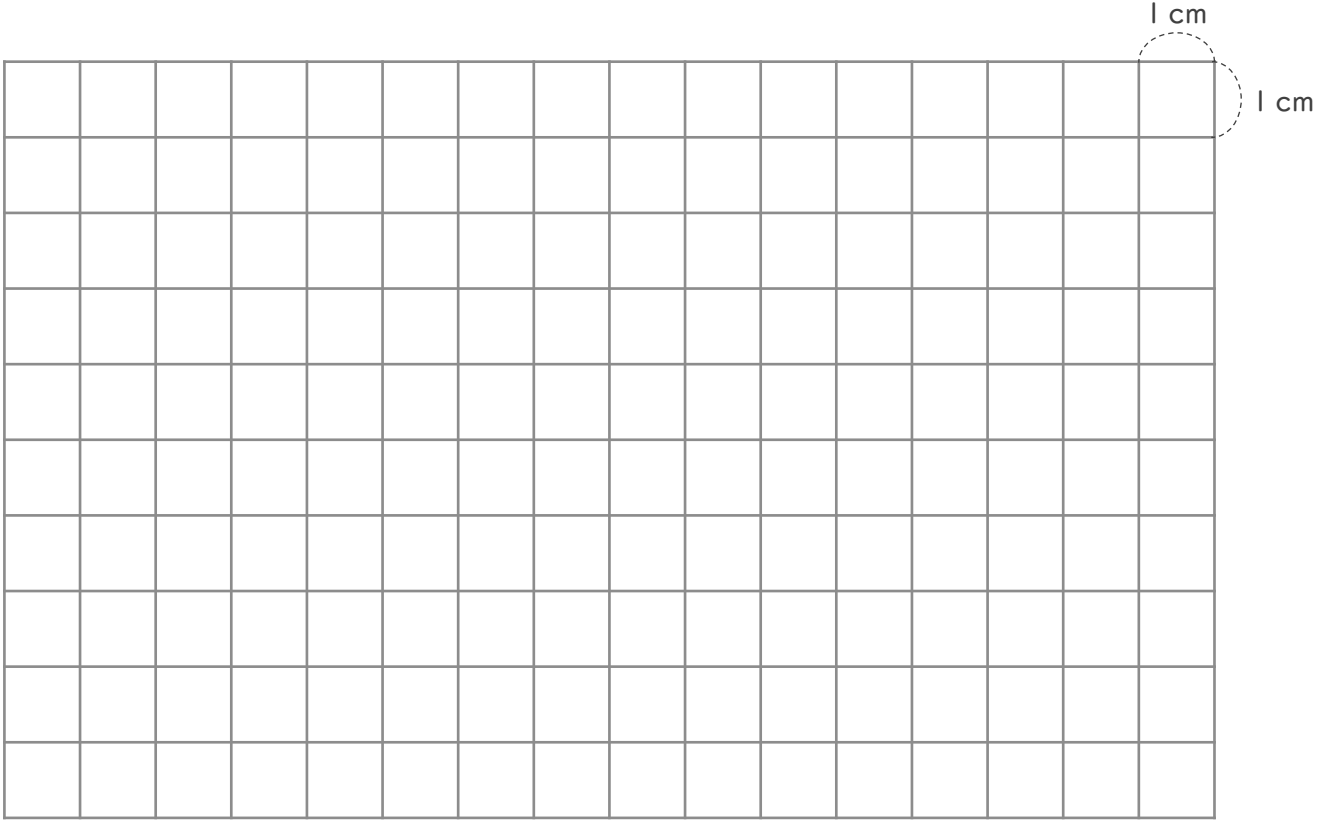

2 対角線の長さが８cmと４cmのひし形をかきましょう。

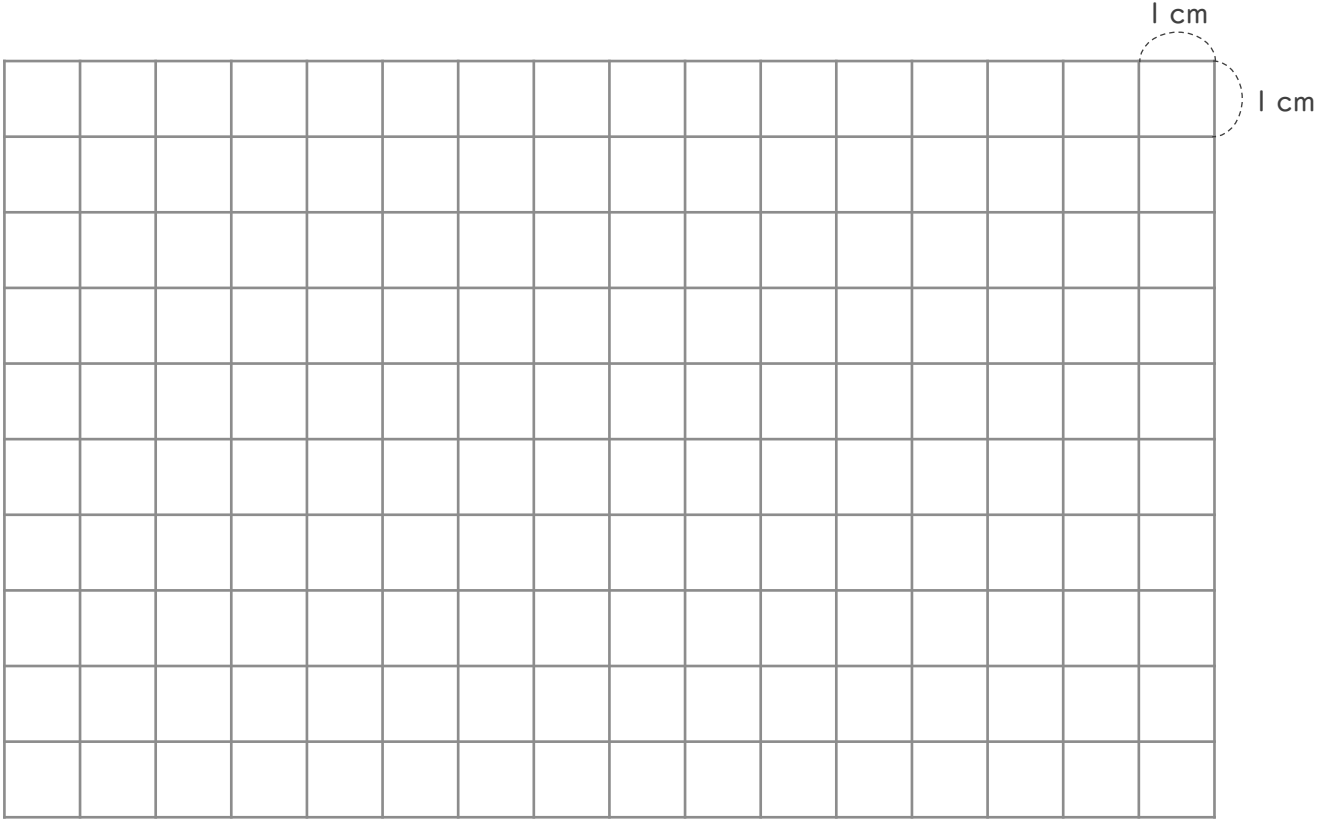

すらすらぷりんと

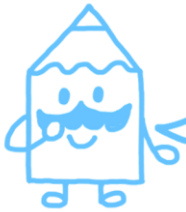

垂直，平行と四角形 17

◎マス目を使って ひし形をかく

6

日にち：　　月　　日

名まえ

1 対角線の長さが６cmと８cmのひし形をかきましょう。

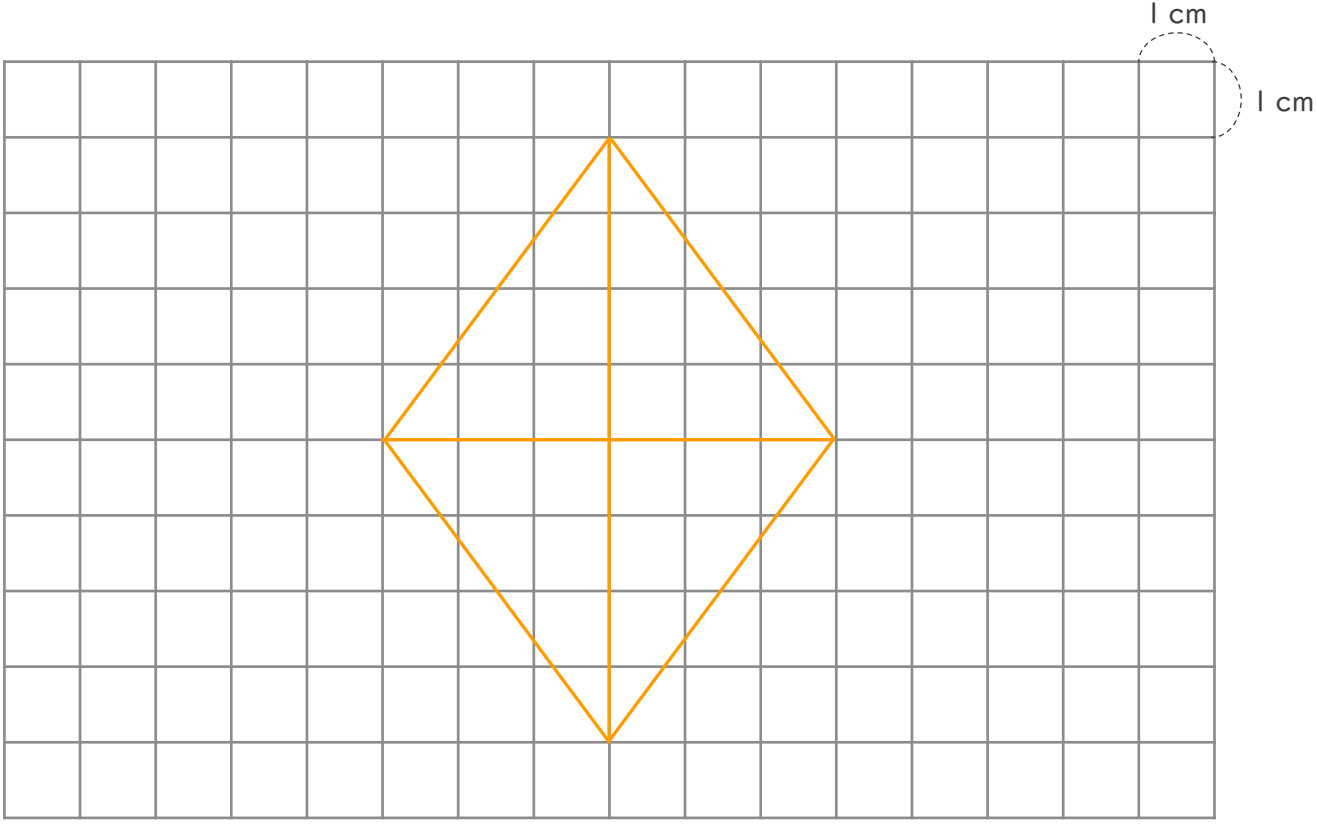

2 対角線の長さが８cmと４cmのひし形をかきましょう。

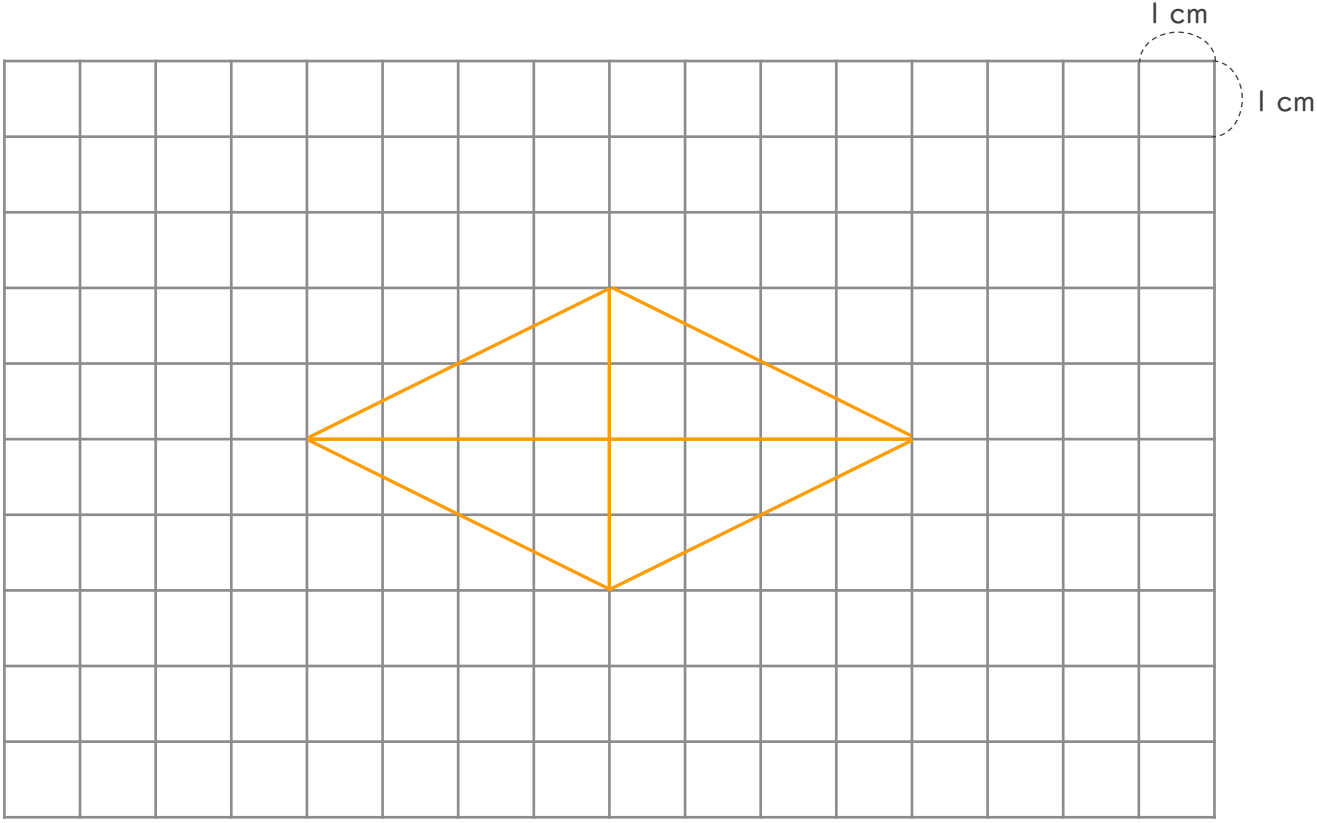

すらすらぷりんと