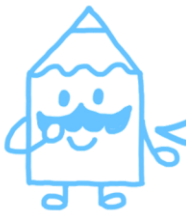

垂直，平行と四角形 17

◎マス目を使って ひし形をかく

7

日にち：　　月　　日

名まえ

1 対角線の長さが４cmと２cmのひし形をかきましょう。

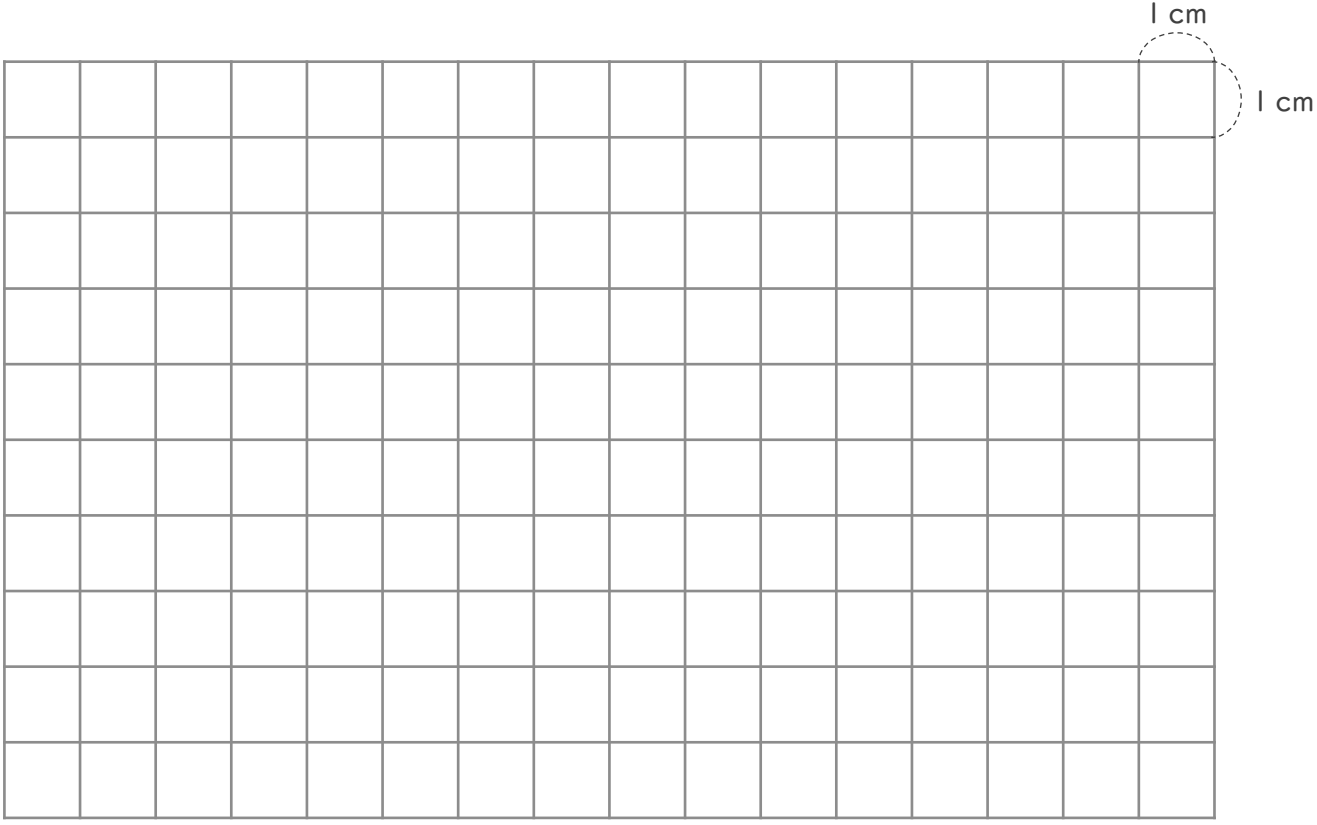

2 対角線の長さが12cmと４cmのひし形をかきましょう。

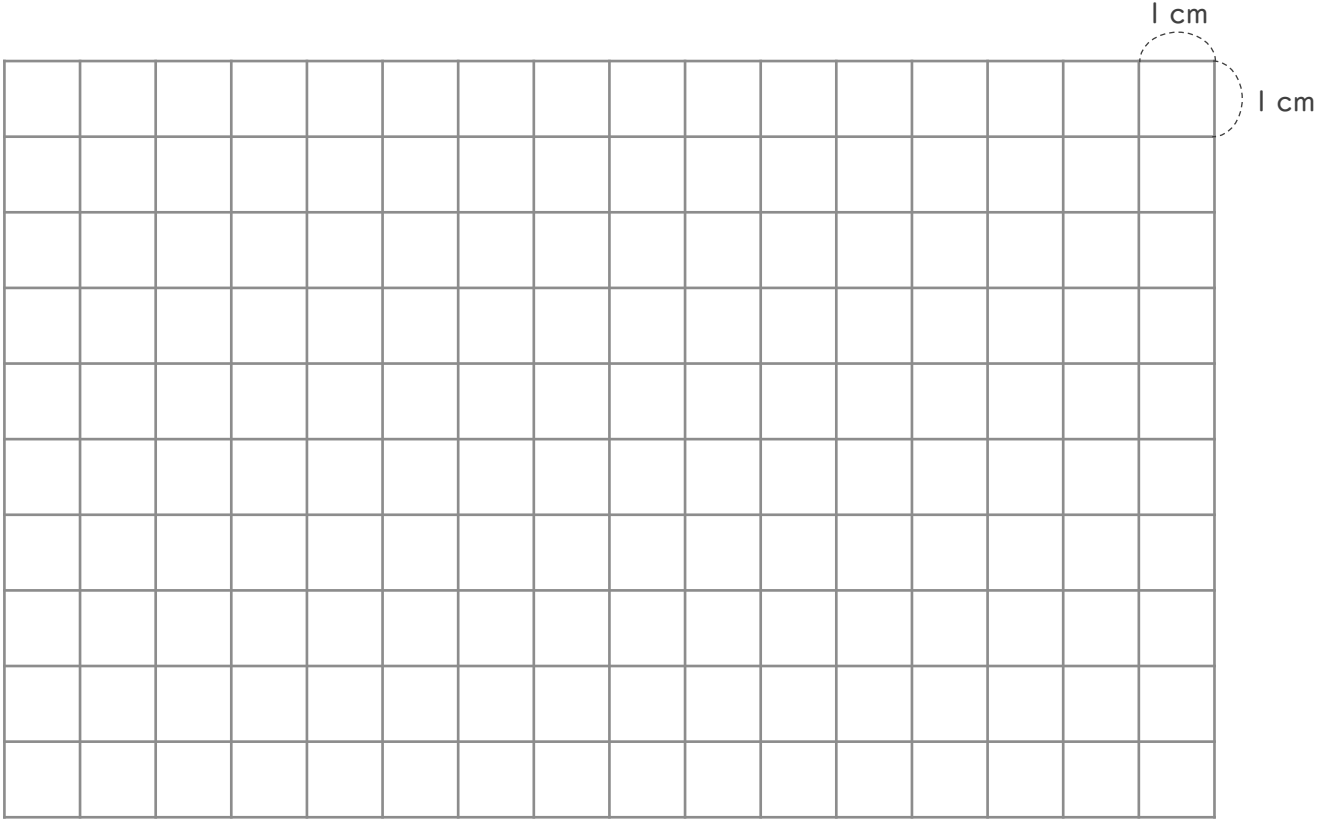

すらすらぷりんと

垂直，平行と四角形 17

◎マス目を使って ひし形をかく

7

日にち：　　月　　日

名まえ

1 対角線の長さが４cmと２cmのひし形をかきましょう。

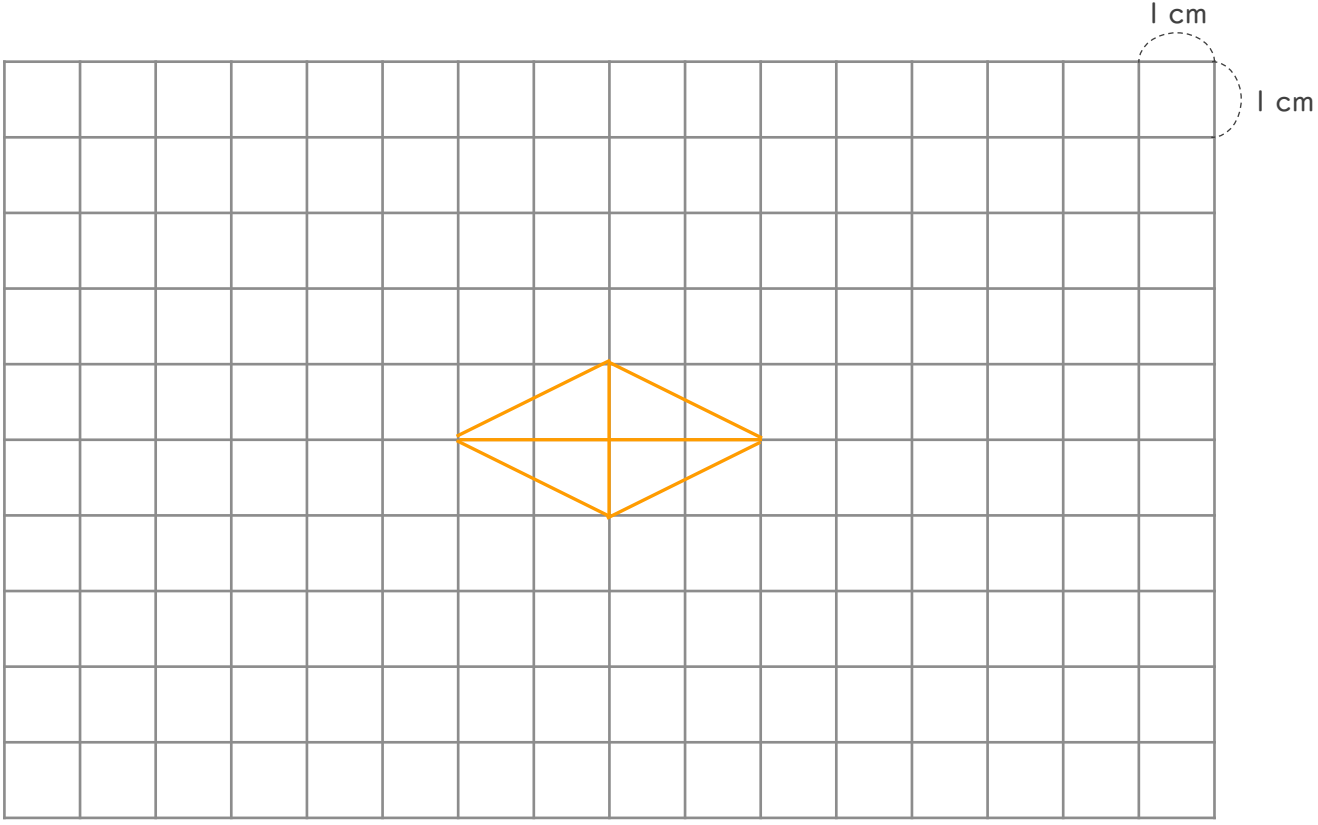

2 対角線の長さが12cmと４cmのひし形をかきましょう。

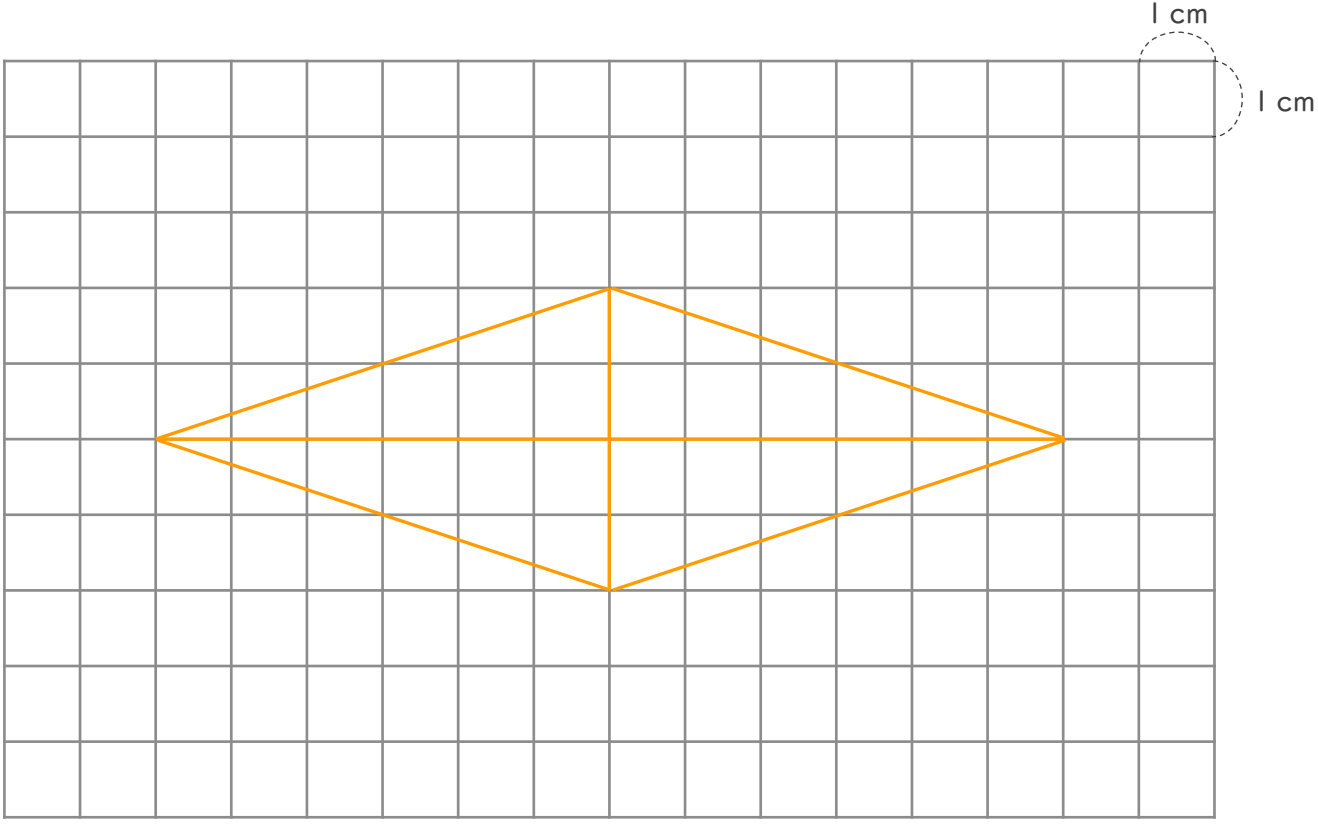

すらすらぷりんと