垂直，平行と四角形４ ⑨

◎ 垂直な直線をひく

日にち：　　月　　日

名まえ

・ ２まいの三角じょうぎを使って、次の点を通り、直線に垂直な直線をひきましょう。

①

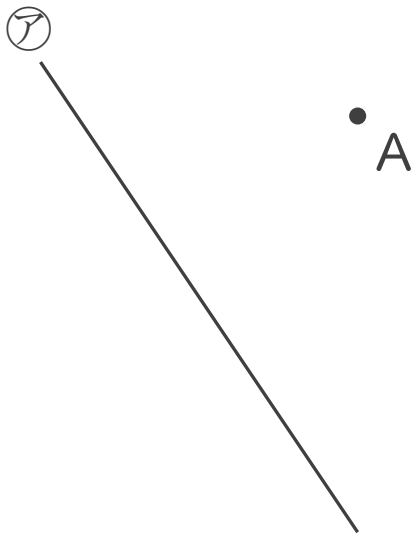

②

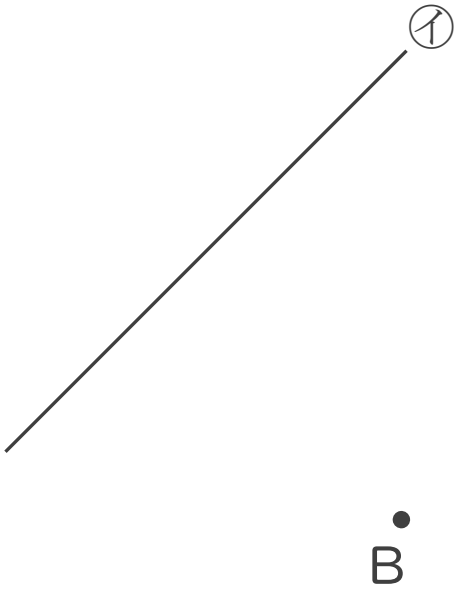

③

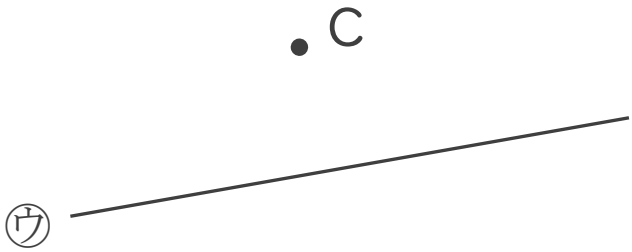

④

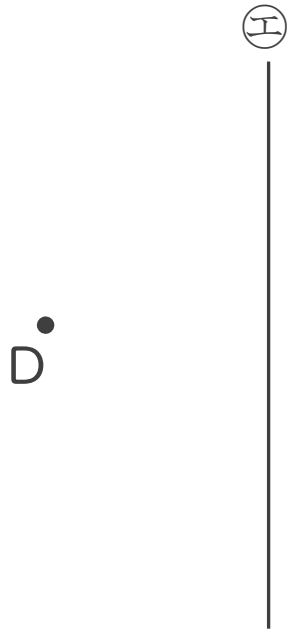

すらすらぷりんと

垂直，平行と四角形４ ⑨

◎ 垂直な直線をひく

日にち：　　月　　日

名まえ

・ ２まいの三角じょうぎを使って、次の点を通り、直線に垂直な直線をひきましょう。

①

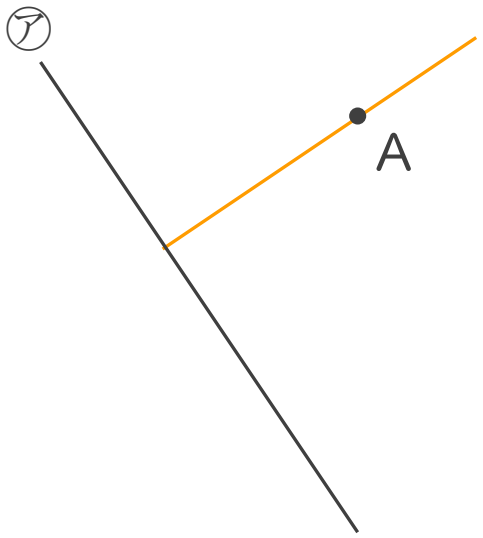

②

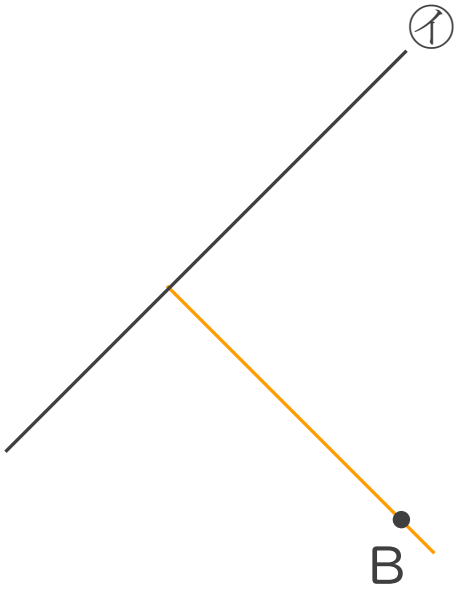

③

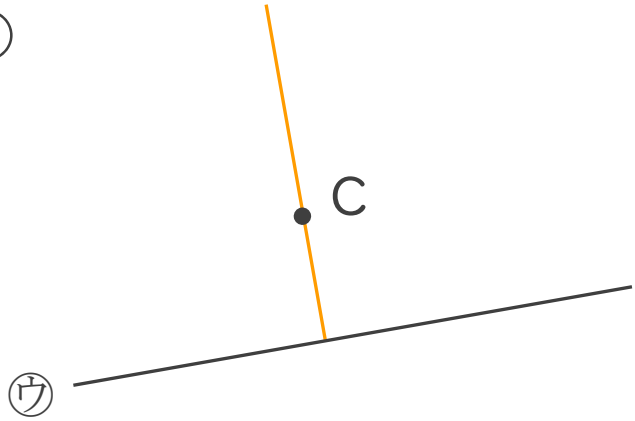

④

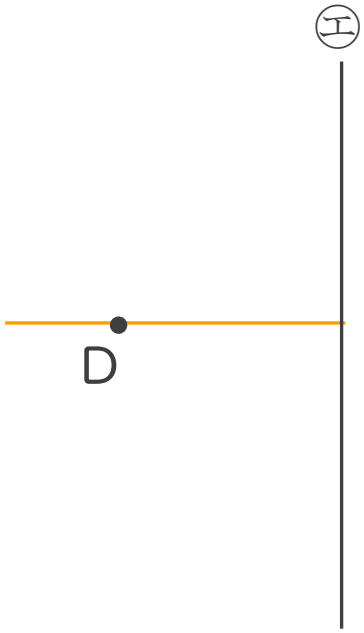

すらすらぷりんと