合同な図形５

◎ 合同な三角形の作図
（１組の辺とその両端の角）

１

日にち：　　月　　日

名まえ

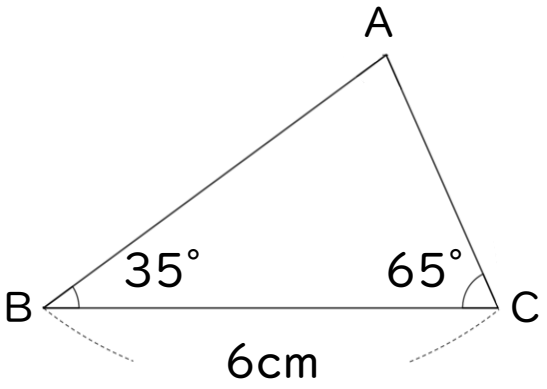

・次の三角形ABCと合同な三角形をかきなさい。(うすい字はなぞろう)

①

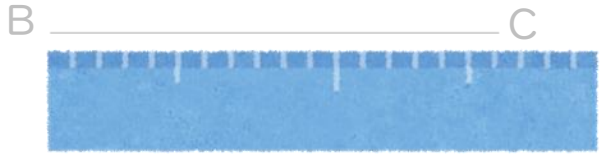

6cmの辺を引く。

②

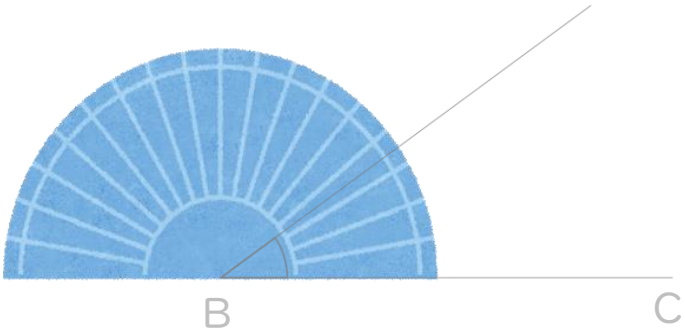

分度器を使って35°はかる。

③

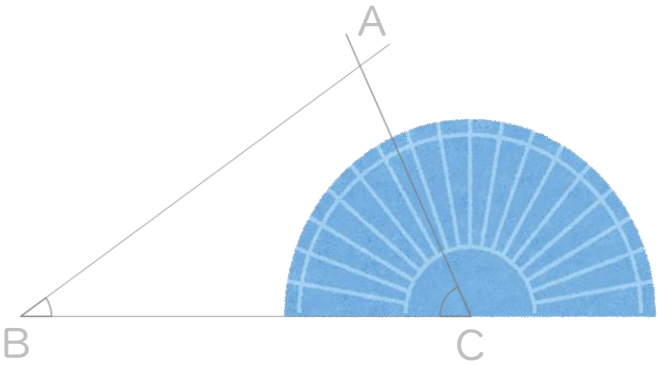

分度器を使って65°はかる。

① 例題

すらすらぷりんと

合同な図形 5

◎ 合同な三角形の作図
（１組の辺とその両端の角）

2

日にち：　　月　　日

名まえ

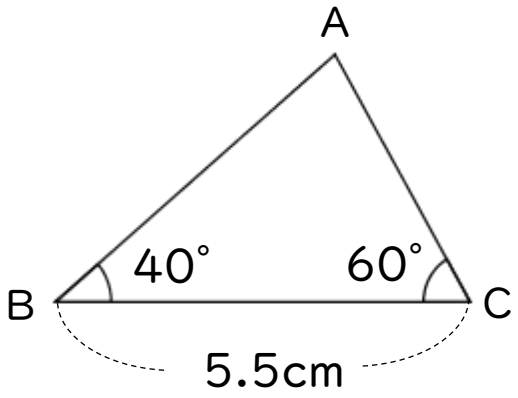

・次の三角形ABCと合同な三角形をかきなさい。(うすい字はなぞろう)

①

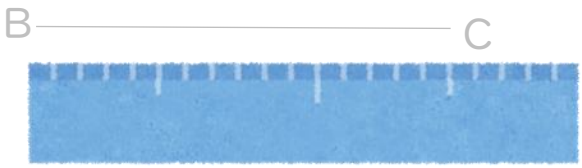

5.5cmの辺を引く。

②

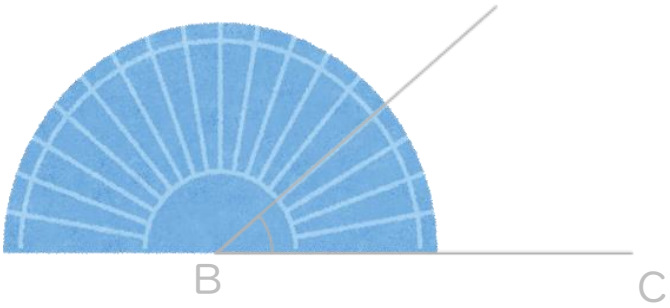

分度器を使って40°はかる。

③

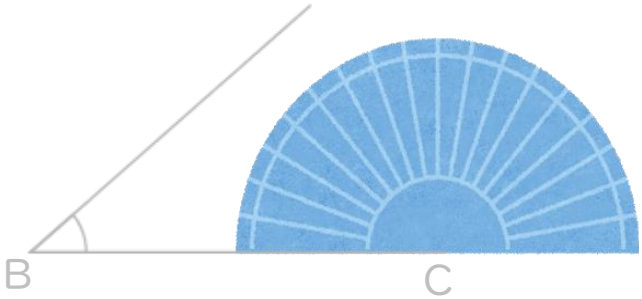

分度器を使って60°はかる。

すらすらぷりんと

合同な図形 5

◎ 合同な三角形の作図
（１組の辺とその両端の角）

3

日にち：　　月　　日

名まえ

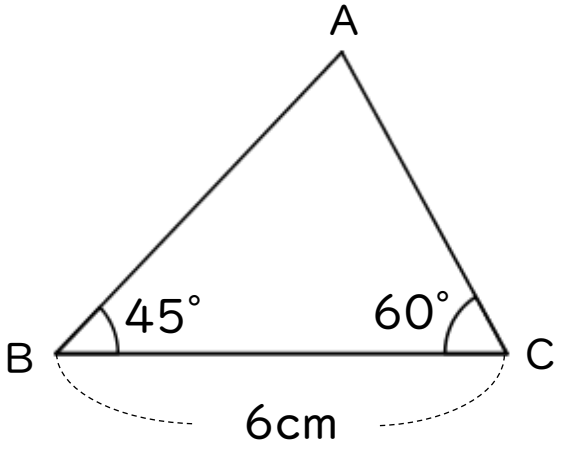

・次の三角形ABCと合同な三角形をかきなさい。(うすい字はなぞろう)

①

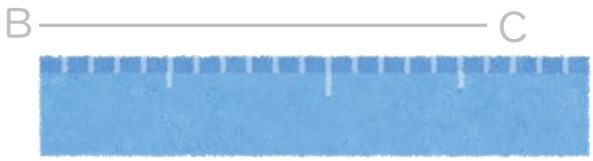

6cmの辺を引く。

②

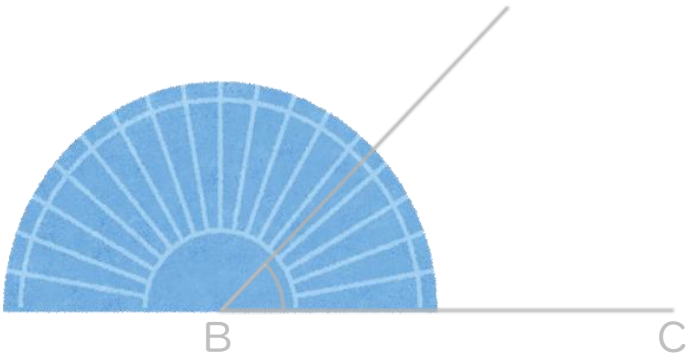

分度器を使って45°はかる。

③

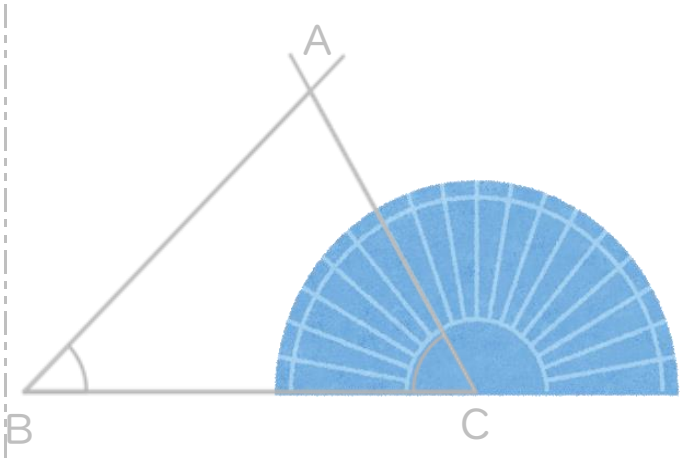

分度器を使って60°はかる。

すらすらぷりんと

合同な図形 5

◎ 合同な三角形の作図
（１組の辺とその両端の角）

4

日にち：　　月　　日

名まえ

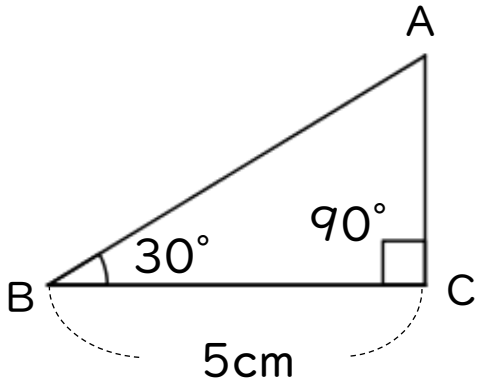

・次の三角形ABCと合同な三角形をかきなさい。

①

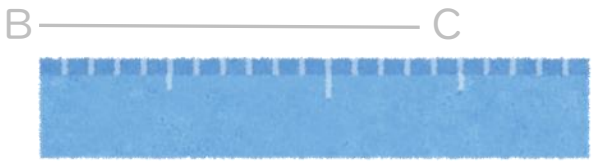

5cmの辺を引く。

②

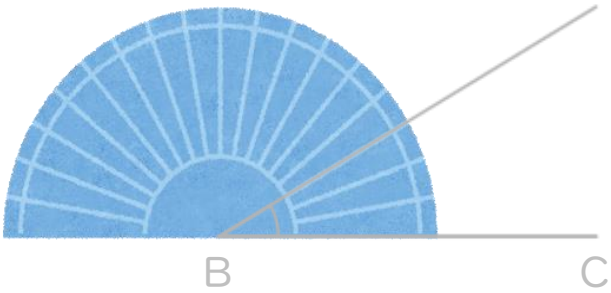

分度器を使って30°はかる。

③

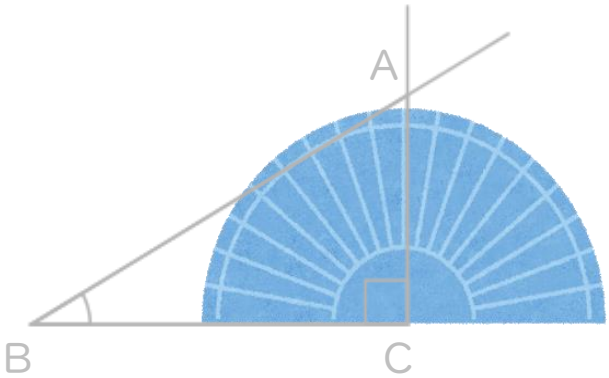

分度器を使って90°はかる。

すらすらぷりんと

合同な図形 5

◎ 合同な三角形の作図
（1組の辺とその両端の角）

5

日にち：　　月　　日

名まえ

1　次の三角形ABCと合同な三角形をかきなさい。

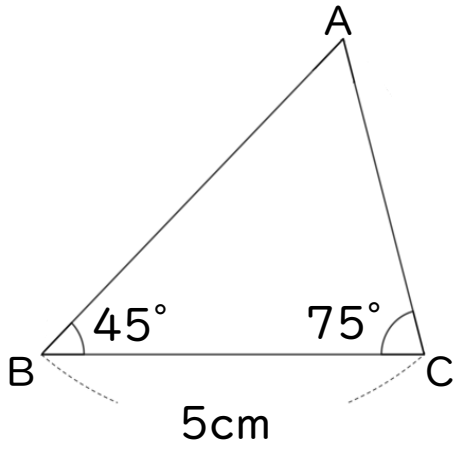

2　下の図のような三角形を、図にかかれている長さに直してかきましょう。(うすい字はなぞろう)

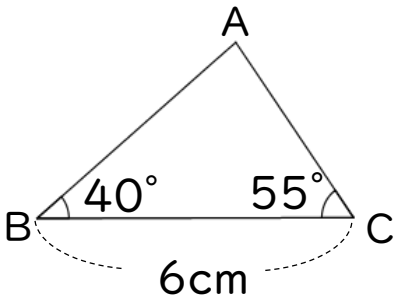

すらすらぷりんと

合同な図形 5

◎ 合同な三角形の作図
（１組の辺とその両端の角）

6

日にち：　　月　　日

名まえ

1　次の三角形ABCと合同な三角形をかきなさい。

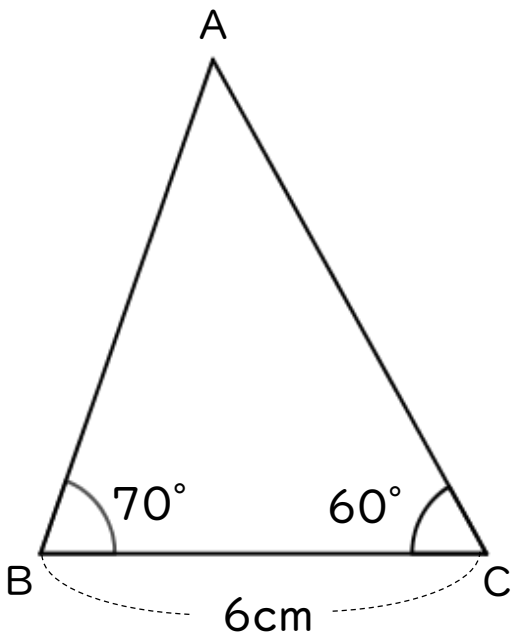

2　下の図のような三角形を、図にかかれている長さに直してかきましょう。

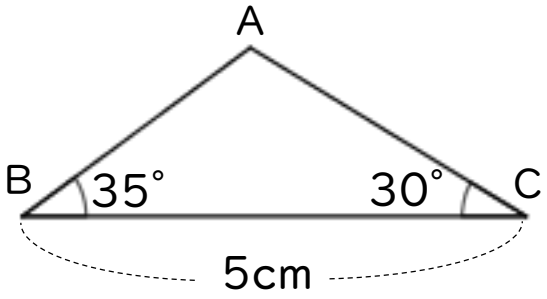

すらすらぷりんと

合同な図形 5

◎ 合同な三角形の作図
（１組の辺とその両端の角）

7

日にち：　　月　　日

名まえ

1　次の三角形ABCと合同な三角形をかきなさい。

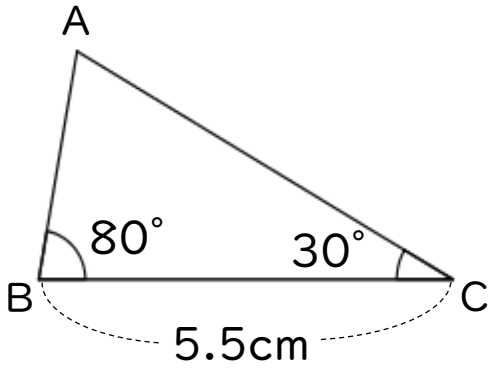

2　下の図のような三角形を、図にかかれている長さに直してかきましょう。

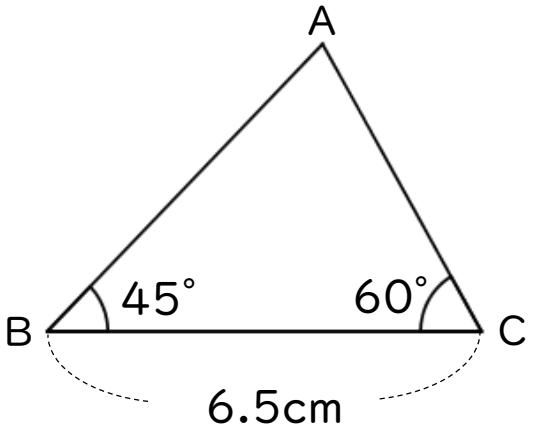

すらすらぷりんと

合同な図形 5

◎ 合同な三角形の作図
（１組の辺とその両端の角）

8

日にち：　　月　　日

名まえ

1　次の三角形ABCと合同な三角形をかきなさい。

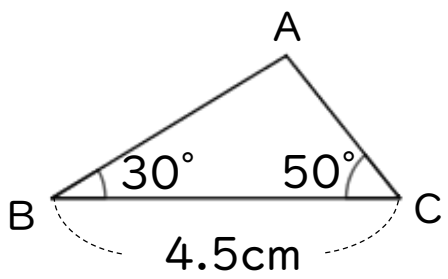

2　下の図のような三角形を、図にかかれている長さに直してかきましょう。

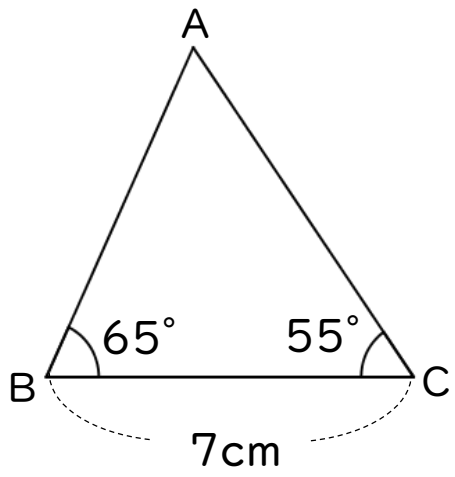

すらすらぷりんと

合同な図形 5

◎ 合同な三角形の作図
（1組の辺とその両端の角）

9

日にち：　　月　　日

名まえ

1　次の三角形ABCと合同な三角形をかきなさい。

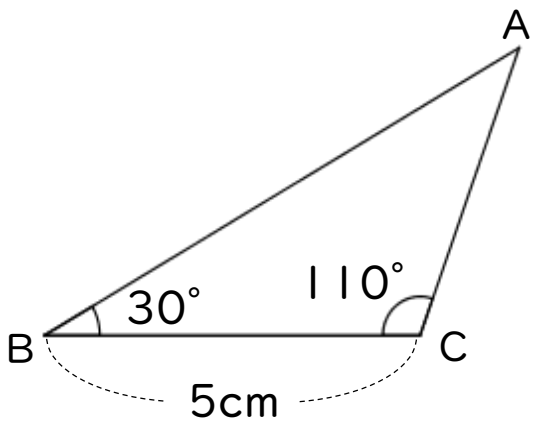

2　下の図のような三角形を、図にかかれている長さに直してかきましょう。

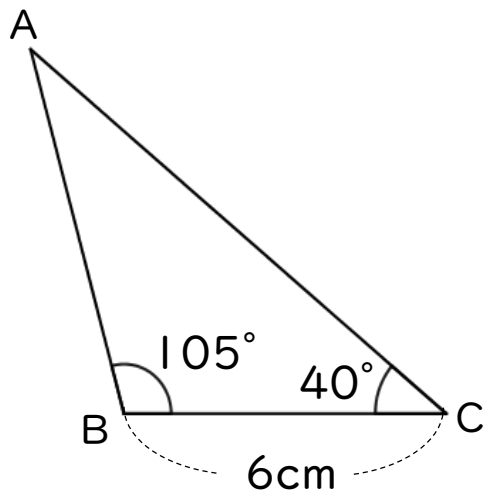

すらすらぷりんと

合同な図形５

◎ 合同な三角形の作図
（１組の辺とその両端の角）

10

日にち：　　月　　日

名まえ

・下の図のような三角形を、図にかかれている長さに直してかきましょう。

①

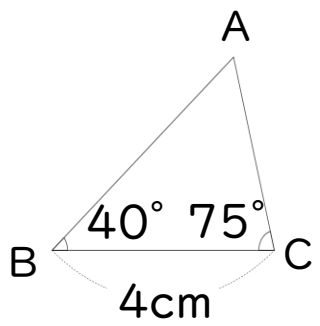

②

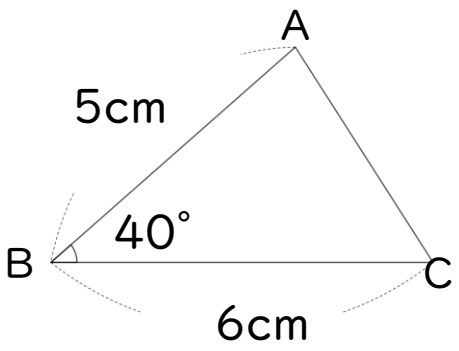

すらすらぷりんと

合同な図形 5

◎ 合同な三角形の作図
（１組の辺とその両端の角）

日にち：　　月　　日

名まえ

・下の図のような三角形を、図にかかれている長さに直してかきましょう。

①

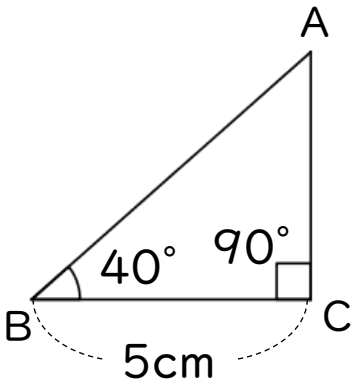

②

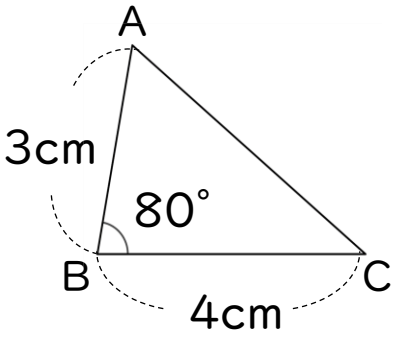

すらすらぷりんと

合同な図形５

◎ 合同な三角形の作図
（１組の辺とその両端の角）

12

日にち：　　月　　日

名まえ

・下の図のような三角形を、図にかかれている長さに直してかきましょう。

①

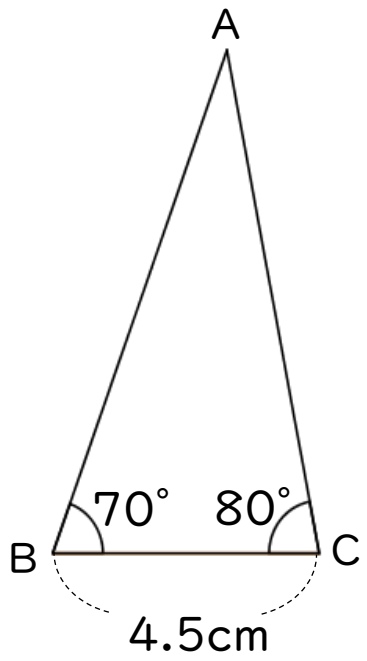

②

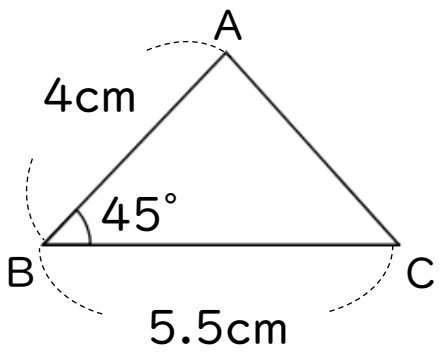

すらすらぷりんと

合同な図形５

◎ 合同な三角形の作図
（１組の辺とその両端の角）

13

日にち：　　月　　日

名まえ

・下の図のような三角形を、図にかかれている長さに直してかきましょう。

①

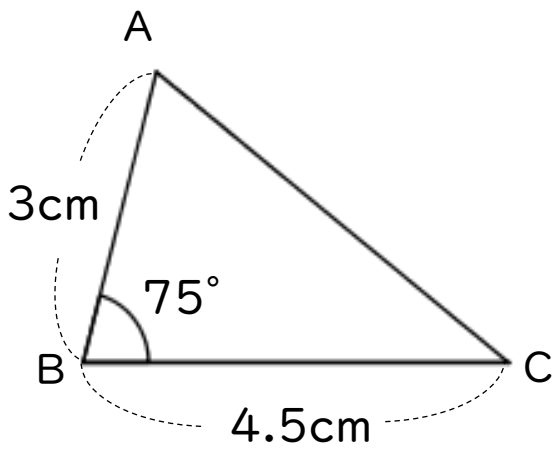

②

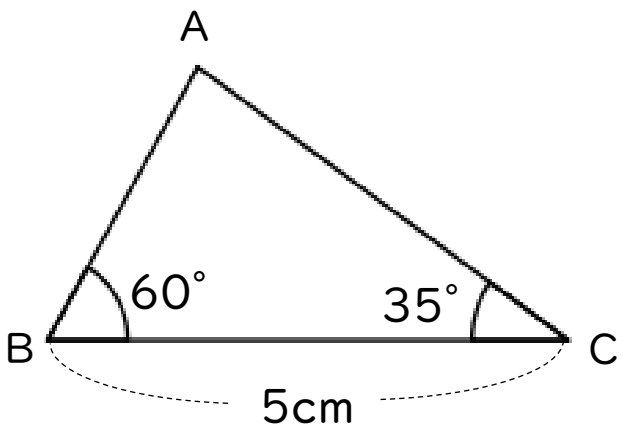

すらすらぷりんと

合同な図形５

◎ 合同な三角形の作図
（１組の辺とその両端の角）

14

日にち：　　月　　日

名まえ

・下の図のような三角形を、図にかかれている長さに直してかきましょう。

①

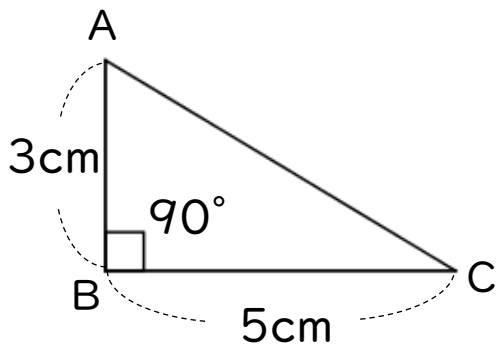

②

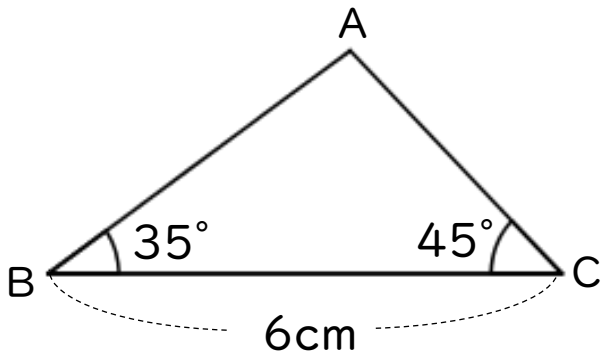

すらすらぷりんと

合同な図形 5

◎ 合同な三角形の作図
（１組の辺とその両端の角）

15

目指せ50点！　　てん

名まえ

・下の図のような三角形を、図にかかれている長さに直してかきましょう。(各50点)

①

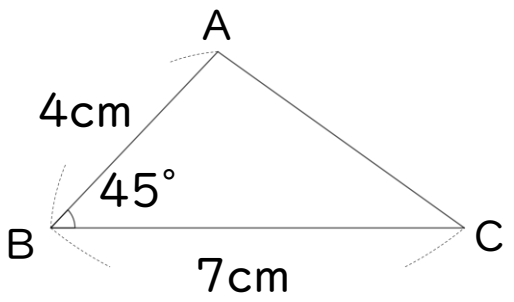

②

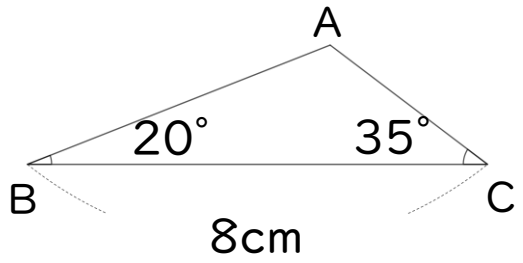

すらすらぷりんと

合同な図形 5

◎ 合同な三角形の作図
（1組の辺とその両端の角）

16

目指せ50点！

てん

名まえ

・下の図のような三角形を、図にかかれている長さに直してかきましょう。(各50点)

①

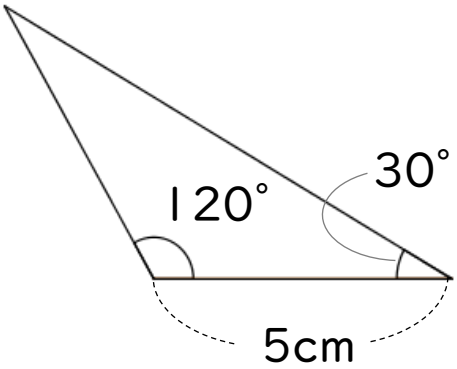

②

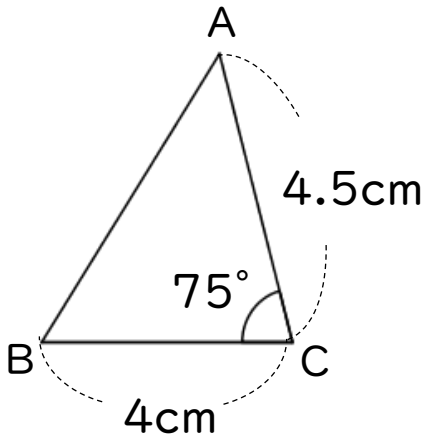

すらすらぷりんと

合同な図形 5

◎ 合同な三角形の作図
（１組の辺とその両端の角）

1

日にち：　　月　　日

名まえ

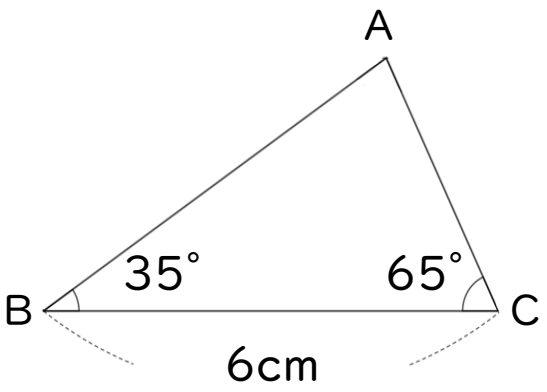

・次の三角形ABCと合同な三角形をかきなさい。(うすい字はなぞろう)

①

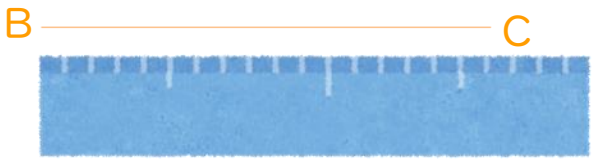

6cmの辺を引く。

②

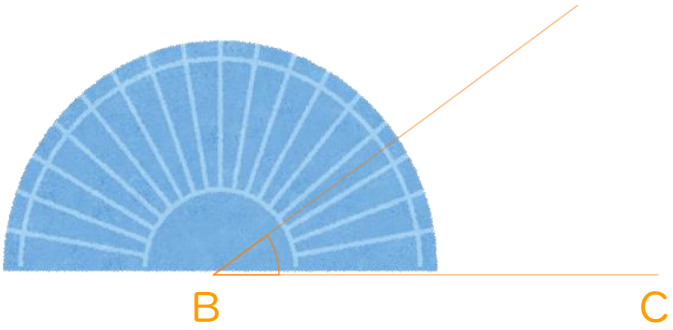

分度器を使って35°はかる。

③

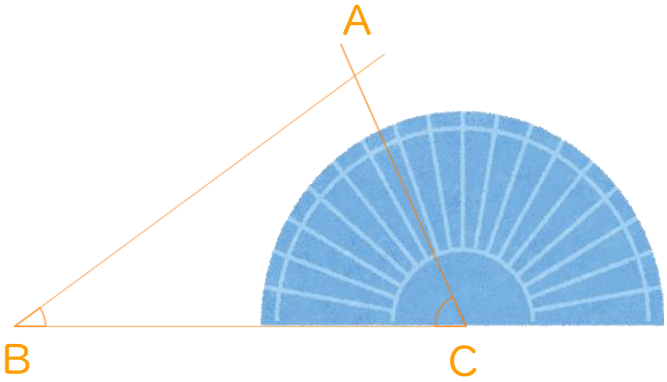

分度器を使って65°はかる。

① 例題 答え

すらすらぷりんと

合同な図形 5

◎ 合同な三角形の作図
（１組の辺とその両端の角）

2

日にち：　　月　　日

名まえ

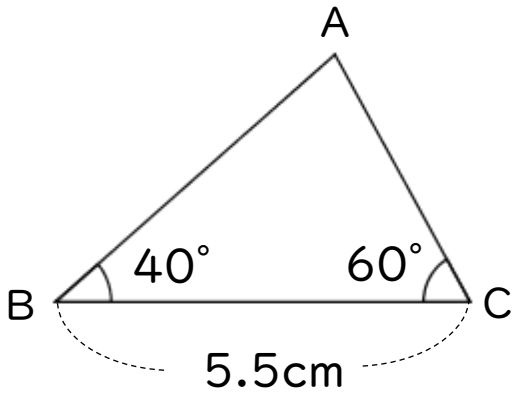

・次の三角形ABCと合同な三角形をかきなさい。(うすい字はなぞろう)

①

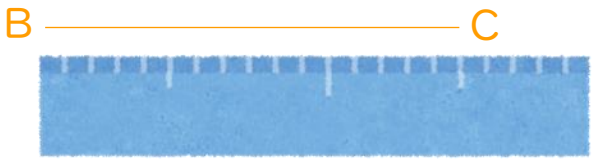

5.5cmの辺を引く。

②

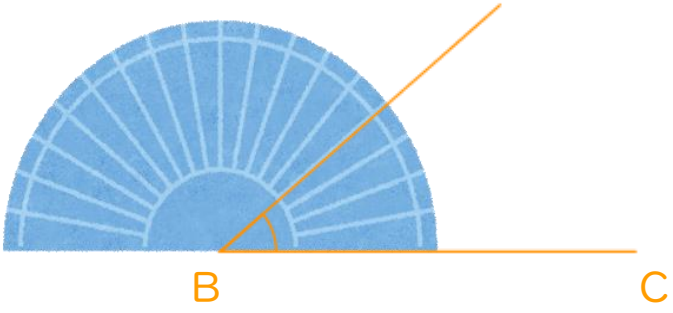

分度器を使って40°はかる。

③

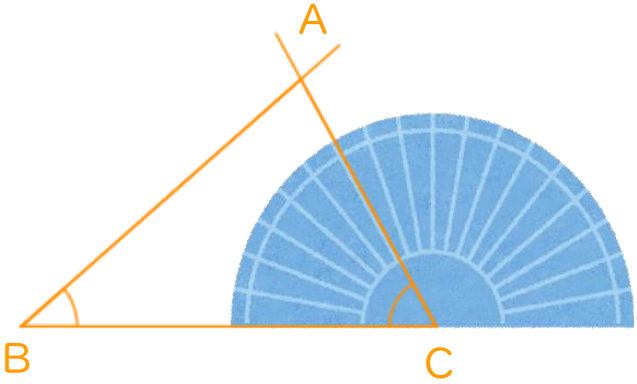

分度器を使って60°はかる。

すらすらぷりんと

合同な図形 5

◎ 合同な三角形の作図
（１組の辺とその両端の角）

3

日にち：　　月　　日

名まえ

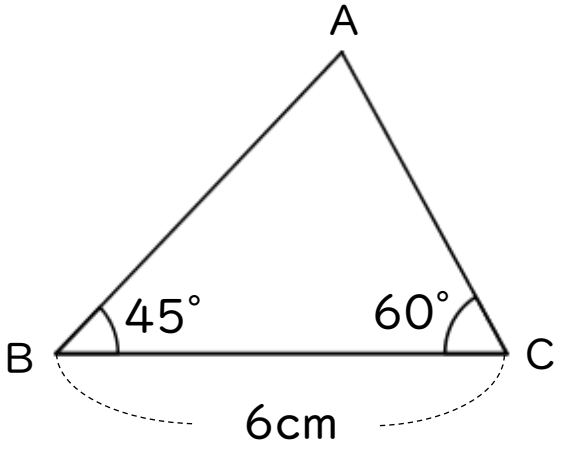

・次の三角形ABCと合同な三角形をかきなさい。(うすい字はなぞろう)

①

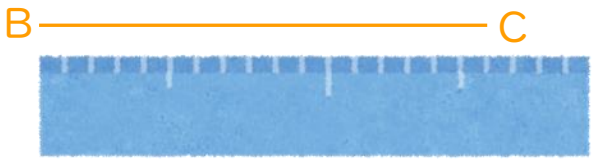

6cmの辺を引く。

②

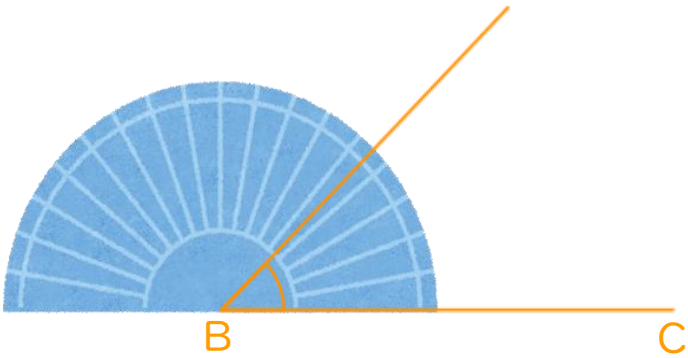

分度器を使って45°はかる。

③

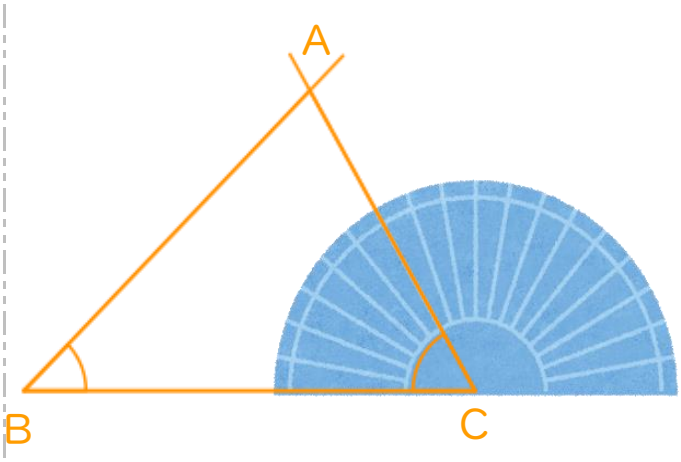

分度器を使って60°はかる。

③ 確認 答え

すらすらぷりんと

合同な図形 5

◎ 合同な三角形の作図
（１組の辺とその両端の角）

4

日にち：　　月　　日

名まえ

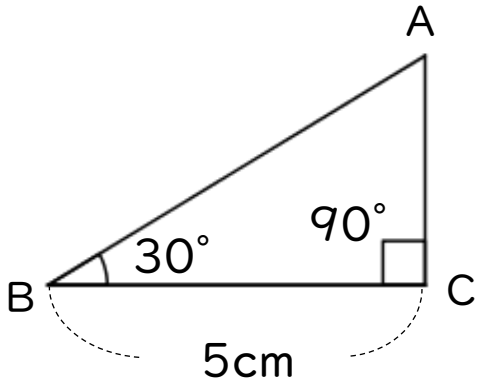

・次の三角形ABCと合同な三角形をかきなさい。

①

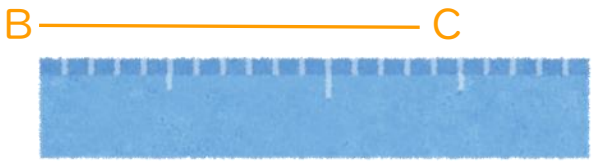

5cmの辺を引く。

②

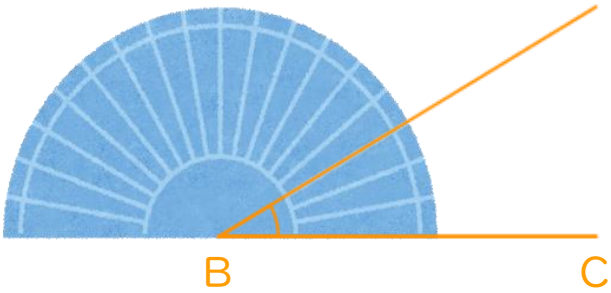

分度器を使って30°はかる。

③

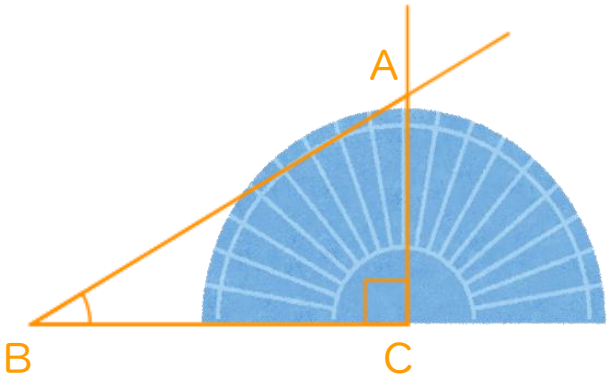

分度器を使って90°はかる。

すらすらぷりんと

合同な図形 5

◎ 合同な三角形の作図
（1組の辺とその両端の角）

5

日にち：　　月　　日

名まえ

1　次の三角形ABCと合同な三角形をかきなさい。

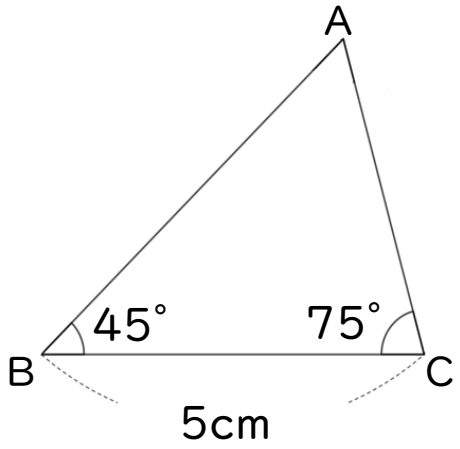

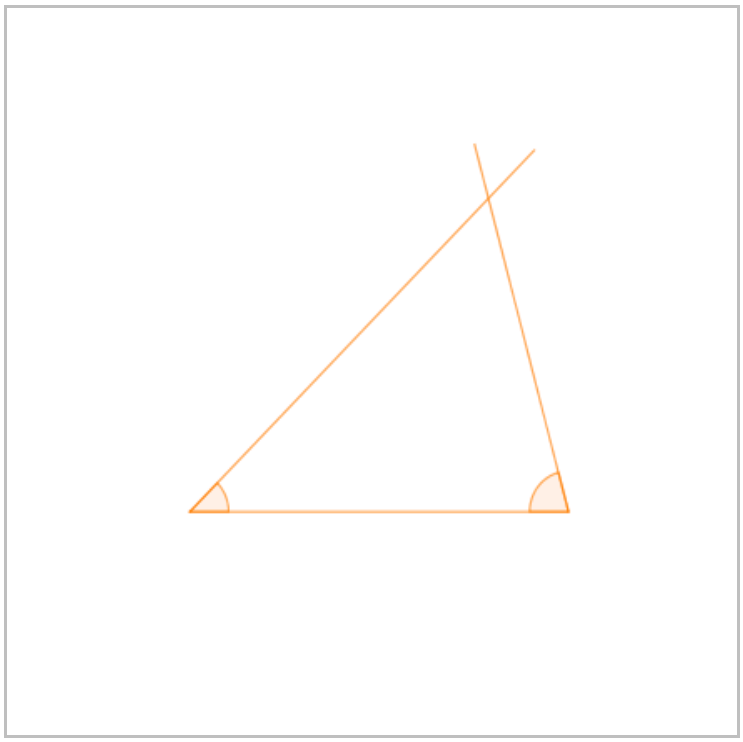

2　下の図のような三角形を、図にかかれている長さに直してかきましょう。(うすい字はなぞろう)

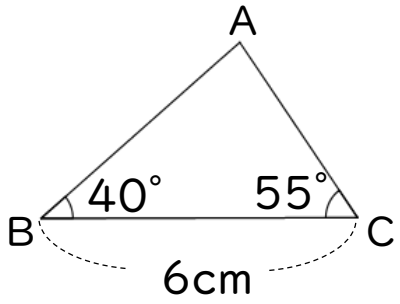

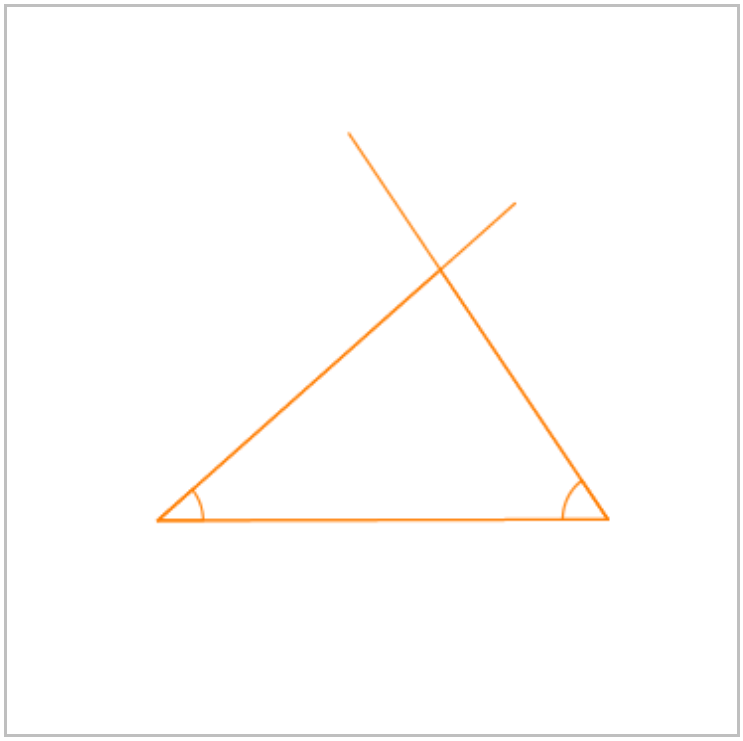

すらすらぷりんと

合同な図形 5

◎ 合同な三角形の作図
（１組の辺とその両端の角）

6

日にち：　　月　　日

名まえ

1　次の三角形ABCと合同な三角形をかきなさい。

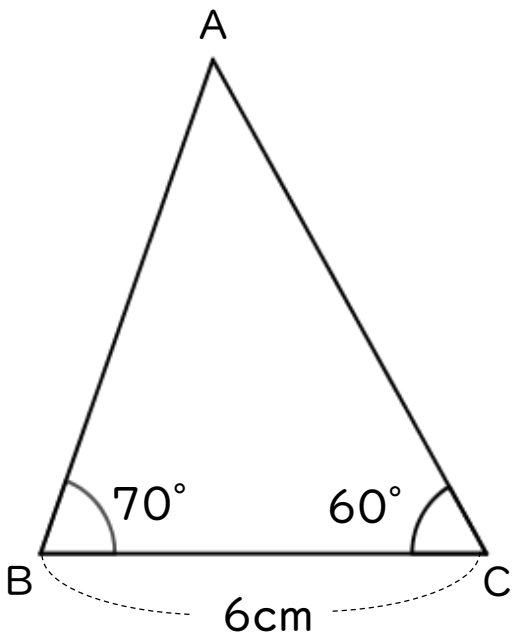

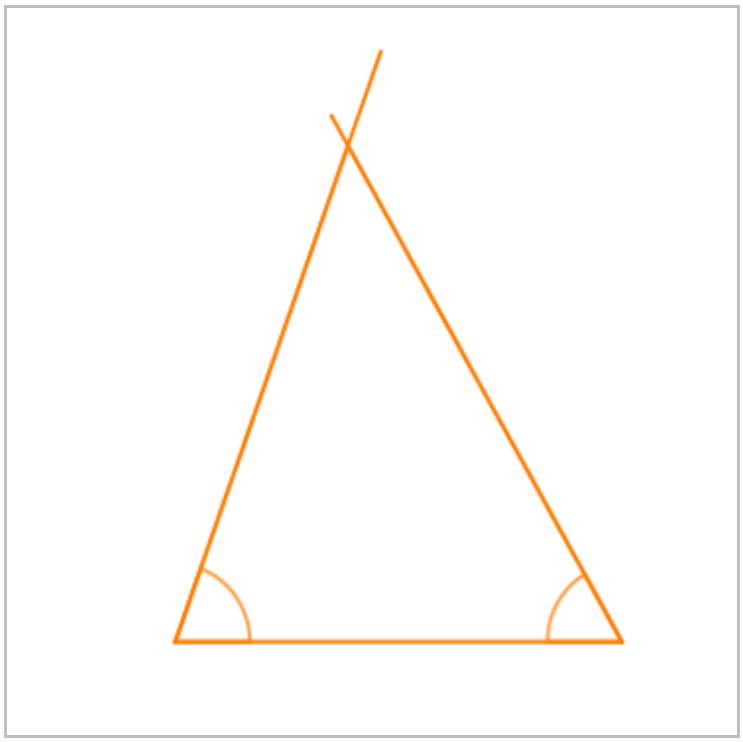

2　下の図のような三角形を、図にかかれている長さに直してかきましょう。

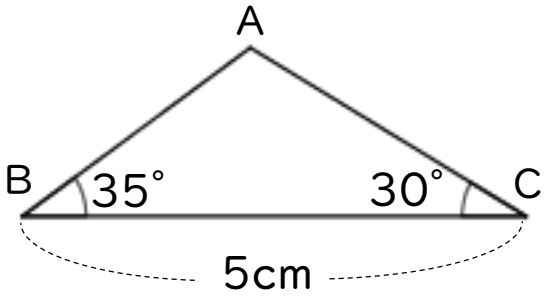

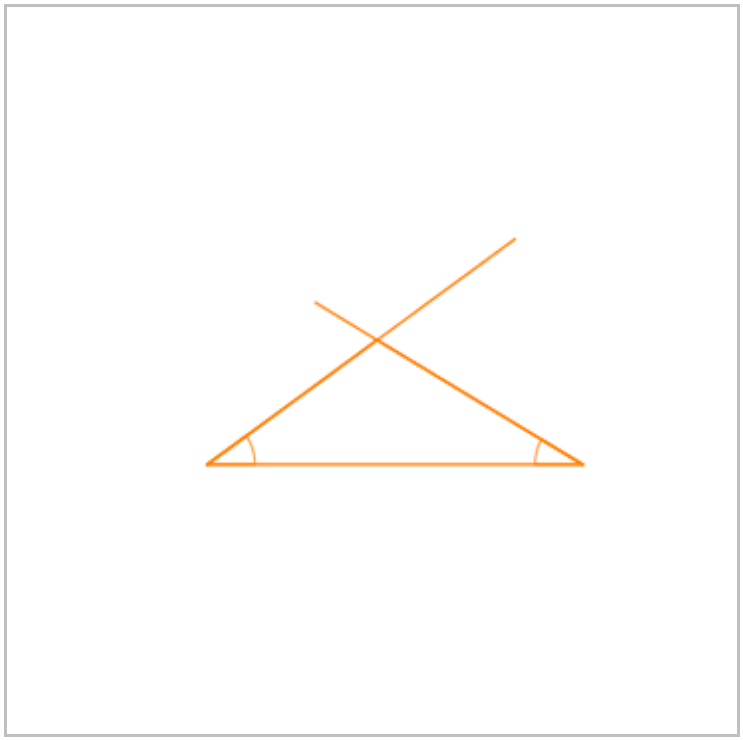

すらすらぷりんと

合同な図形 5

◎ 合同な三角形の作図
（１組の辺とその両端の角）

7

日にち：　　月　　日

名まえ

1　次の三角形ABCと合同な三角形をかきなさい。

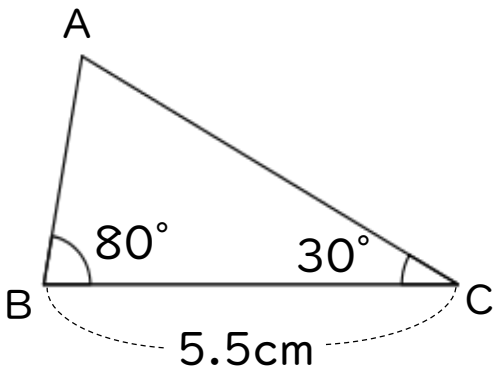

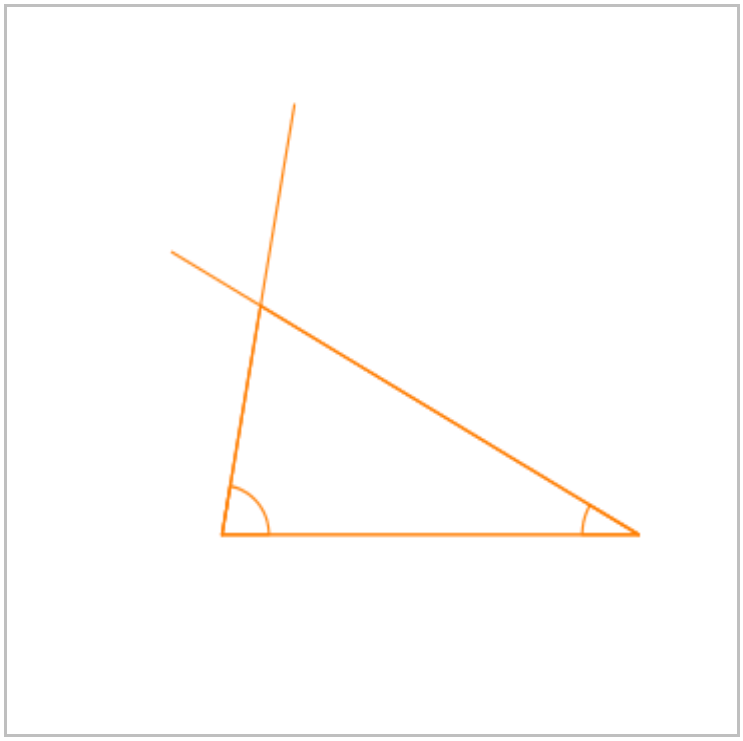

2　下の図のような三角形を、図にかかれている長さに直してかきましょう。

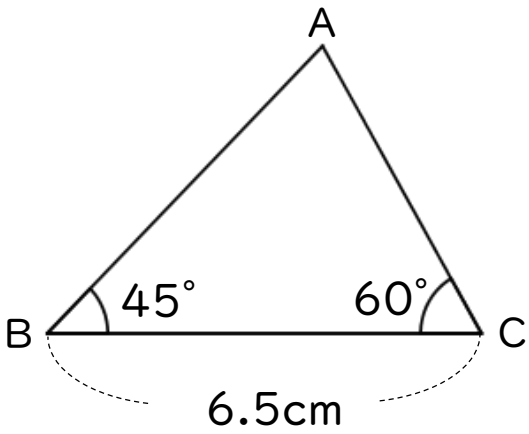

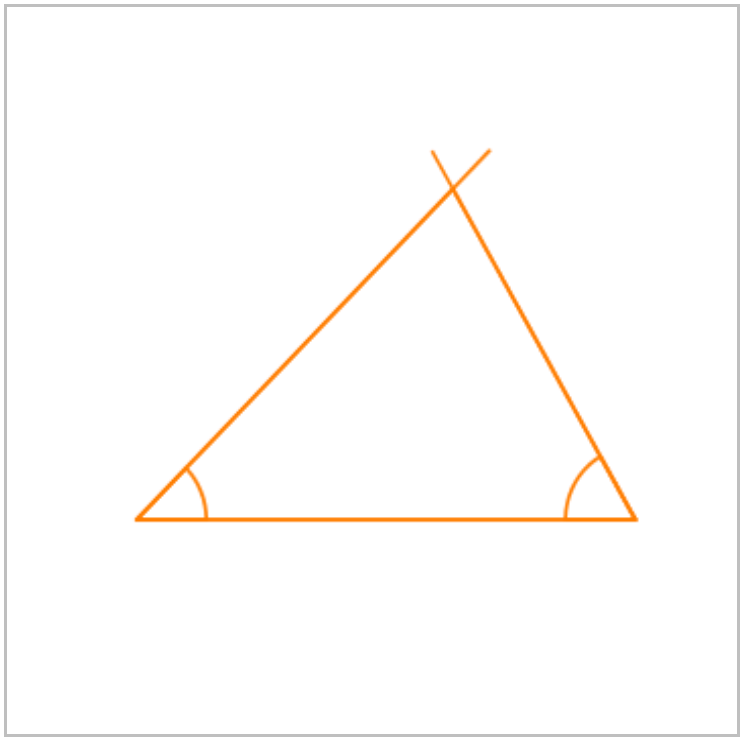

すらすらぷりんと

合同な図形 5

◎ 合同な三角形の作図
（１組の辺とその両端の角）

8

日にち：　　月　　日

名まえ

1　次の三角形ABCと合同な三角形をかきなさい。

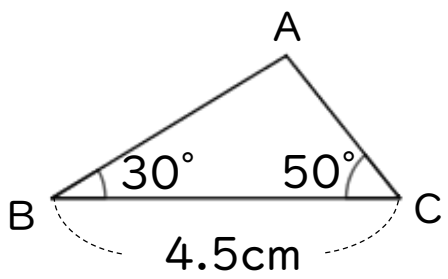

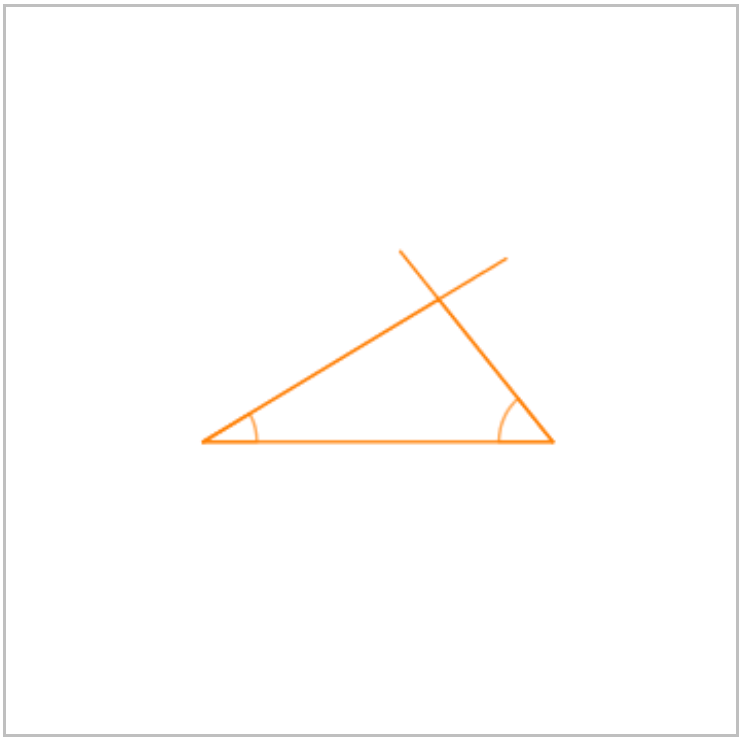

2　下の図のような三角形を、図にかかれている長さに直してかきましょう。

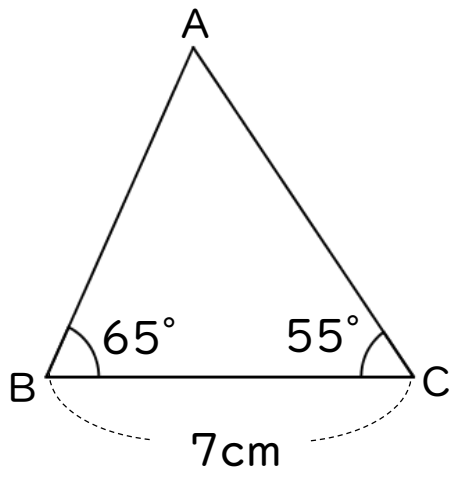

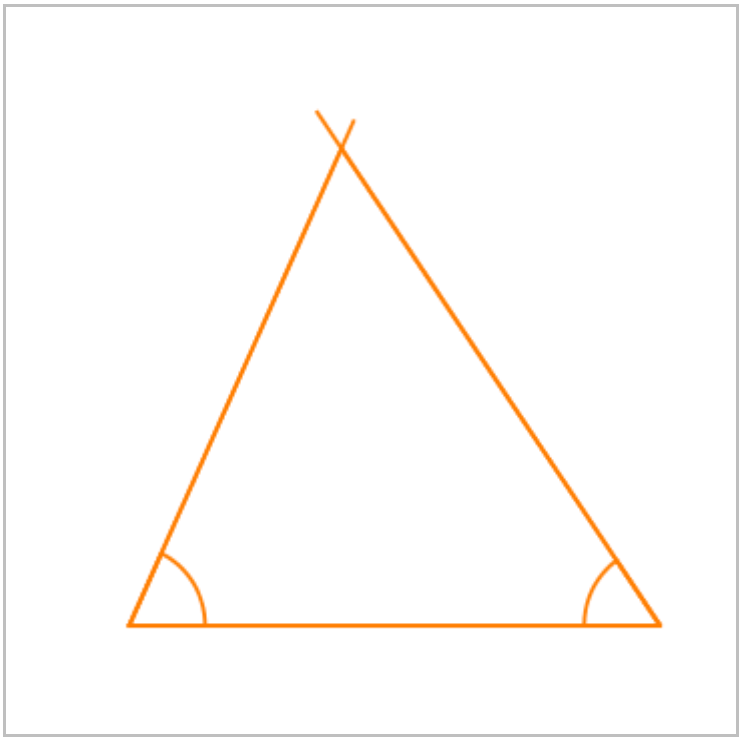

すらすらぷりんと

合同な図形 5

◎ 合同な三角形の作図
（１組の辺とその両端の角）

9

日にち：　　月　　日

名まえ

1　次の三角形ABCと合同な三角形をかきなさい。

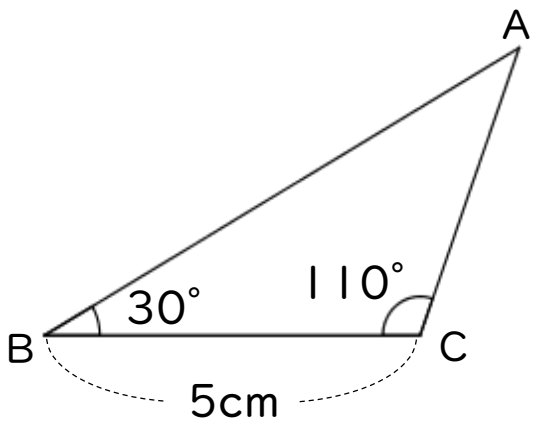

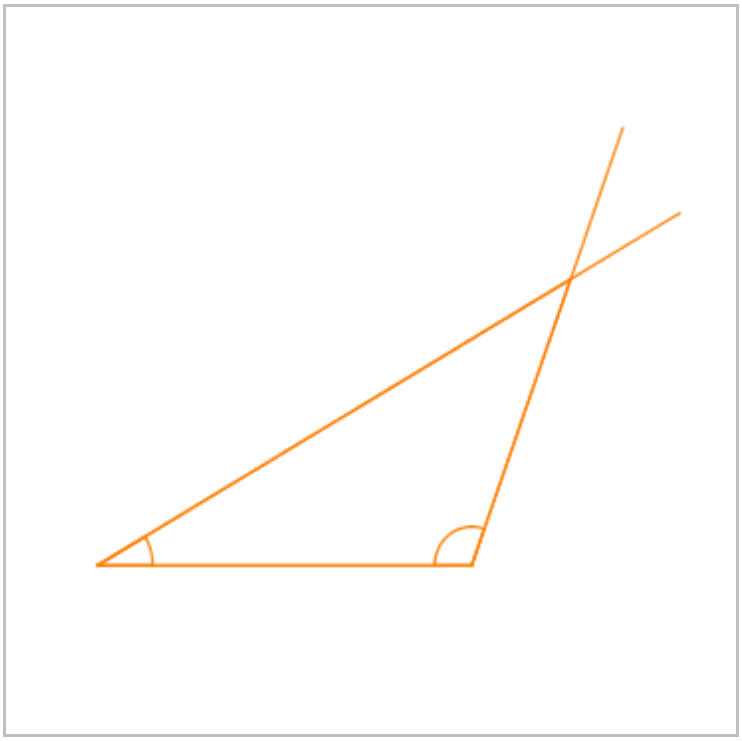

2　下の図のような三角形を、図にかかれている長さに直してかきましょう。

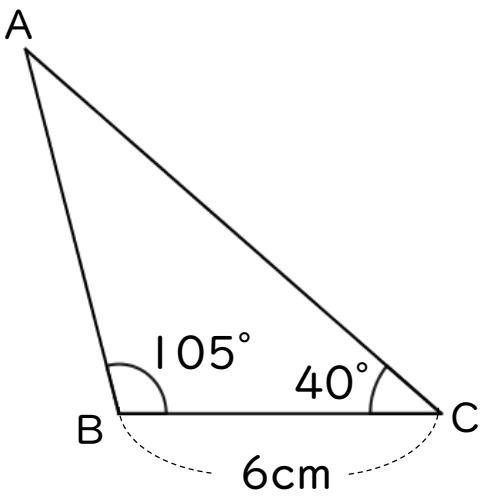

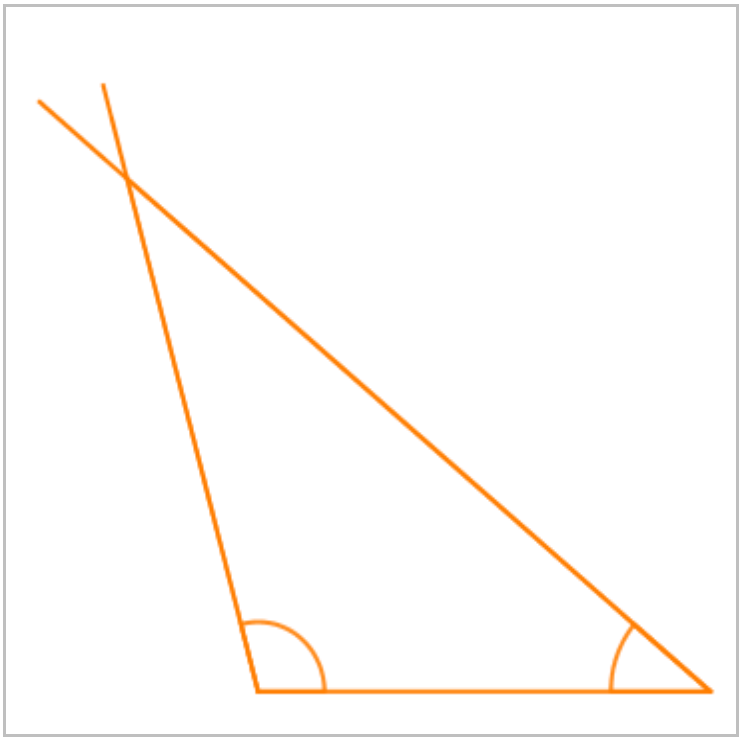

すらすらぷりんと

合同な図形５

◎ 合同な三角形の作図
（１組の辺とその両端の角）

10

日にち：　　月　　日

名まえ

・下の図のような三角形を、図にかかれている長さに直してかきましょう。

①

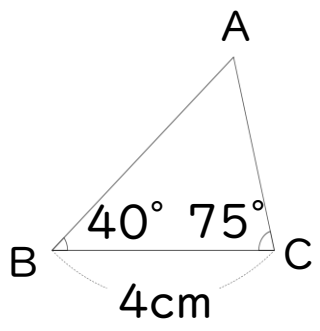

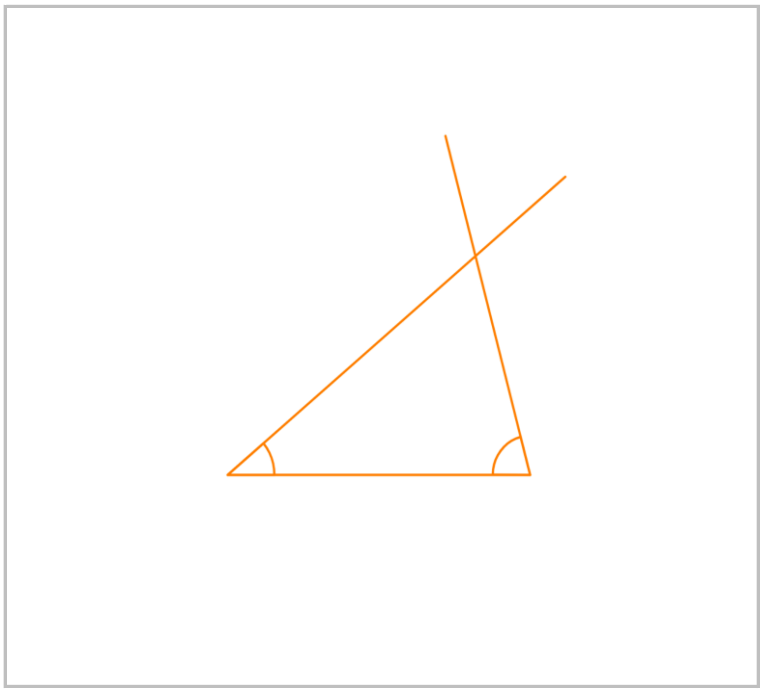

②

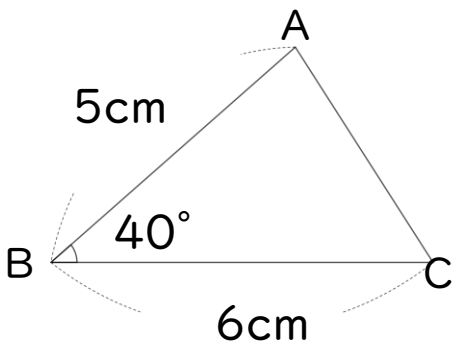

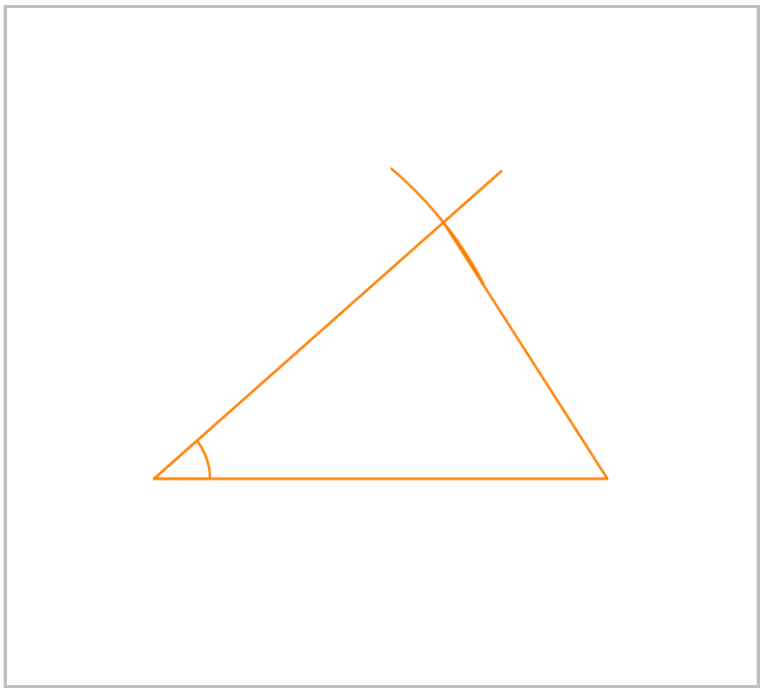

すらすらぷりんと

合同な図形 5

◎ 合同な三角形の作図
（１組の辺とその両端の角）

日にち：　　月　　日

名まえ

・下の図のような三角形を、図にかかれている長さに直してかきましょう。

①

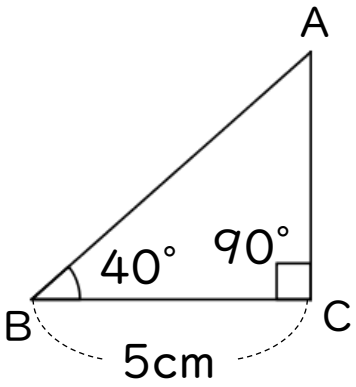

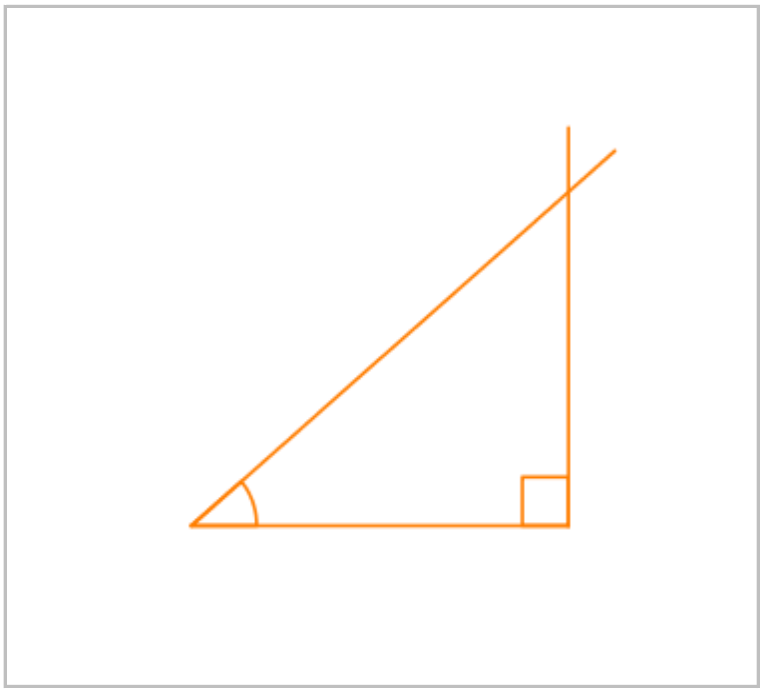

②

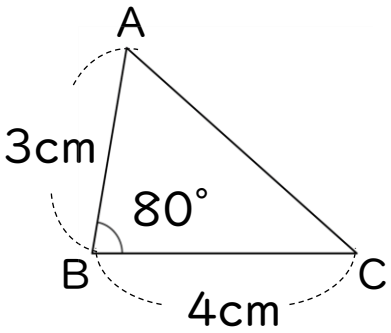

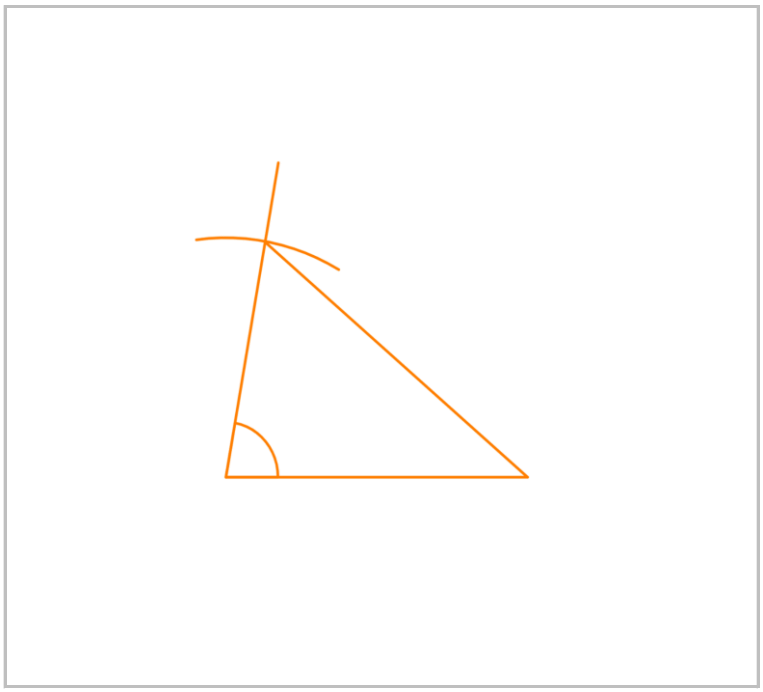

すらすらぷりんと

合同な図形５

◎ 合同な三角形の作図
（１組の辺とその両端の角）

12

日にち：　　月　　日

名まえ

・下の図のような三角形を、図にかかれている長さに直してかきましょう。

①

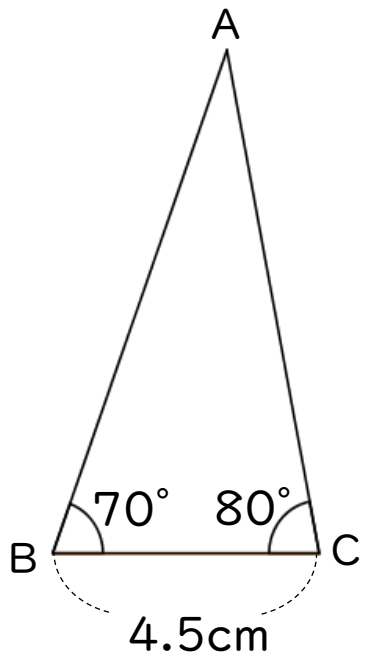

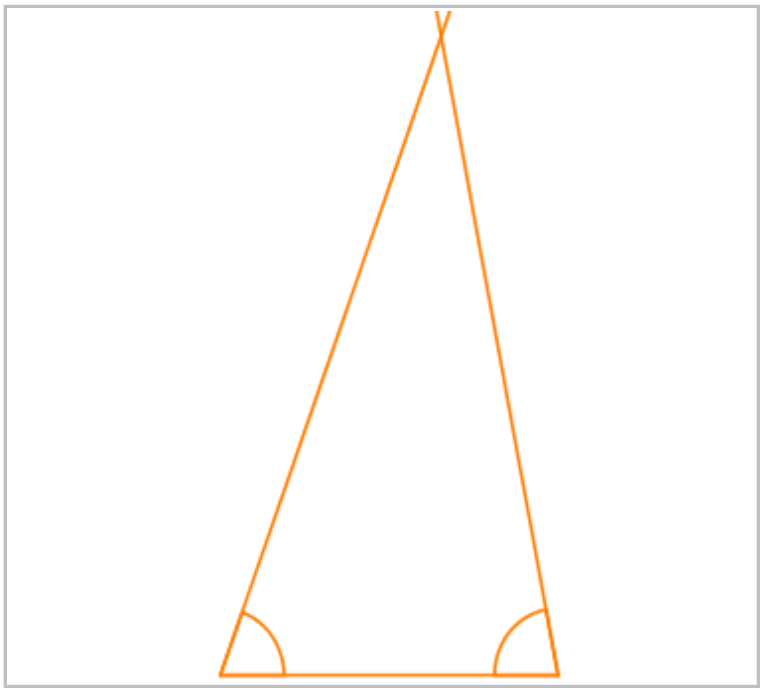

②

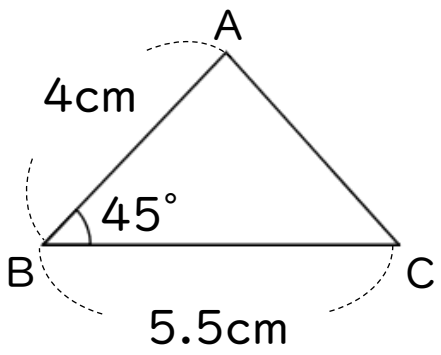

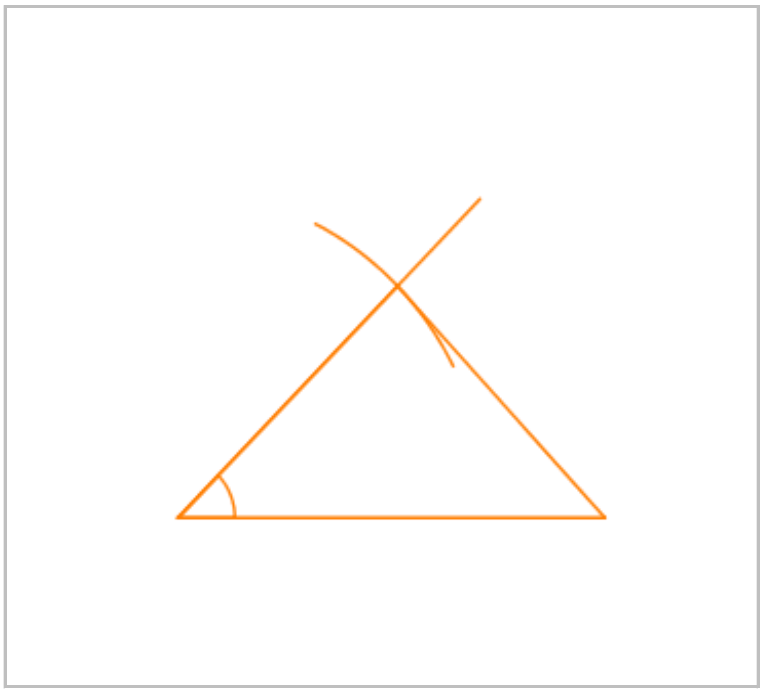

すらすらぷりんと

合同な図形 5

◎ 合同な三角形の作図
（１組の辺とその両端の角）

13

日にち：　　月　　日

名まえ

・下の図のような三角形を、図にかかれている長さに直してかきましょう。

①

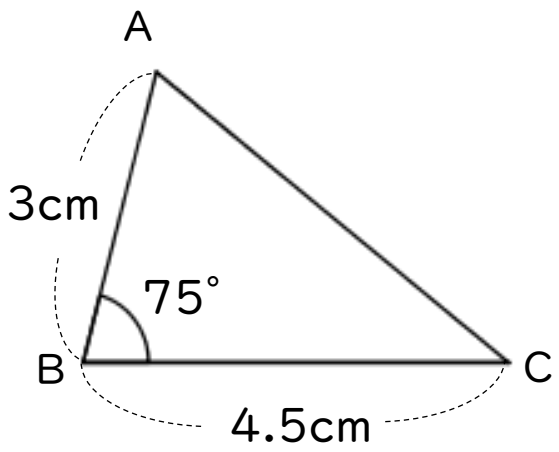

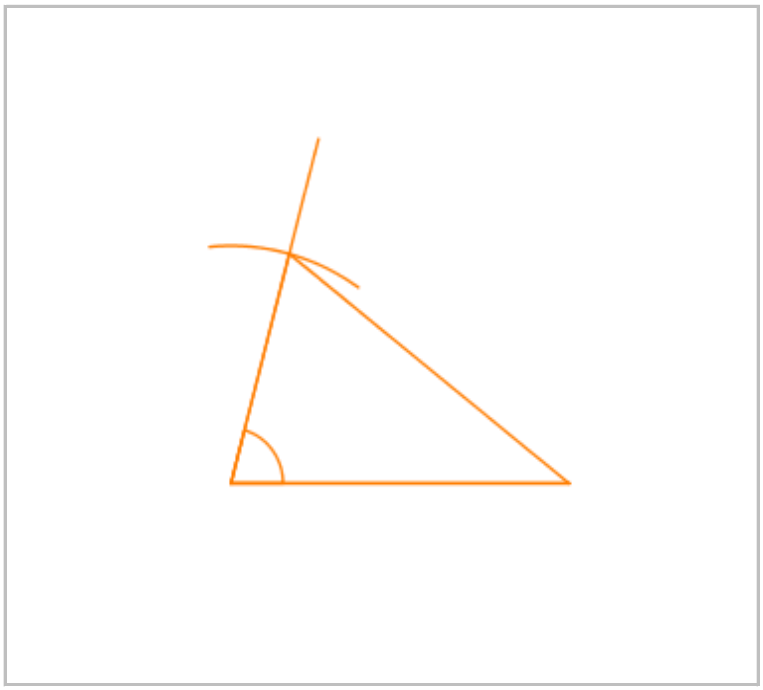

②

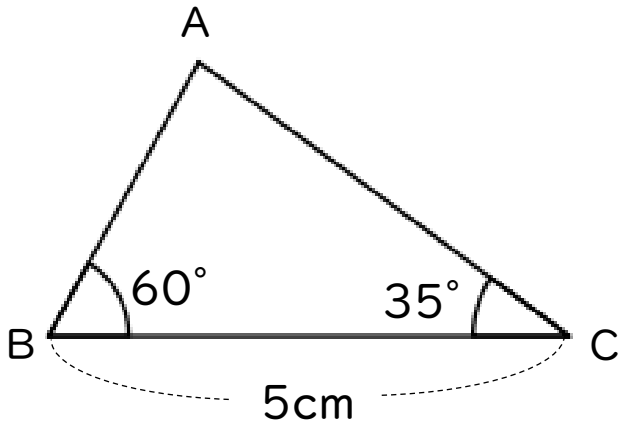

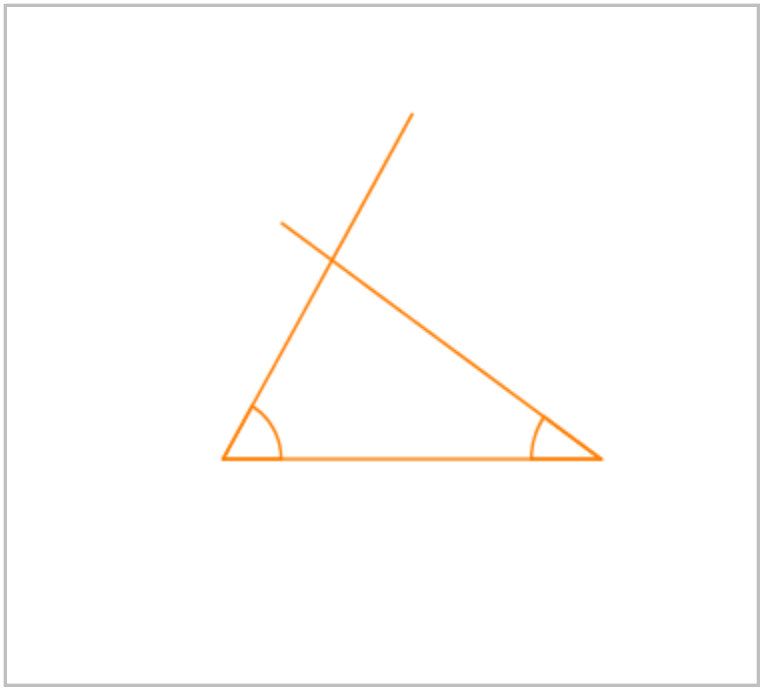

すらすらぷりんと

合同な図形５

◎ 合同な三角形の作図
（１組の辺とその両端の角）

14

日にち：　　月　　日

名まえ

・下の図のような三角形を、図にかかれている長さに直してかきましょう。

①

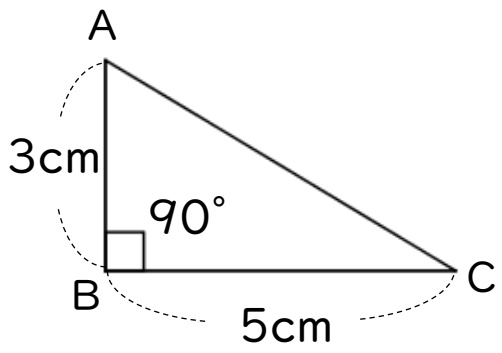

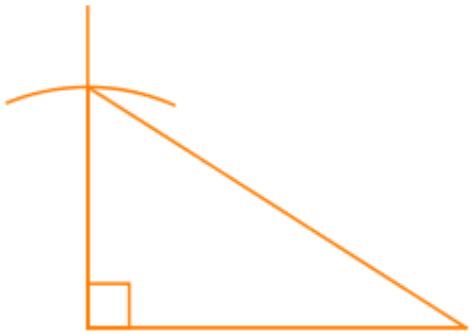

②

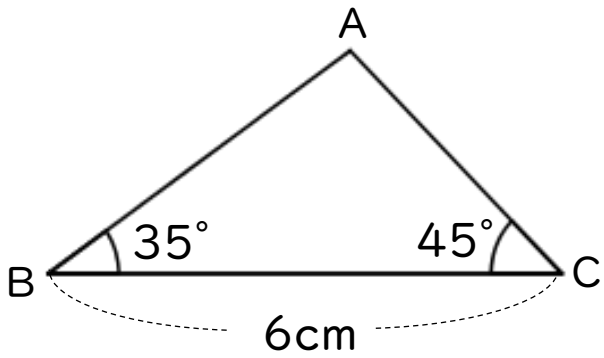

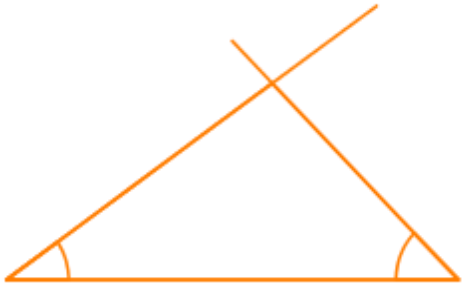

すらすらぷりんと

合同な図形 5

◎ 合同な三角形の作図
（1組の辺とその両端の角）

15

目指せ50点！

てん

名まえ

・下の図のような三角形を、図にかかれている長さに直してかきましょう。(各50点)

①

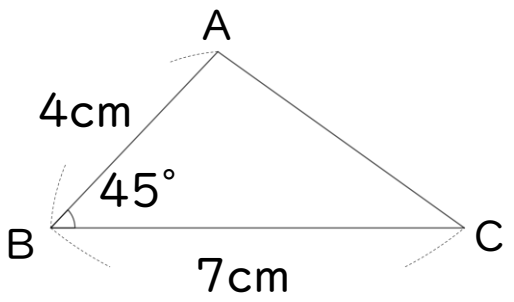

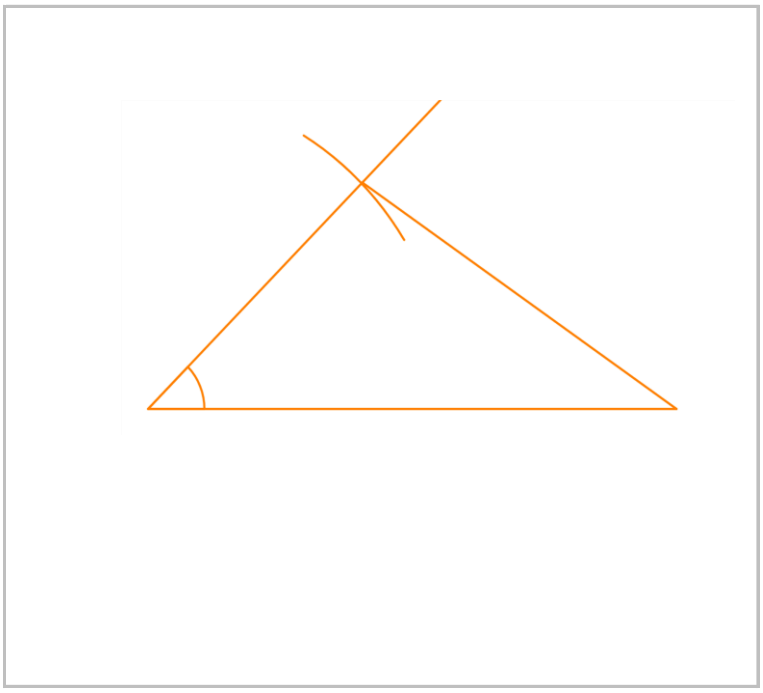

②

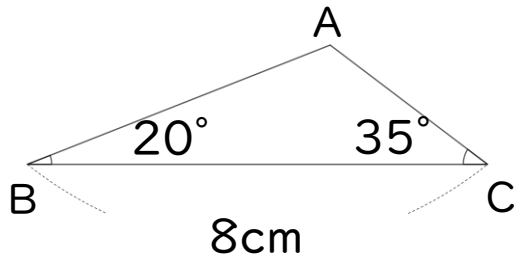

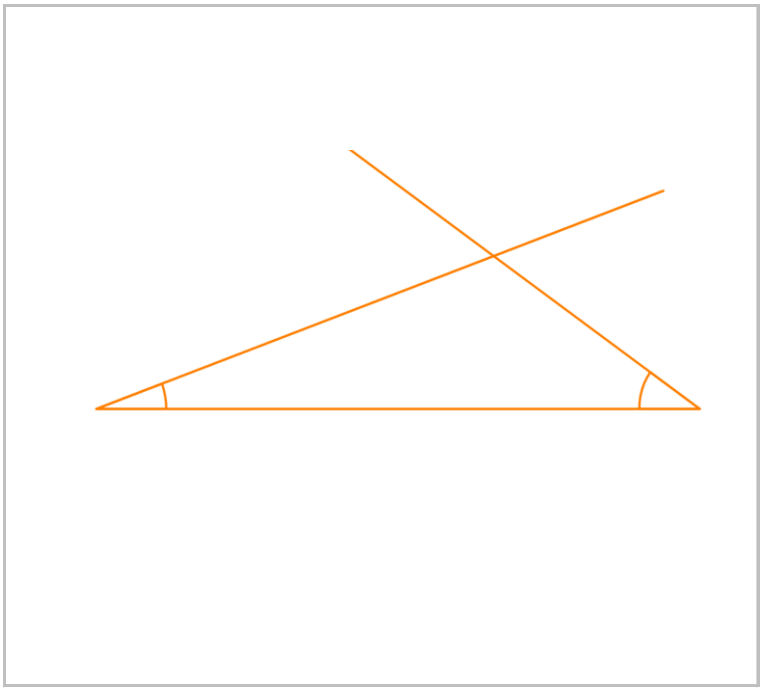

すらすらぷりんと

合同な図形 5

◎ 合同な三角形の作図
（1組の辺とその両端の角）

16

目指せ50点！

てん

名まえ

・下の図のような三角形を、図にかかれている長さに直してかきましょう。(各50点)

①

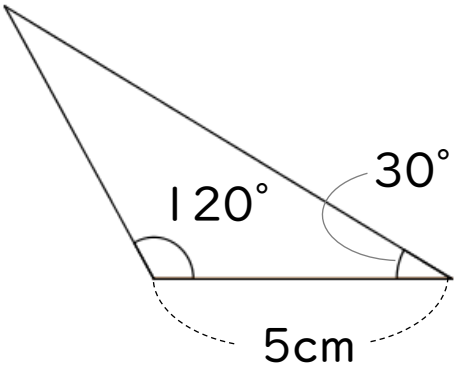

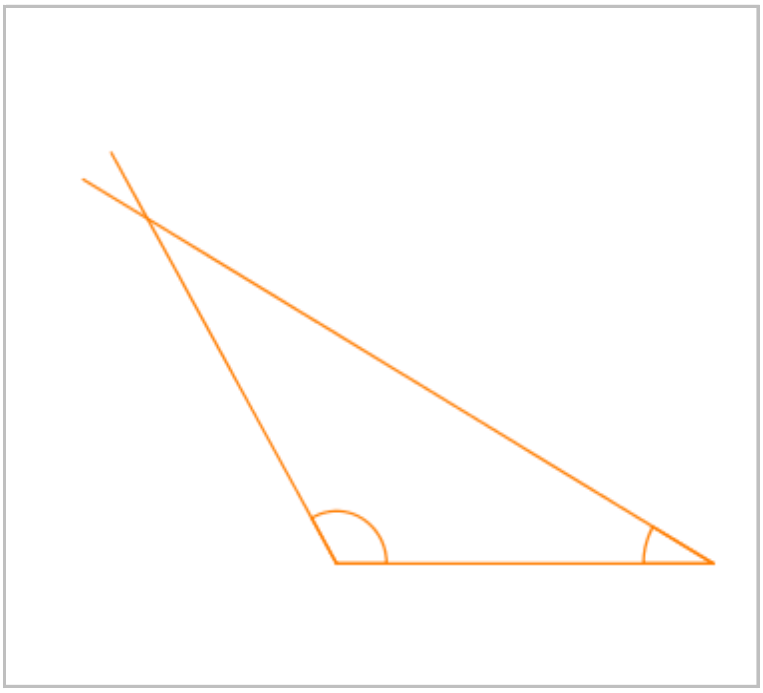

②

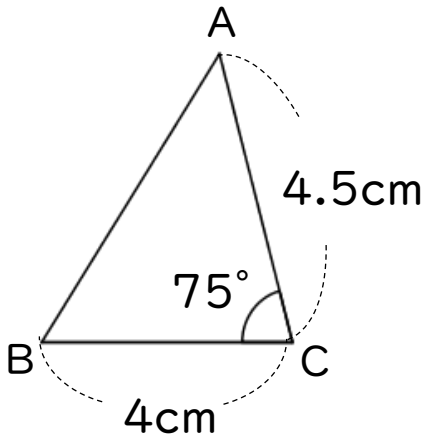

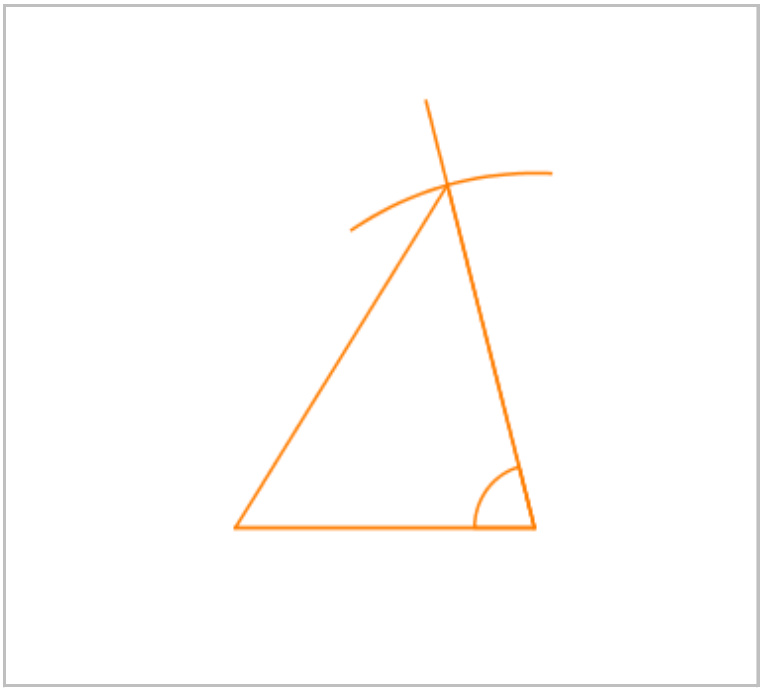

すらすらぷりんと