合同な図形 5

◎ 合同な三角形の作図
（１組の辺とその両端の角）

12

日にち：　　月　　日

名まえ

・下の図のような三角形を、図にかかれている長さに直してかきましょう。

①

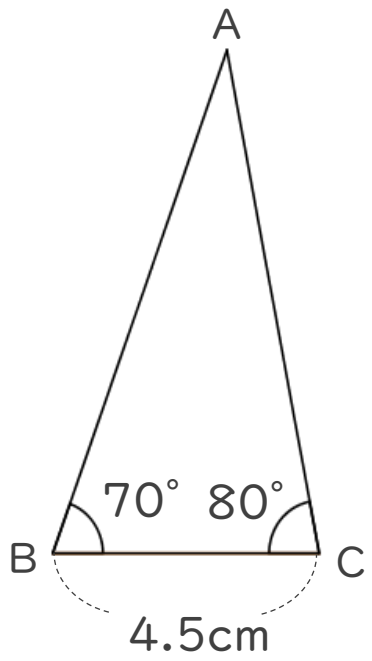

②

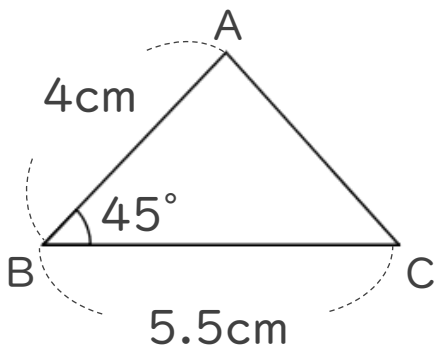

すらすらぷりんと

合同な図形 5

◎ 合同な三角形の作図
（１組の辺とその両端の角）

12

日にち：　　月　　日

名まえ

・下の図のような三角形を、図にかかれている長さに直してかきましょう。

①

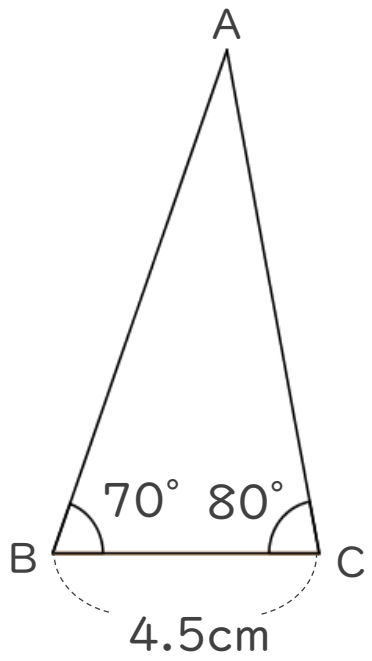

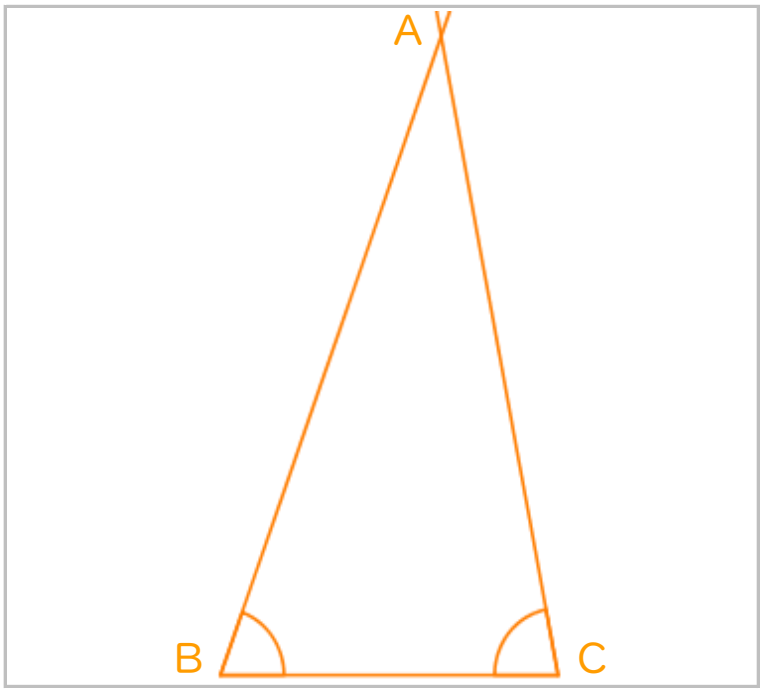

②

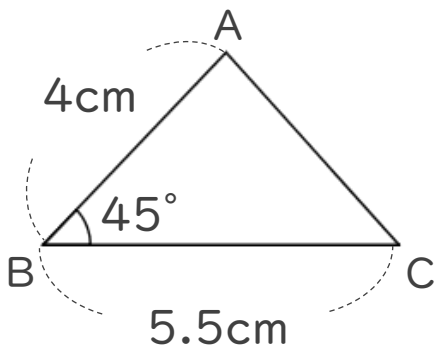

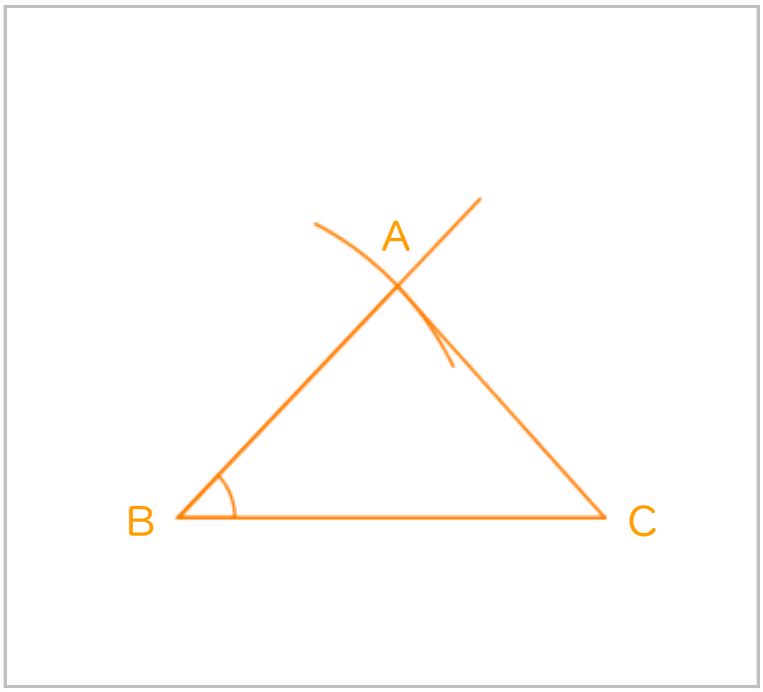

すらすらぷりんと