合同な図形 6

◎ 合同な三角形の作図
（3組の辺）

12

日にち：　　月　　日

名まえ

・下の図のような三角形を、図にかかれている長さに直してかきましょう。

①

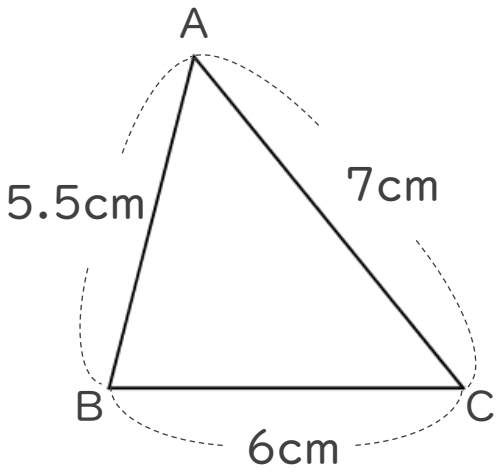

②

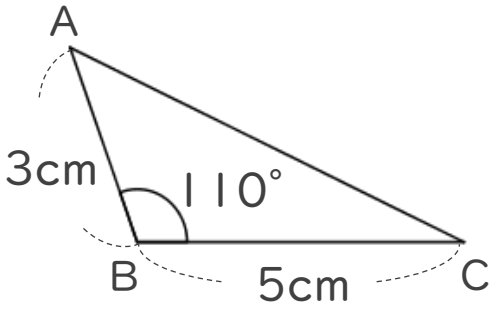

すらすらぷりんと

合同な図形 6

◎ 合同な三角形の作図（3組の辺）

12

日にち：　　月　　日

名まえ

・下の図のような三角形を、図にかかれている長さに直してかきましょう。

①

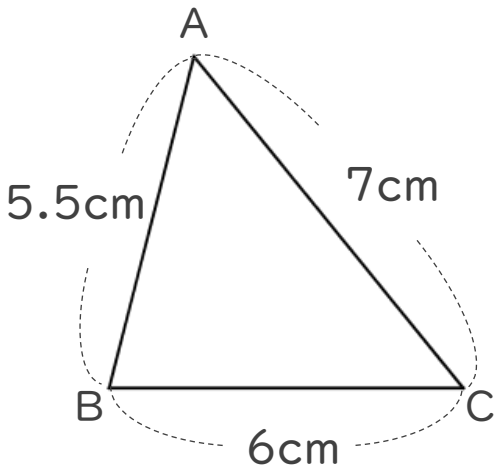

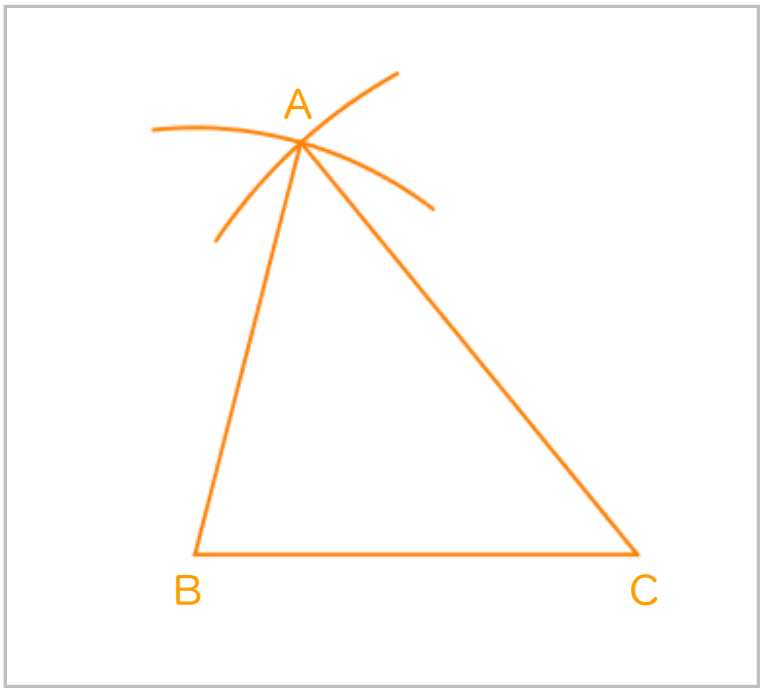

②

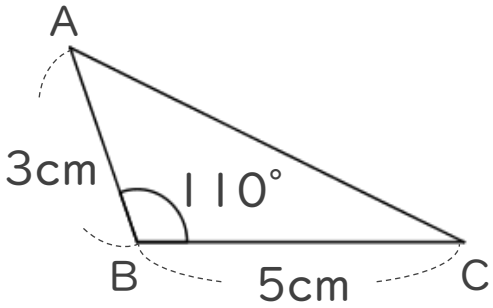

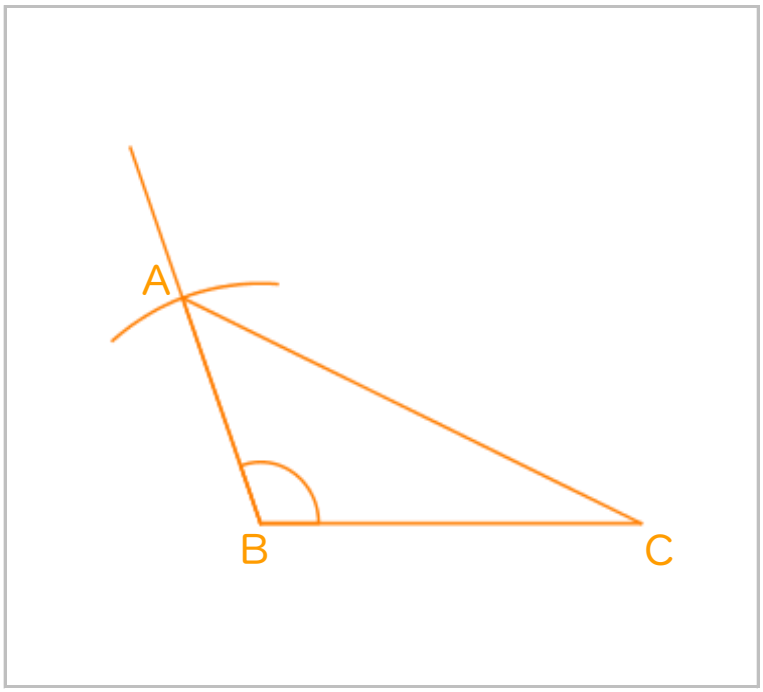

すらすらぷりんと